График функции

Тип урока: урок применения знаний и умений
Класс: 8
Учитель: Сафронова Н.Ю.

Цели:

- Формировать умение решать задачи на связь функции и ее графика (определять путем вычисления принадлежности точки графику; вычислять координаты точек пересечения графика с осями координат);
- Продолжить формирование умения находить с помощью графика значение функции по заданному значению аргумента и значений аргумента, которым соответствует данное значение функции;
- формирование графической культуры учащихся.

Числовые промежутки

Название	Изображение	Неравенство	Обозначение
Отрезок	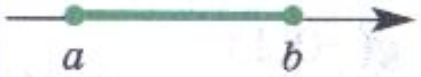	$a \leqslant x \leqslant b$	$[a;\ b]$
Интервал	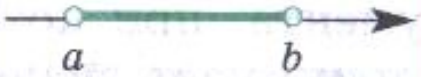	$a < x < b$	$(a;\ b)$
Полуинтервал	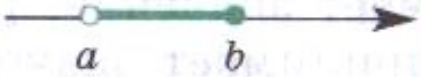 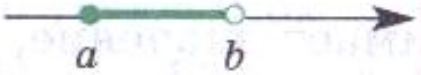	$a < x \leqslant b$ $a \leqslant x < b$	$(a;\ b]$ $[a;\ b)$
Замкнутый луч	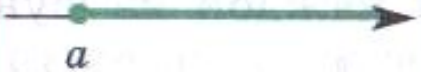 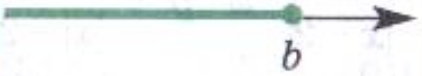	$x \geqslant a$ $x \leqslant b$	$[a;\ +\infty)$ $(-\infty;\ b]$
Открытый луч	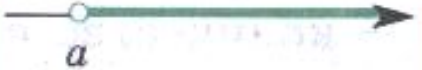 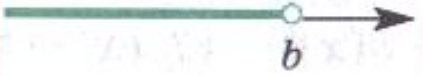	$x > a$ $x < b$	$(a;\ +\infty)$ $(-\infty;\ b)$

Какие из графиков являются графиками функций? Ответ обоснуйте.

1

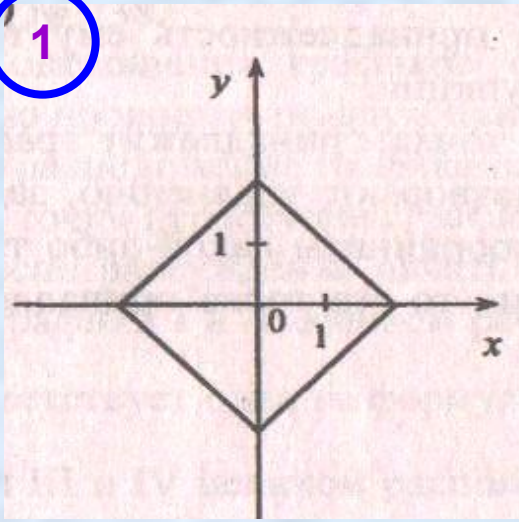

2

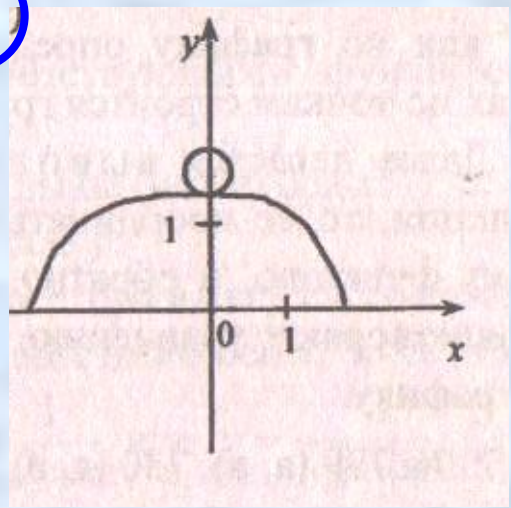

3

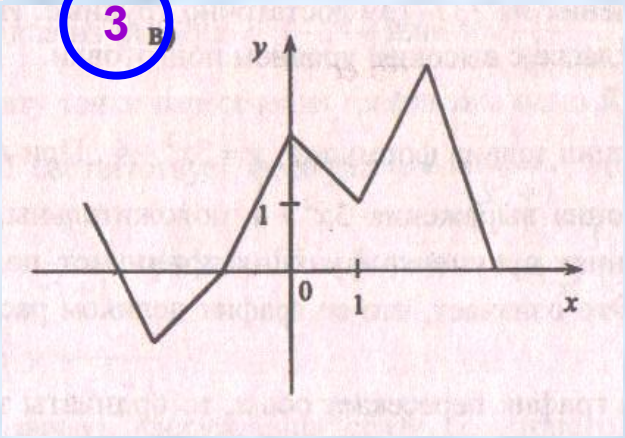

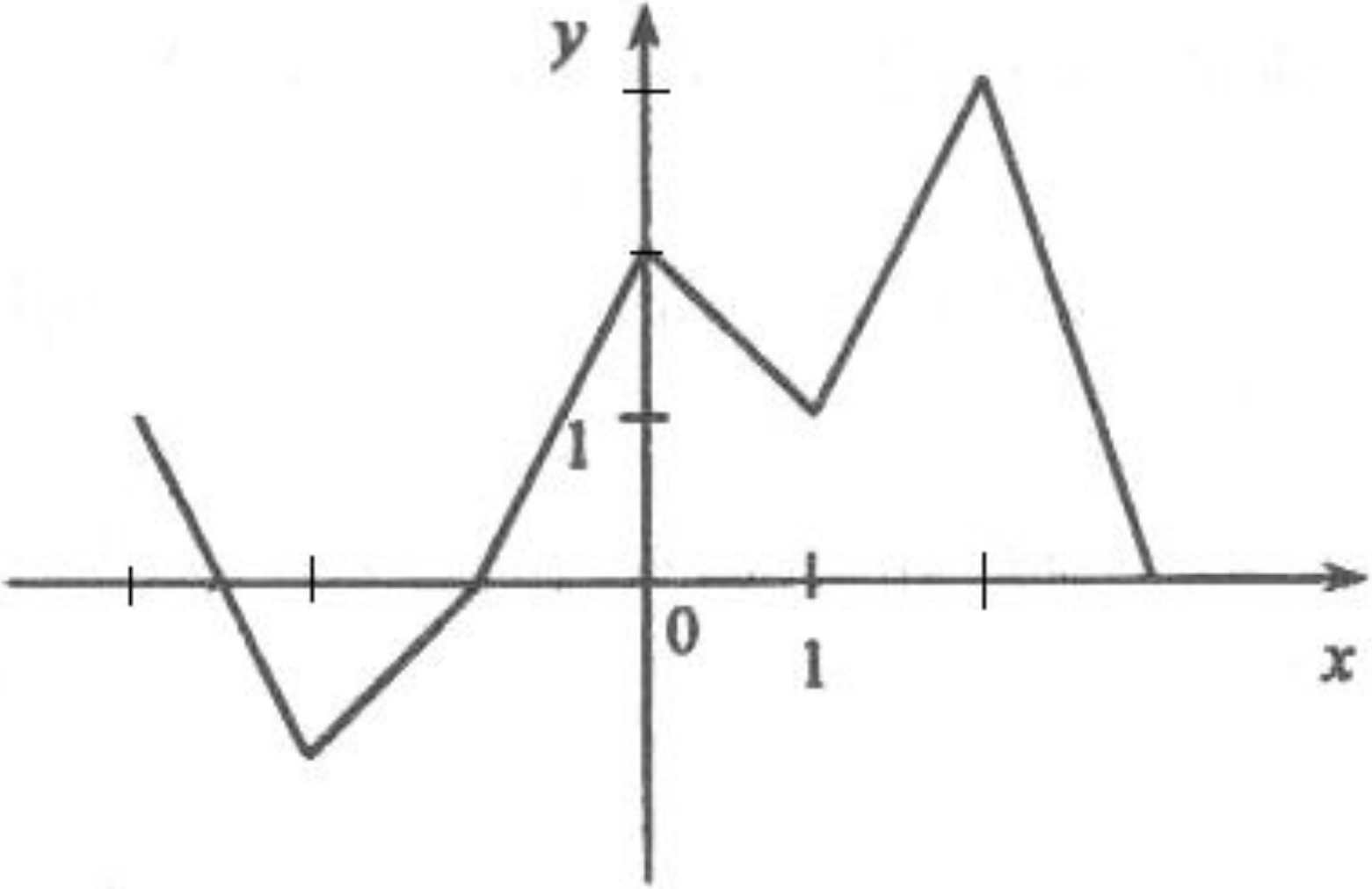
y
1
0
1
x

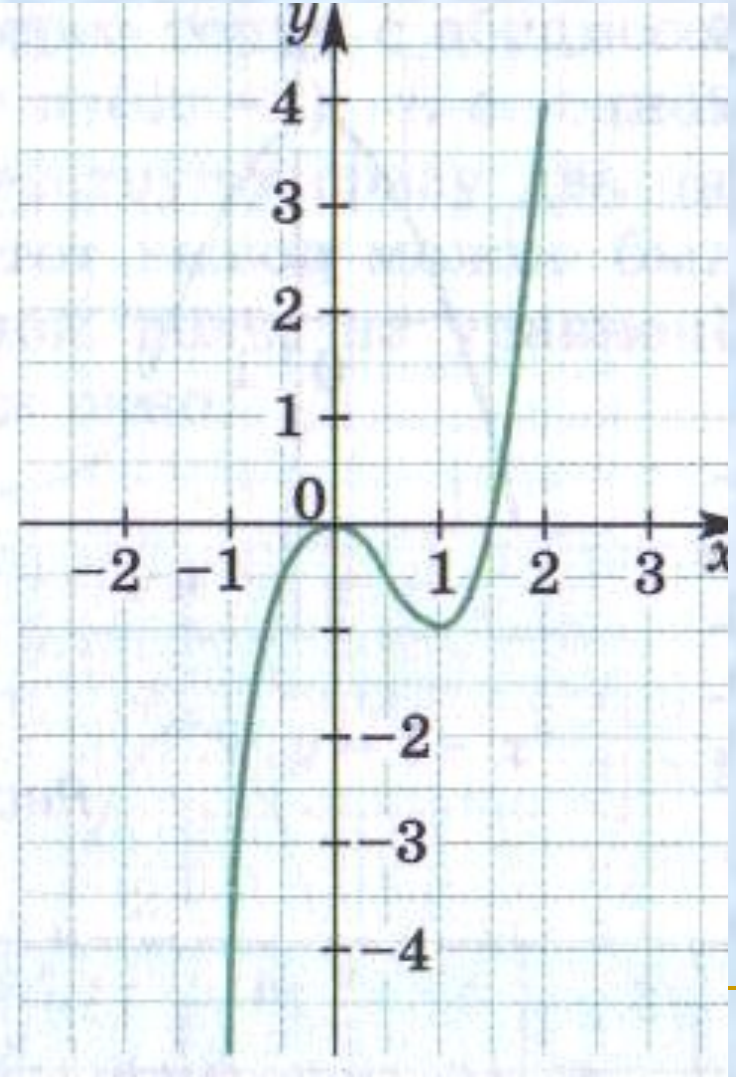

Составьте по графику таблицу значений на промежутке [-1; 2] с шагом 0,5.

Какие из точек А(-1;10), В(0;4), С (2;-1), Д(3;-2) принадлежат графику функции $y = -3x + 7$?

Запишите координаты еще двух каких-либо точек, одна из которых принадлежит этому графику, а другая нет.

- Как по графику найти значение функции, соответствующее данному значению аргумента?
- Как по графику найти значения аргумента, которым соответствует данное значение функции?
- Как, не строя графика, выявить принадлежность ему точки с данными координатами?
- Как, не строя график, определить, в каких точках он пересекает ось абсцисс; ось ординат?

ДОМАШНЕЕ ЗАДАНИЕ

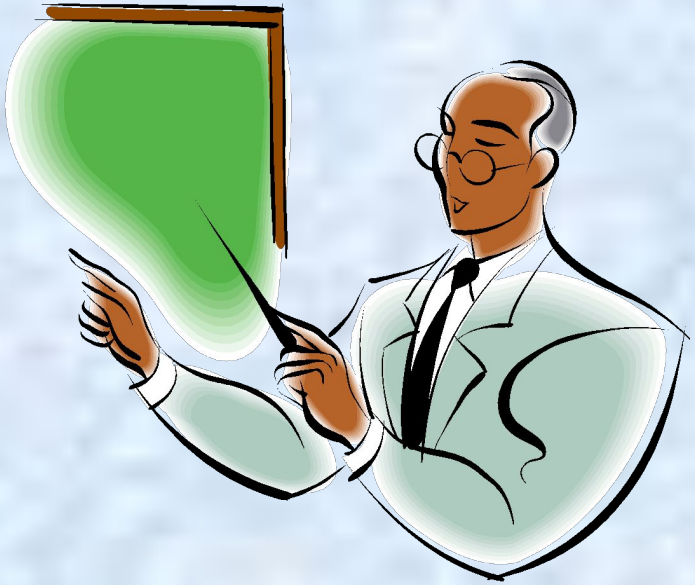

П. 5.3 № 765 (б, г)

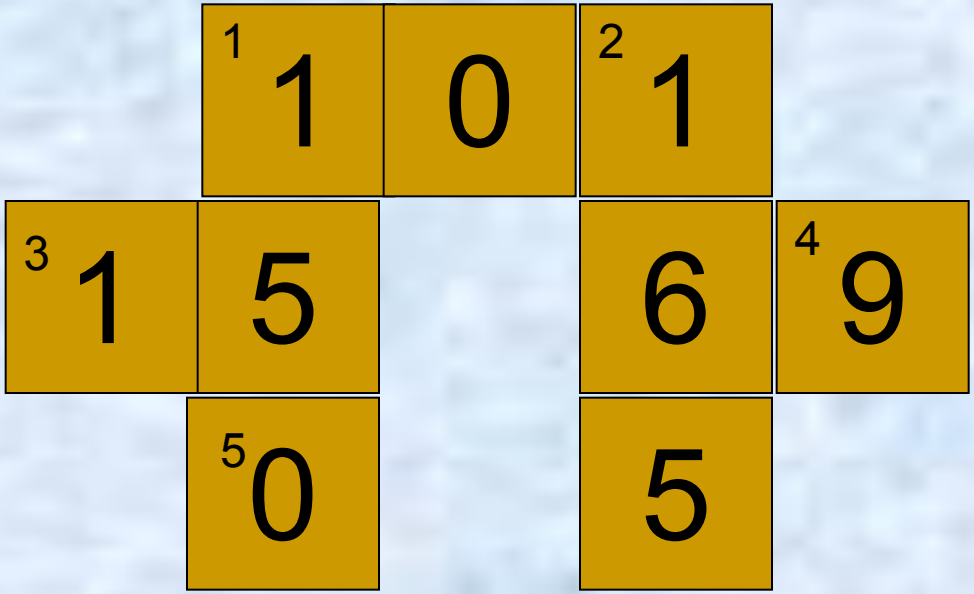

766 (б, г) 771 (а)

М О Л О Д Ц Ы !!!