МАТЕМАТИКА
3 класс

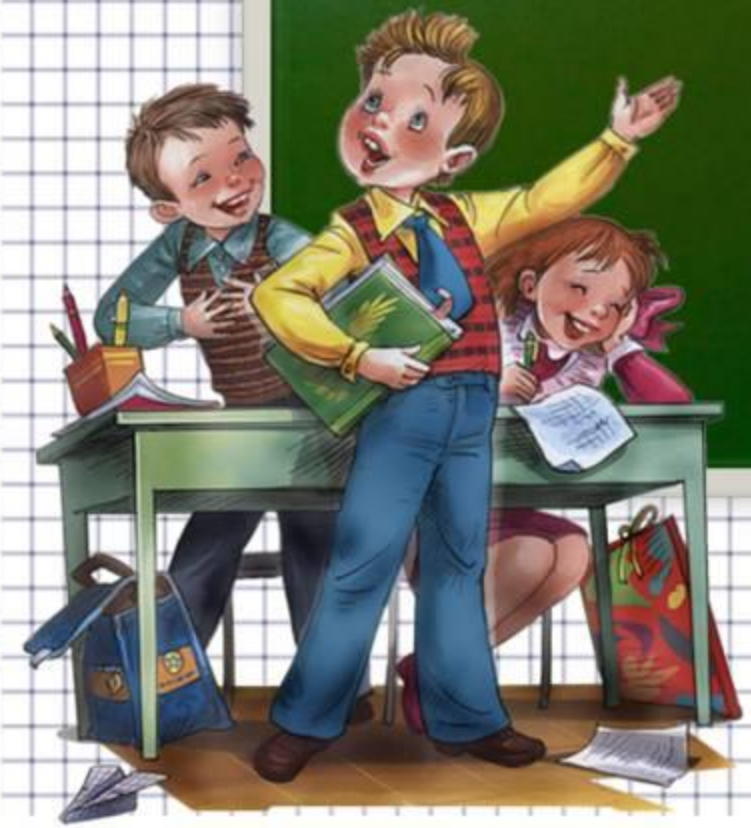

8 апреля.
Классная работа.

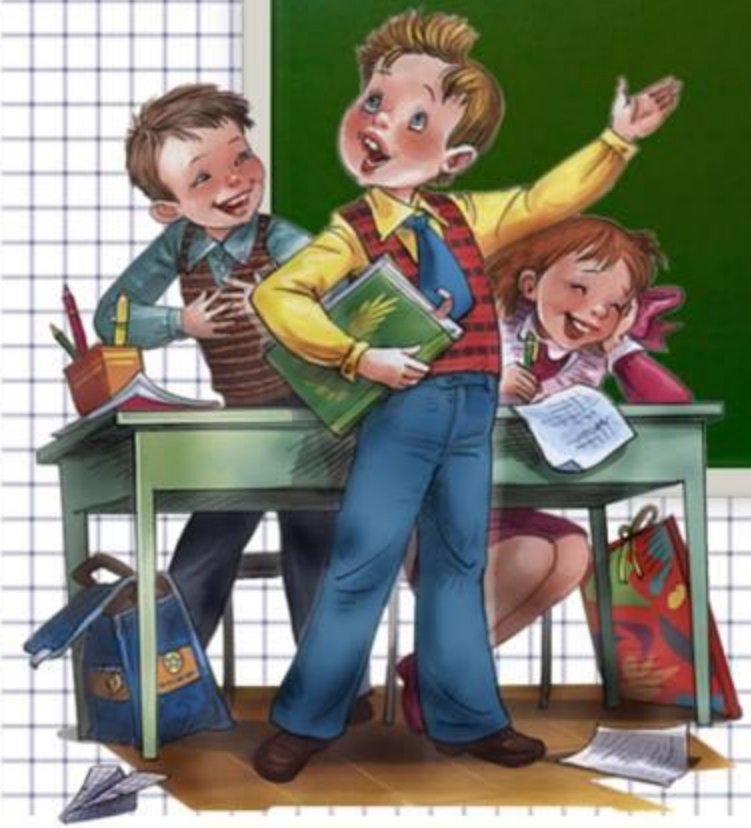

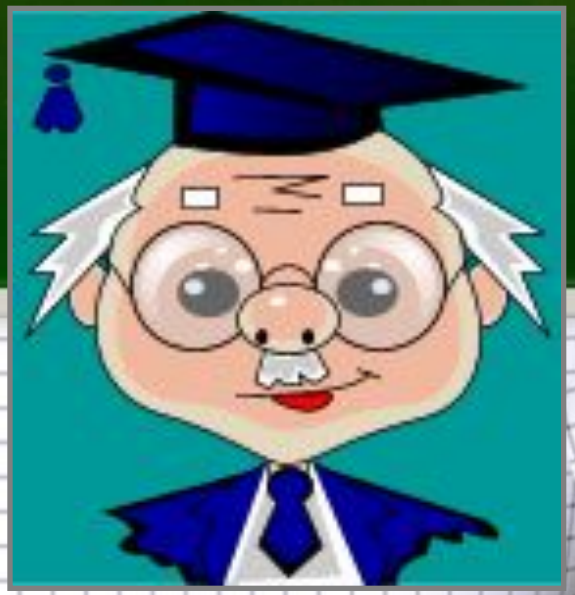

УСТНЫЙ СЧЁТ

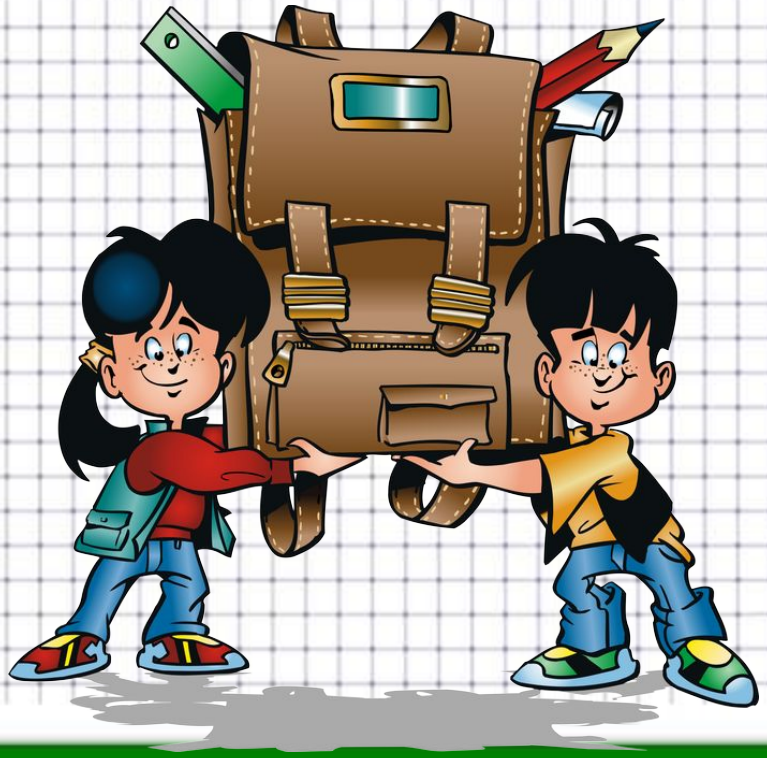

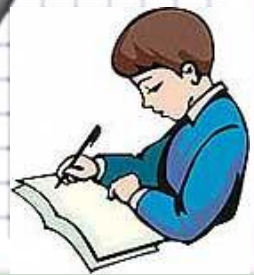

Какие числа пропущены?

5 · ■ = 45

■ ·8 = 16

3 · ■ = 27

■ ·6 = 24

■ ·7 = 70

49 : ■ = 7

■ : 9 = 9

36 : ■ = 4

■ : 3 = 5

21 : 3 = ■

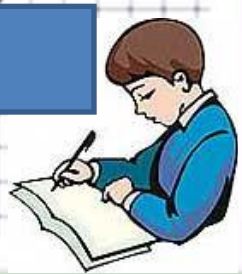

Тема урока
«Подбираем наибольшее произведение»

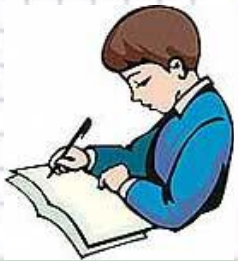

Уч. №1 стр. 88

БЫЛО ДЕНЕГ	КУПИЛИ НАКЛЕЕК, ПОТРАТИЛИ ДЕНЕГ	ОСТАЛОСЬ ДЕНЕГ
50 РУБ.	6 × 8 = 48 руб.	50 – 48 = 2 руб.
80 РУБ.	6 × 13 = 78 руб.	80 – 78 = 2 руб.
100 РУБ.	6 × 16 = 96 руб.	100 – 96 = 4 руб.
150 РУБ.	6 × 25 = 150 руб.	150 – 150 = 0 руб.

6 × число наклеек + остаток = сумма денег

№ 4 стр. 89

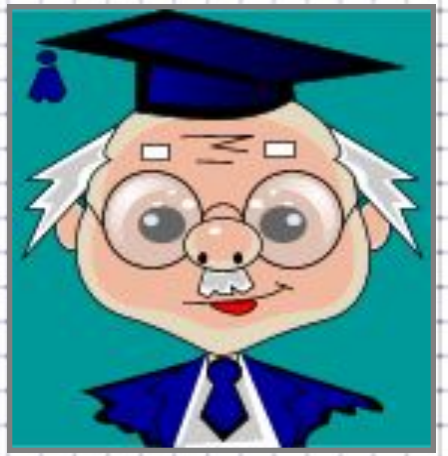

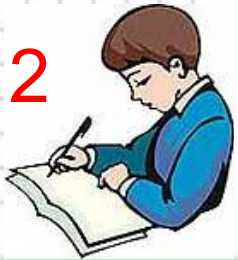

Подбери числа и составь равенства, соответствующие схеме

84 = 9 × ▲ + ◆ 76 = 8 × ▲ + ◆ 44 = 6 × ▲ + ◆

84 = 9 × 9 + 3 76 = 8 × 9 + 4 44 = 6 × 7 + 2

№ 3

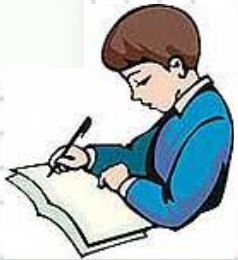

стр. 88

3. Сколько выдержит каждая сумка? Выбери наибольшую массу покупки.

	38 кг	29 кг	47 кг	53 кг	62 кг
Масса покупки в килограммах	8 · 3 8 · 4 8 · 2 8 · 5	5 · 4 5 · 3 5 · 6 5 · 5	7 · 7 7 · 8 7 · 6 7 · 5	6 · 9 6 · 7 6 · 8 6 · 6	9 · 7 9 · 6 9 · 8 9 · 5

ДОМАШНЕЕ ЗАДАНИЕ:

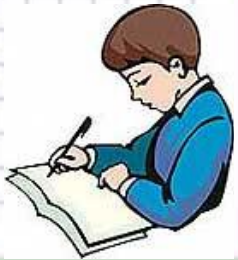

С.97 №11, С. 89 №7