Представление о замкнутой и незамкнутой линиях

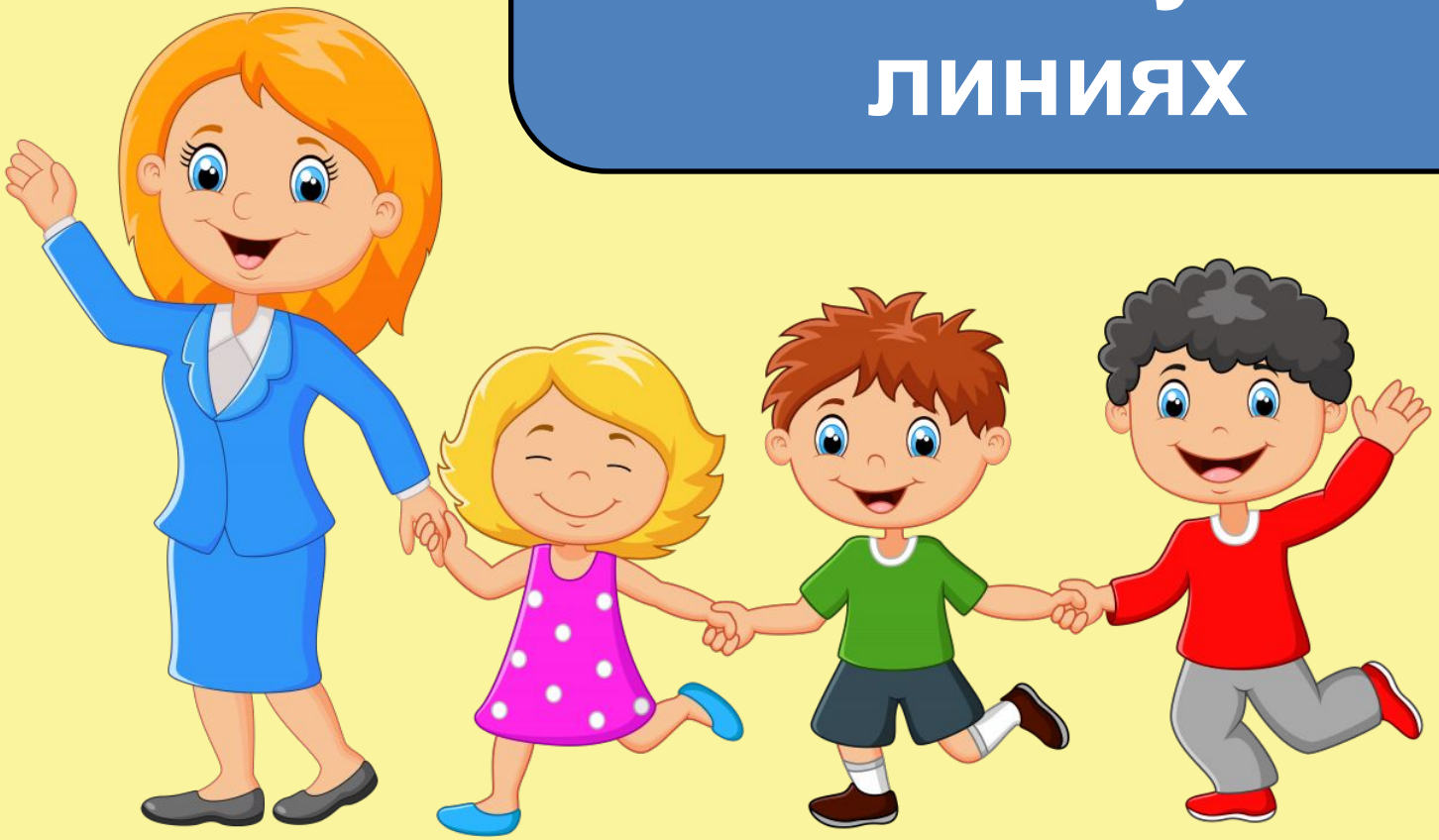

Настрой на урок

Математика нужна!

Математика важна!

Изучая математику!

Не следует лениться!

Загадка

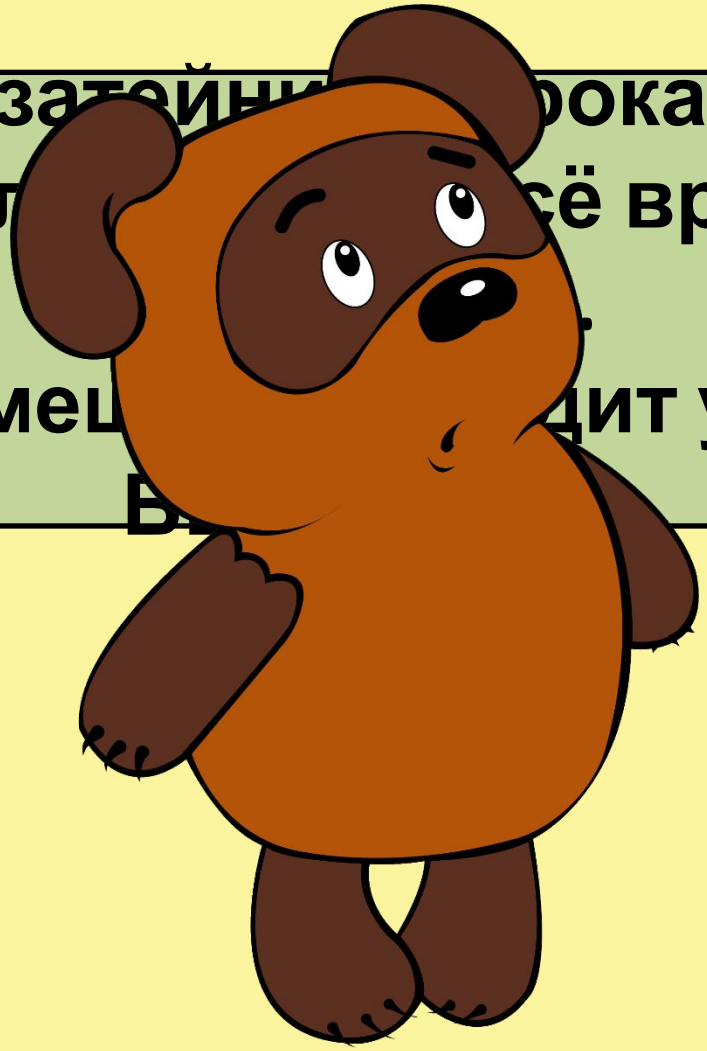

Он затейник и проказник,
Толстый всё время
.
И смешно глядит ухом!
Вы

Ребус

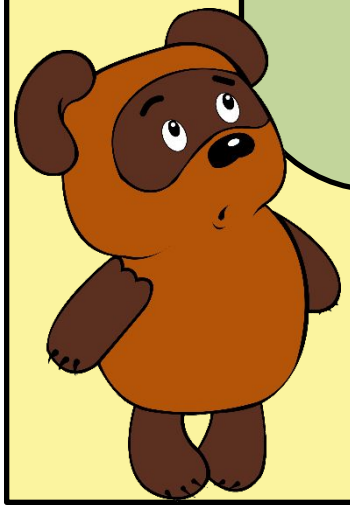

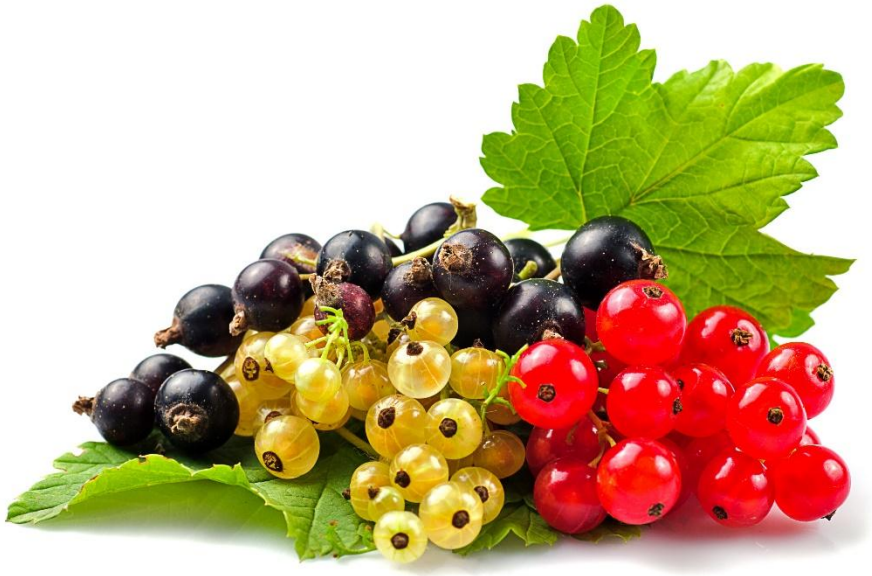

СМО

Р

1

НА

Ребус

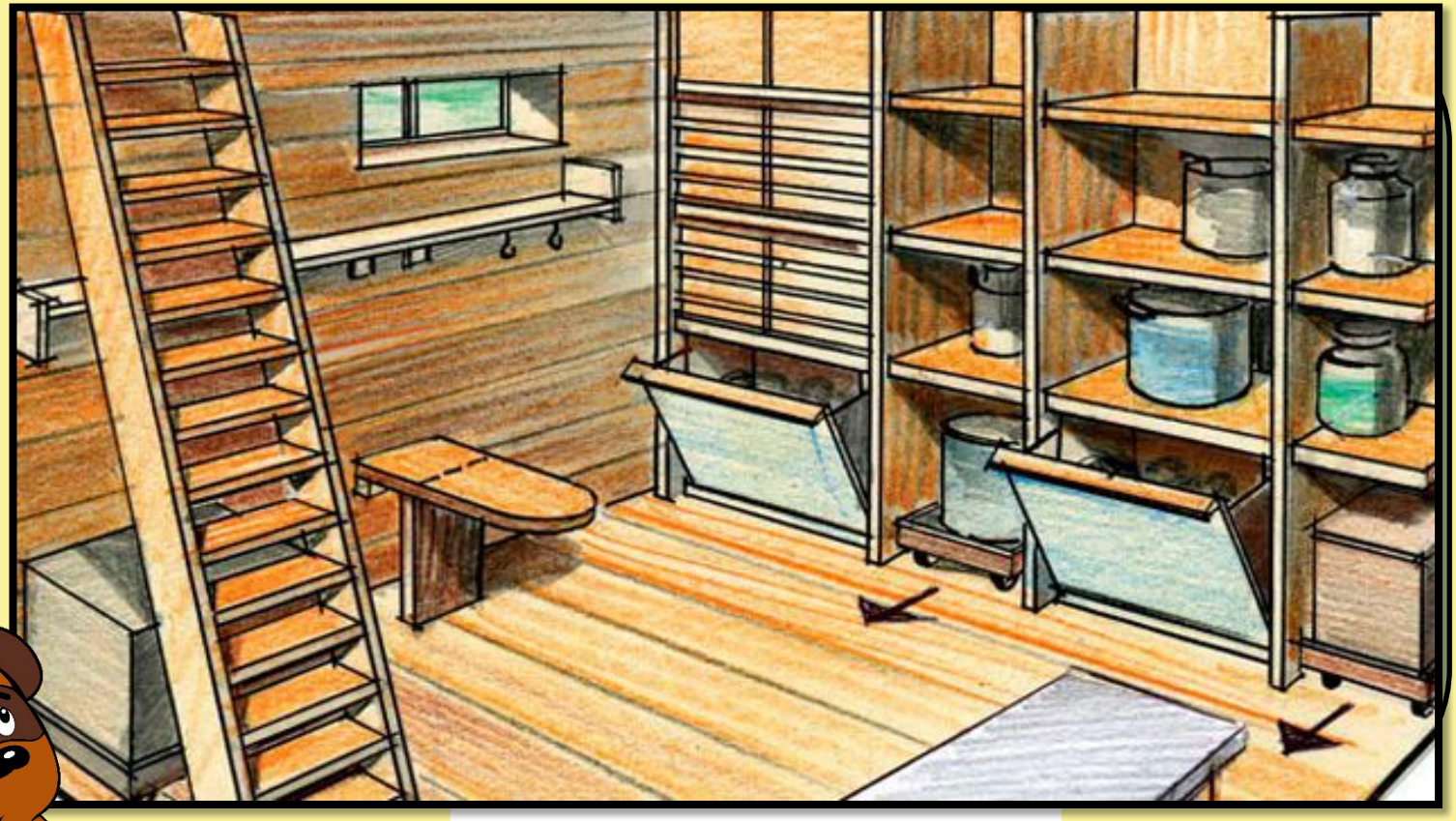

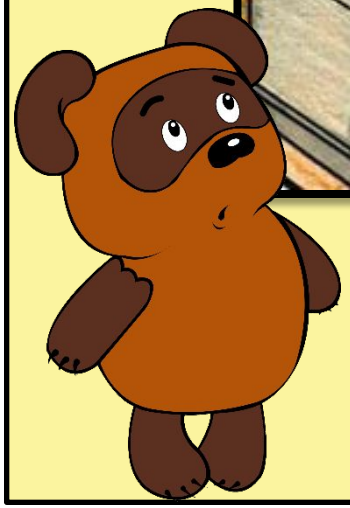

Ребус

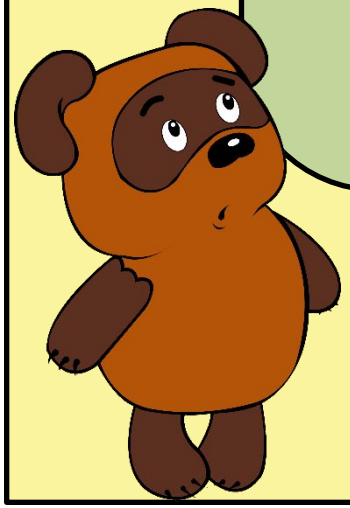

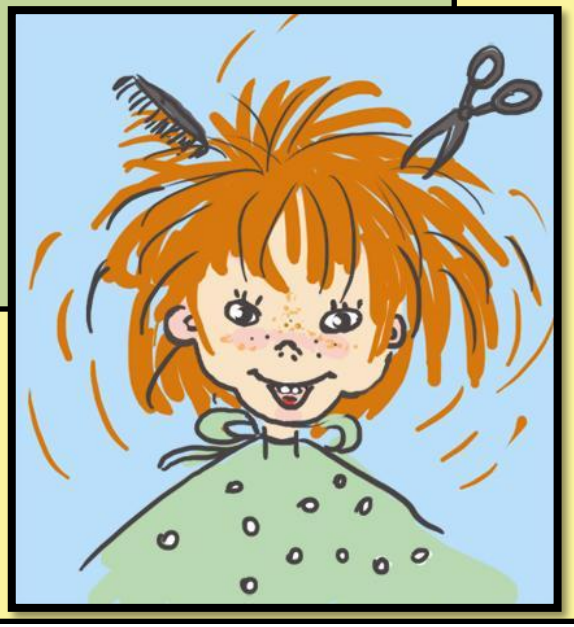

С 3 жка

Выполните цифры из палочек

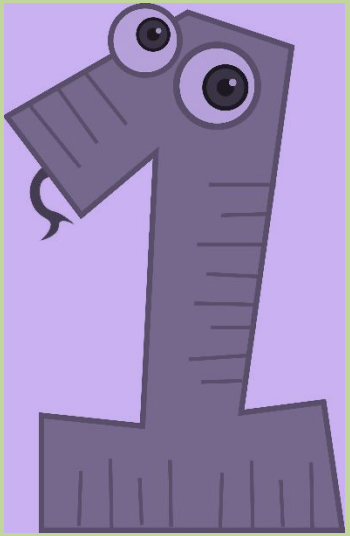

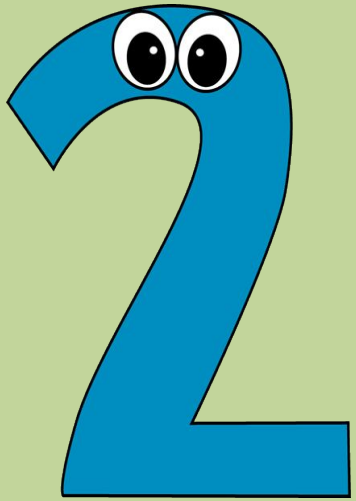

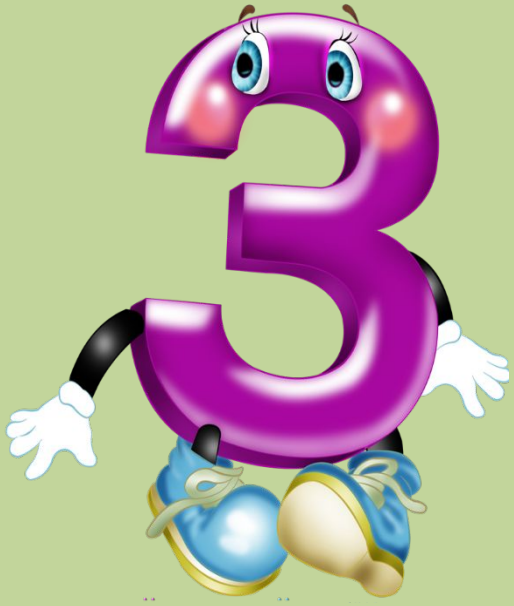

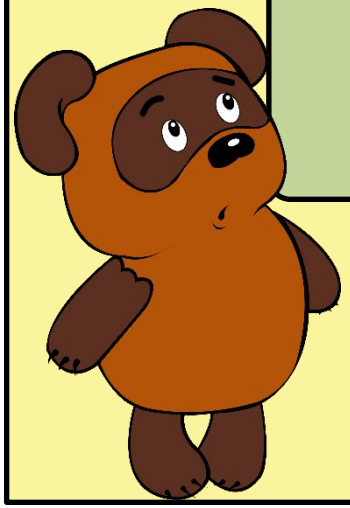

Какая лишняя?

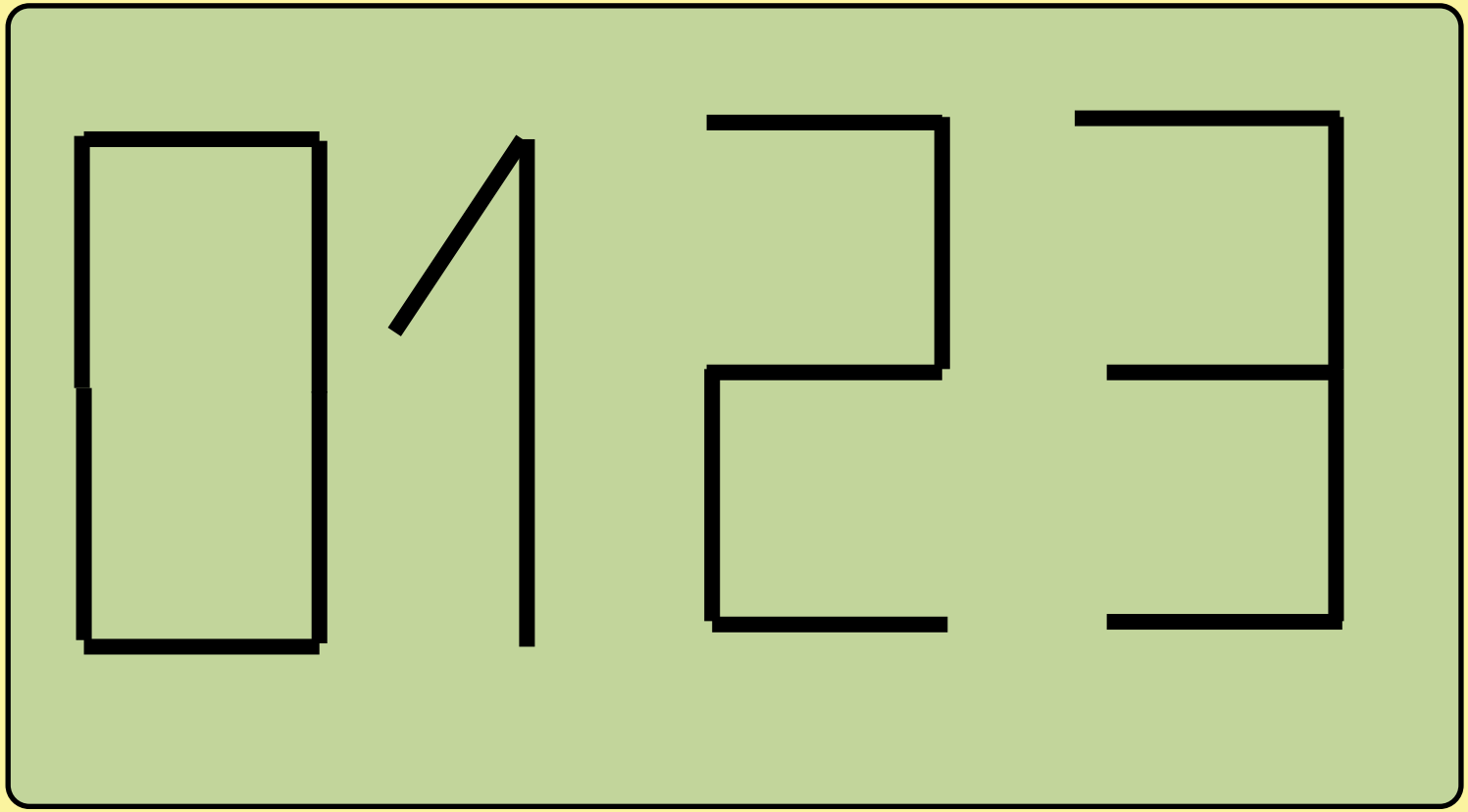

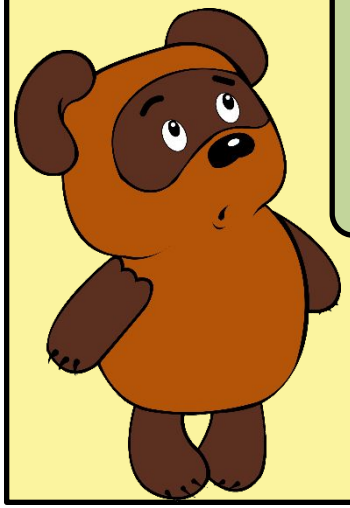

Постройте незамкнутую ломаную линию

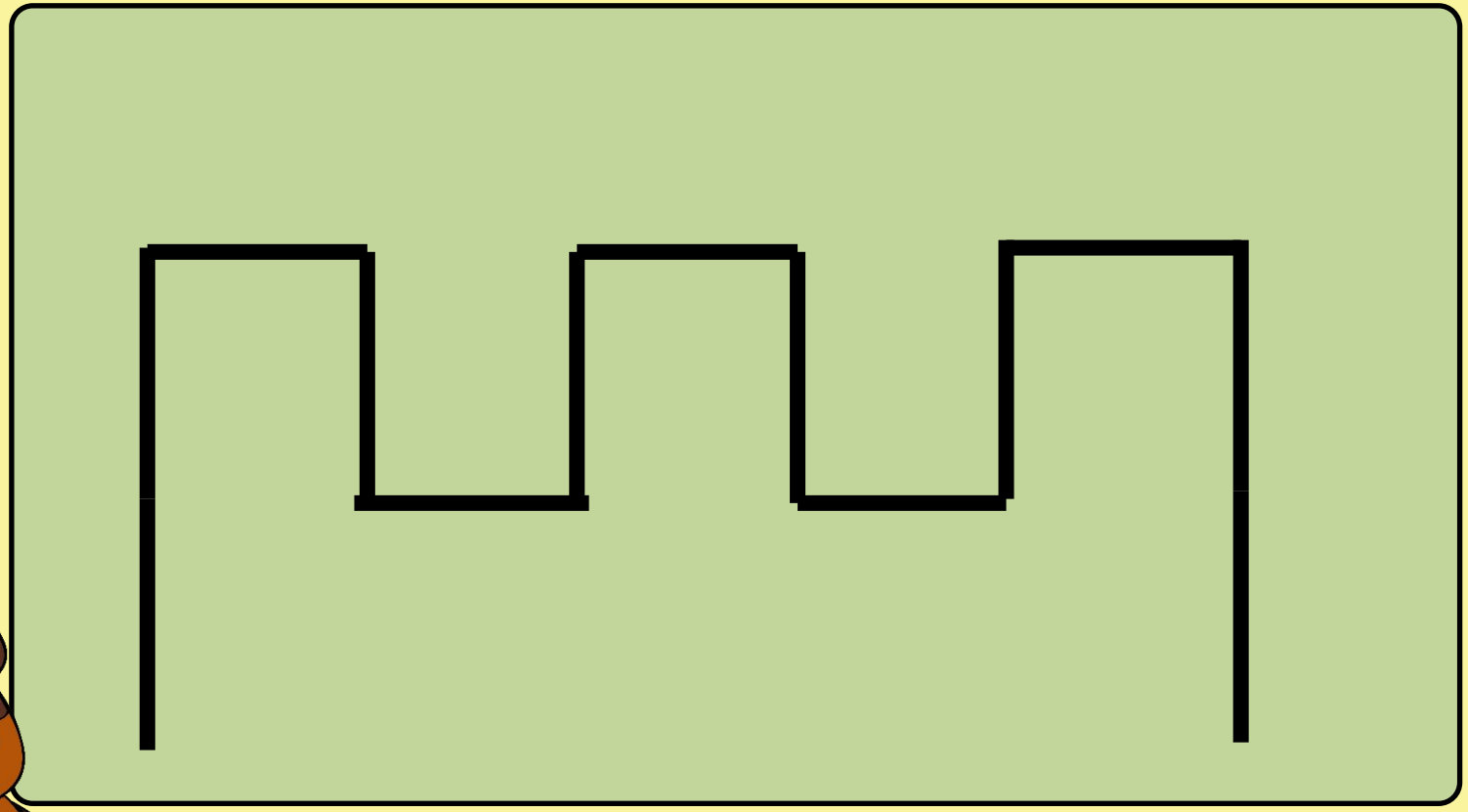

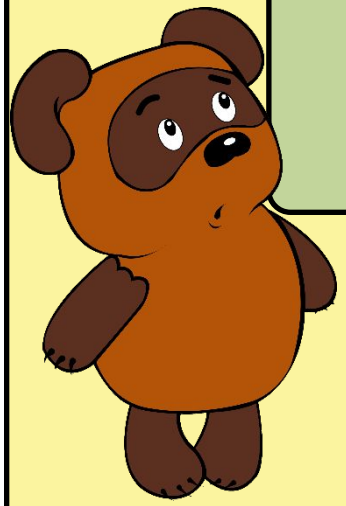

Постройте замкнутую ломаную линию

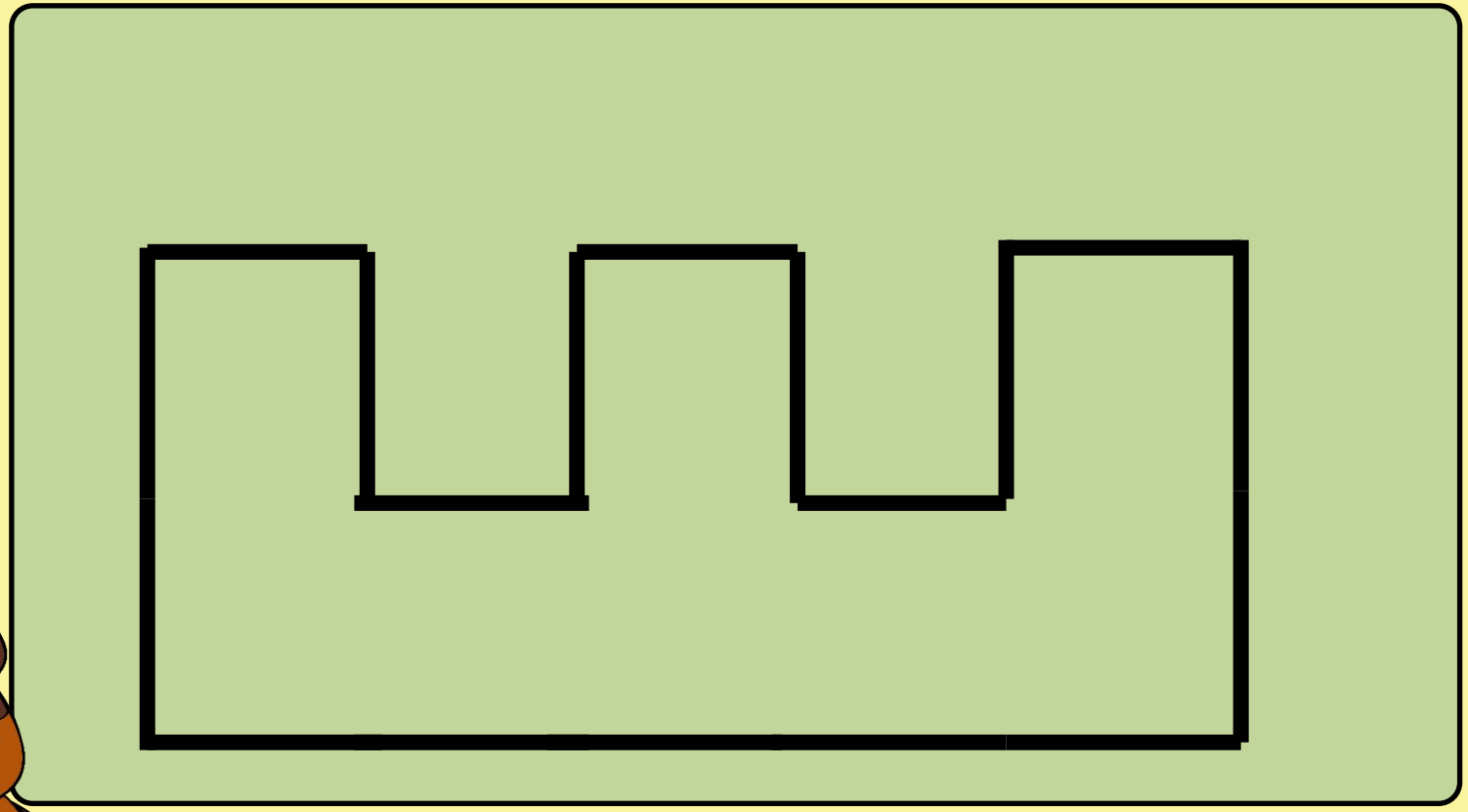

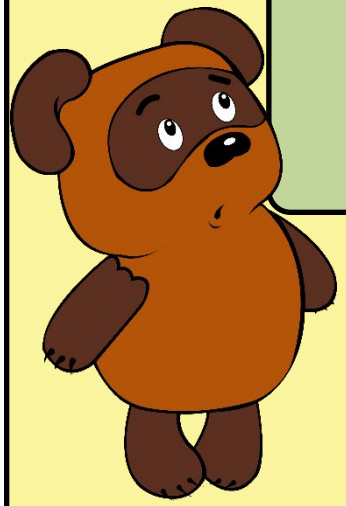

Физминутка

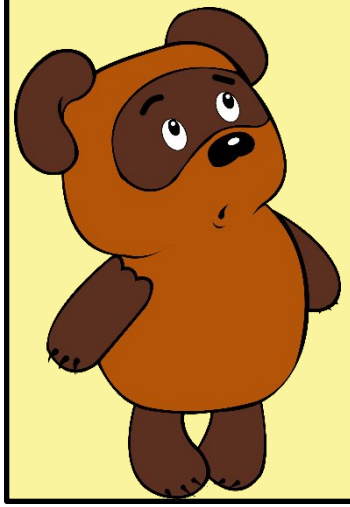

Постройте замкнутую линию

Постройте незамкнутую линию

Начерти

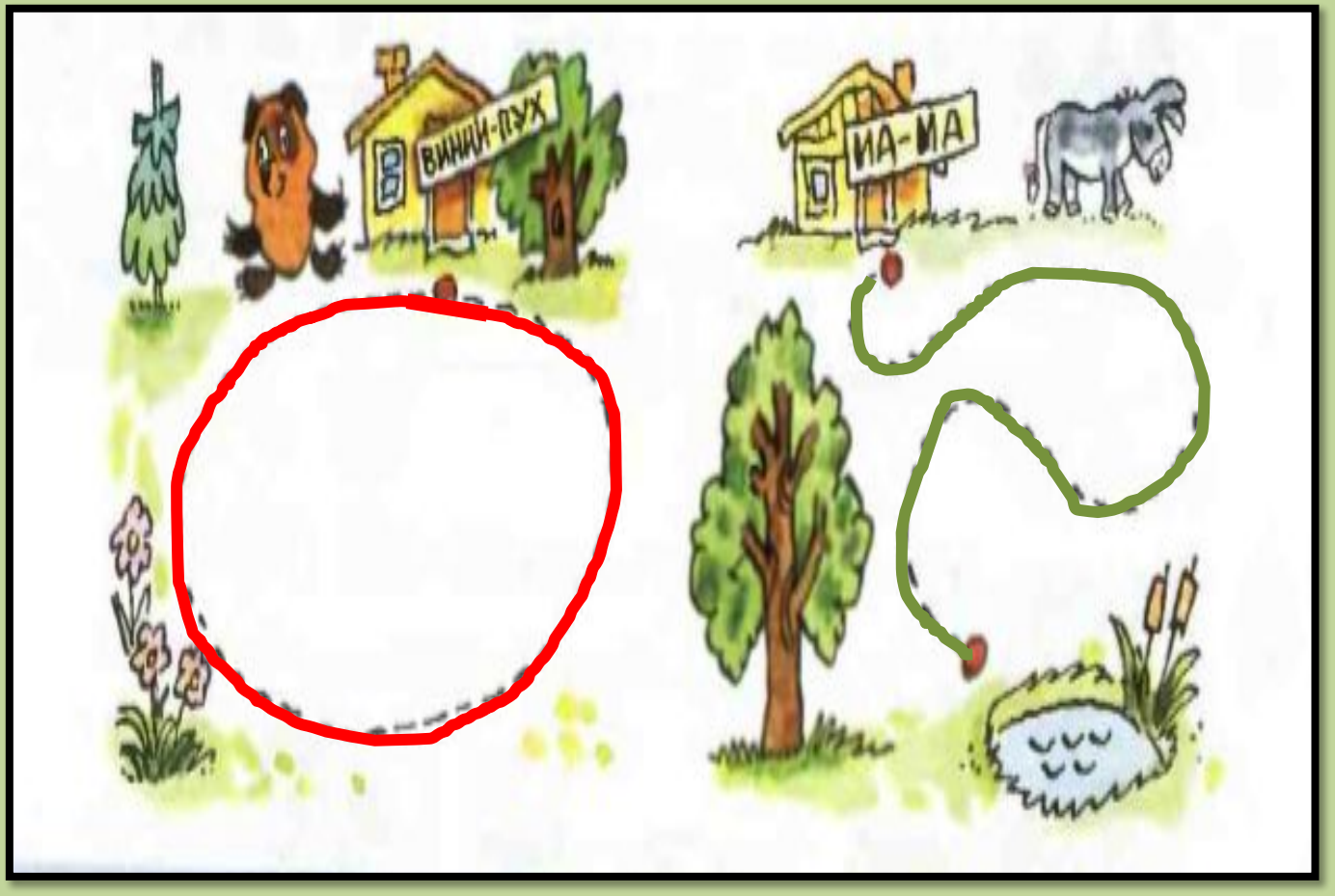

Помоги!

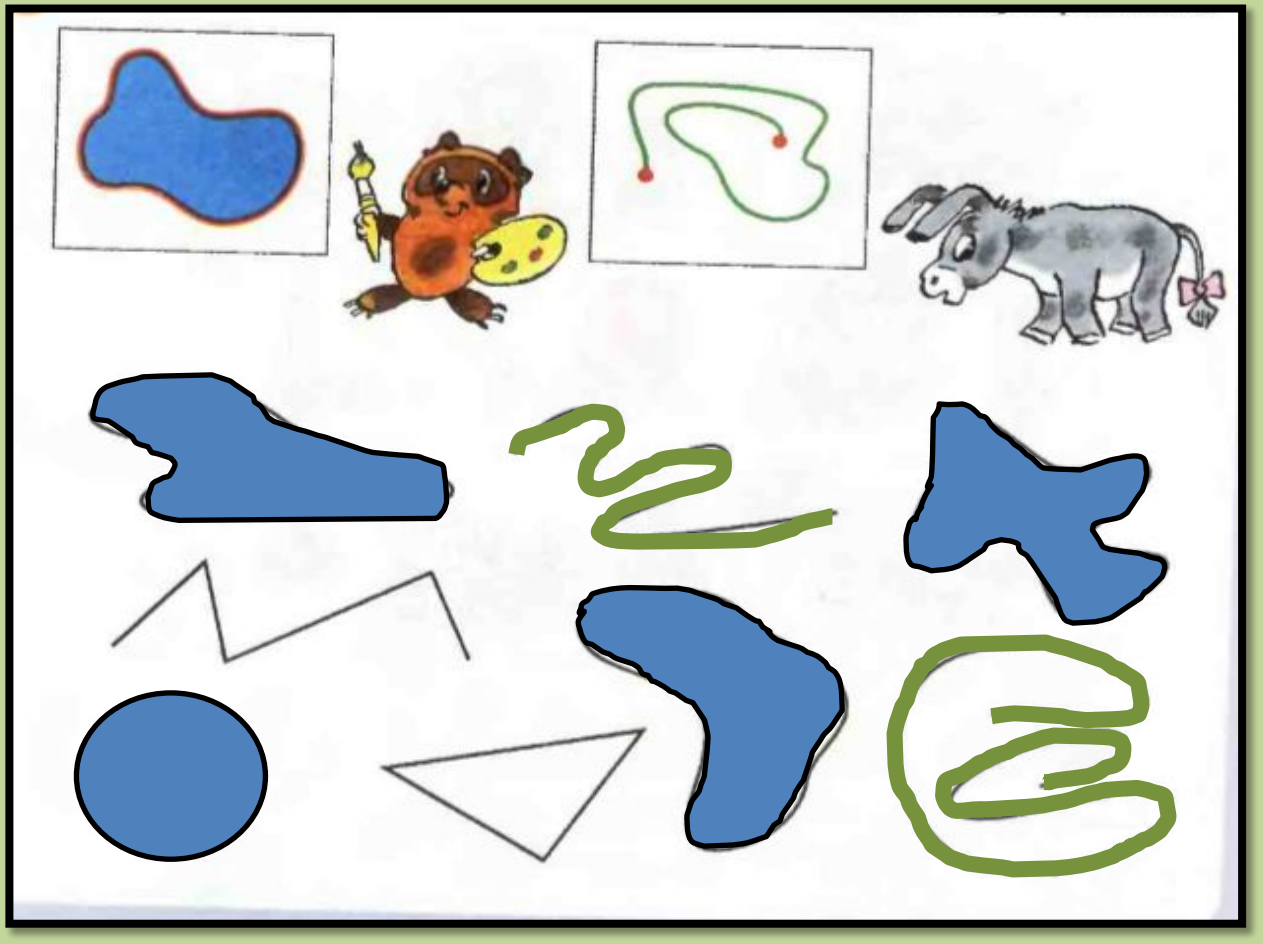

Физминутка

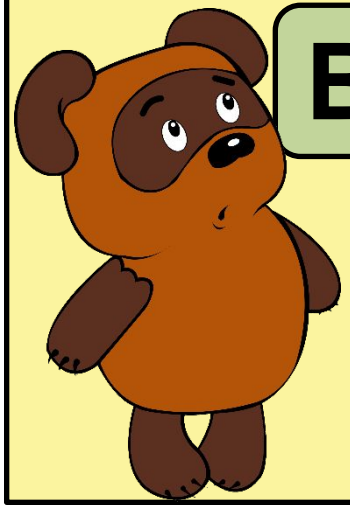

Винни Пух наш потянулся!

Раз согнулся, два согнулся,

Руки в стороны развёл.

Видно мёд он не нашёл!

Зачеркни!

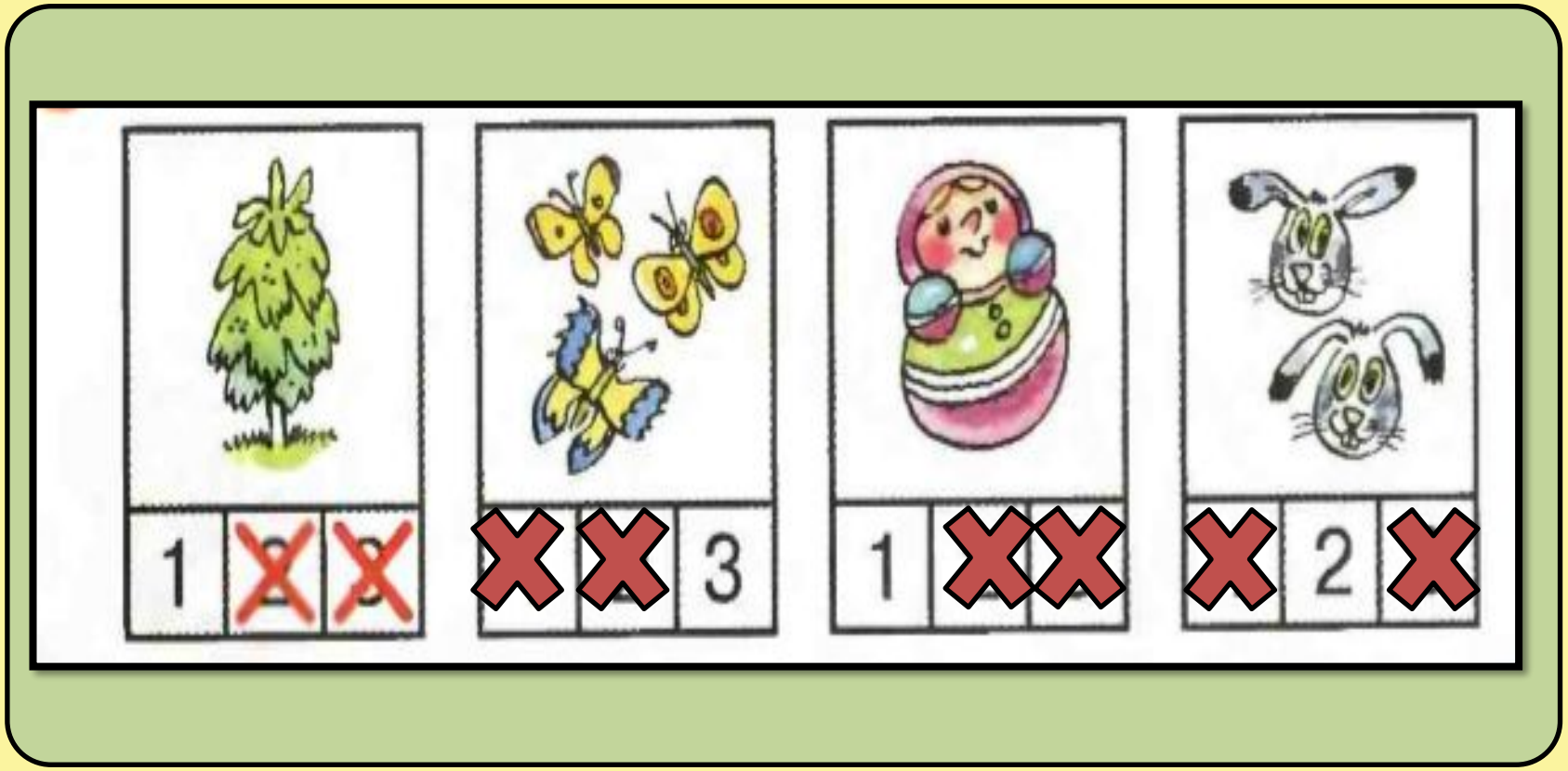

Части и целое

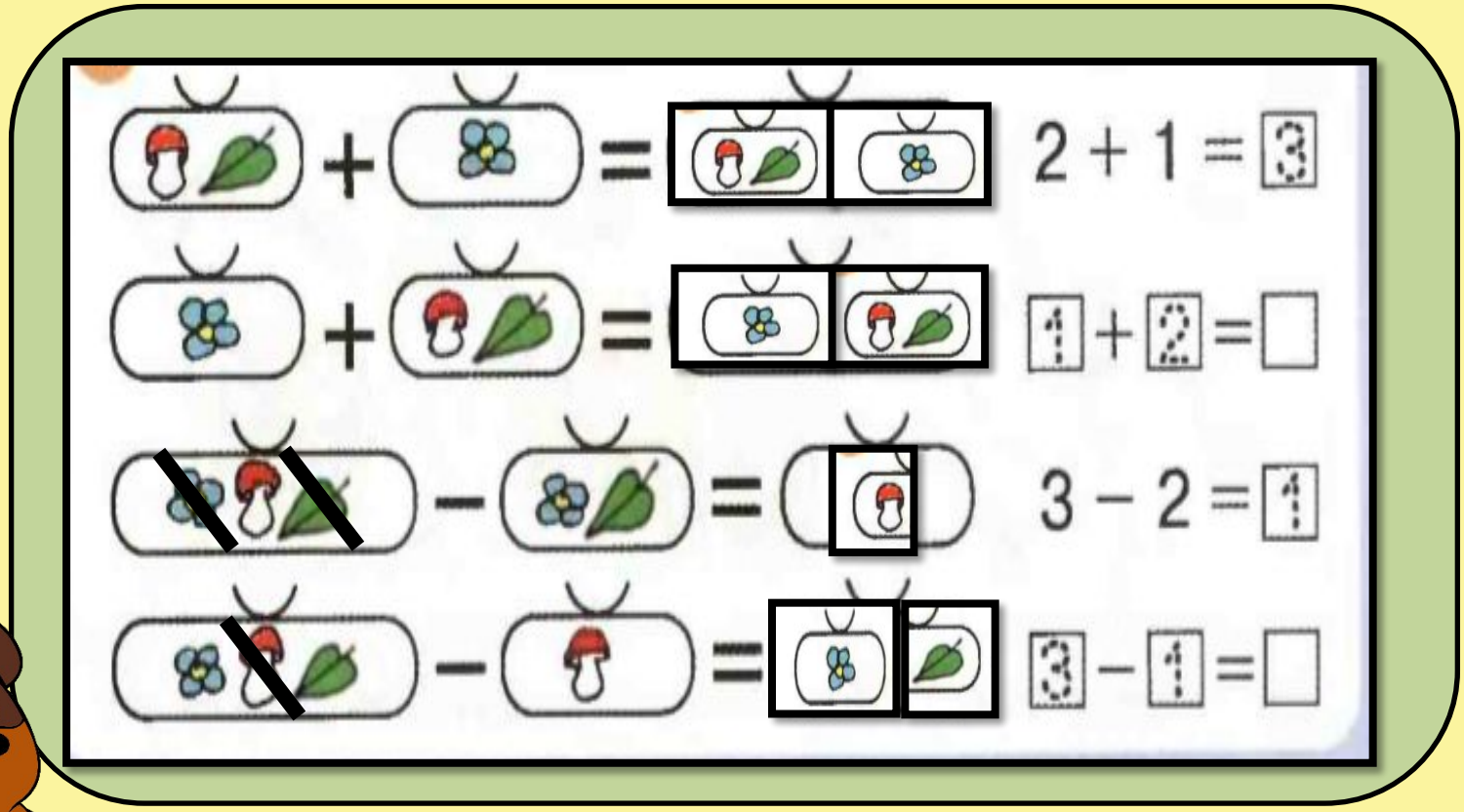

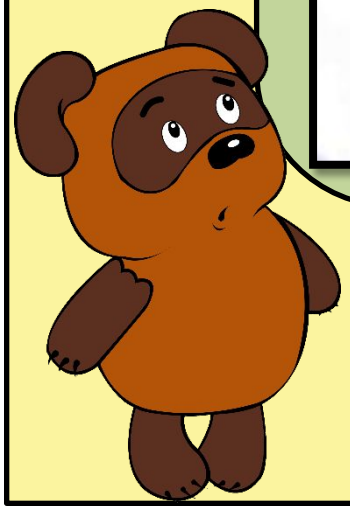

Дорисуй!

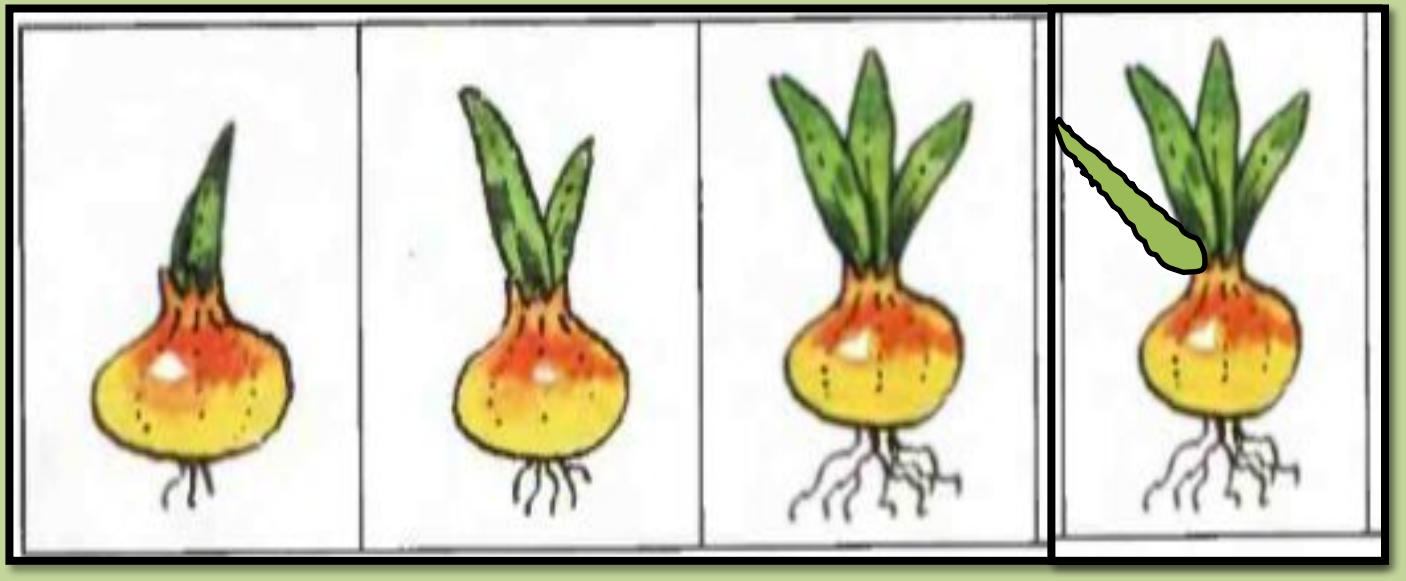

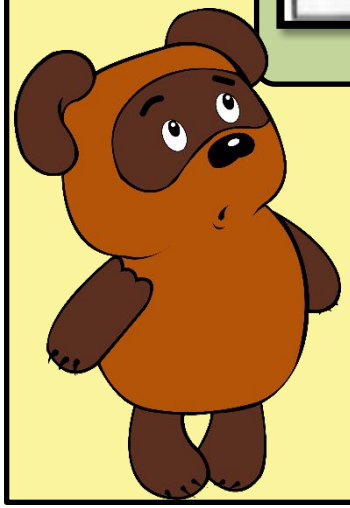

Вопросы-шутки

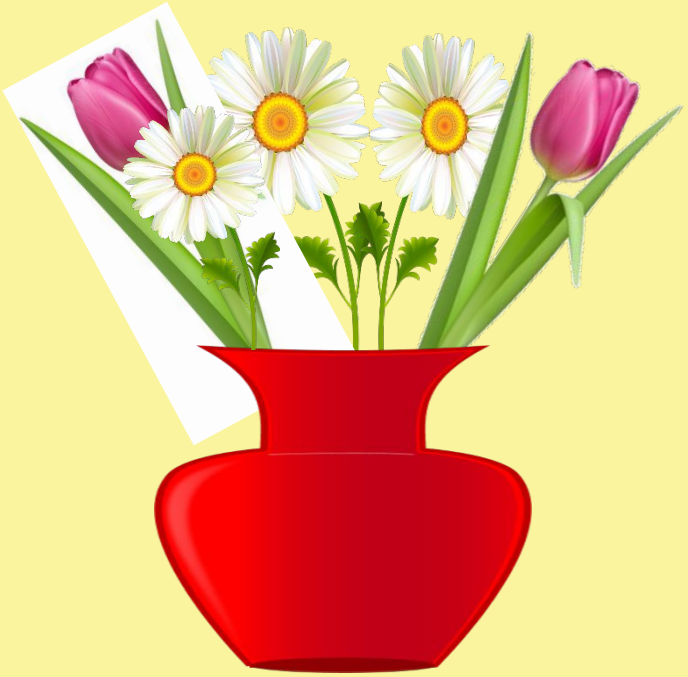

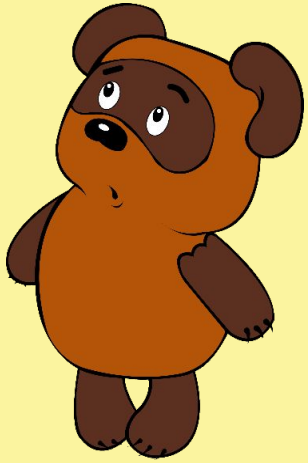

Винни Пух поставил в вазу три ромашки и два тюльпана. Сколько всего ромашек в вазе?

Вопросы-шутки

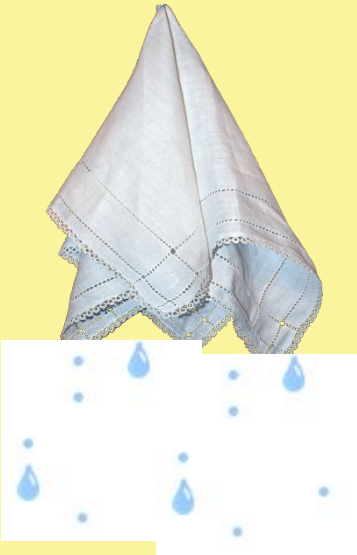

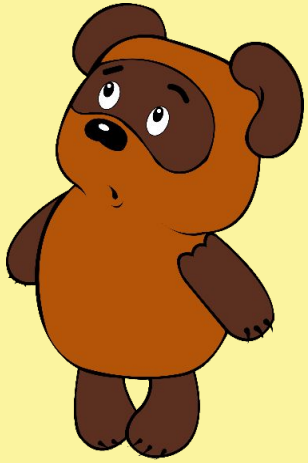

Что произойдёт с белым платком, если Винни Пух его опустит в Чёрное море?

Вопросы-шутки

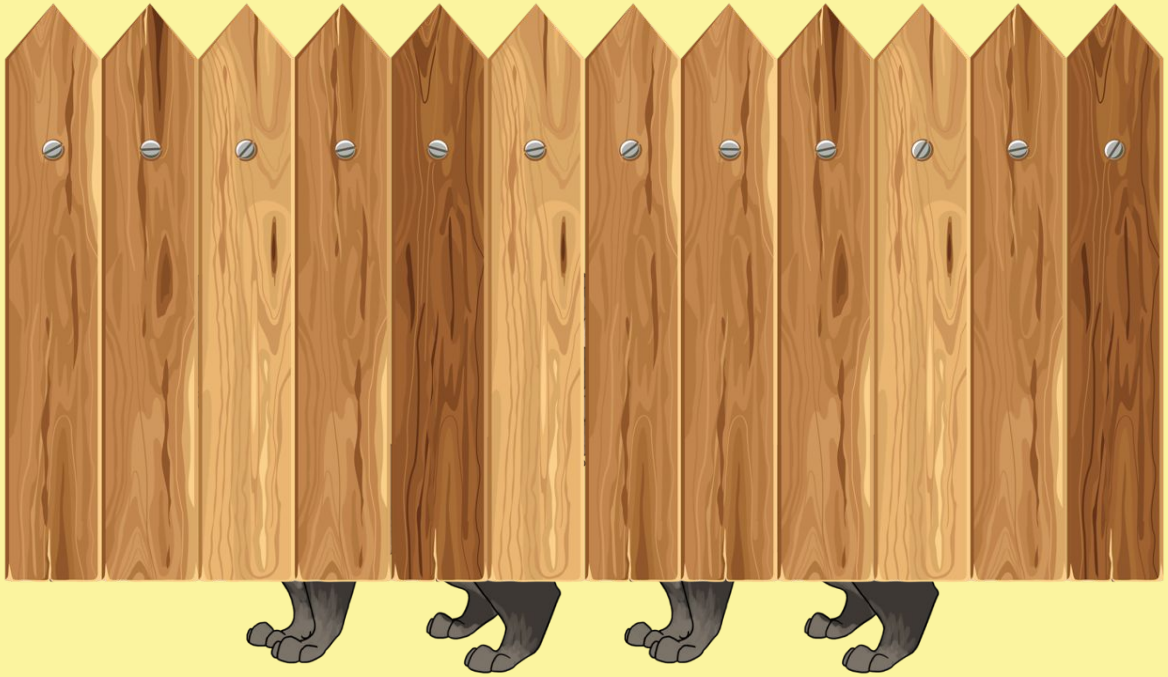

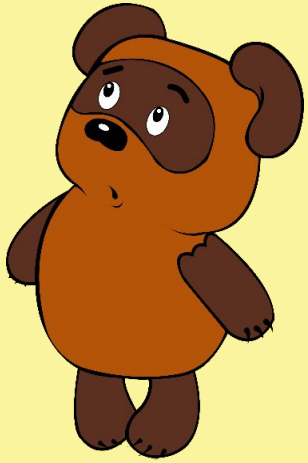

К Винни Пуху пришли друзья, из-под ворот видно 8 лап. Сколько друзей пришло?

МОЛОДЦЫ!

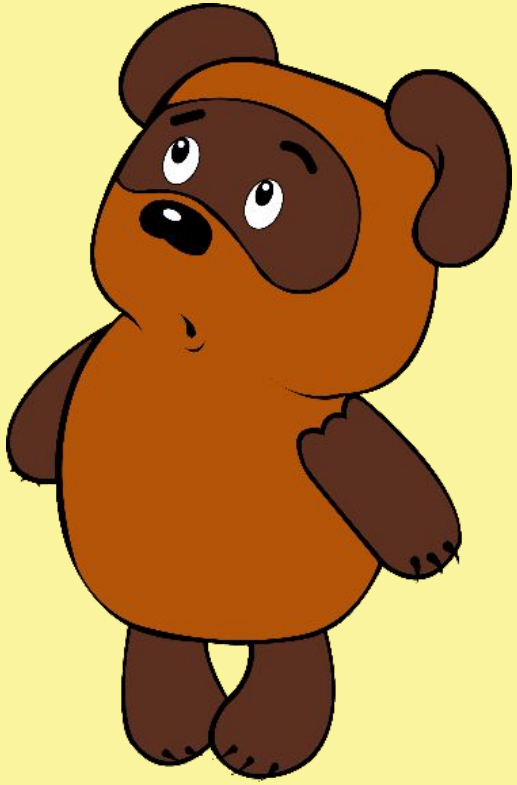