Приёмы умножения числа 2

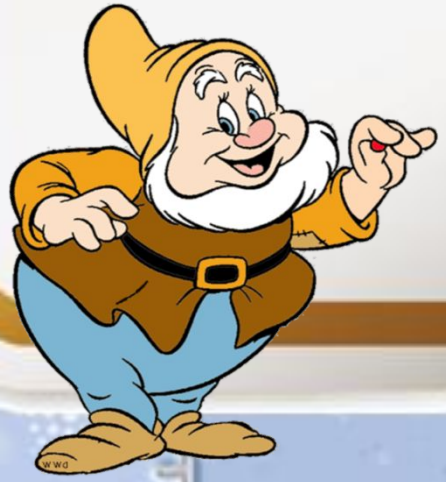

УРОК № 121

УСТНЫЙ СЧЁТ

Прочитай примеры. Сосчитай их.

$18 : 2 + 35 =$

$59 - 16 : 2 =$

$14 : 2 + 20 : 2 =$

$87 - 6 \cdot 2 =$

$7 \cdot 2 + 9 \cdot 2 =$

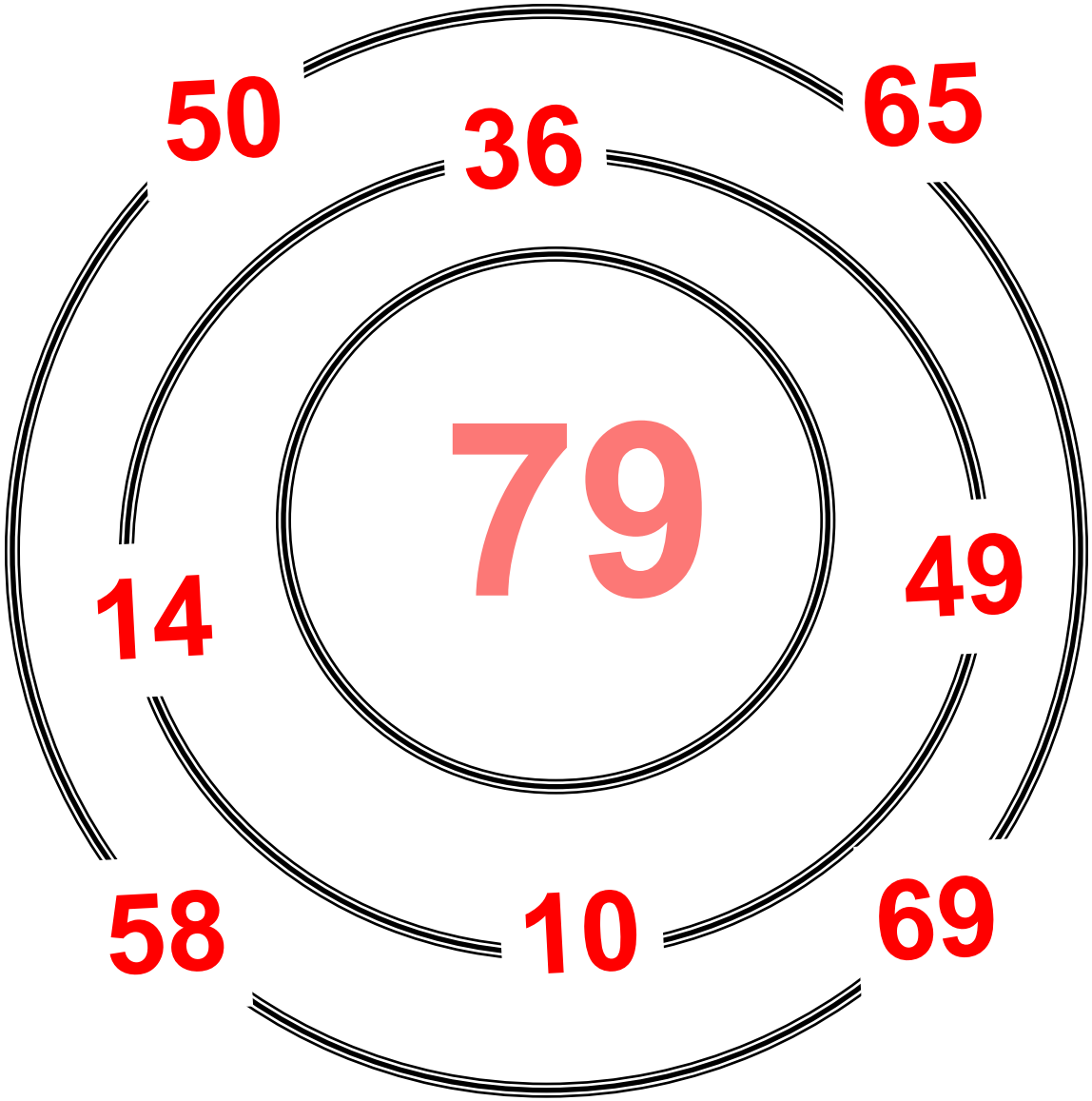

Пройди через двое ворот и набери нужное число.

Какое число можно назвать лишним? Почему?

4, 16, 8, 10, 9, 12, 14

12, 11, 14, 16, 18

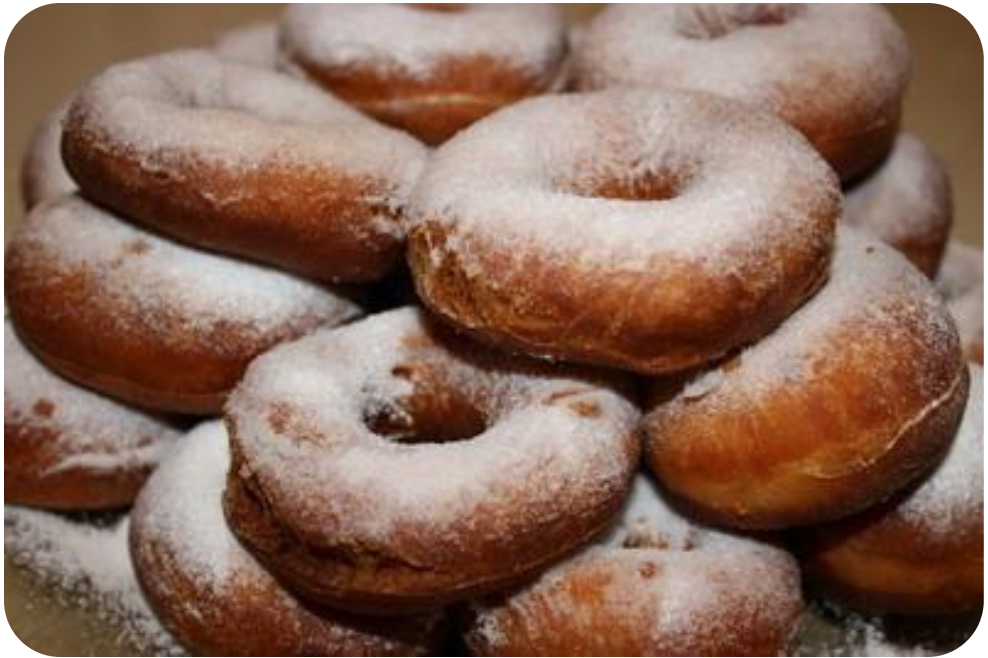

На 7 тарелок разложили 14 пончиков. Сколько пончиков на каждой тарелке?

14 : 7 = 2

по 2

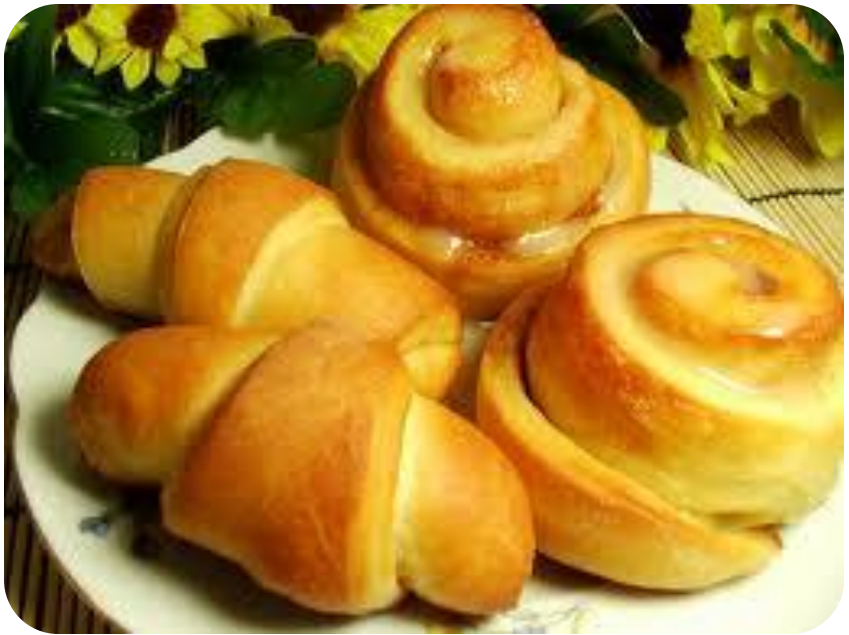

На 2 тарелках по 4 булочки и в вазе 7 булочек. Сколько всего булочек на столе?

$$4 \cdot 2 + 7 = 15 \text{ (б.)}$$

15 булочек

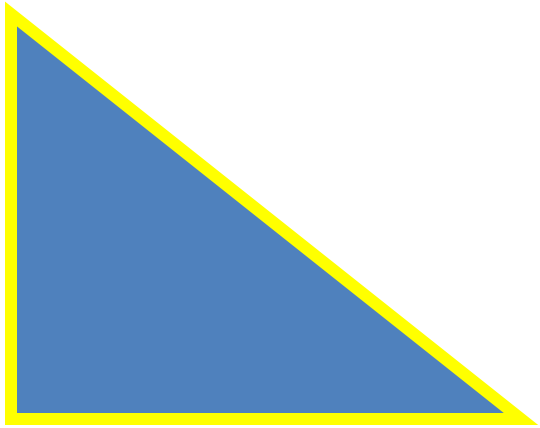

Периметр треугольника равен 12 см. Длина одной
его стороны 5 см, другой 4 см. Найди длину третьей
стороны.

P = 12 см

а = 5 см в = 4 см

с = 3 см

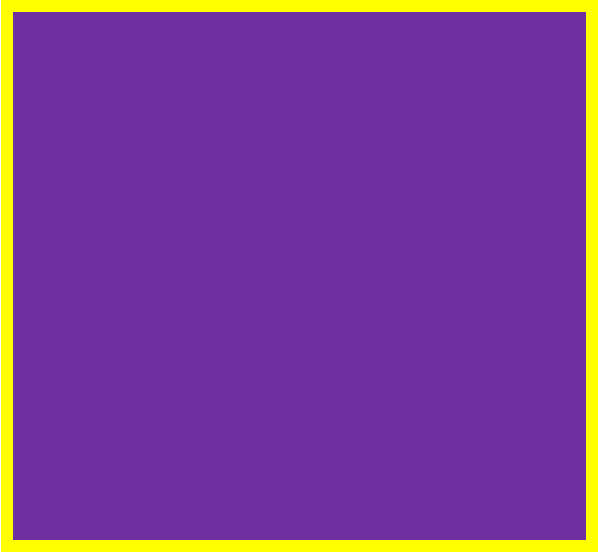

Периметр квадрата равен 8 см. Чему равна длина одной его стороны?

P = 8 см

a = 2 см

конец

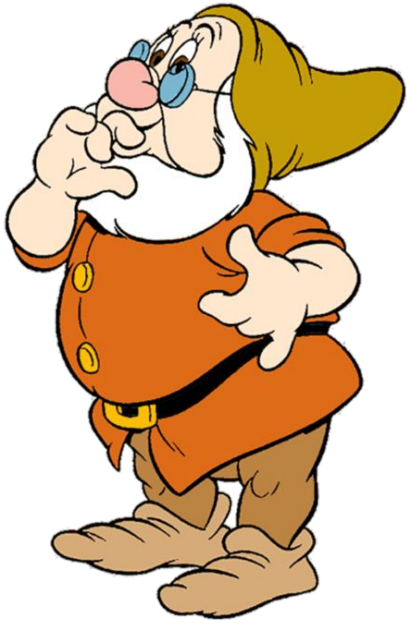