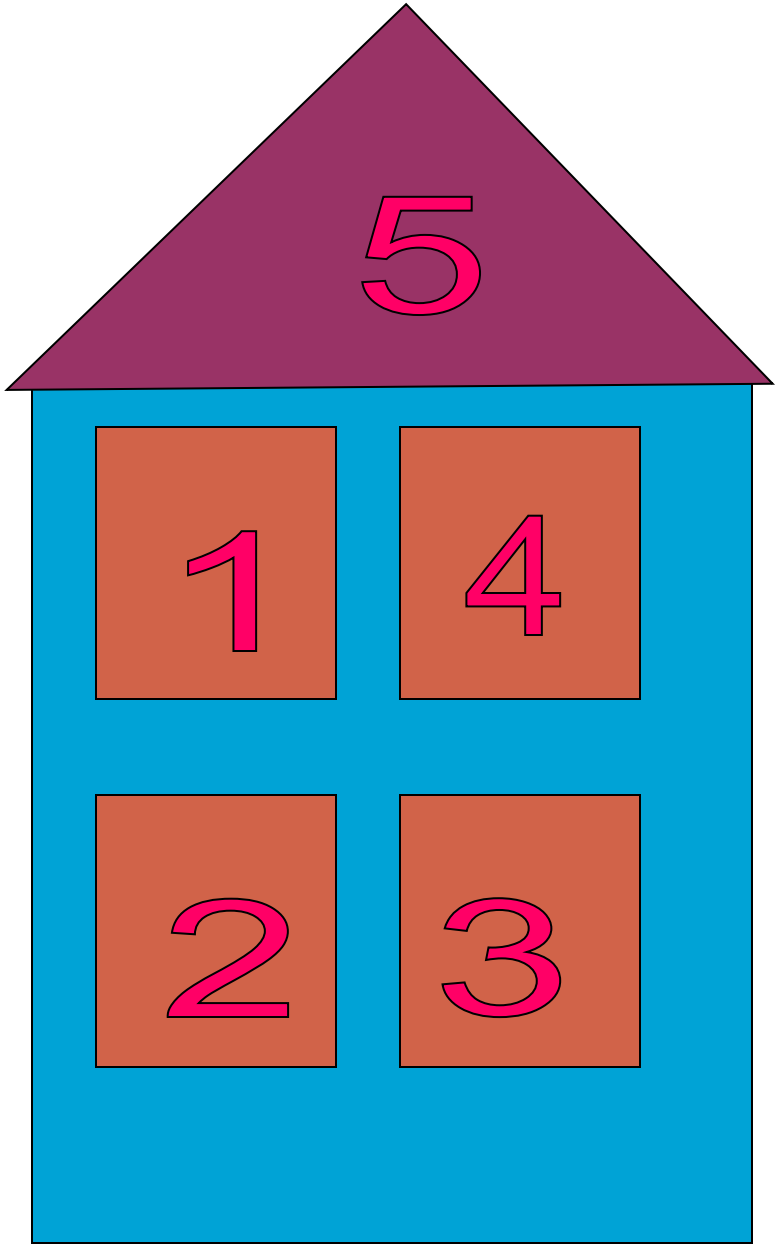
5
1
4
2
3

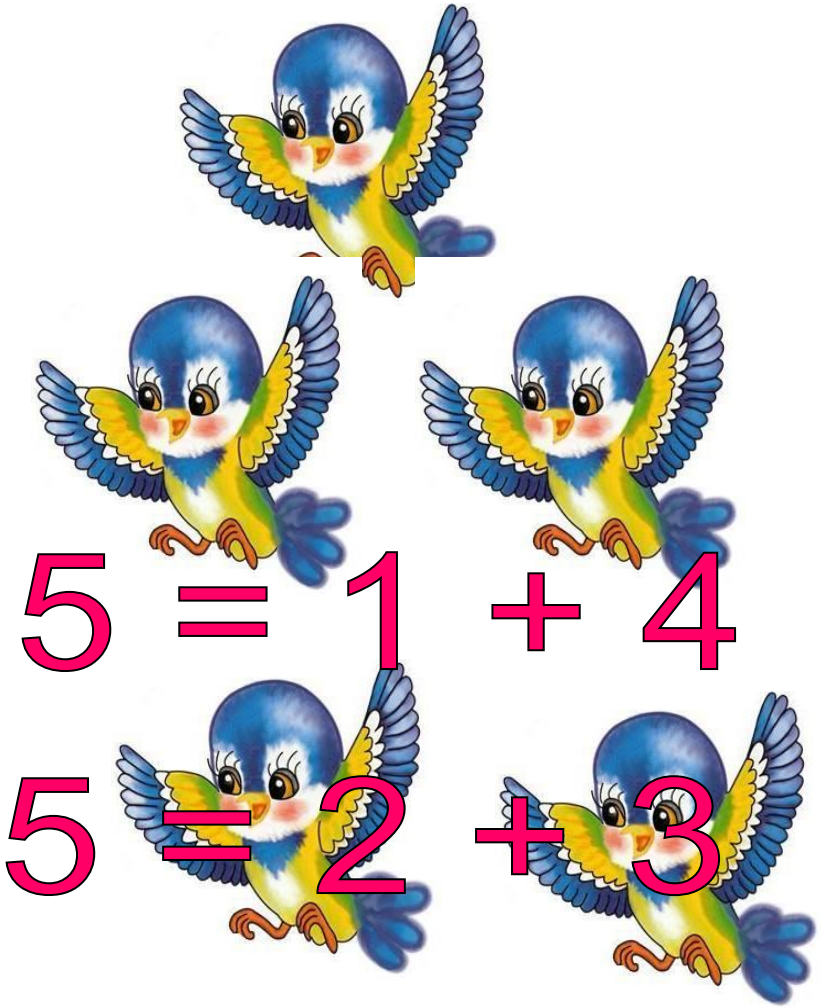
5 = 1 + 4
5 = 2 + 3

Продолжи ряд чисел

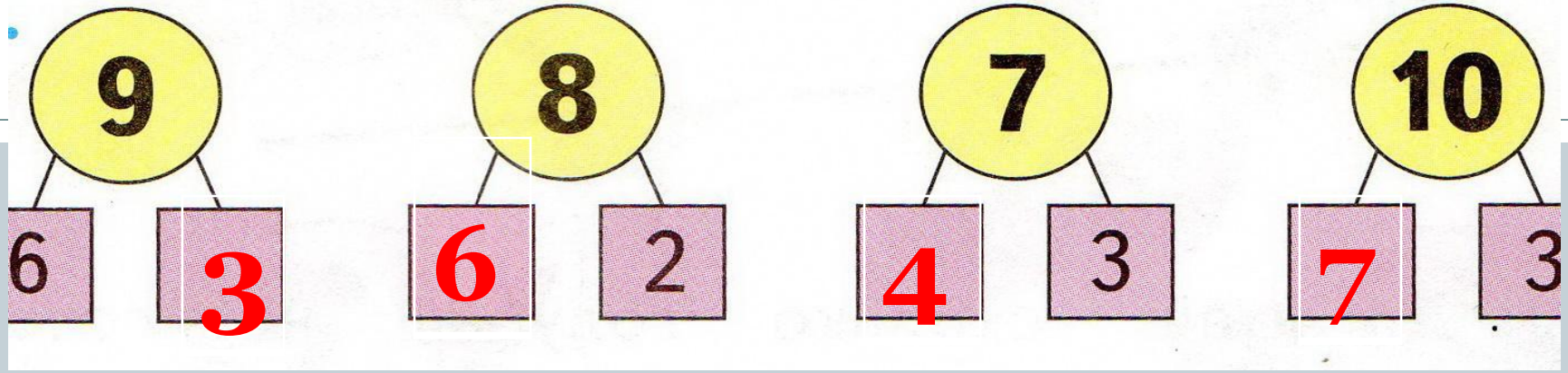

1,3,..,...

2,4,...,...,...

1,4,..,...

9
6
3
8
6
2
7
4
3
10
7
3

1.

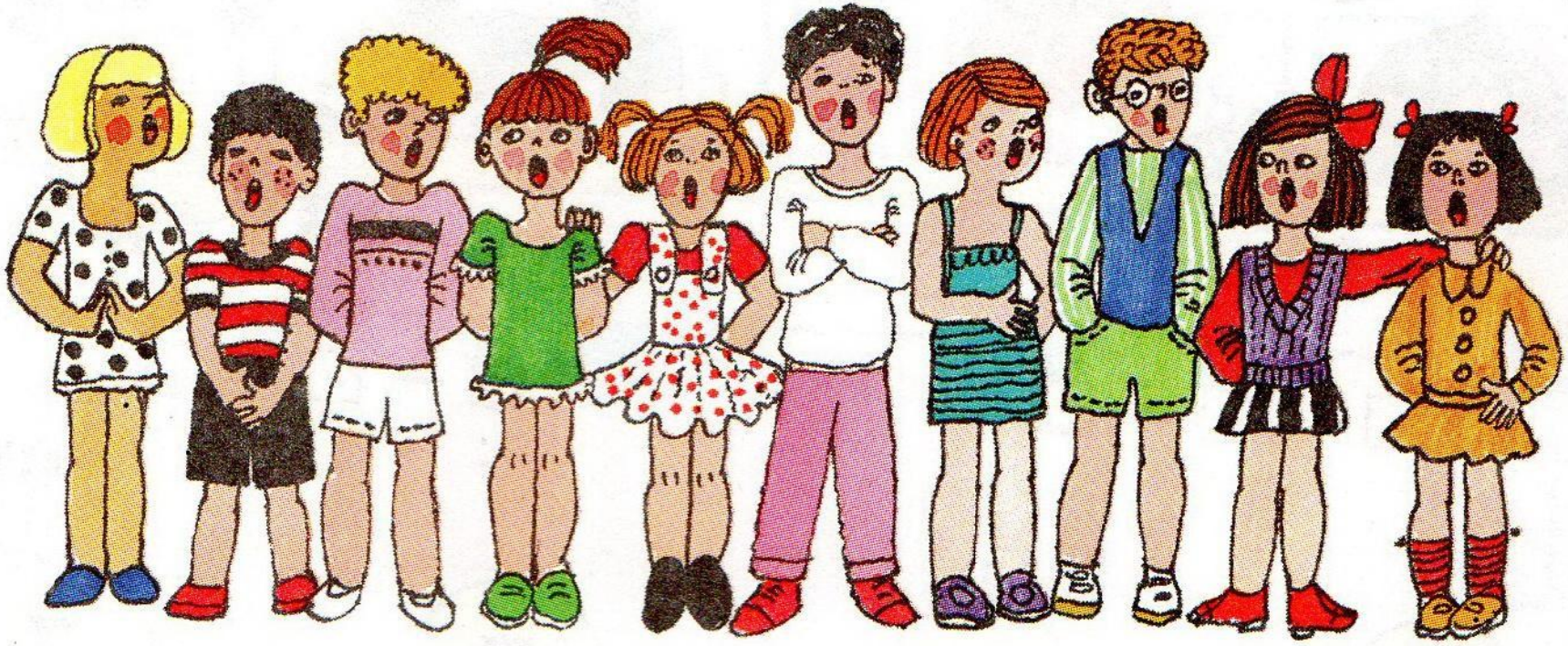

Сначала в хор записались 10 учеников первого класса, а потом их стало на 3 меньше. Сколько учеников первого класса теперь в хоре?

10-3=7 (уч)

Ответ: 7 учеников.

2.

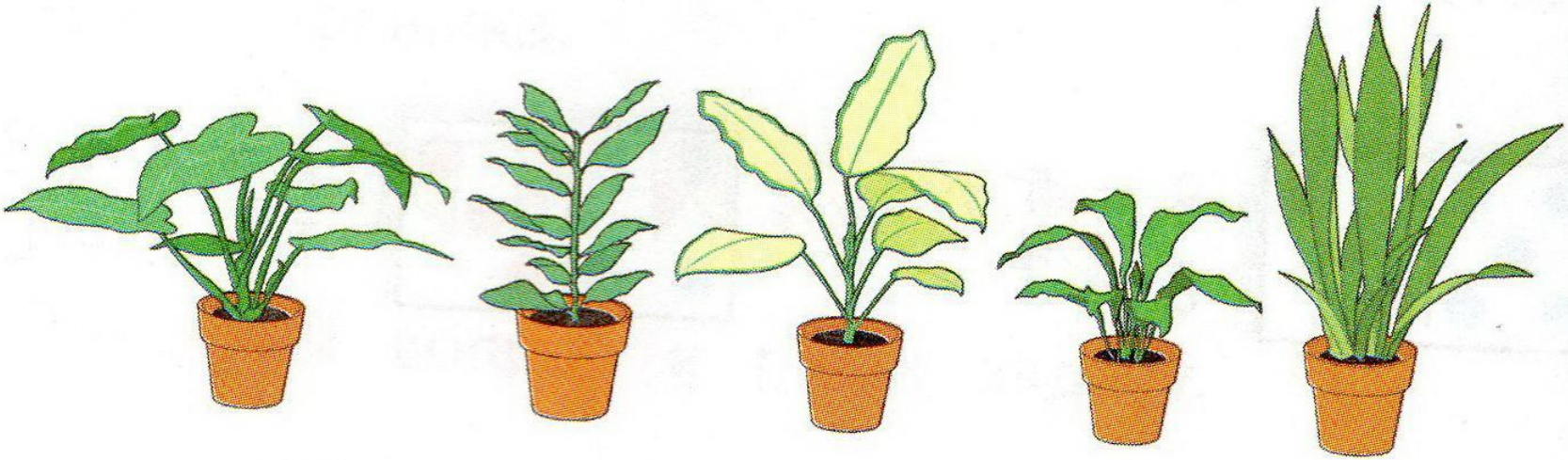

На окне стояло 5 горшков с цветами. Потом их стало на 2 больше. Сколько горшков с цветами теперь на окне?

6.

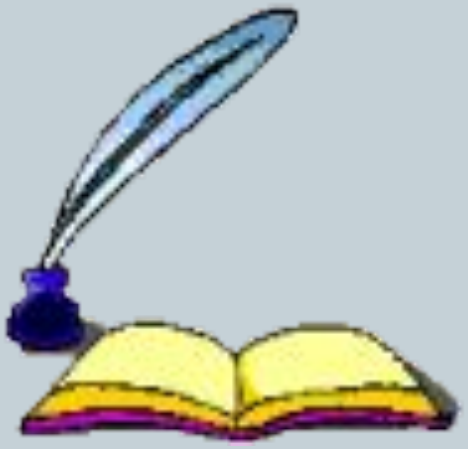

1) Слагаемые 3 и 7. Найди сумму.
2) Слагаемые 6 и 1. Найди сумму.

3+7=10

6+1=7

Самостоятельная работа

7.

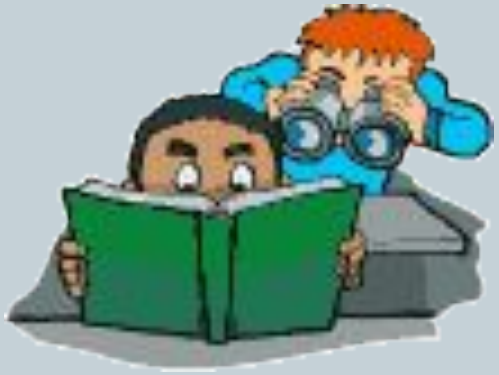

$7 - 2$	$7 + 3$	$2 + 2 + 2$	$1 + 2 + 2$
$6 + 3$	$9 - 3$	$5 - 2 - 2$	$9 - 2 - 2$

9.

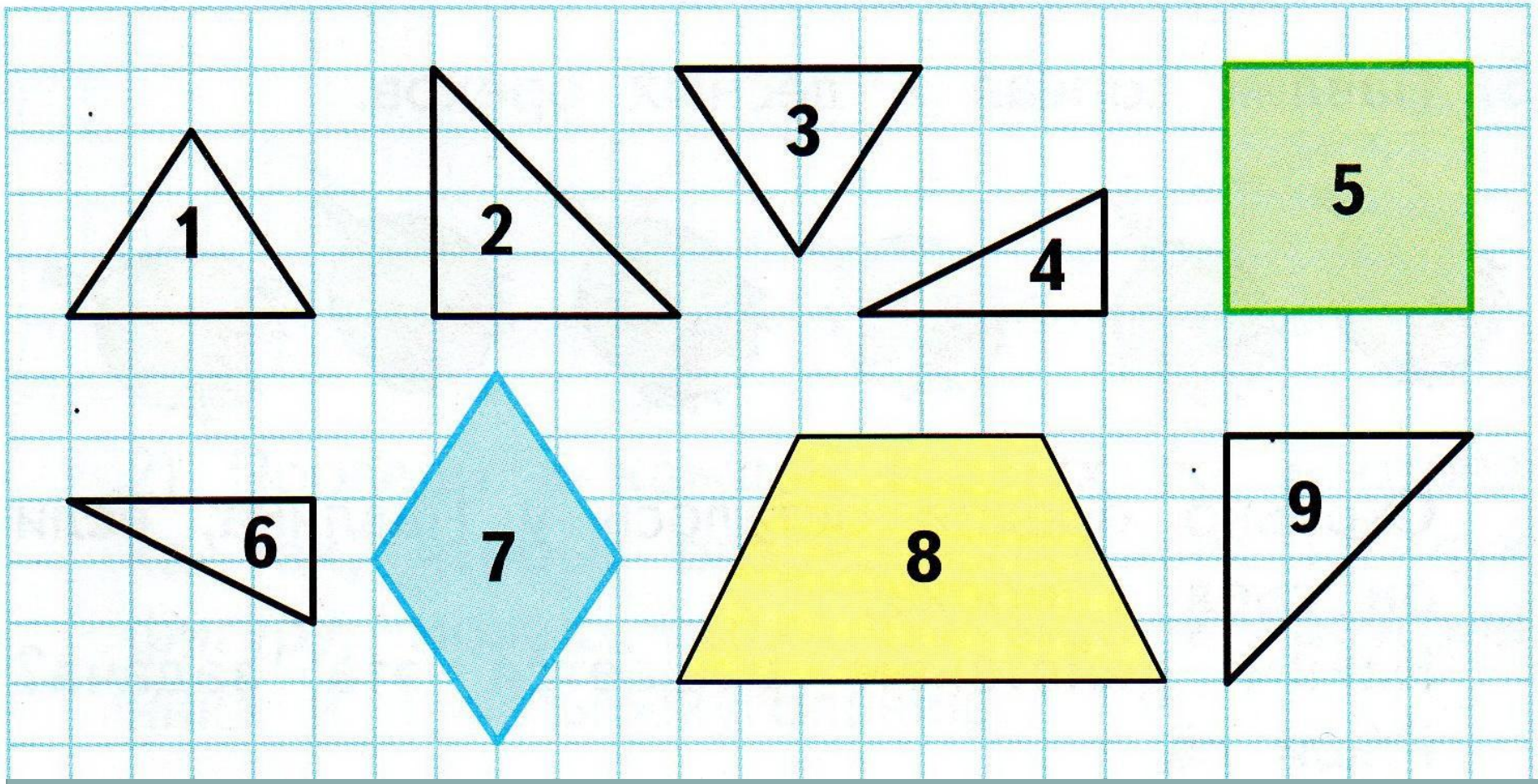

Выпиши номера фигур, из которых можно составить: фигуру 5; фигуру 7; фигуру 8.