Симметрия. Осевая симметрия.

Подготовили :

Ученики 11 «А» класса Масликов Александр
Самодуров Михаил.

Содержание:

- Осевая симметрия
- Теорема

Симметрия – (от греч.) соразмерность, пропорциональность, одинаковость в расположении частей.

- **Виды симметрии:**
- 1. осевая симметрия
- 2. центральная
- 3. зеркальная
- 4. параллельный перенос.

Осевой симметрией с осью ***a*** называется такое отображение пространства на себя, при котором любая точка ***M*** переходит в симметричную ей точку ***M1*** относительно оси ***a***.

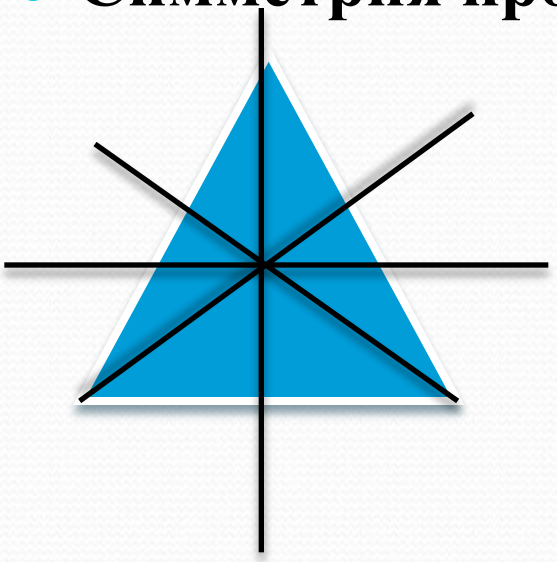

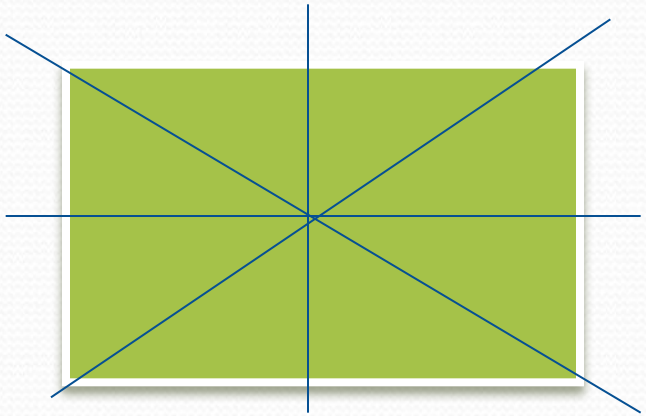

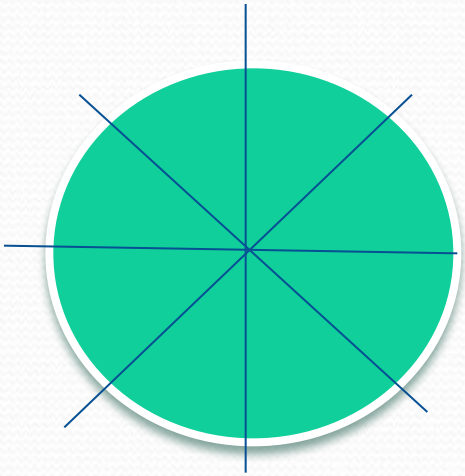

- **Симметрия простейших фигур**

Докажем , что осевая симметрия есть движение.

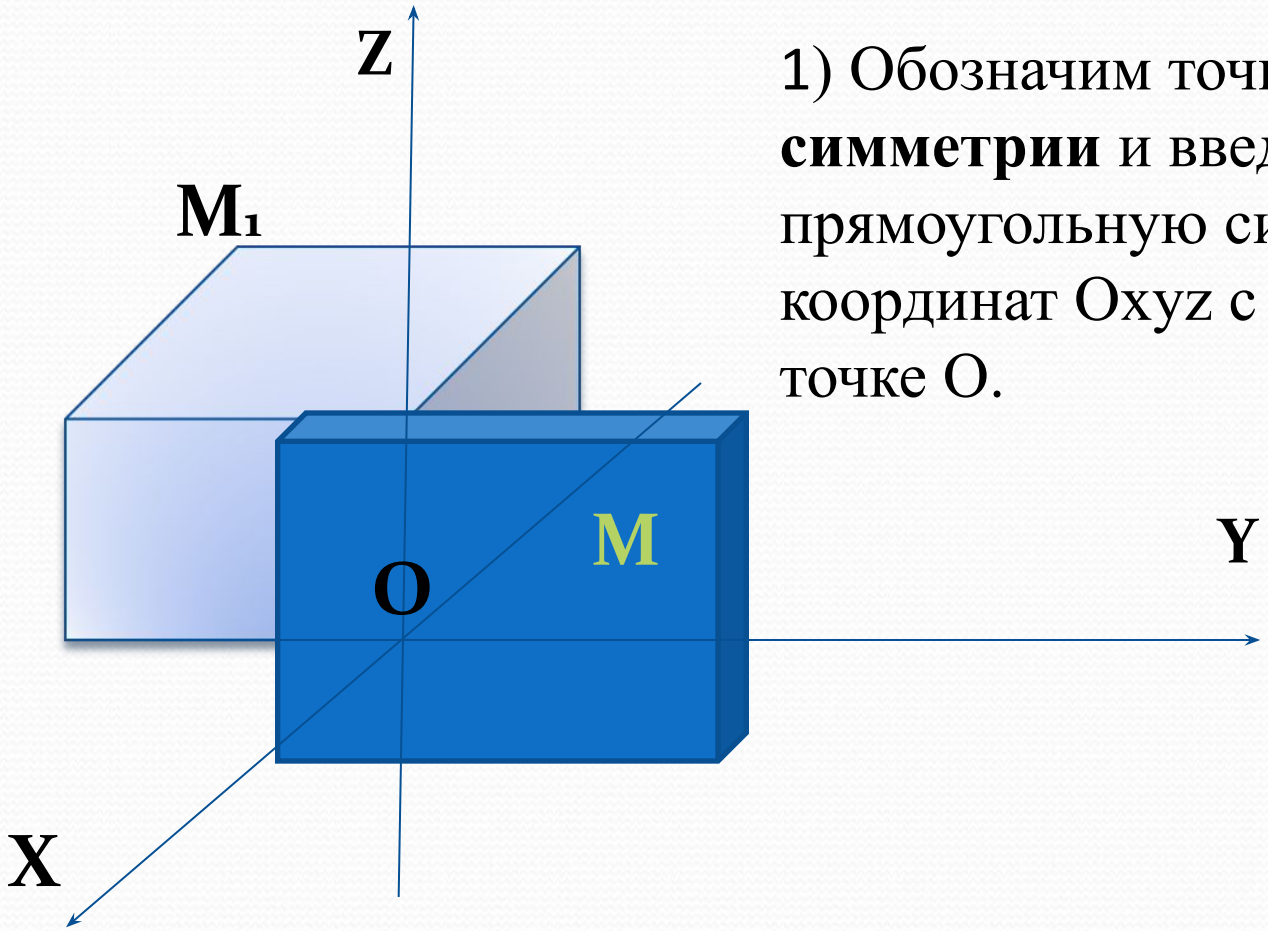

1)

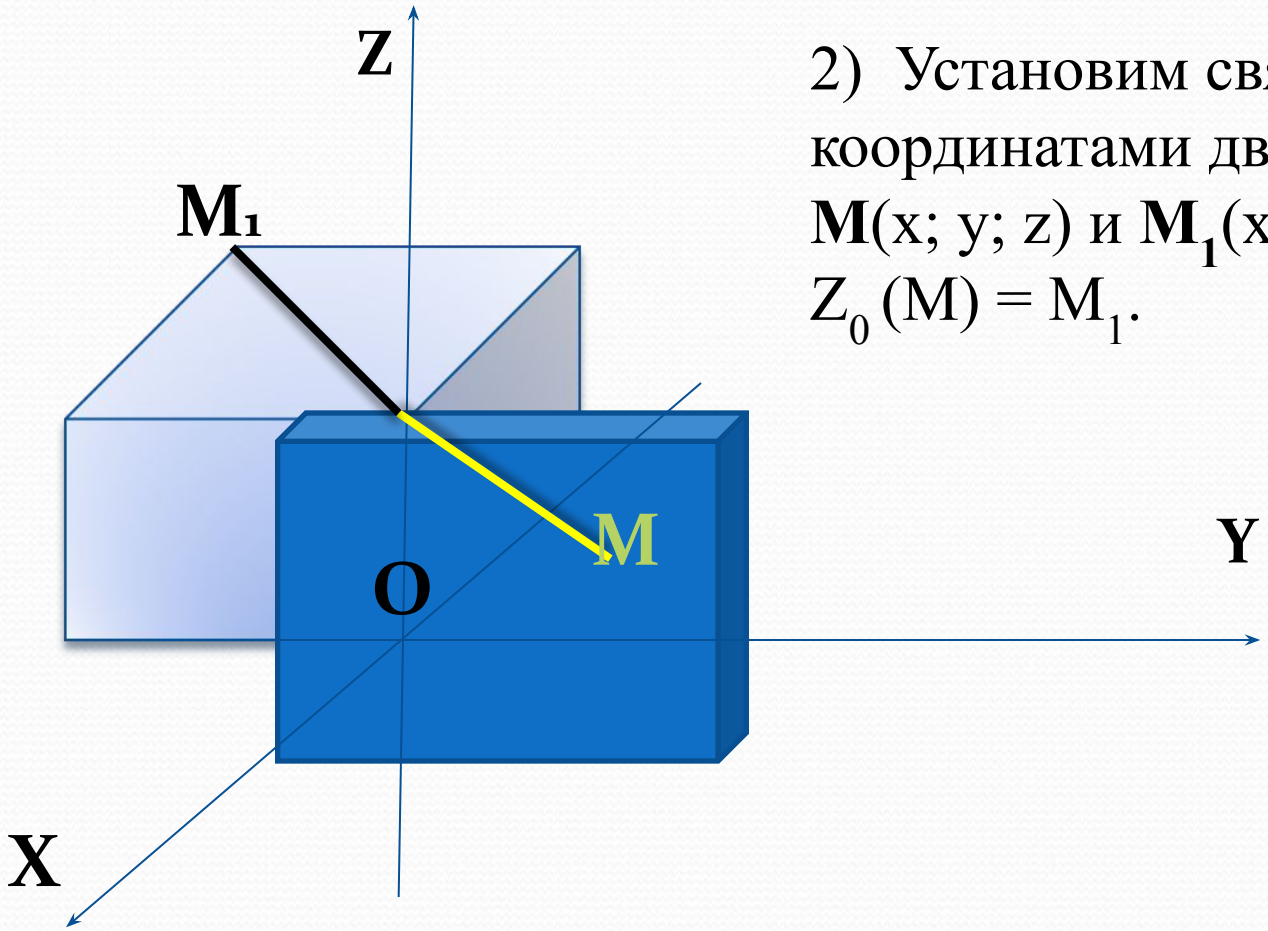

Обозначим точку **O – центр симметрии** и введем прямоугольную систему координат Oxyz с началом в точке O.

2)

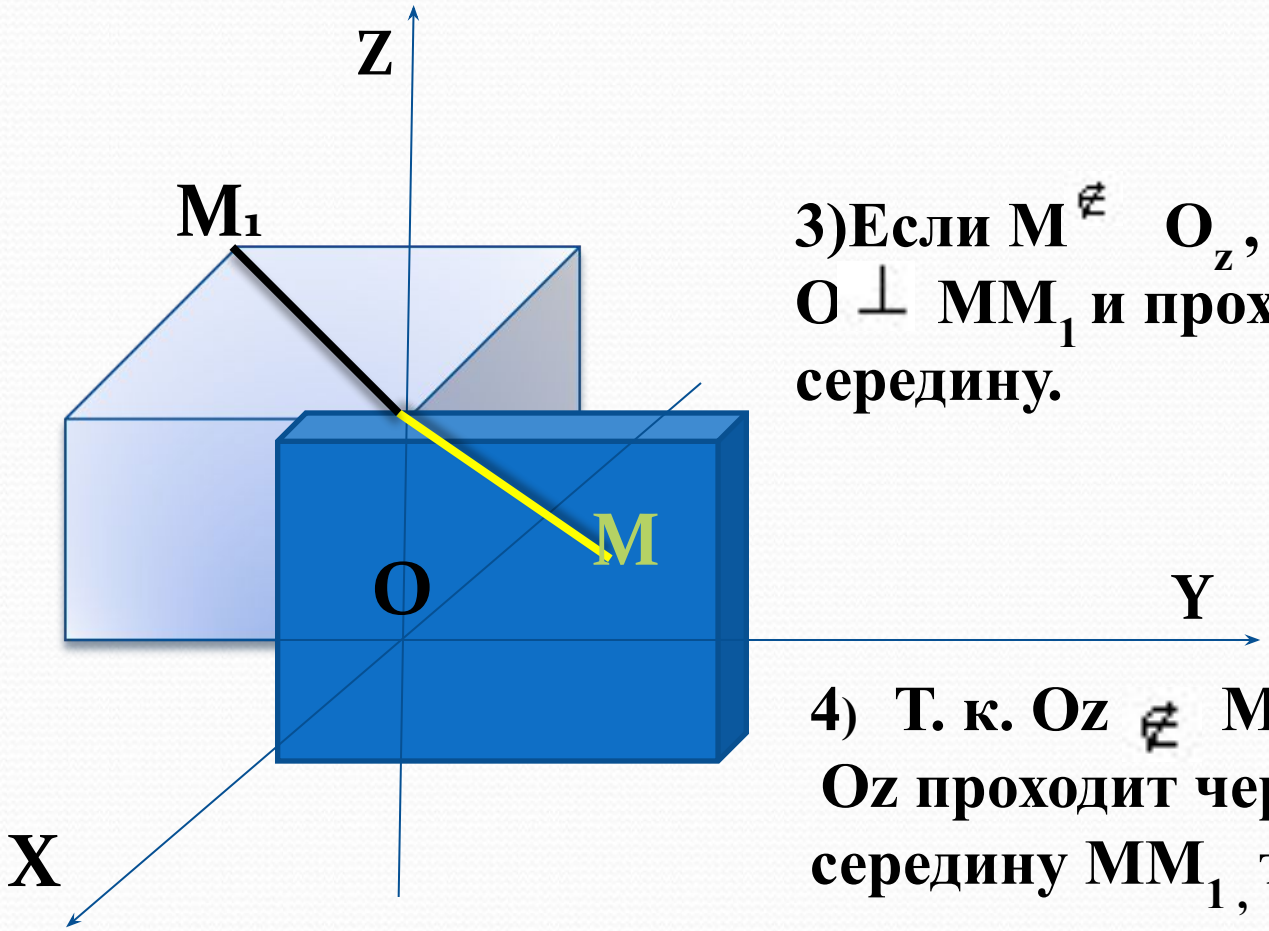

Установим связь между координатами двух точек: **M**(x; y; z) и **M₁**(x_1; y_1; z_1).

$Z_0(M) = M_1$.

3)Если $M \notin O_z$, то $O \perp MM_1$ и проходит через середину.

4)

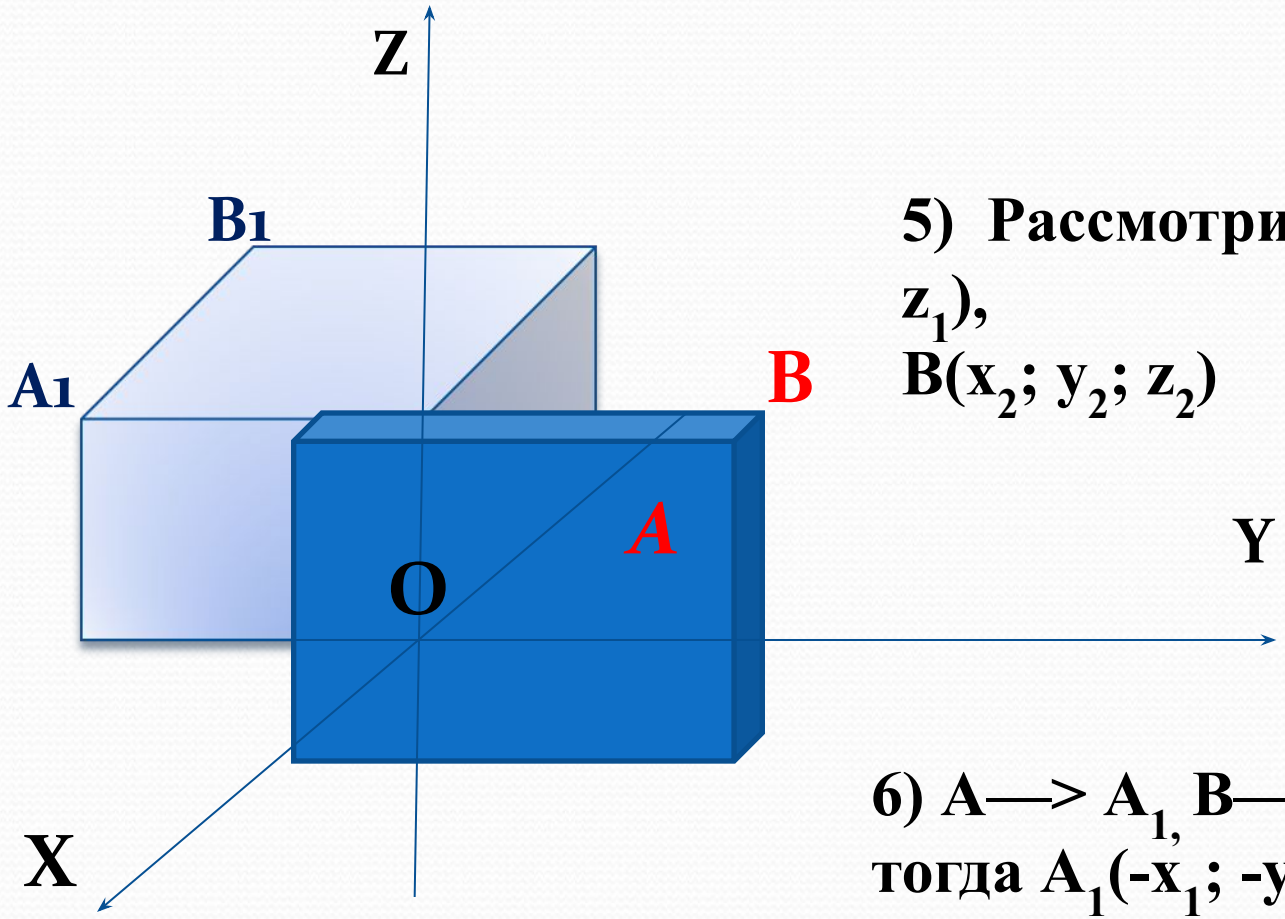

Т. к. $Oz \notin M_1$, то $z = z_1$. Oz проходит через середину MM_1, то $x = -x_1$, $y = -y_1$.

Если точка M лежит на оси Oz, то $x_1 = x = 0$, $y_1 = y = 0$, $z_1 = z = 0$.

5) Рассмотрим $A(x_1; y_1; z_1)$,
$B(x_2; y_2; z_2)$

6) $A \longrightarrow A_1$, $B \longrightarrow B_1$,
тогда $A_1(-x_1; -y_1; z_1)$,
$B_1(-x_2; -y_2; z_2)$

7)

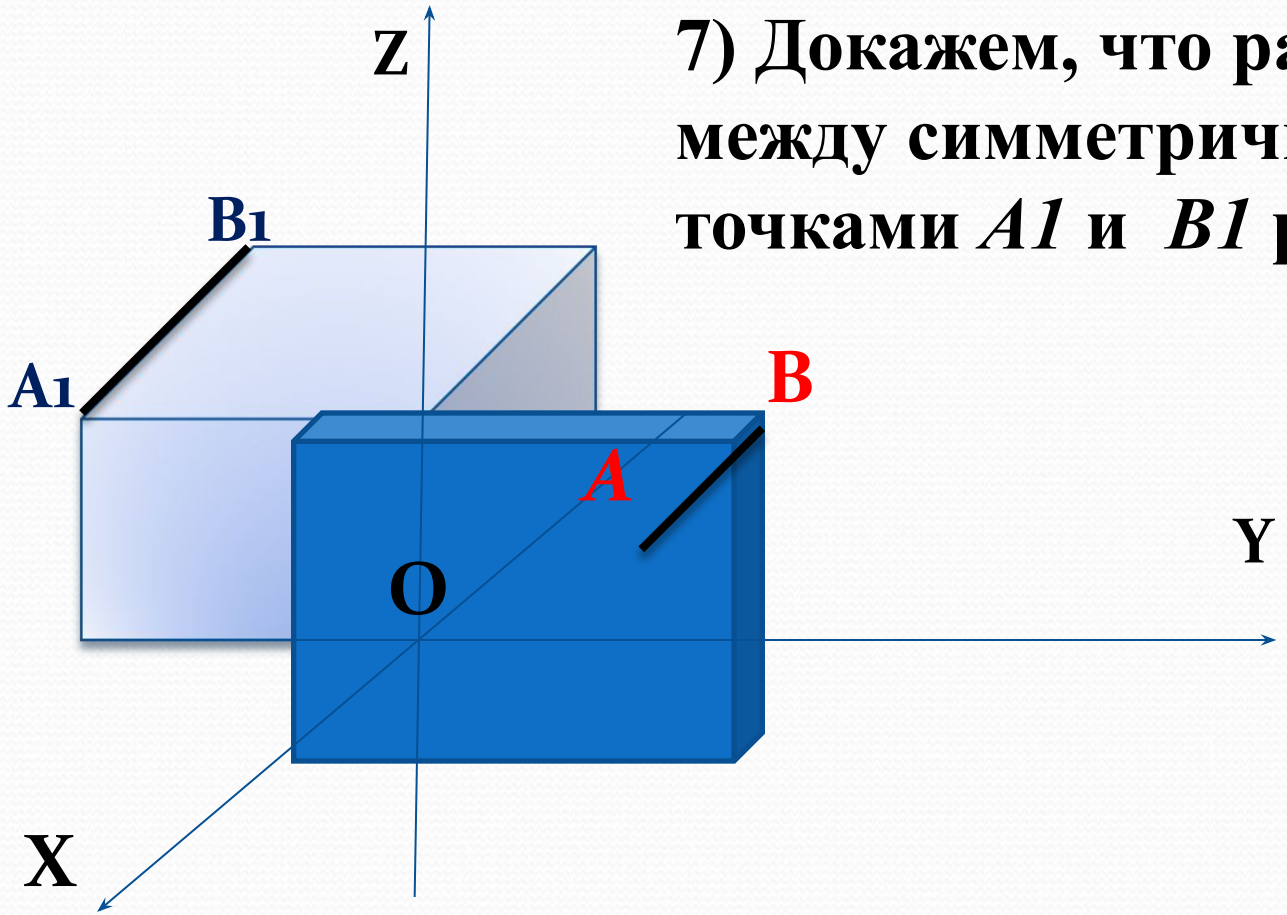

Докажем, что расстояние между симметричными точками *A1* и *B1* равно *AB*

По формуле расстояния между двумя точками находим :

$$AB = \sqrt{(x_2 - x_1)^2 + (y_2 - y_1)^2 + (z_2 - z_1)^2}$$

$$A_1B_1 = \sqrt{(-x_2 + x_1)^2 + (-y_2 + y_1)^2 + (z_2 - z_1)^2},$$

тогда $AB=A_1B_1$, т.е. S_{oz} - движение, что и требовалось доказать.

Применение осевой симметрии в жизни

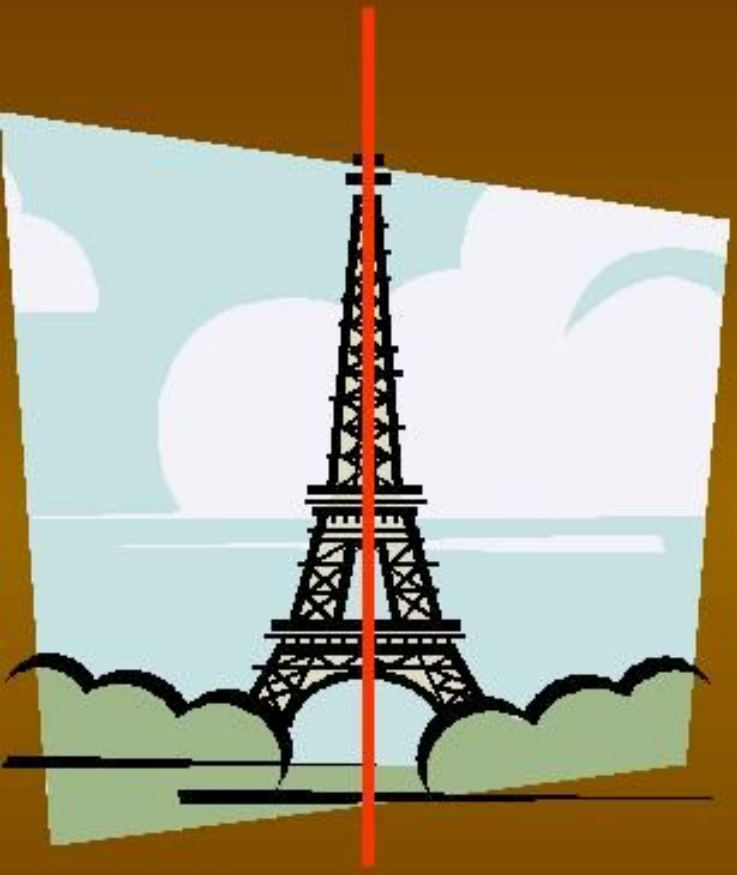

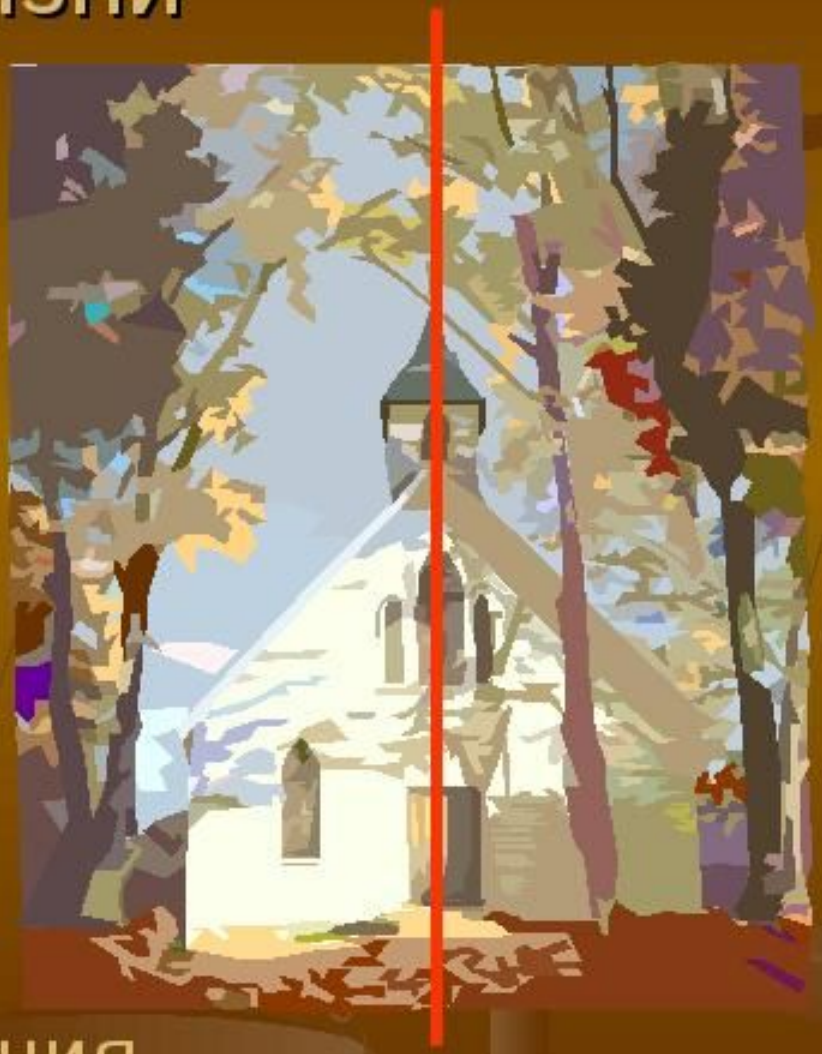

Архитектурные строения

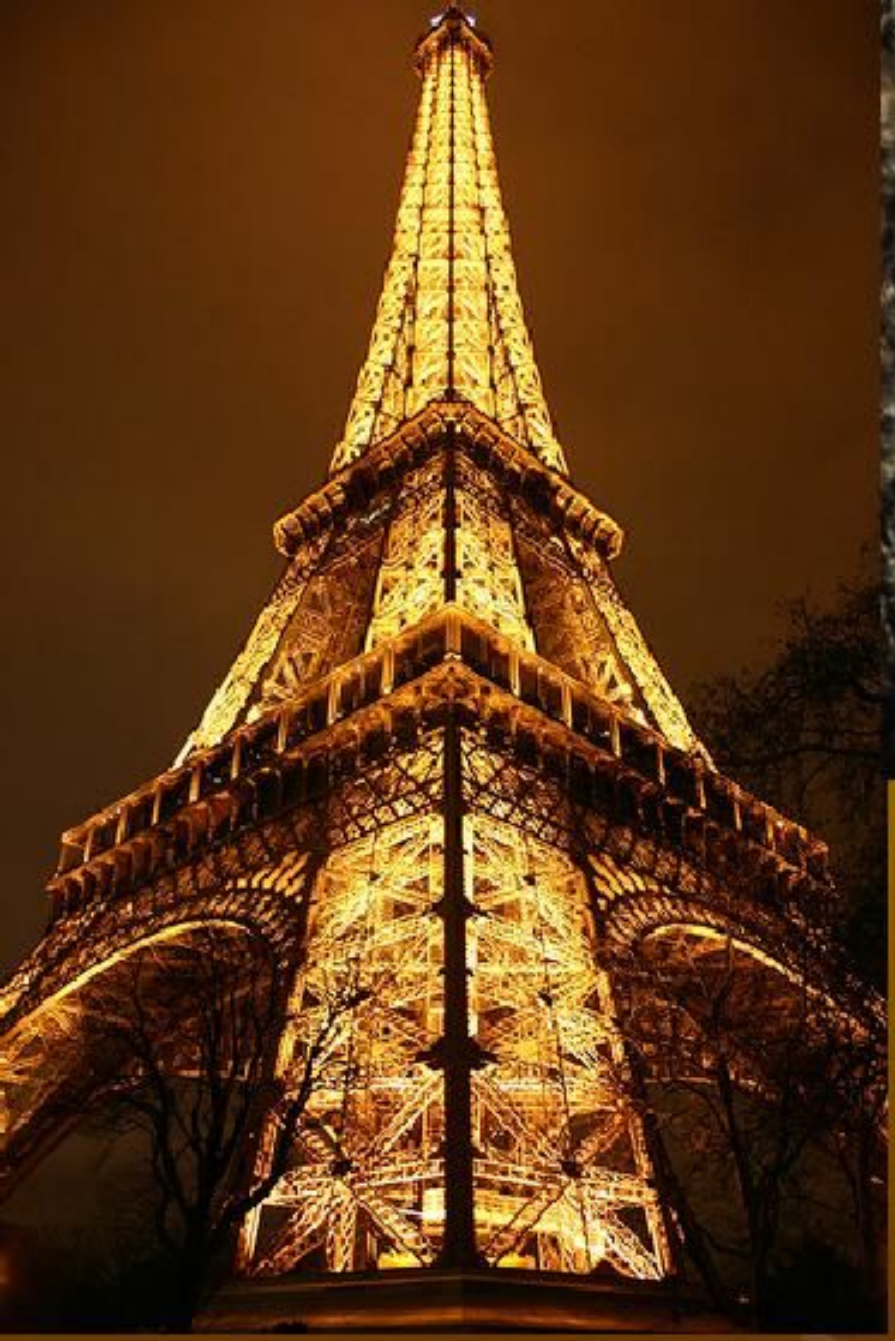

Эйфелева Башня

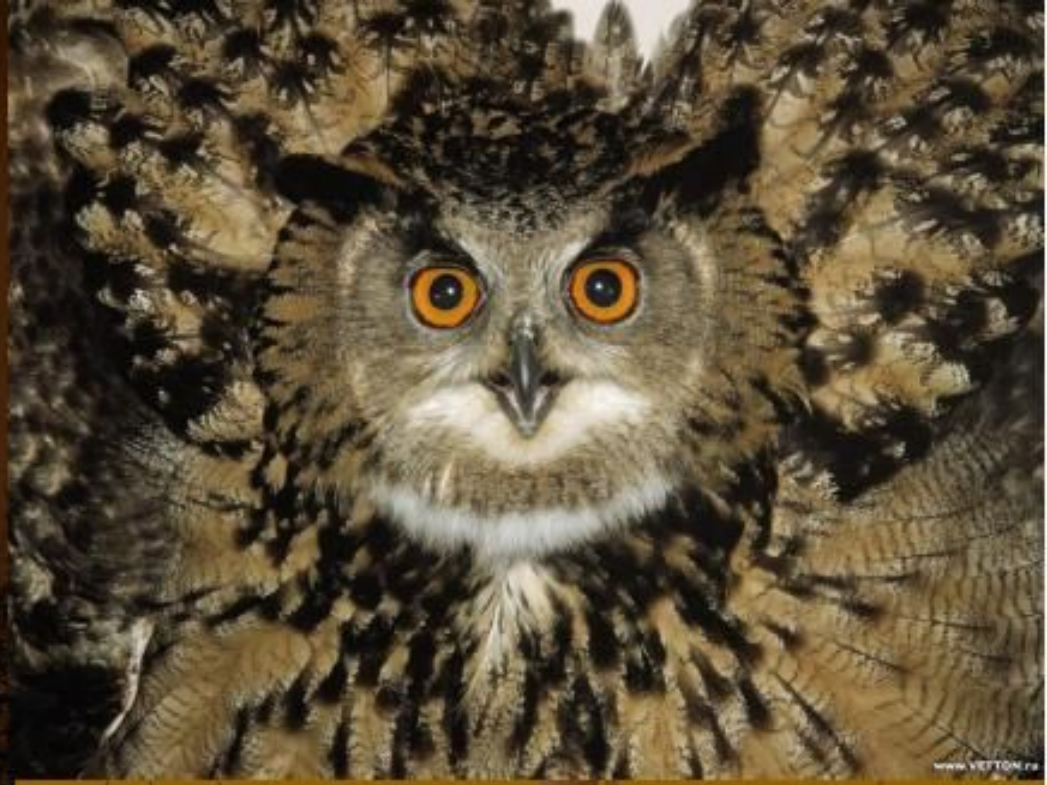

сова

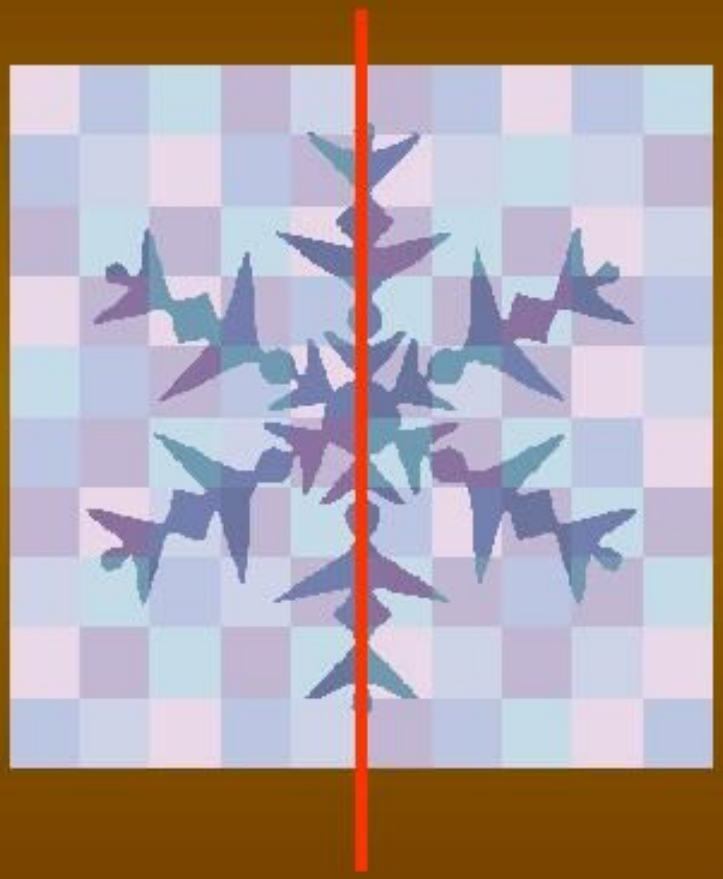

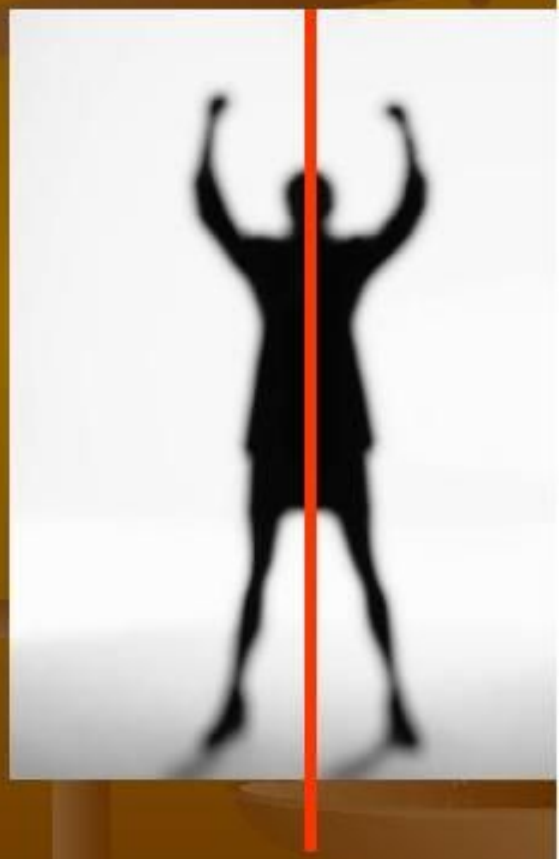

Снежинки и тело человека

Спасибо за внимание!