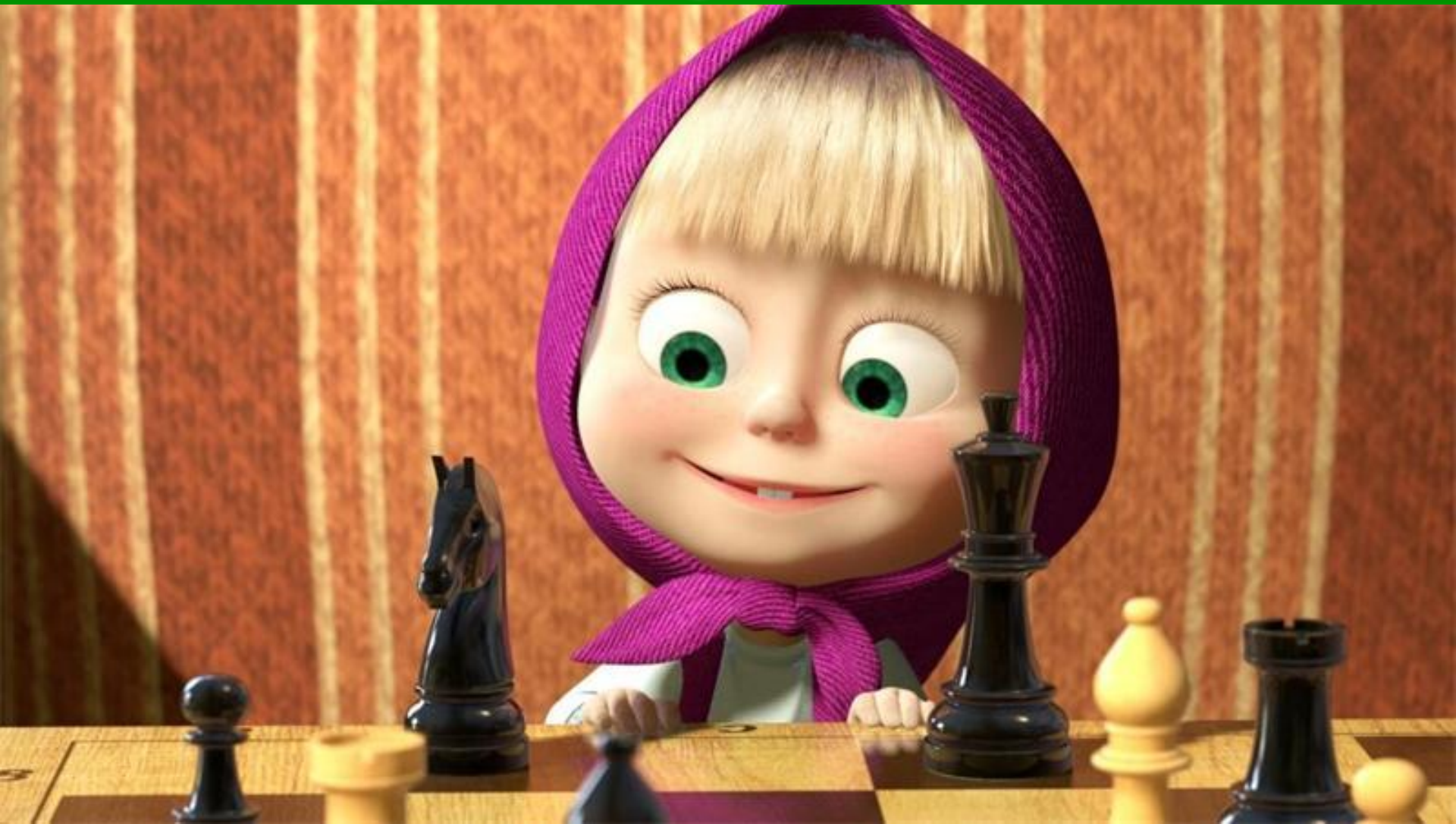

Решите задачи. Напишите, какой фигурой и на какую клетку Вы поставите мат.

Образец решения шахматной задачи вида «Мат в 1 ход».

Обозначение фигур

- Кр – король,
- Ф – ферзь,
- К – конь,
- С – слон,
- Л – ладья.

Пешка обозначения не имеет.

х – мат.

- **7.**

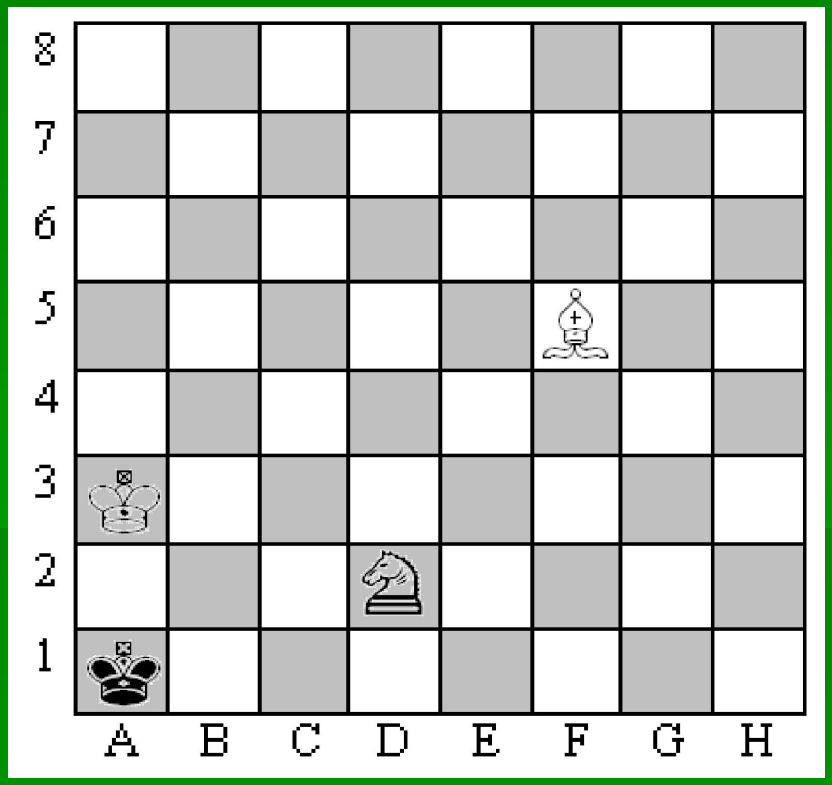

Ход белых. Мат в 1 ход.

Запись решения. 7. К b3х.

Читается: 7. Конь b3 мат.

Названия клеток

8	a8	b8	c8	d8	e8	f8	g8	h8
7	a7	b7	c7	d7	e7	f7	g7	h7
6	a6	b6	c6	d6	e6	f6	g6	h6
5	a5	b5	c5	d5	e5	f5	g5	h5
4	a4	b4	c4	d4	e4	f4	g4	h4
3	a3	b3	c3	d3	e3	f3	g3	h3
2	a2	b2	c2	d2	e2	f2	g2	h2
1	a1	b1	c1	d1	e1	f1	g1	h1
	a	b	c	d	e	f	g	h

1.

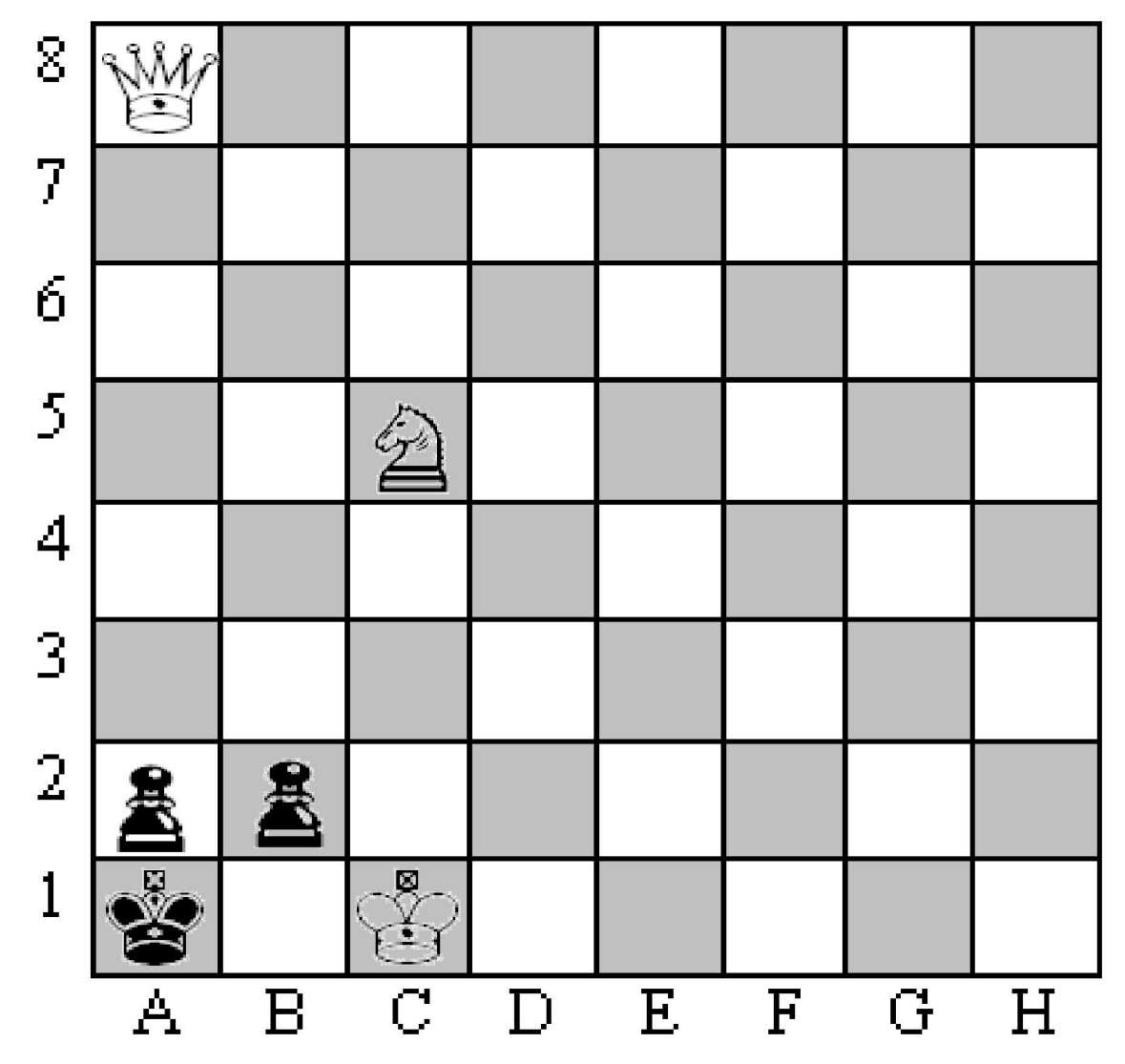

Ход белых. Мат в 1 ход.

2.

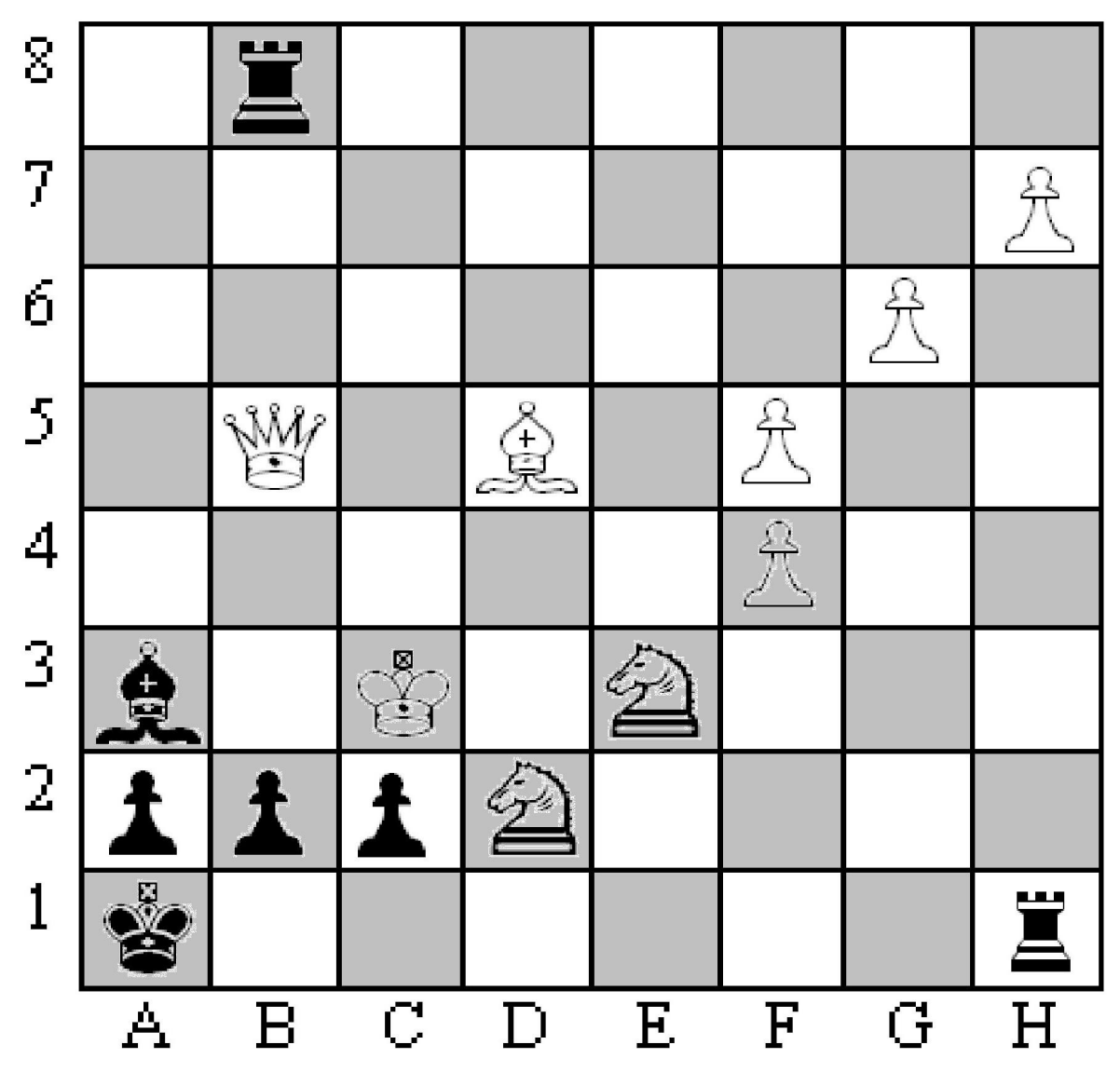

Ход белых. Мат в 1 ход.

3.

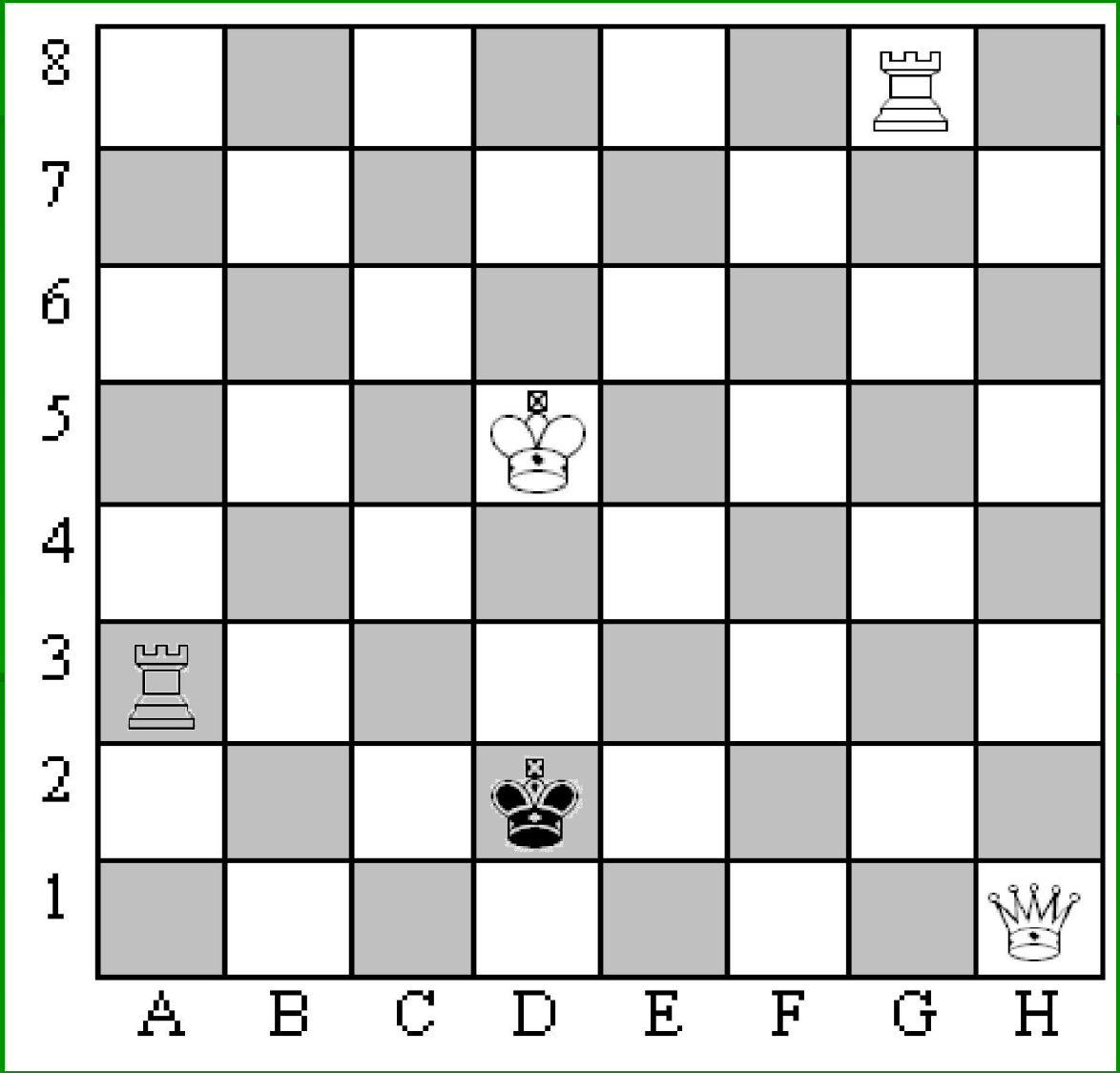

Ход белых. Мат в 1 ход.

4.

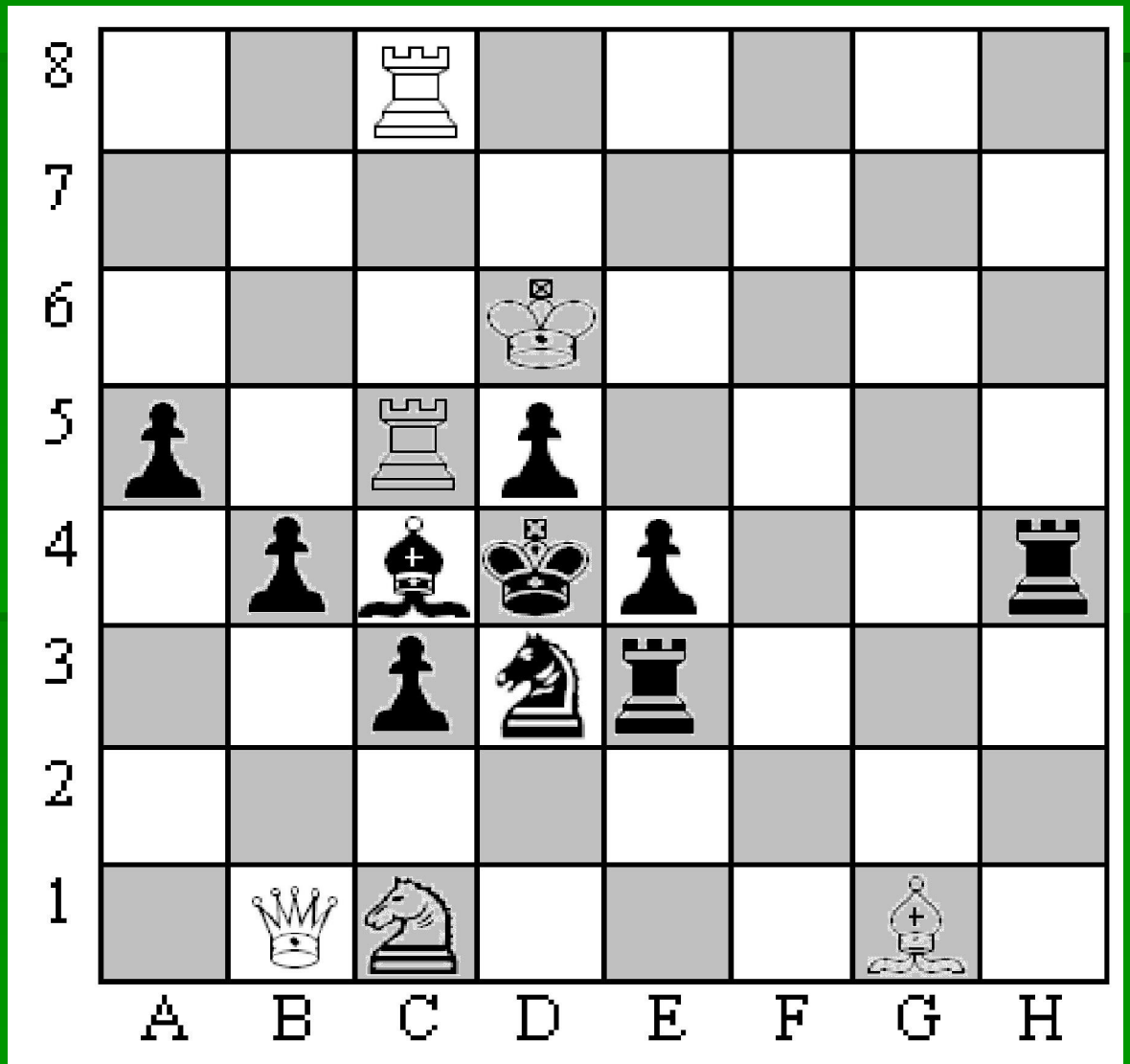

Ход белых. Мат в 1 ход.

5.

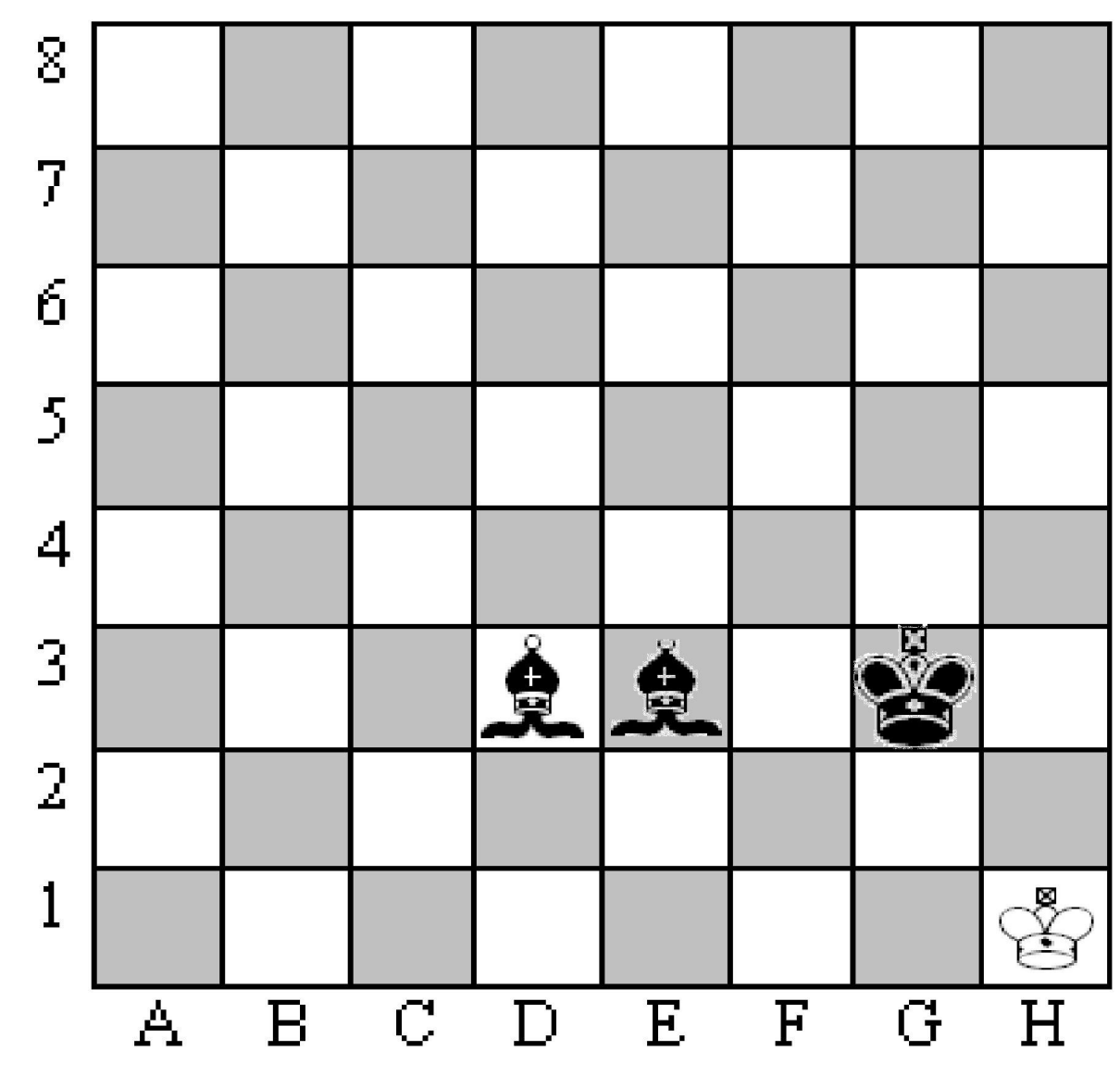

Ход чёрных. Мат в 1 ход.

Желаю удачи!

Ответы жду в личные сообщения в виде СМС или фото. Обязательно указывать номер задачи; фигуру, которой ставите мат; клетку, на которую Вы ставите эту фигуру.