* Шахматы старт

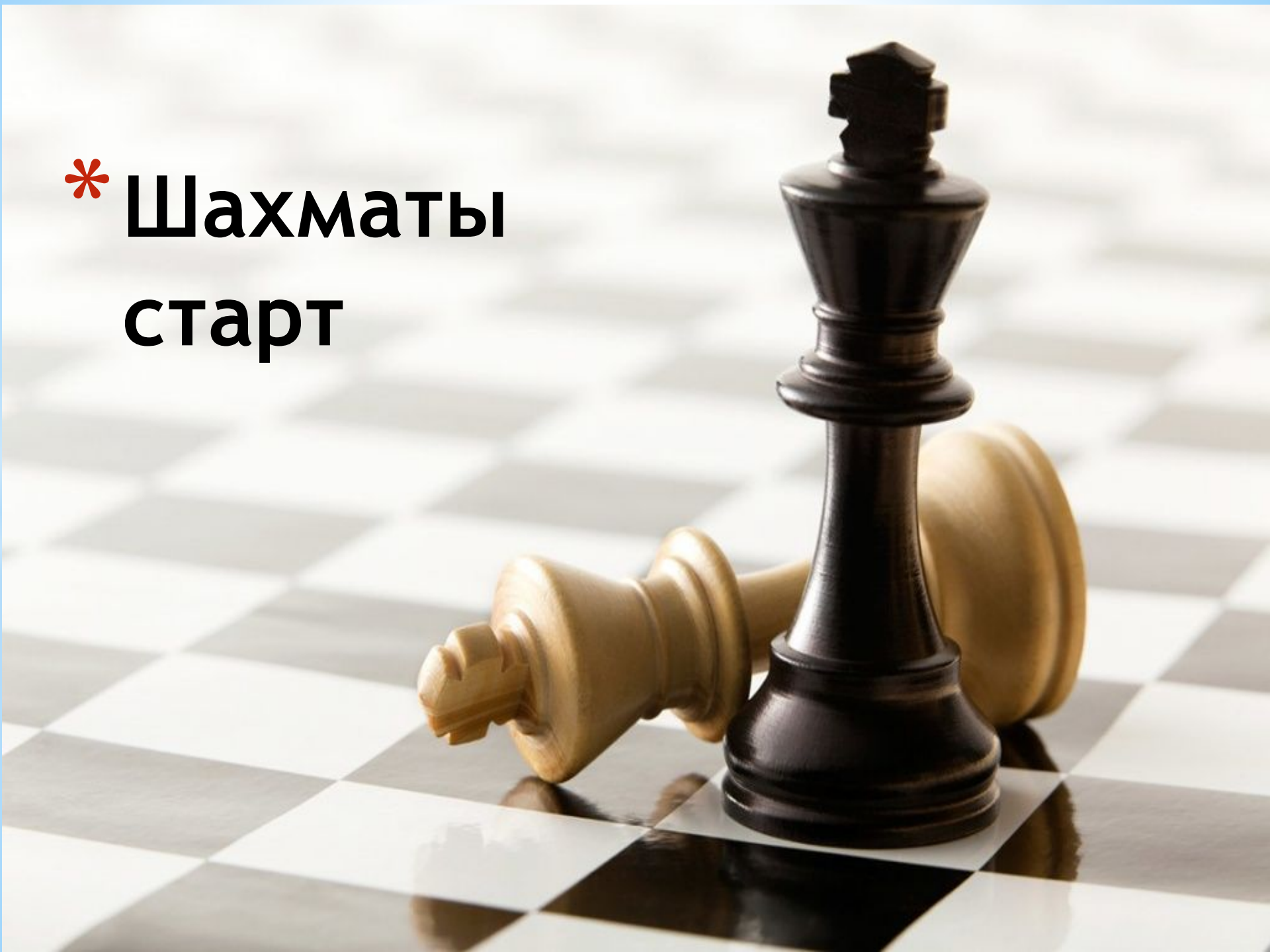

Сегодня наше первое занятие, проходящее дистанционном формате. Будьте внимательны при выполнении заданий.

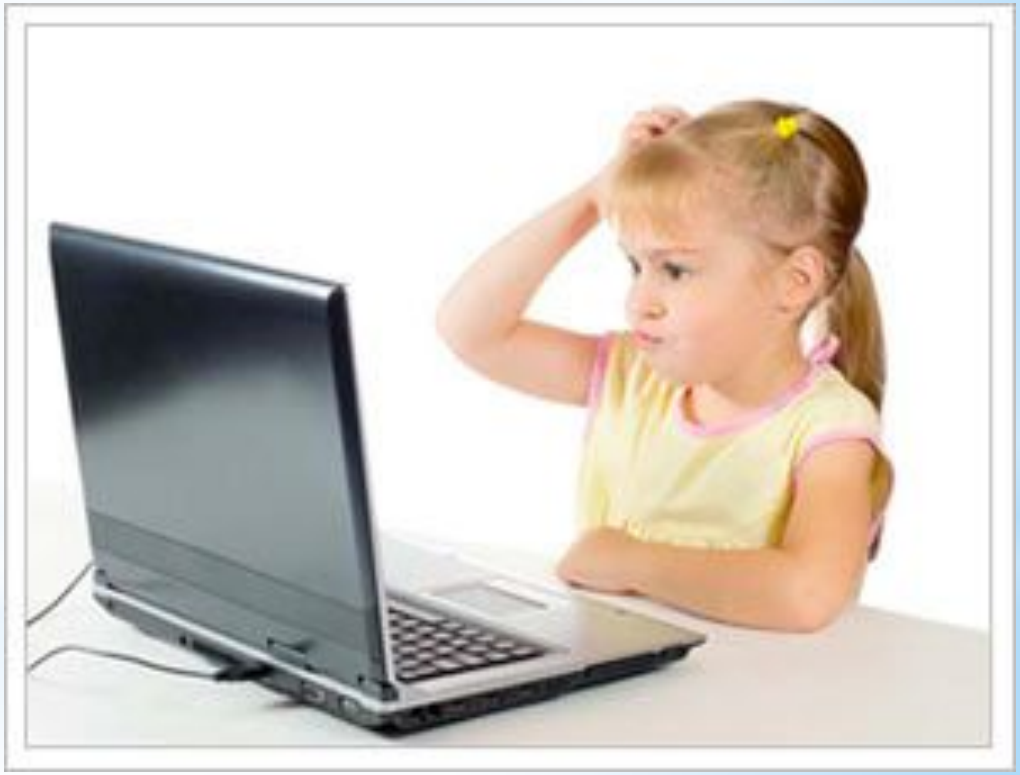

* Сегодня вам потребуются: шахматный набор с фигурами.

*Разминка

Игра в шахматы начинается с расстановки фигур. Хорошо ли вы знаете правила ?

*Задача 1.

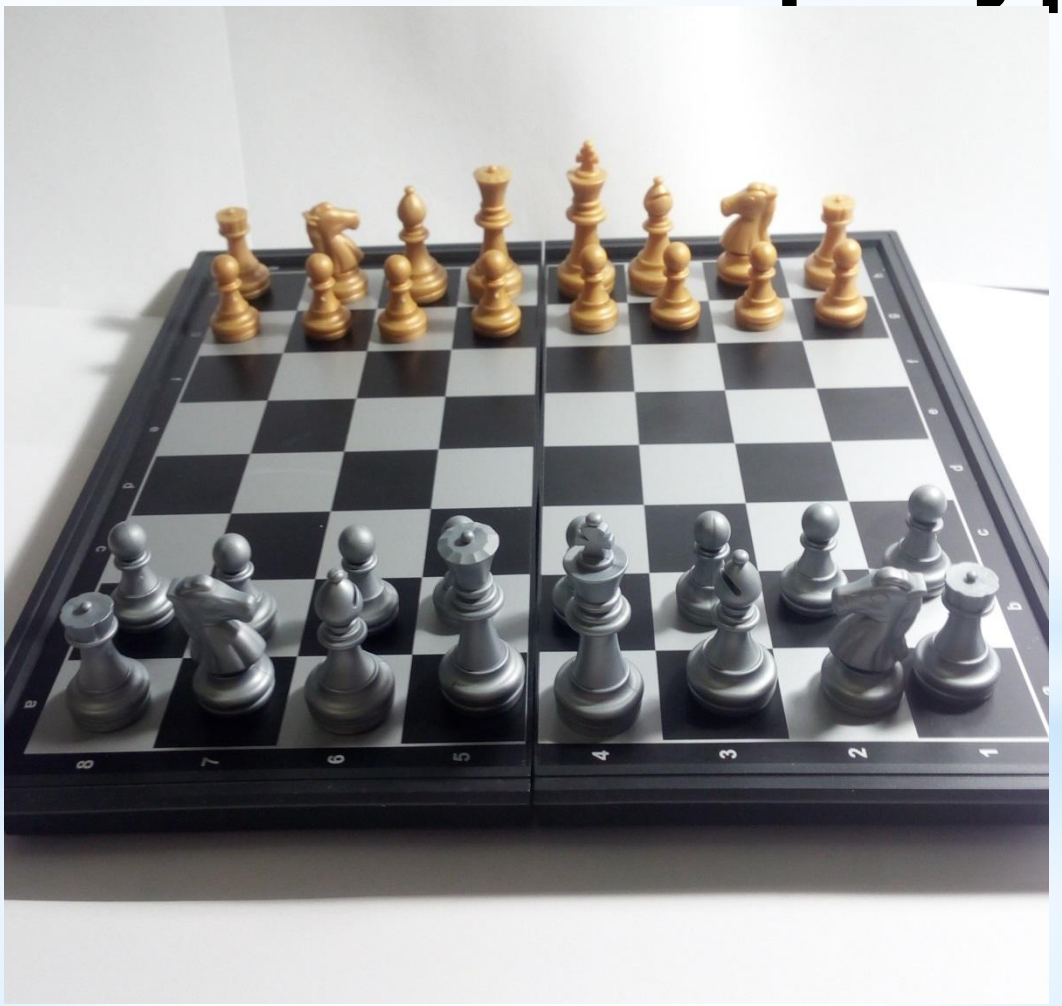

Найдите ошибку в расстановке фигур.

*Молодец!

Шахматная доска на фотографии перевернута. Внизу доски должны быть буквы. Первая клеточка по правую руку – белая.

*Задача 2.

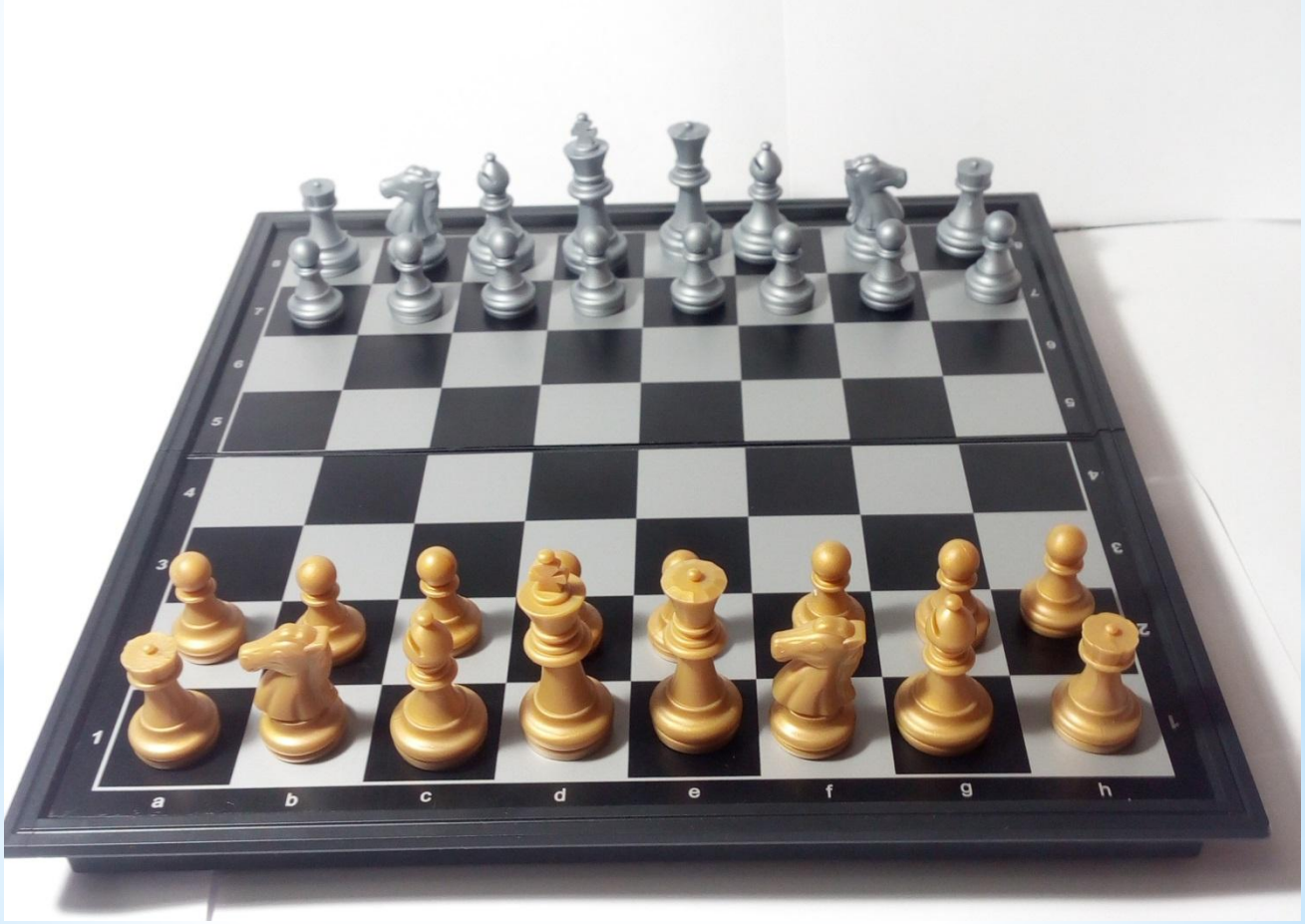

Найдите ошибку в расстановке фигур.

*Молодец!

Король и ферзь «поменялись» местами. Свой цвет любит ферзь.

*Задача 3.

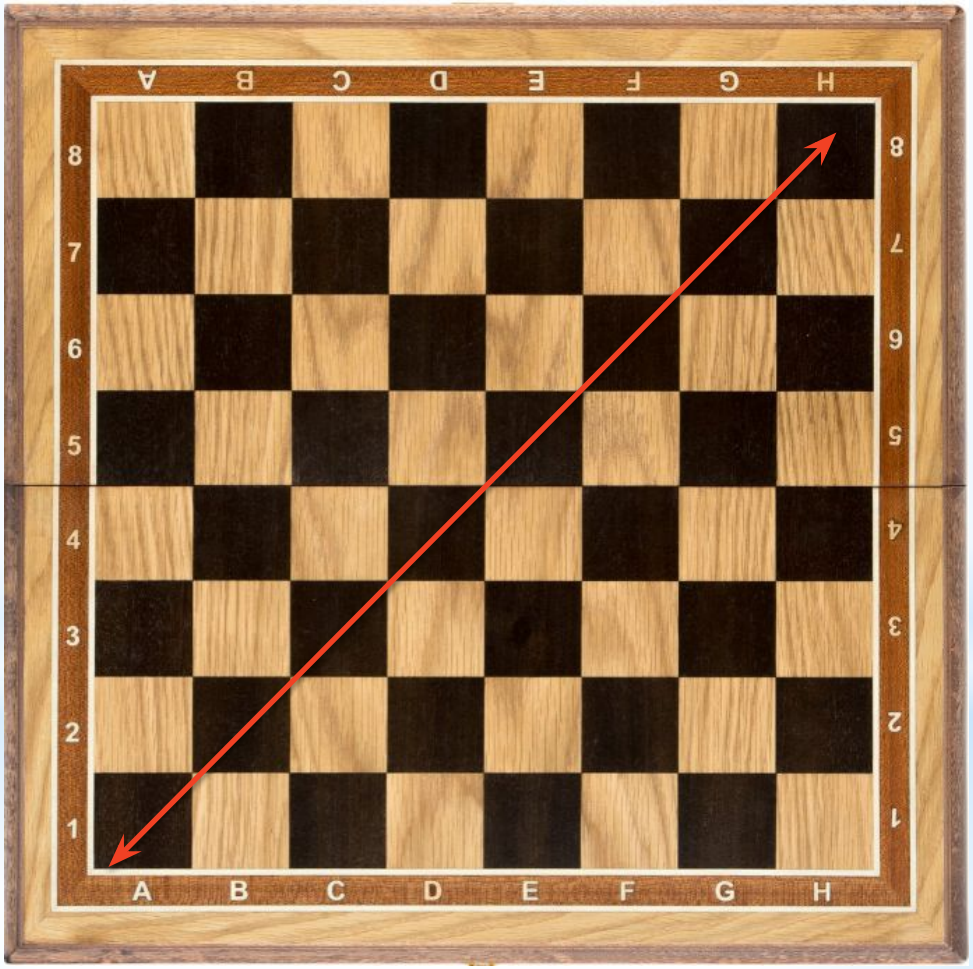

Какая фигура передвигается по диагонали?

*Молодец!

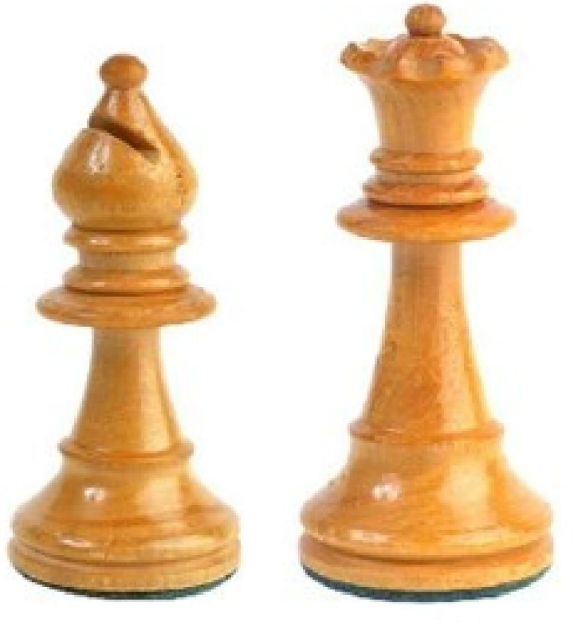

По диагонали в шахматах передвигаются две фигуры:
слон и ферзь

*Повторим фигуры и их обозначение

*Король

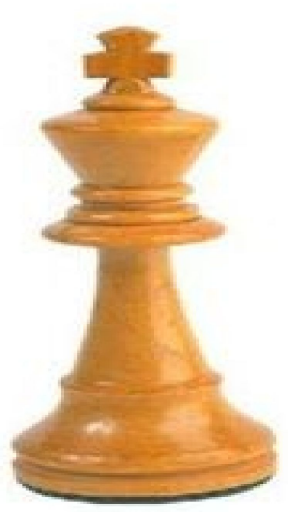

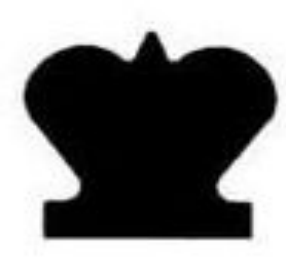

Король черный

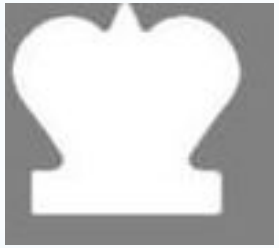

Король белый

Русское сокращение при записи

Кр

*Ферзь

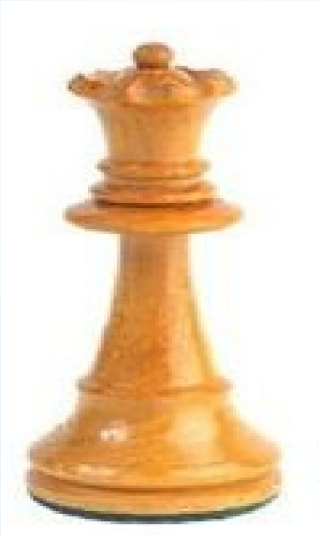

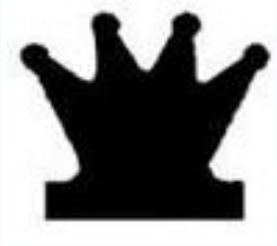

Ферзь черный

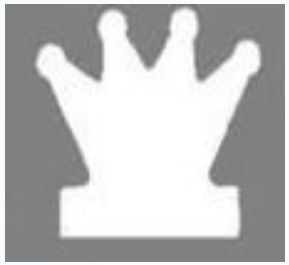

Ферзь белый

Русское сокращение при записи

Ф

*Ладья

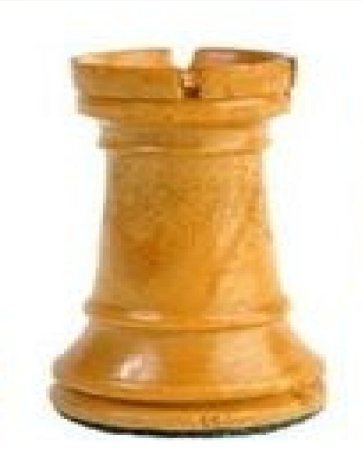

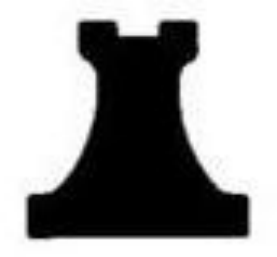

Ладья черная

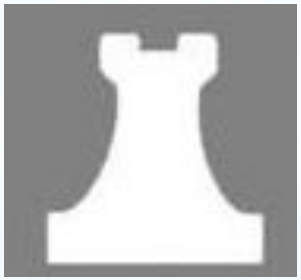

Ладья белая

Русское сокращение при записи

Л

*Конь

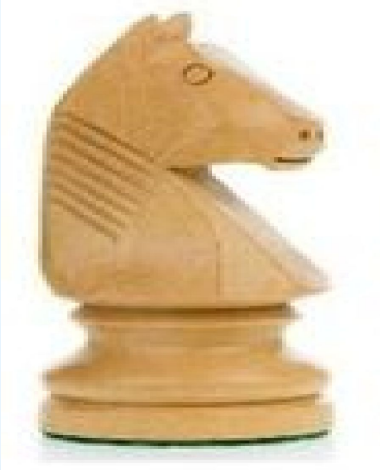

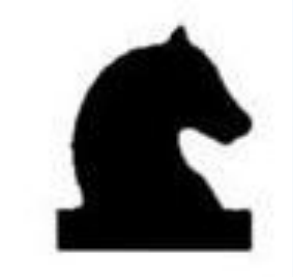

Конь черный

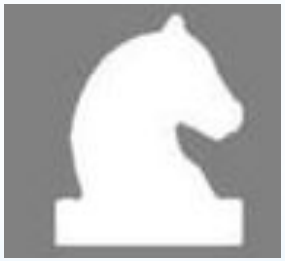

Конь белый

Русское сокращение при записи

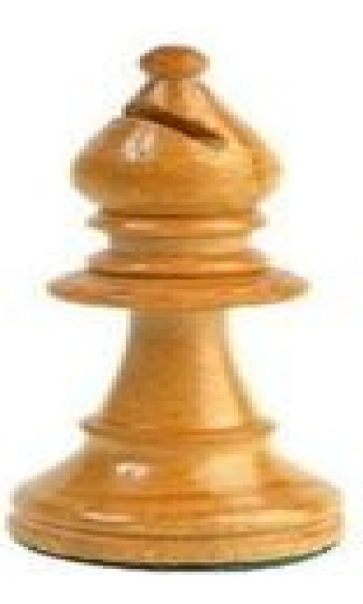

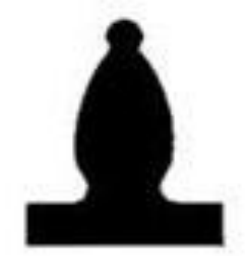

Слон черный

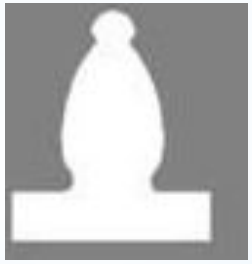

Слон белый

***Слон**

Русское сокращение при записи

С

*Пешка

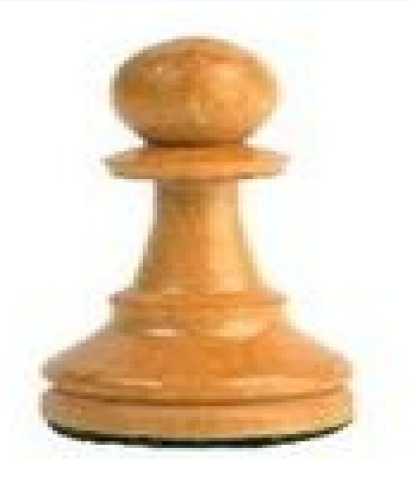

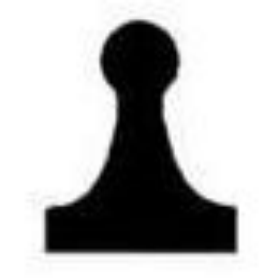

Пешка черная

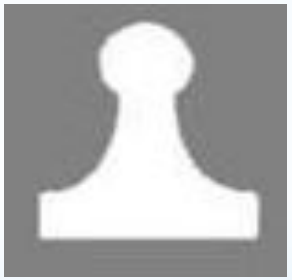

Пешка белая

Русское сокращение при записи

п или ничего

*На рисунке обозначена вертикаль

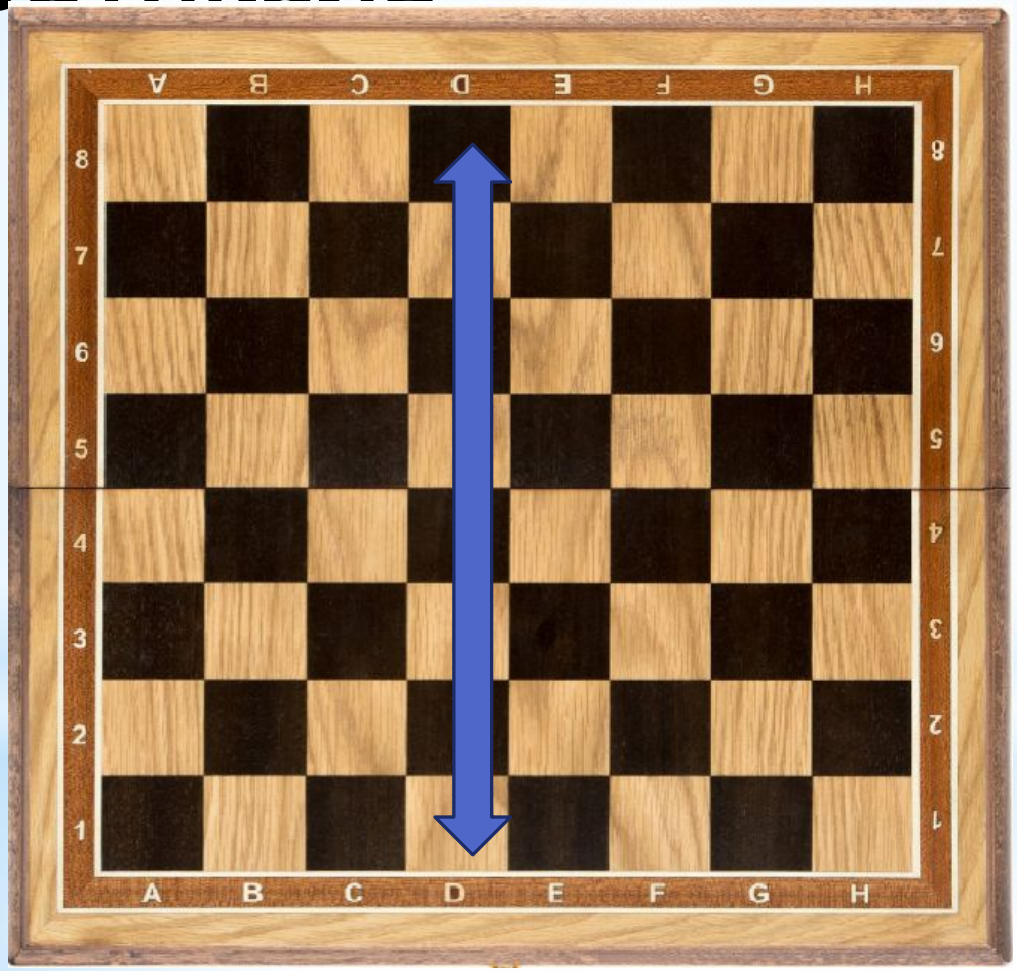

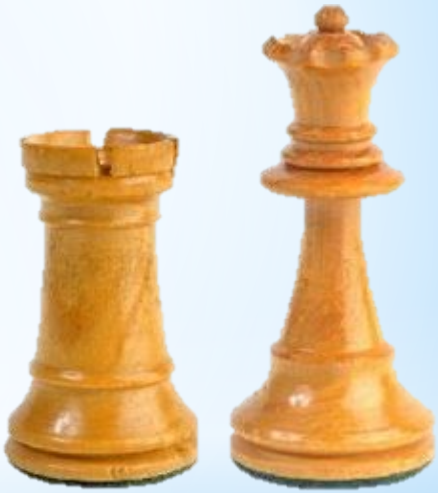

*На рисунке обозначена горизонталь

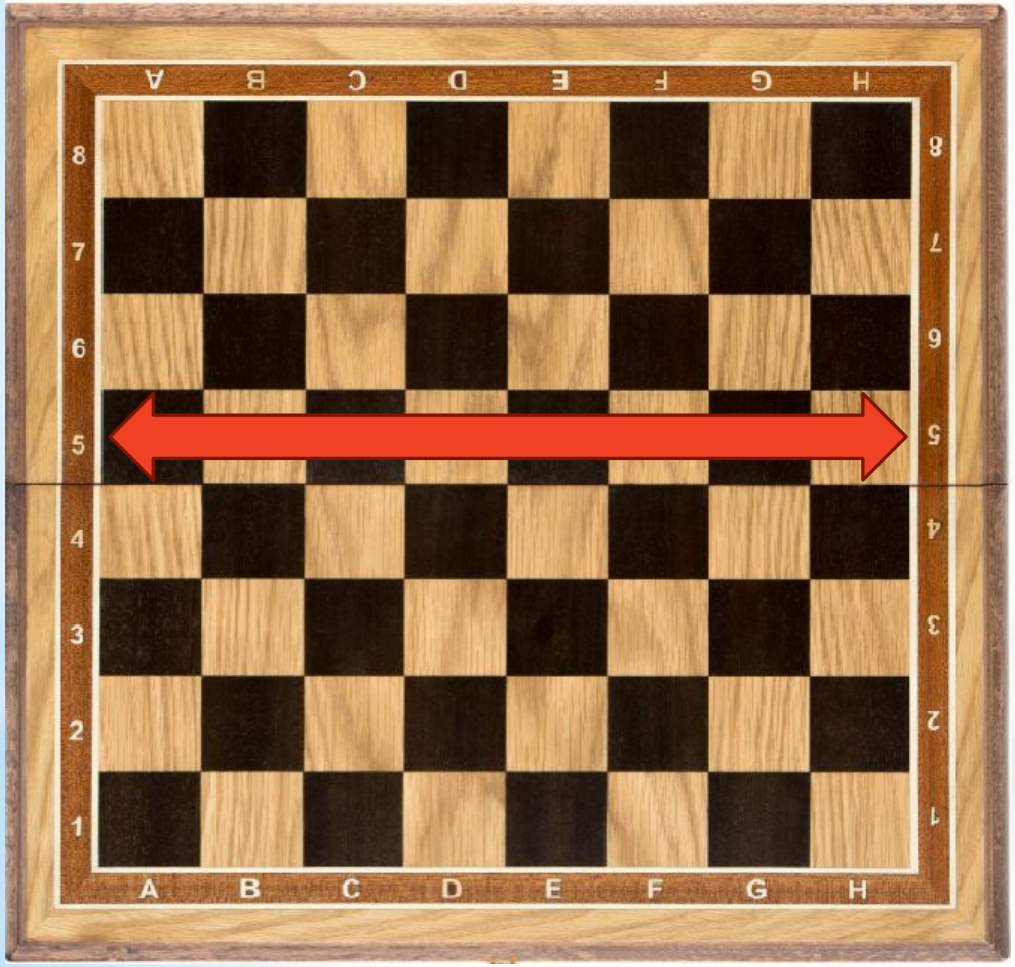

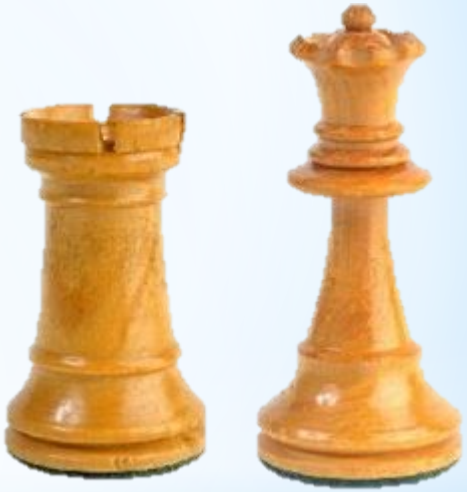

* Шахматная нотация. Запись позиции

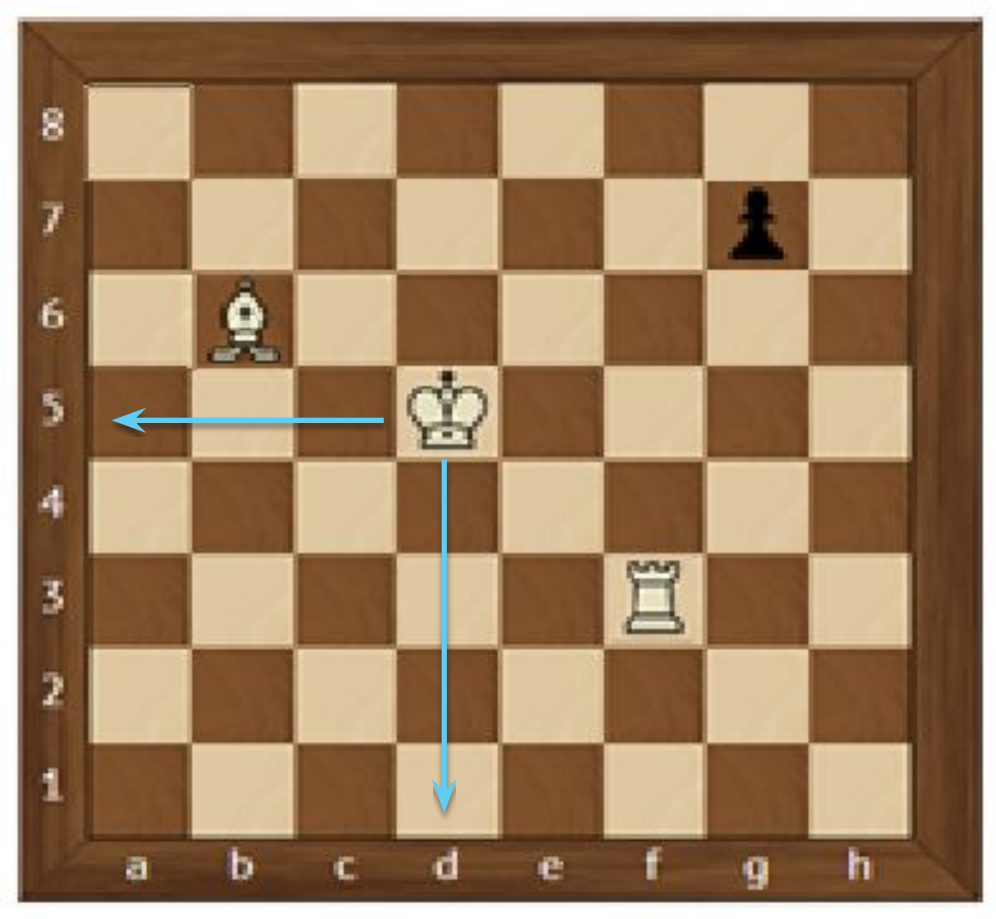

Представь себе шахматный город. Улицами будут вертикали, а домами — горизонтали. Для начала поселим в городе разные фигуры. Назовём, где живёт каждая фигура.

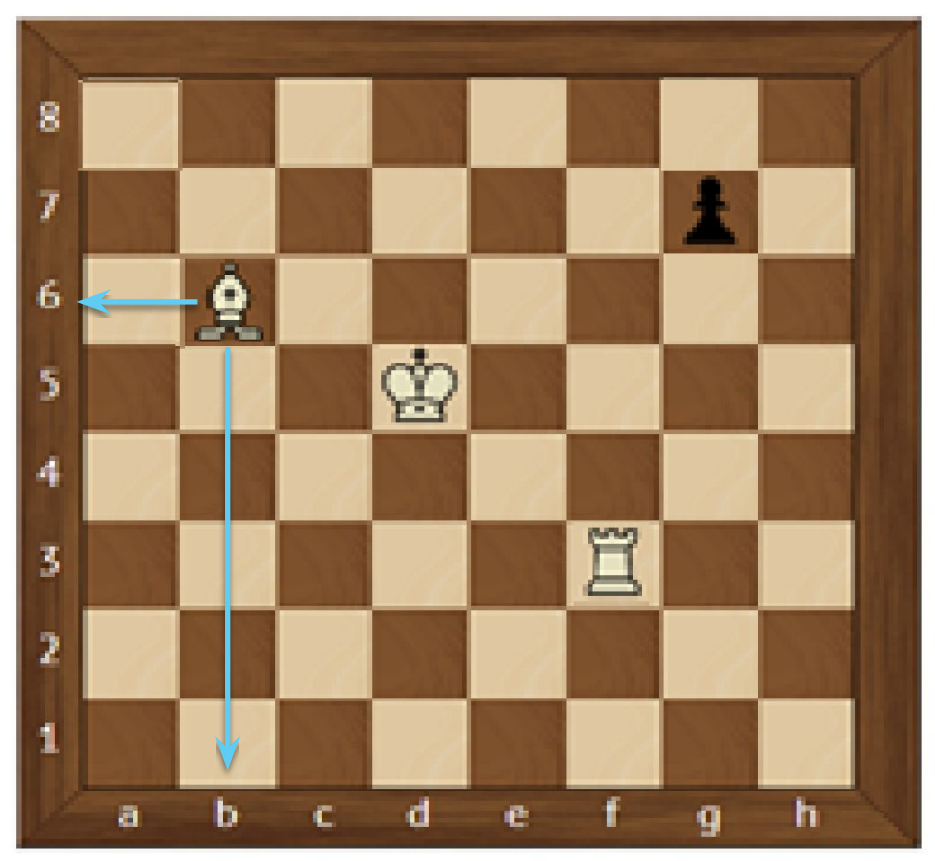

Король живёт на улице «d» в доме № 5

Теперь запишем покороче — на шахматном языке:

Крd5

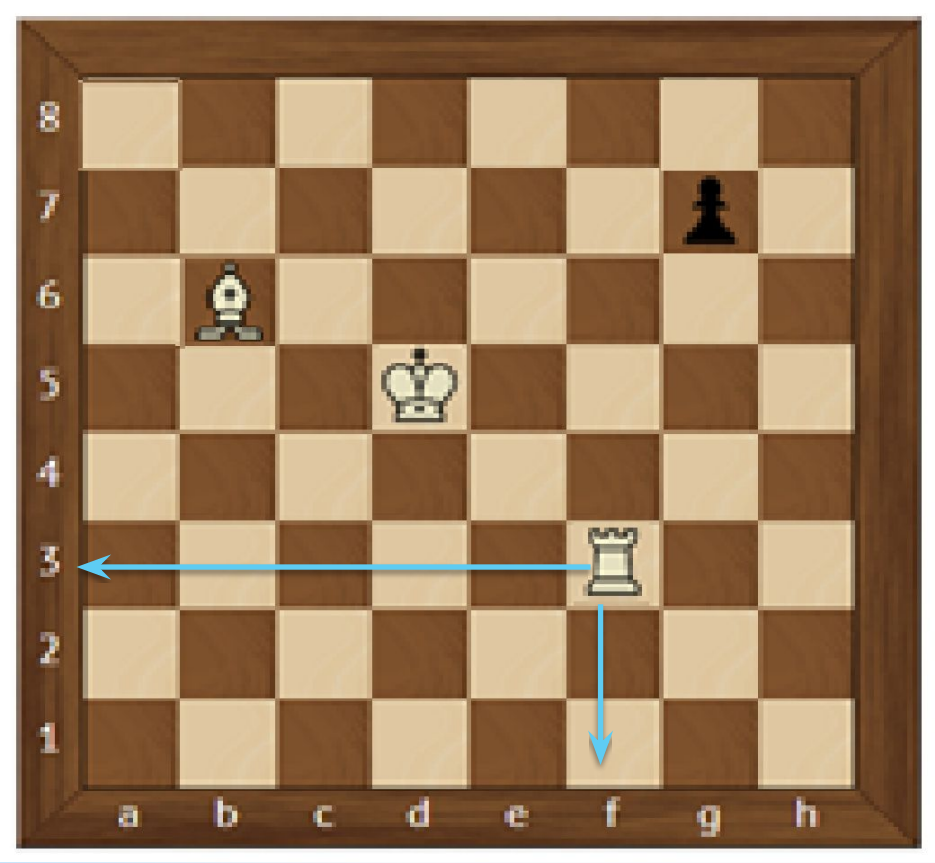

Слон живёт на улице «b» в доме № 6

Теперь запишем покороче — на шахматном языке:

Cb6

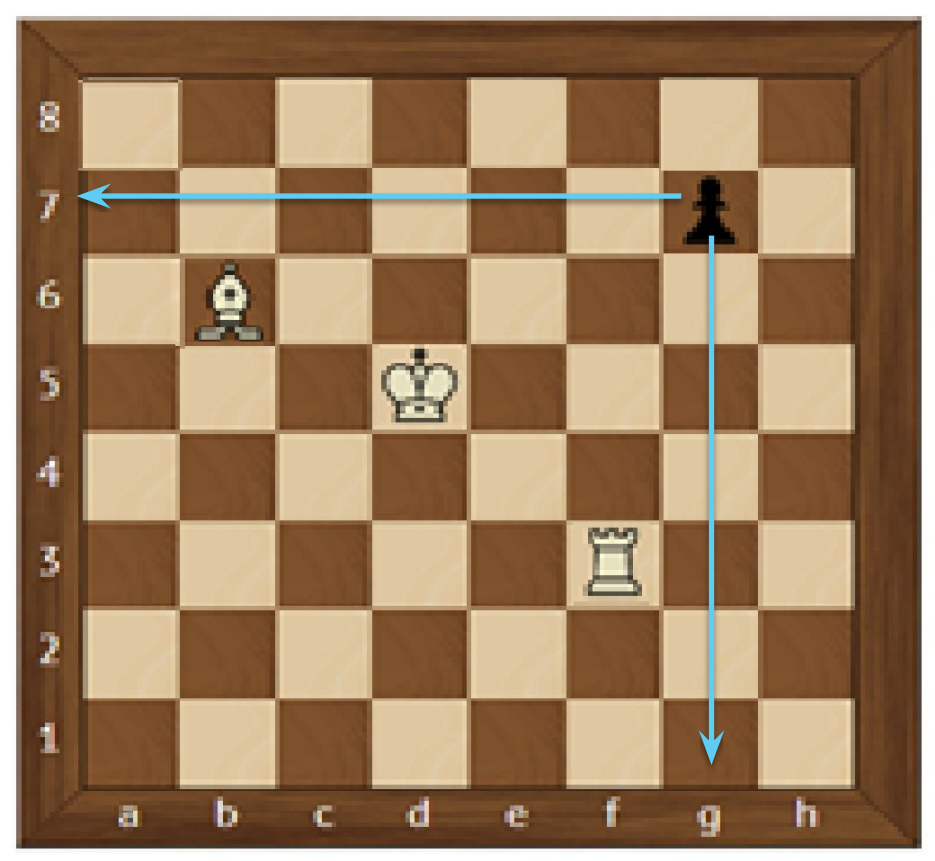

Ладья живёт на улице «f» в доме № 3

Теперь запишем покороче — на шахматном языке:

Лf3

Пешка живёт на улице «g» в доме № 7

Теперь запишем покороче — на шахматном языке: **g7**

*Задача 4.

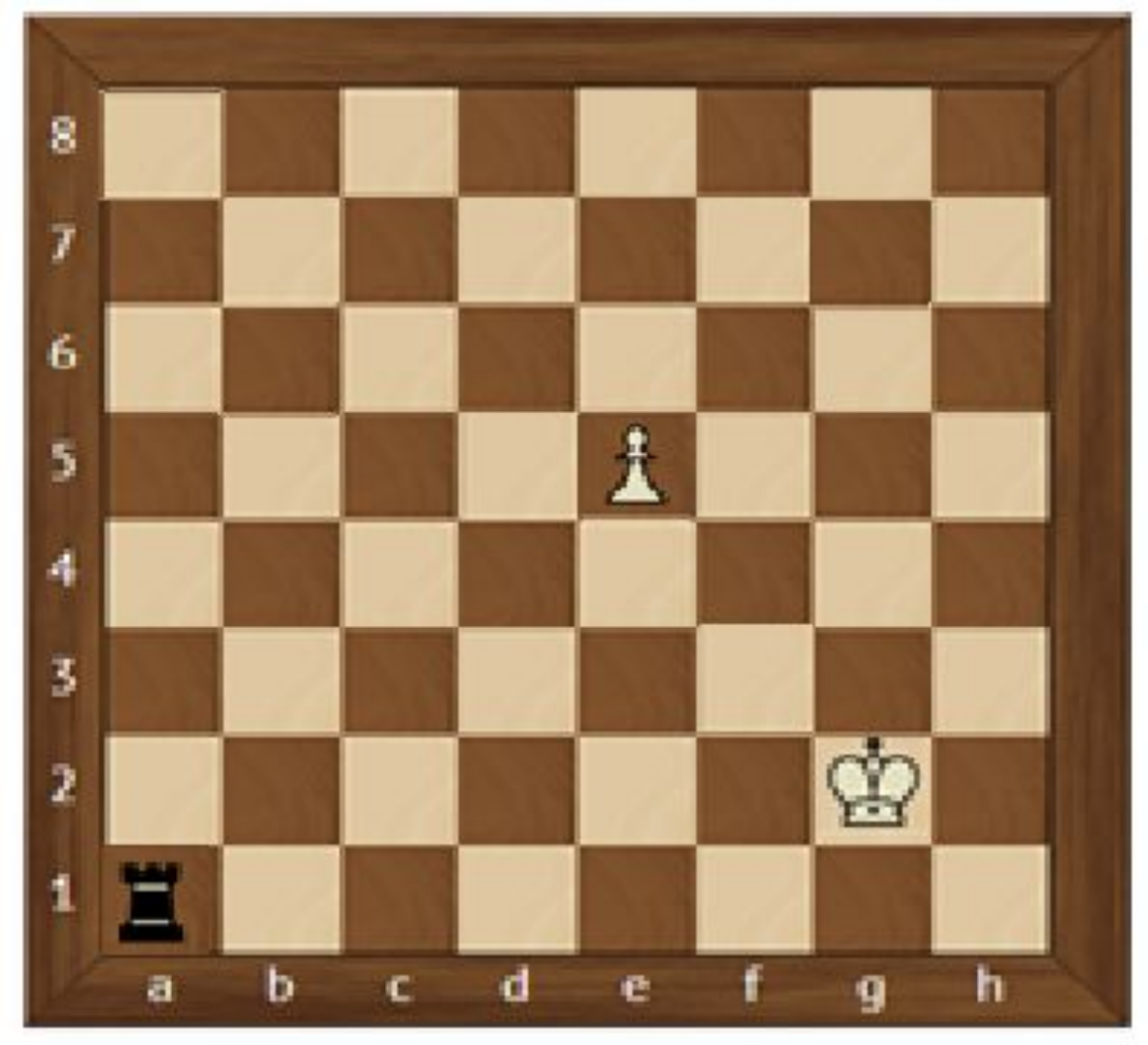

Напиши «адрес» каждой фигуры

*Перемена

Перед Вами задания на внимание

*Найди кота

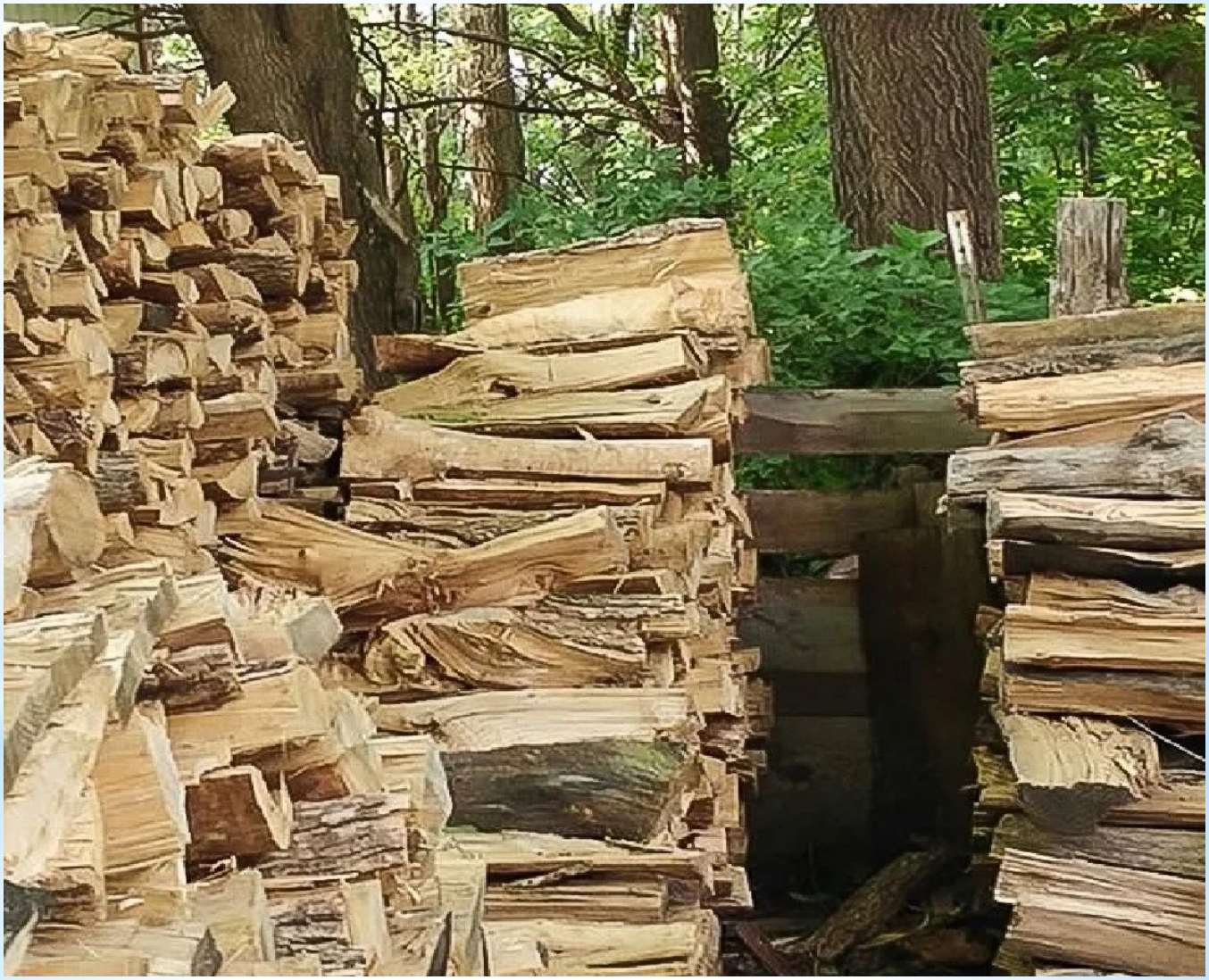

*Найдите лесного жителя

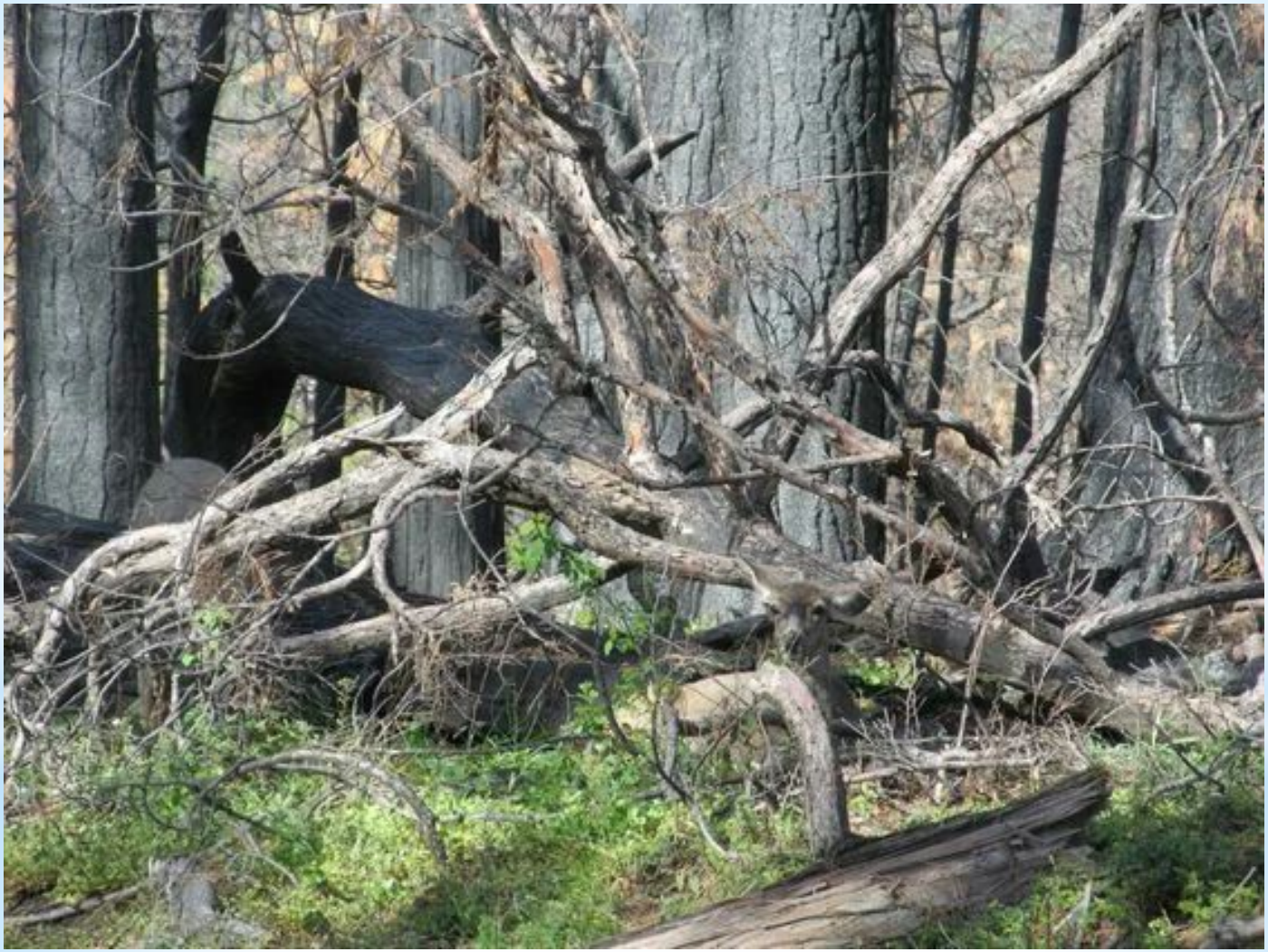

*Найди кузнечика

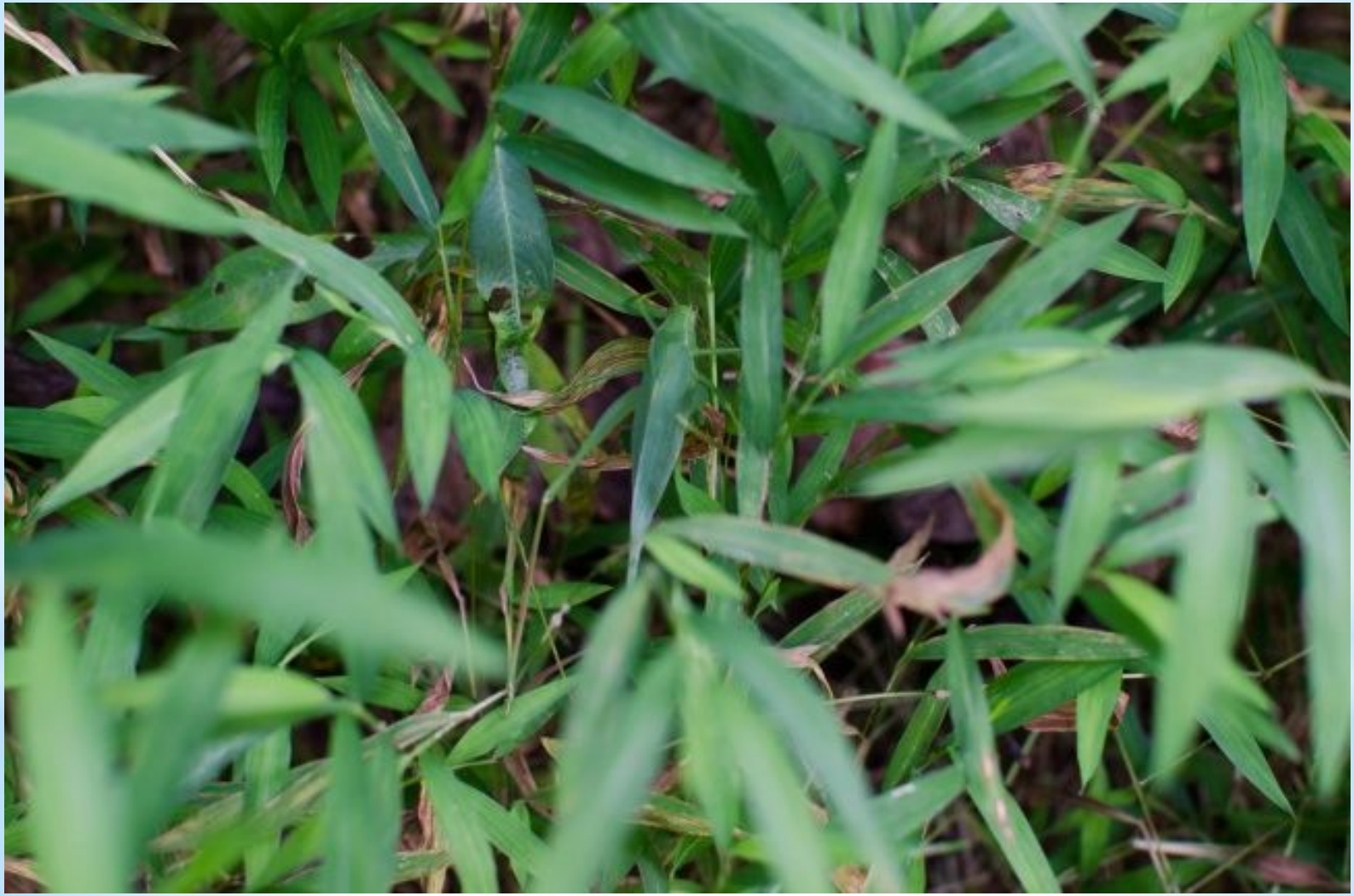

*Шахматные задачи

1. Установи фигуры на доске так, как показано на рисунке

2. Поставь мат черным за один ход (ходят белые)

3. Сфотографируй решение и вышли по адресу ddut_maths@rambler.ru

*Задача 5

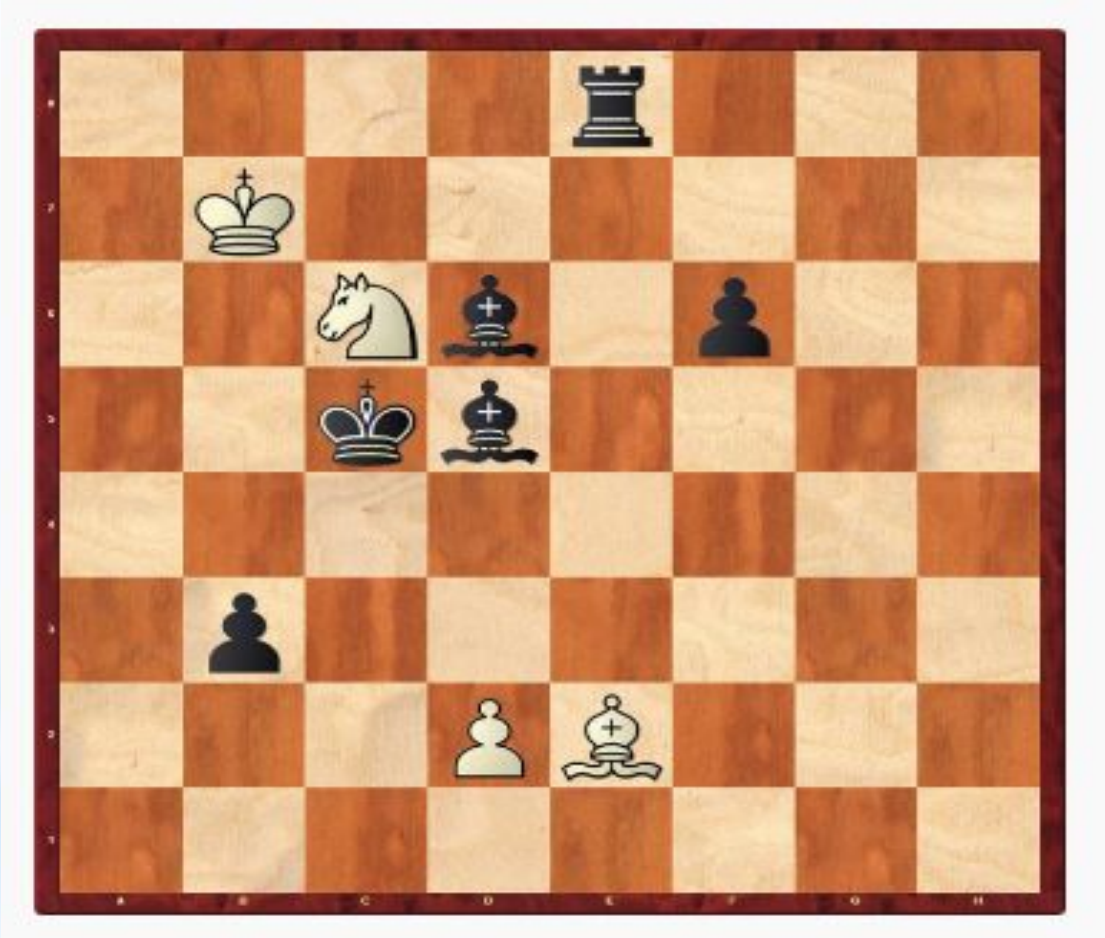

Подсказка к задаче на следующем слайде

*Подсказка к задаче 5

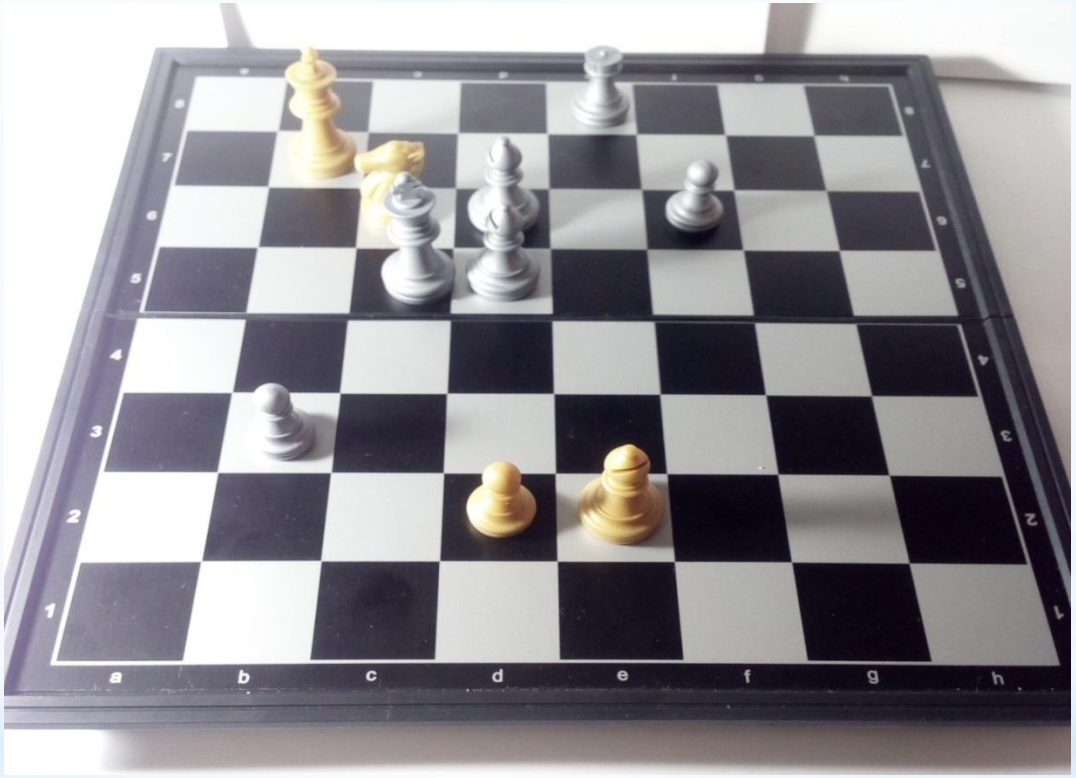

Сделай ход пешкой

*Задача 6

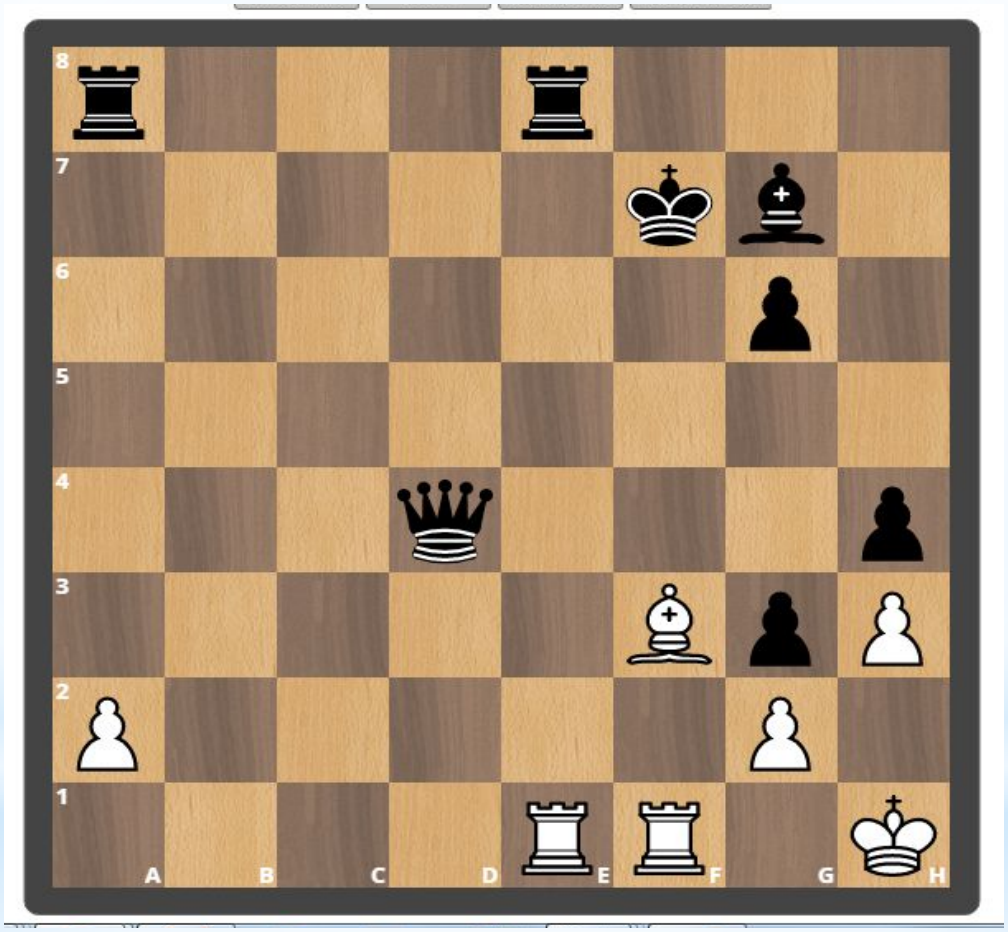

Подсказка к задаче на следующем слайде

*Подсказка к задаче 6

Сделай ход слоном

* Более сложные шахматные задачи

Выполняются по желанию

*Задача 7

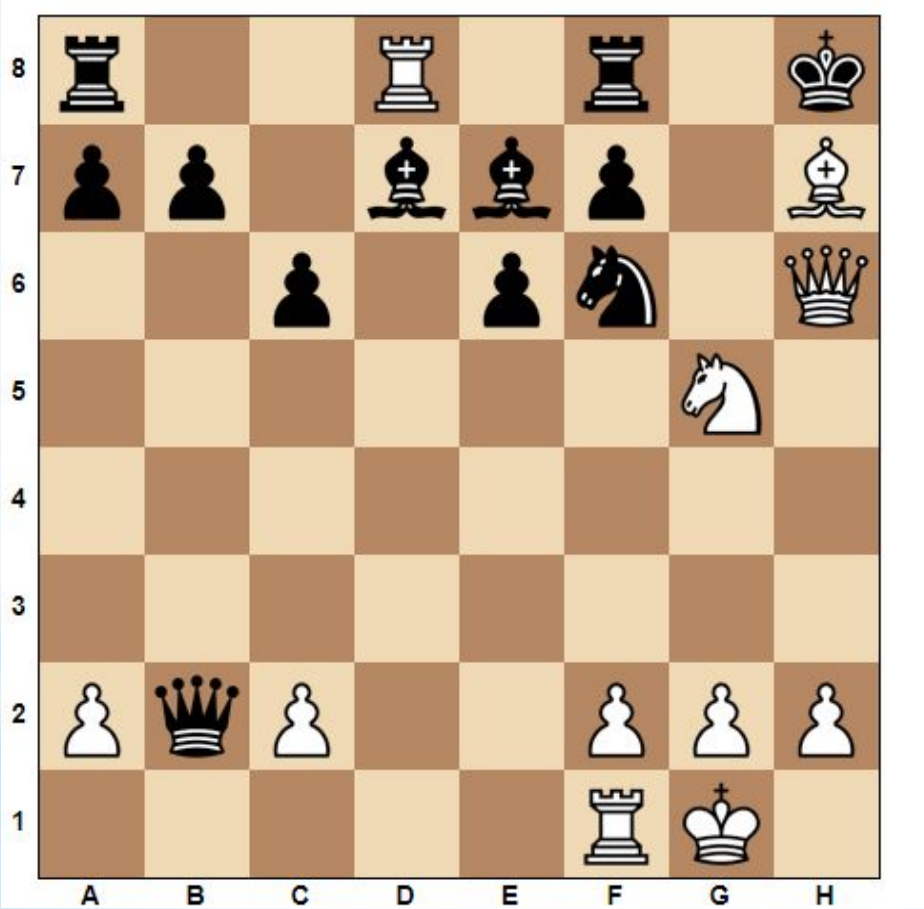

Мат в один ход.
Ход белых

*Задача 8

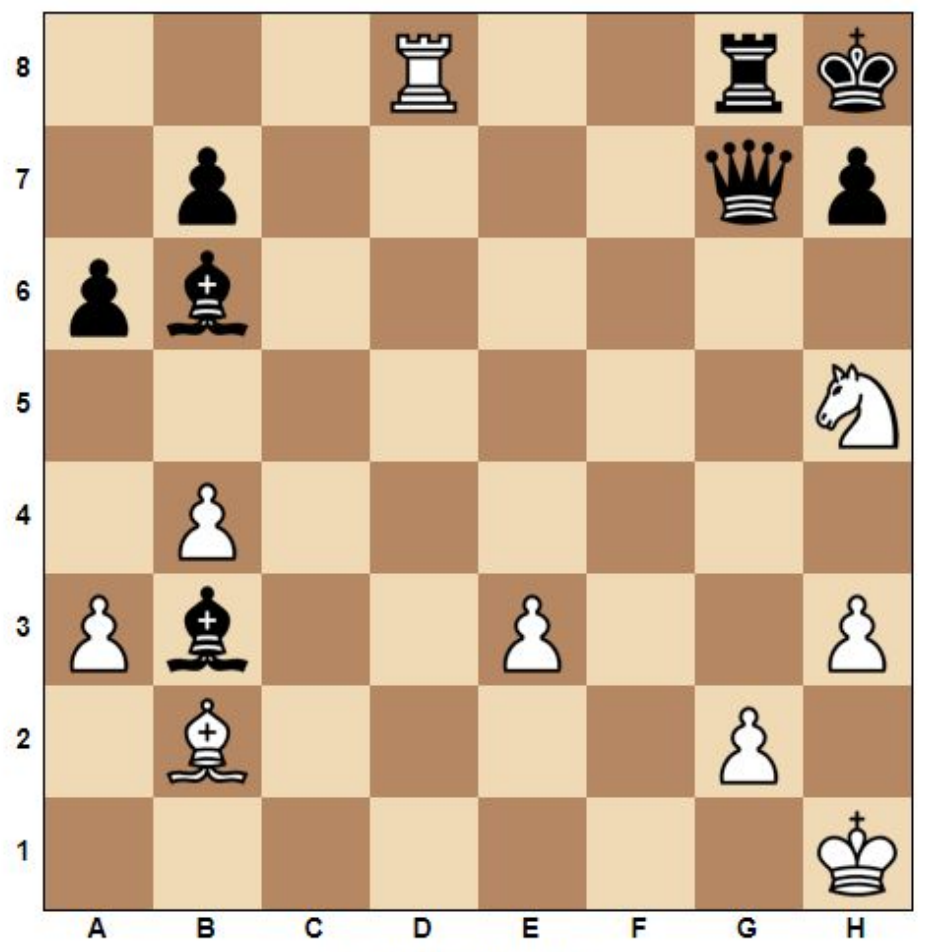

Мат в один ход.
Ход белых

* Ответы на задания высылать на электронную почту ddut_maths@rambler.ru

*Умница!!

Спасибо за внимание!