Дидактические игры

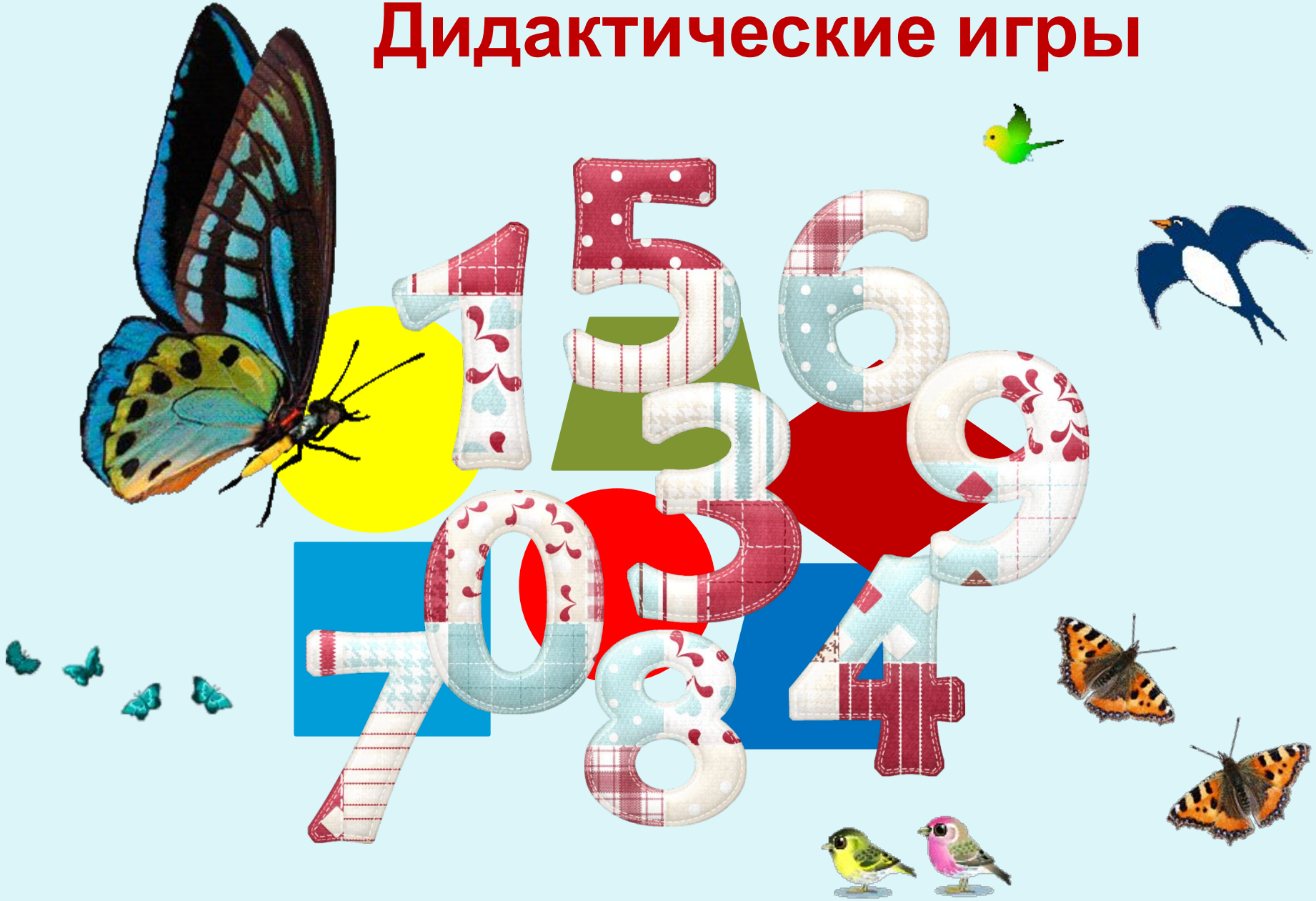

НАЙДИ СОСЕДЕЙ ЧИСЛА

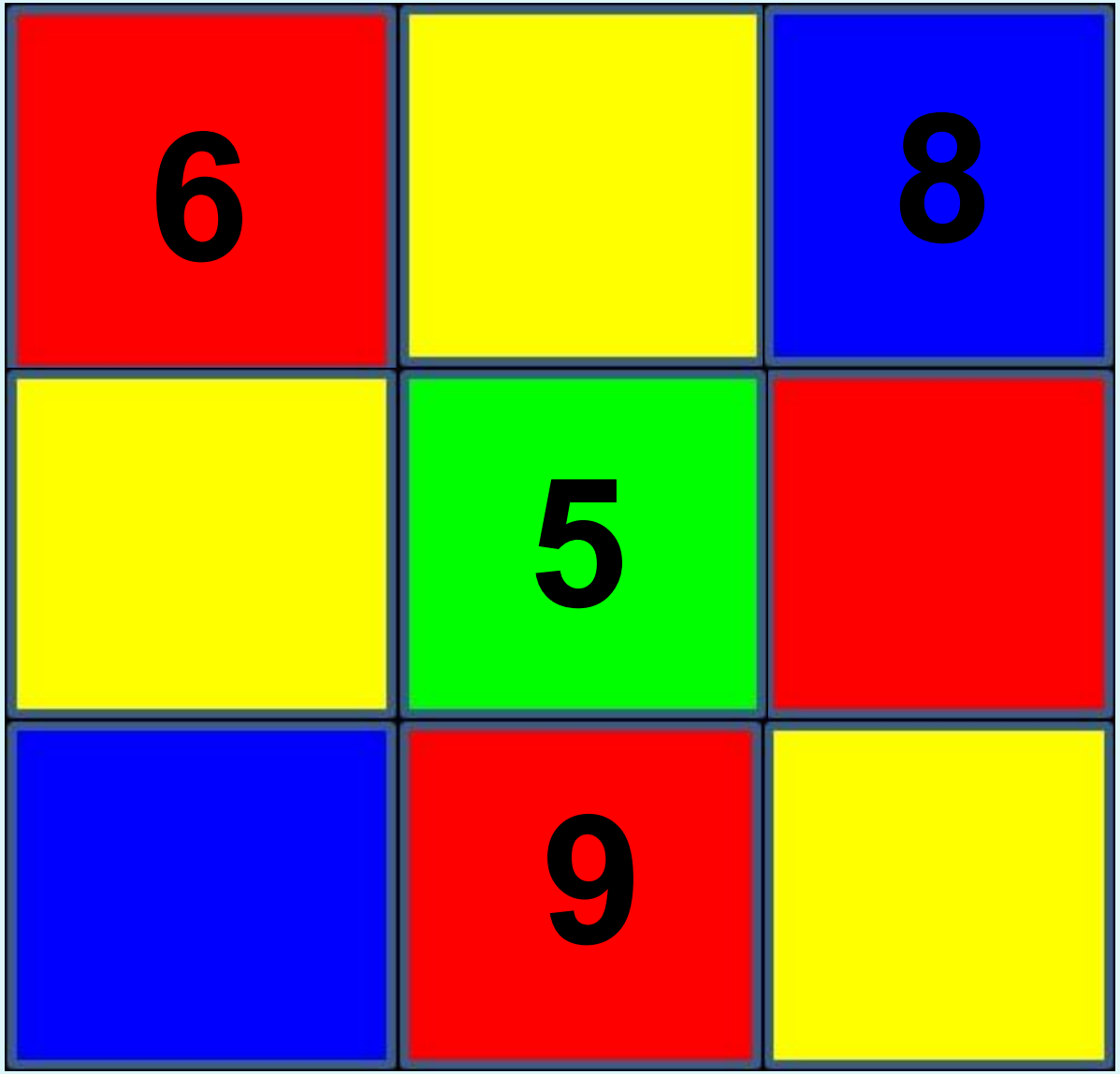

1 6 7 0 1 6 0 8 3 5 7 8 4 2

Добавь недостающую цепочку

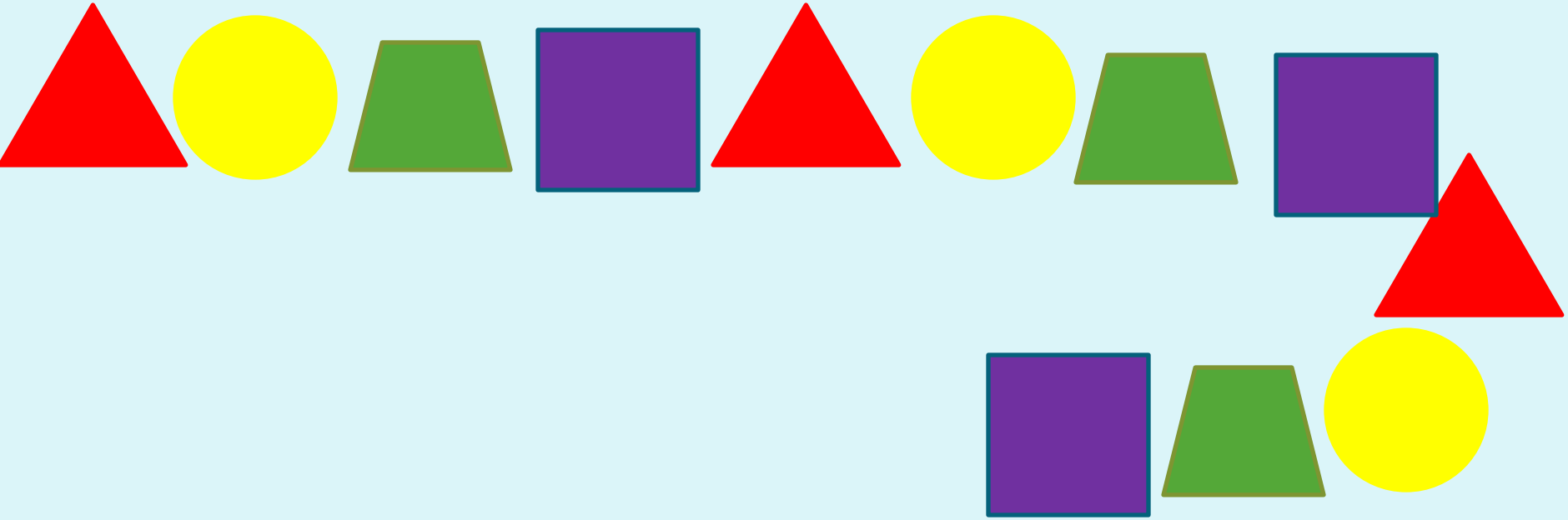

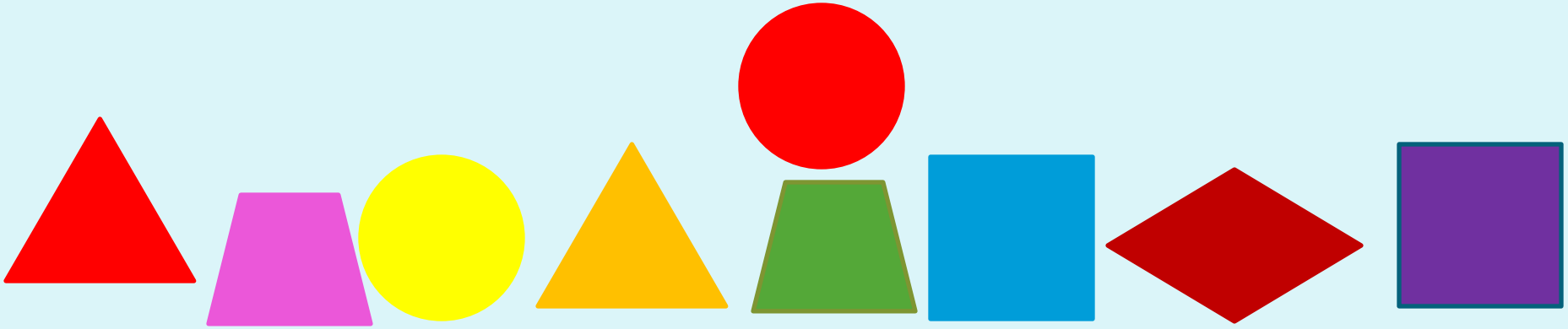

Найди закономерность и добавь предмет

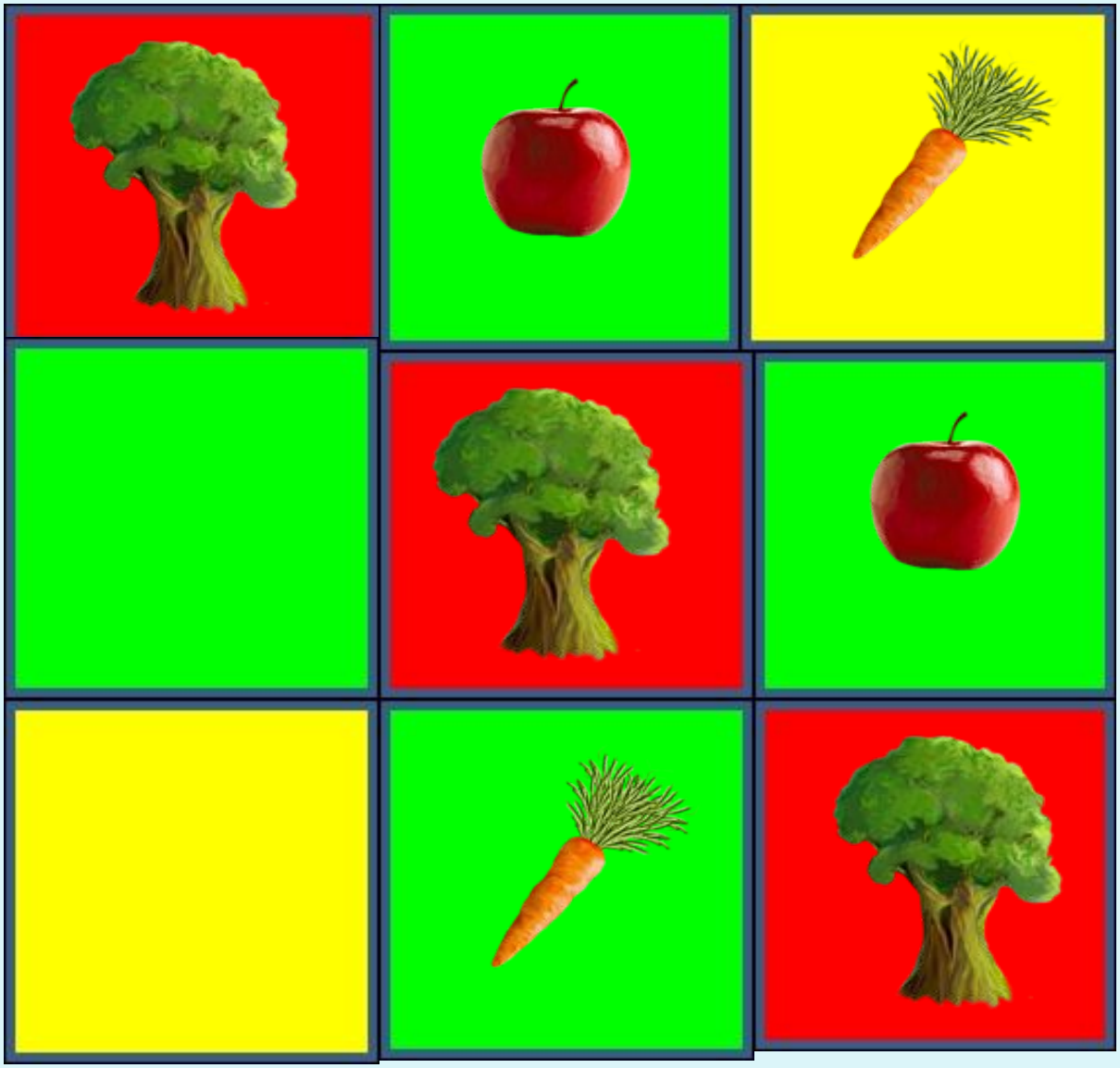

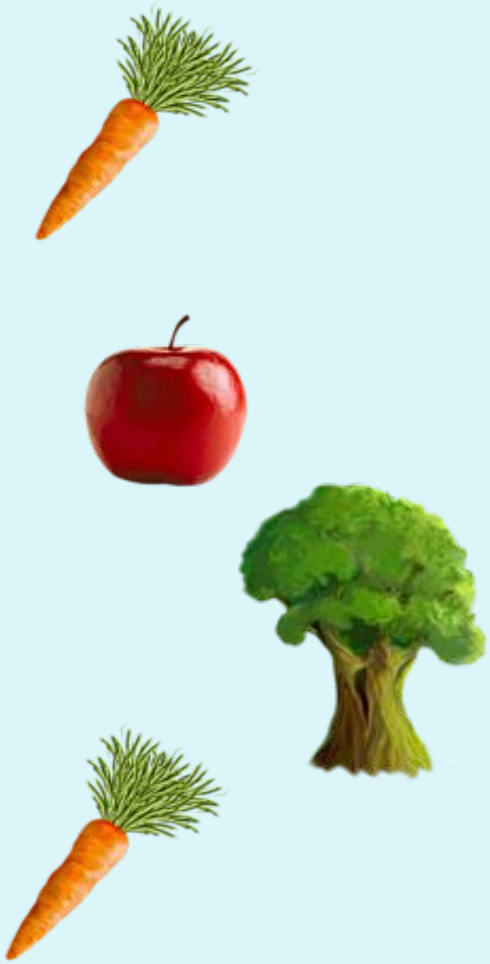

Расставь знаки

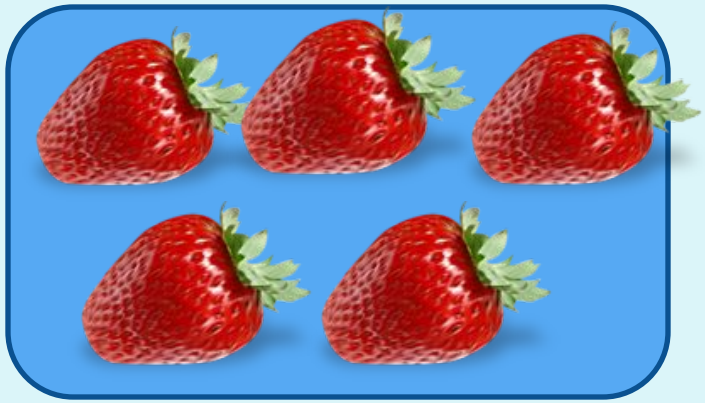

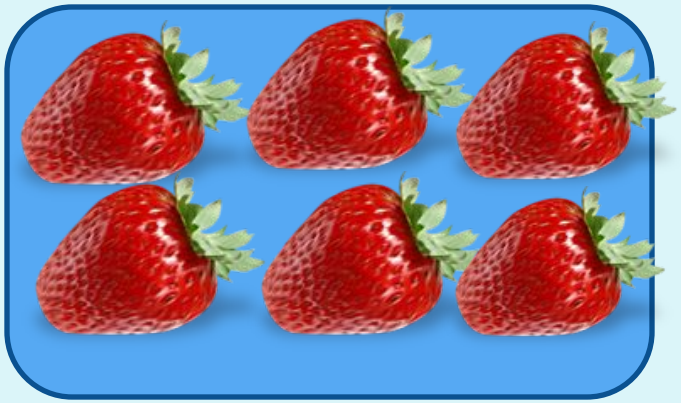

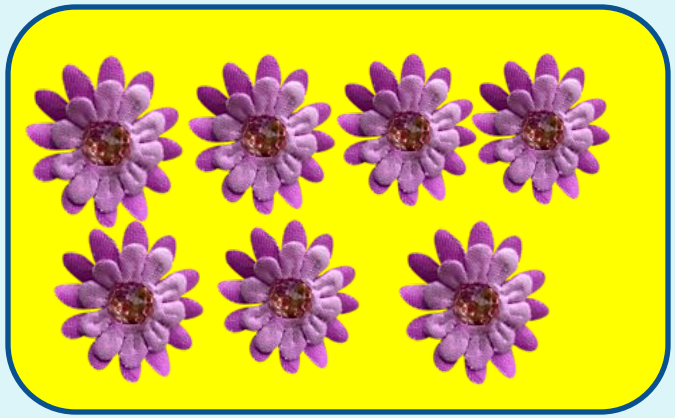

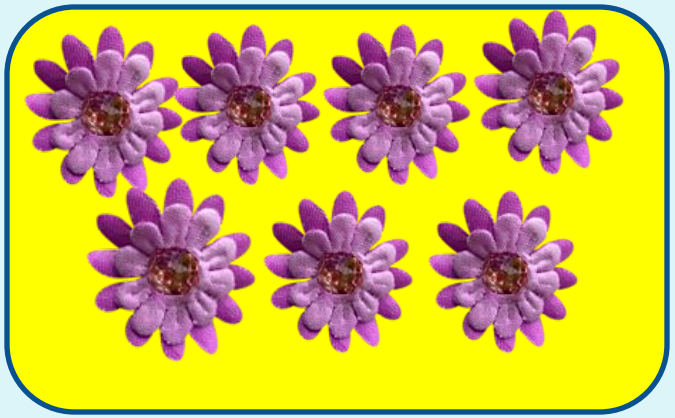

<

=

<

>

=

<

8

9

10

6

Посчитай и запиши

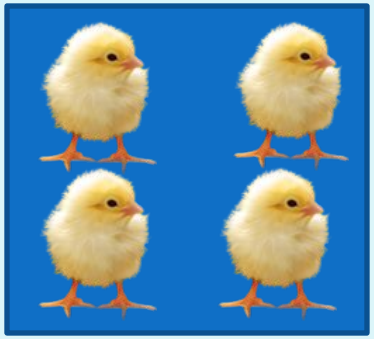

+

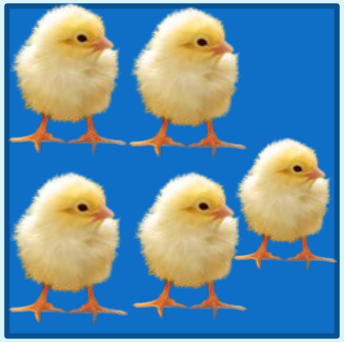

=

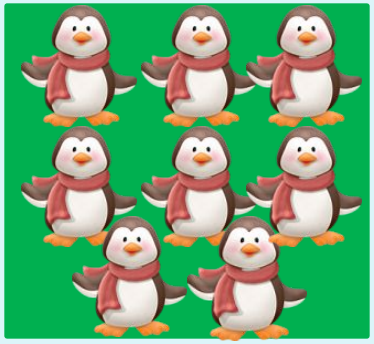

-

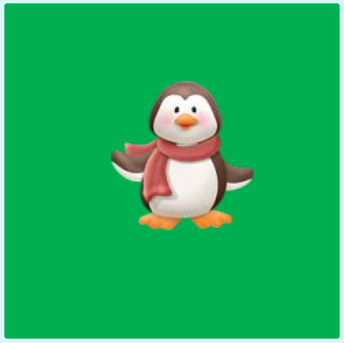

=

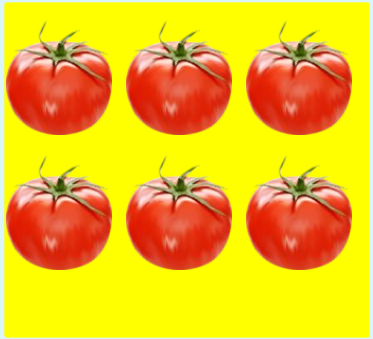

+

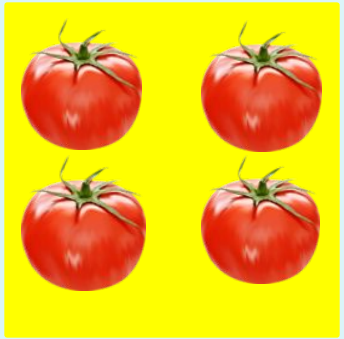

=

10 9 5 7 3 5 8 7 4 1 2 6 4 5 5 10 9 3 6 8

Найди отличия

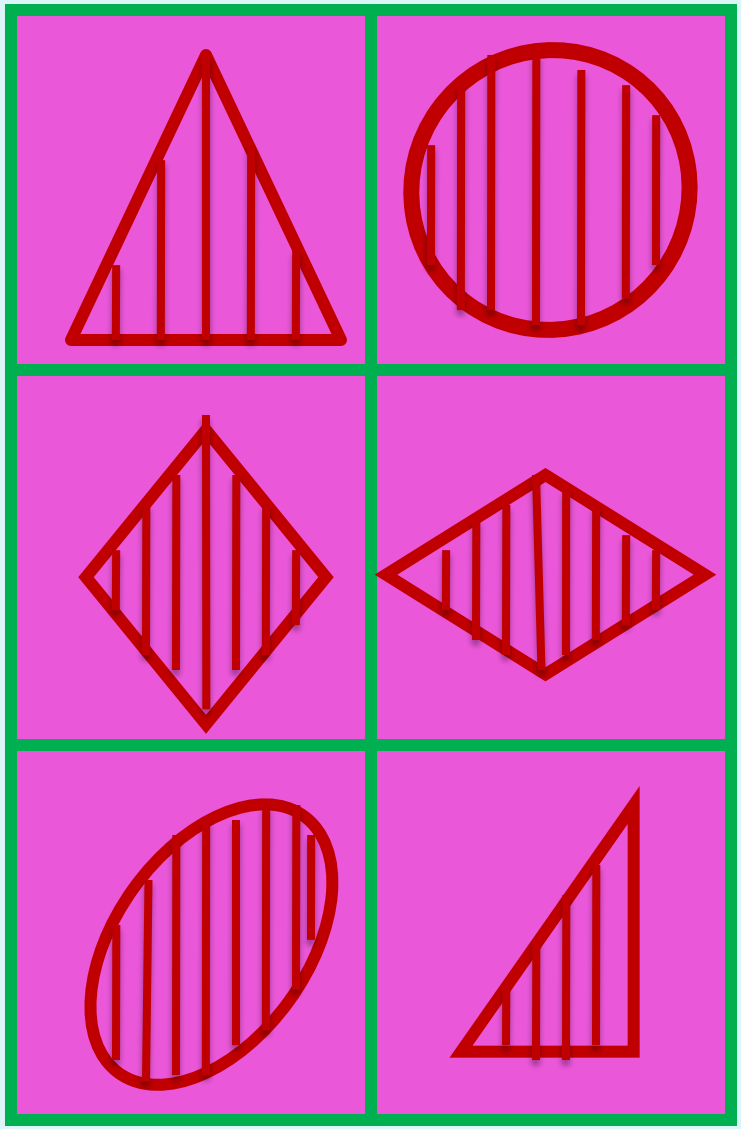

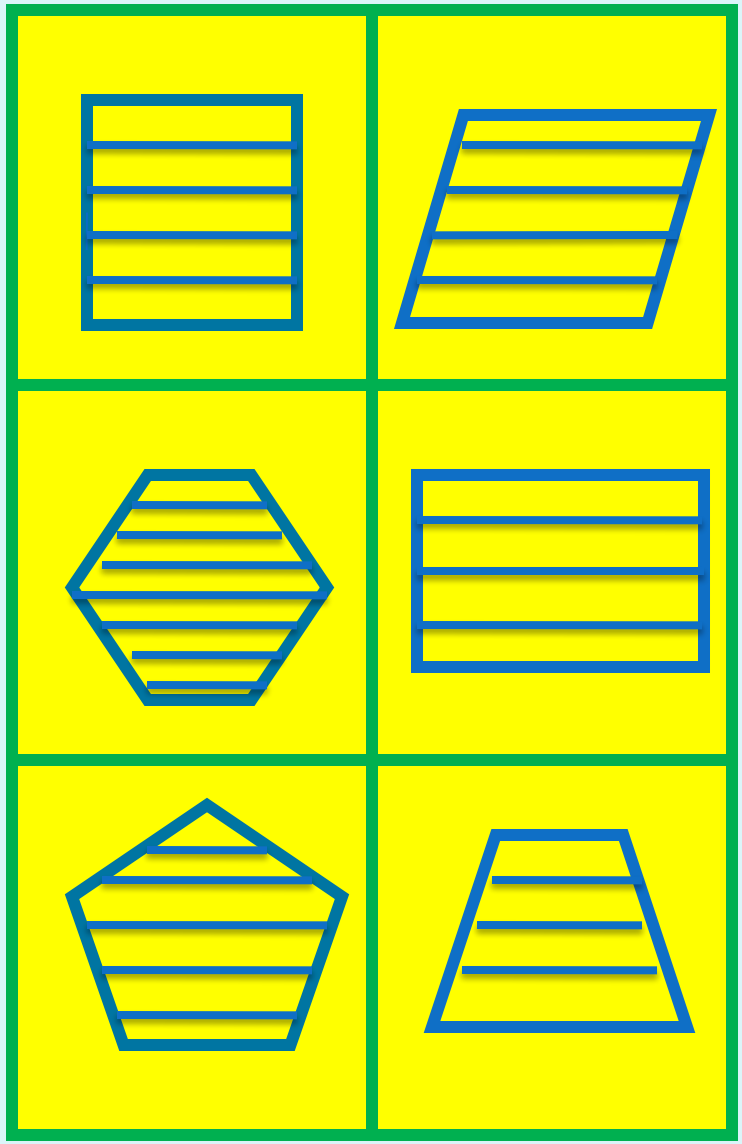

Выполнила работу:
Доронина Ирина 1 курс, группа 721692 з