Филиал МБОУ Сосновской СОШ №2 в селе Федоровка

Длиннее, короче, одинаковые по длине

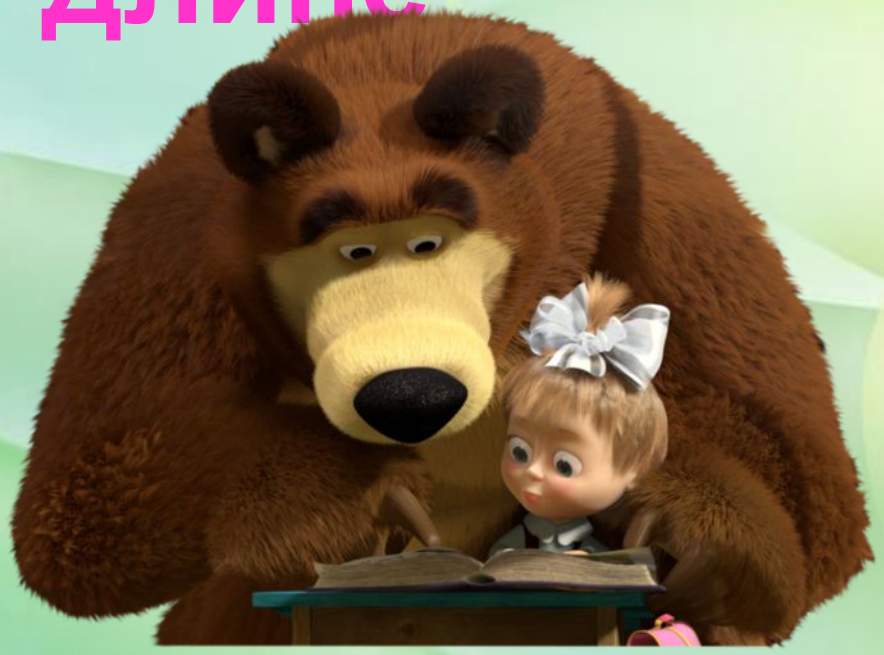

Автор Стародубцева Екатерина Николаевна учитель начальных классов

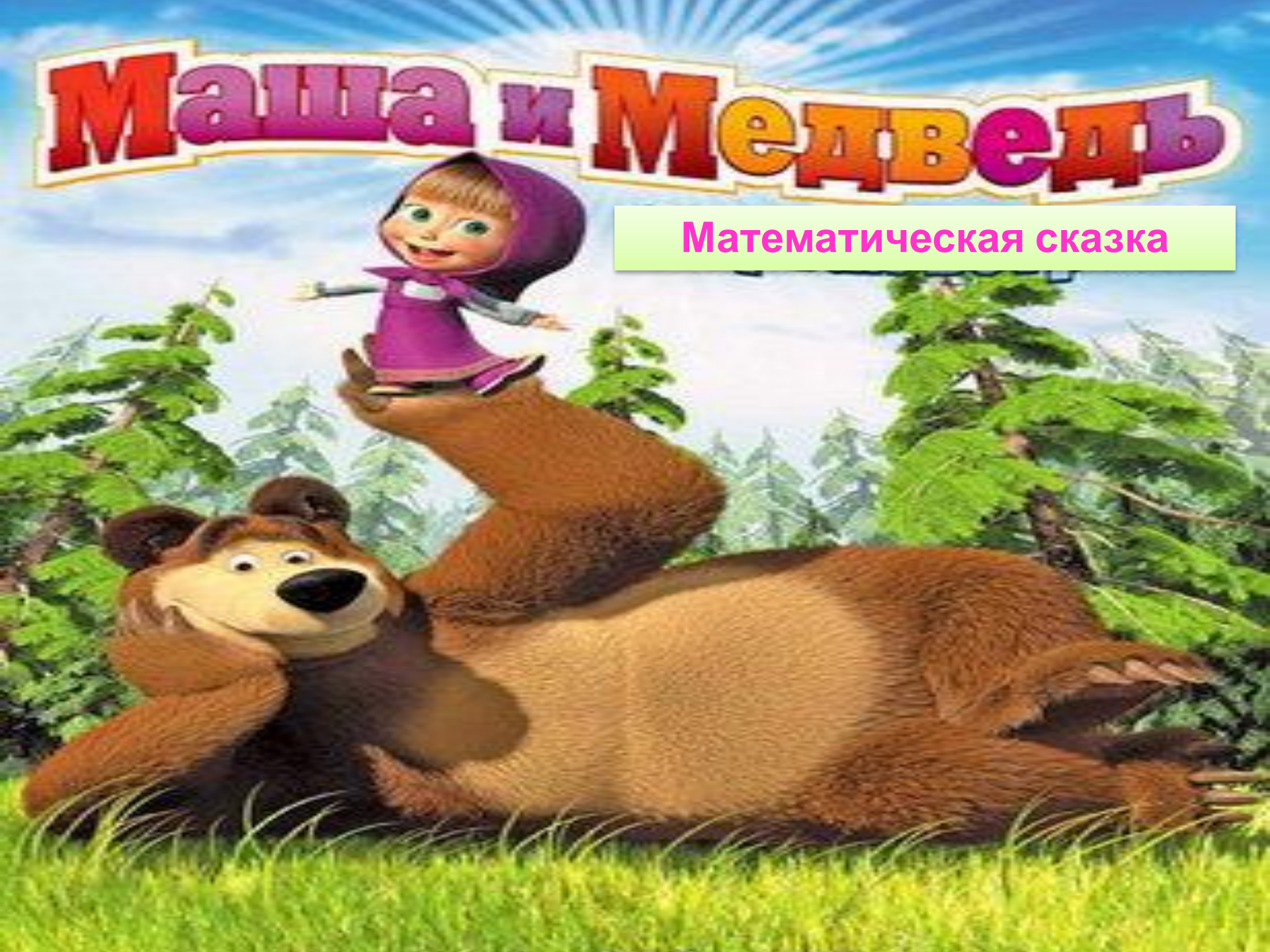

Математическая сказка

Громко прозвенел звонок –
Начинается урок.
Слушаем, запоминаем
Ни минуты не теряем.

Мы в лес за наукой сегодня пойдём,
Смекалку, фантазию нашу возьмём.

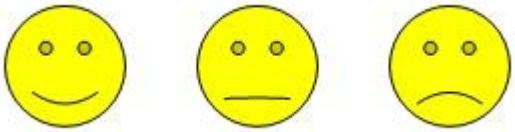

Покажите сигнальным смайликом
с каким настроением вы пришли на урок.

Подготовиться в поход нам поможет устный счет

1 2 3 4 5 6 7 8 9 10

1. Счет предметов от 1 до 10.
2. Обратный счет от 10 до1
3. Какое число стоит после числа 3?
4. Какое число стоит перед числом 5?
5. Назовите соседей числа 4
6. С помощью чего записываются числа?
7. Какое число стоит между числами 4 и 6?

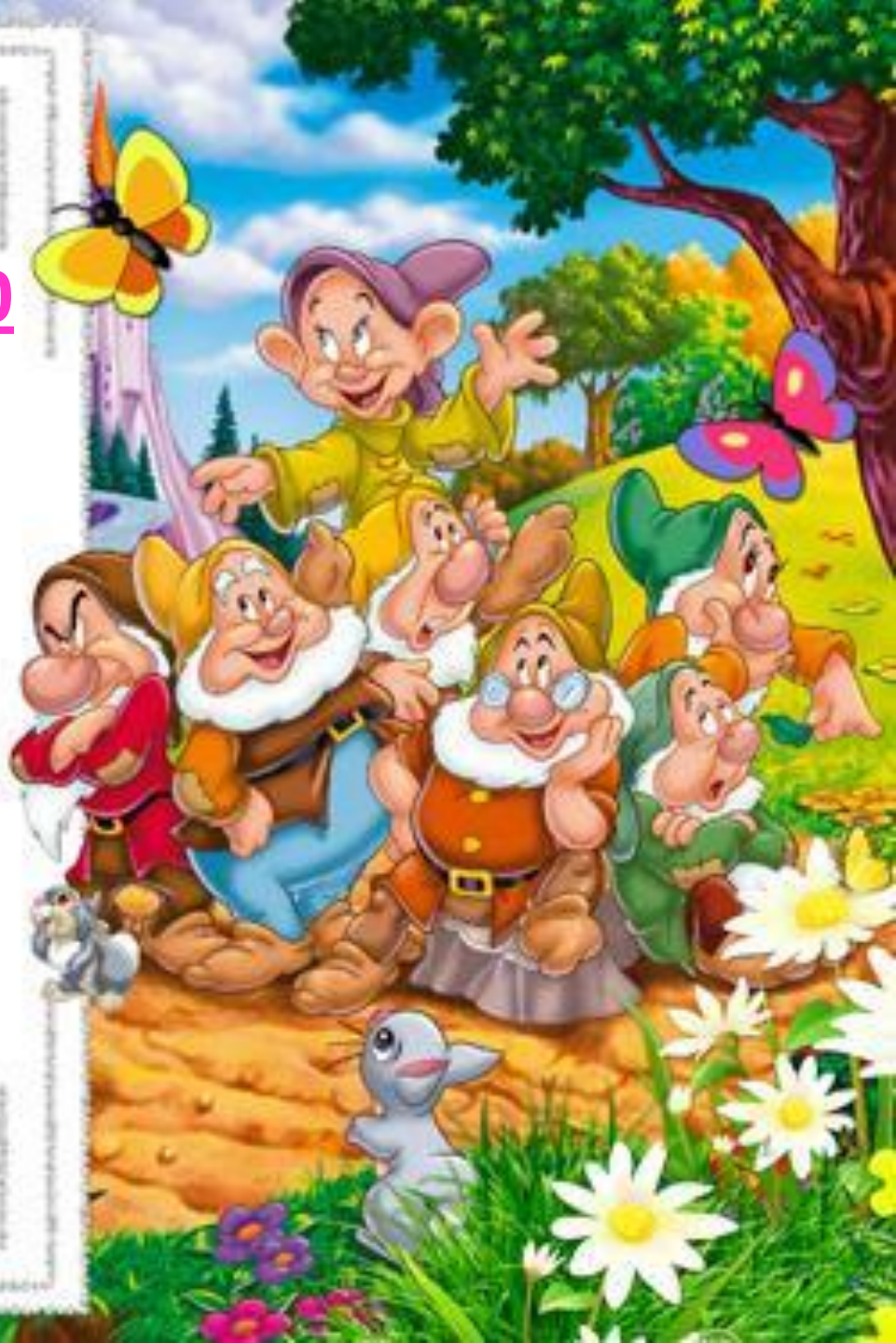

Соедини рисунки с соответствующими числами.

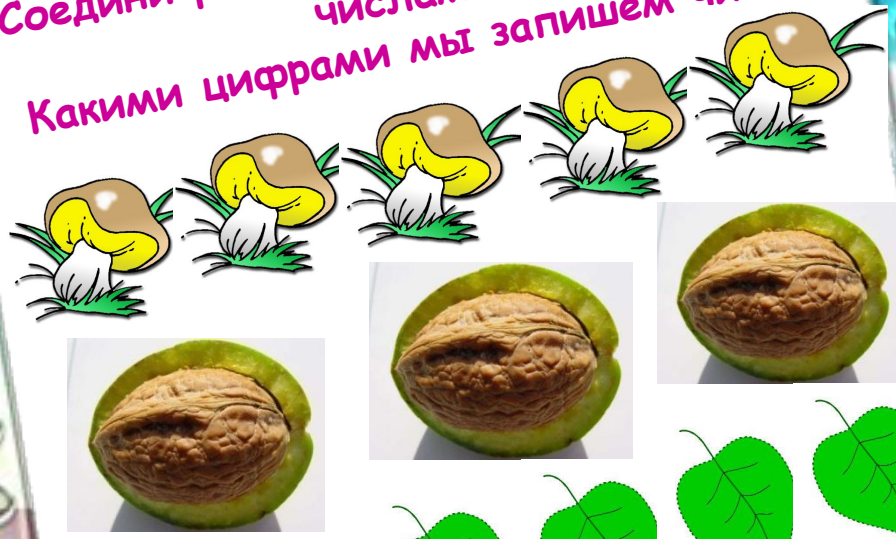

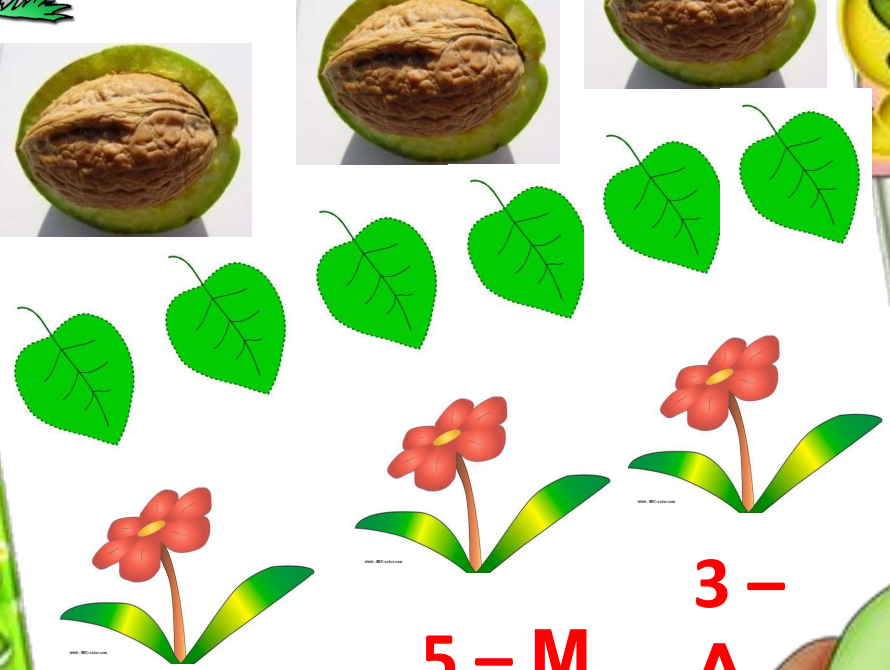

Какими цифрами мы запишем числа?

3 – А

5 – М

6 – Ш

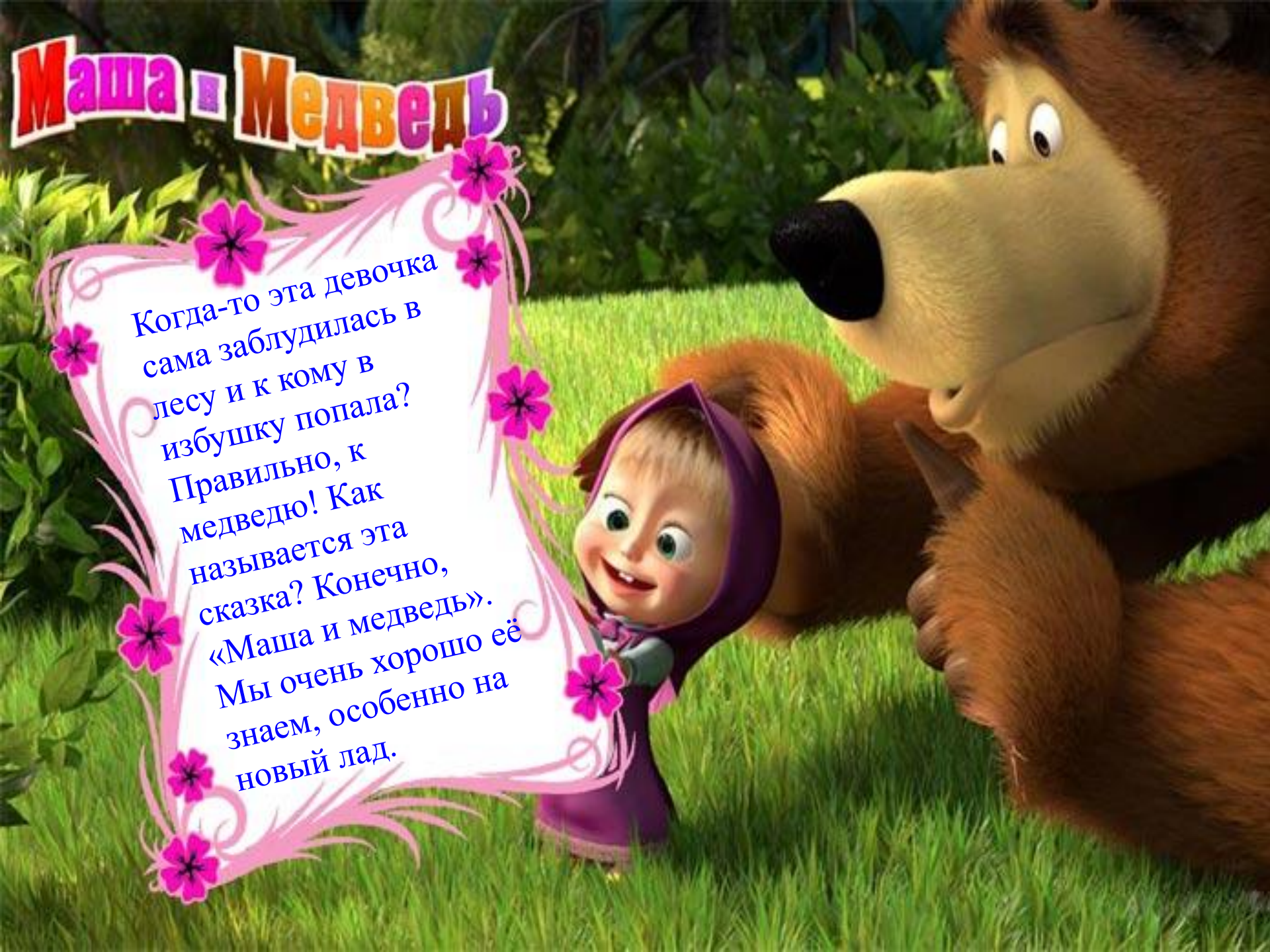
Маша и Медведь

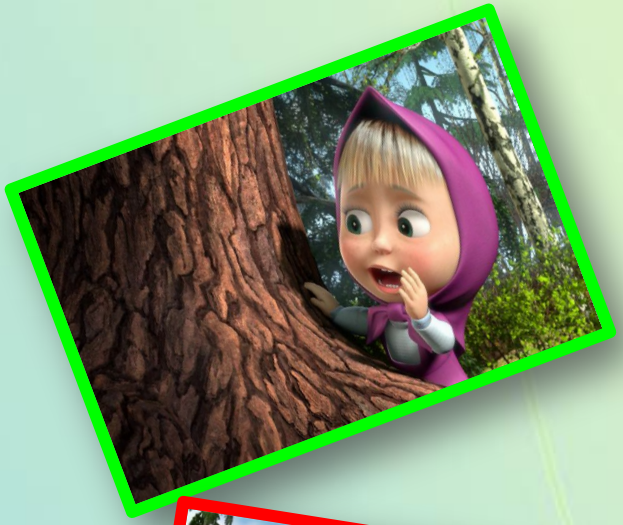

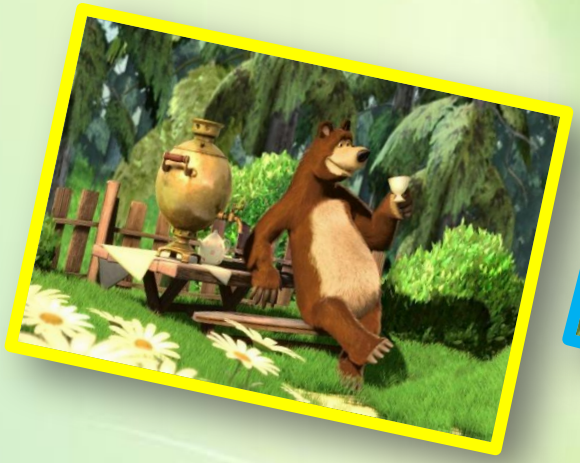

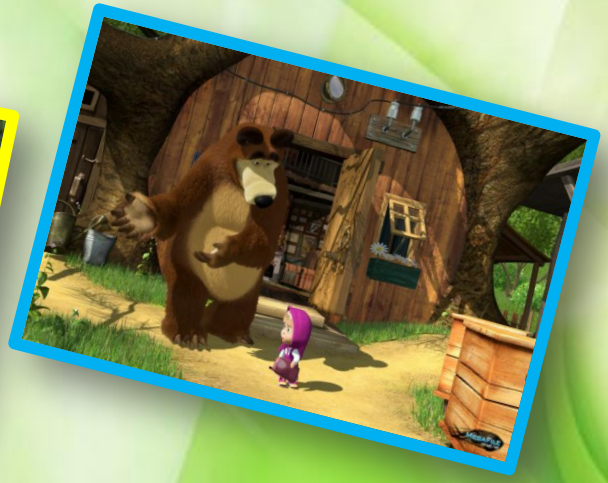

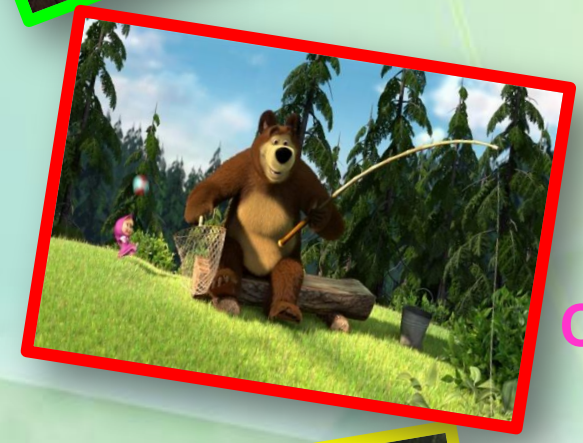

Когда-то эта девочка сама заблудилась в лесу и к кому в избушку попала? Правильно, к медведю! Как называется эта сказка? Конечно, «Маша и медведь». Мы очень хорошо её знаем, особенно на новый лад.

Сколько приключений произошло с этими героями!
Смешные, страшные, веселые приключения, но все они оканчивались хорошо.

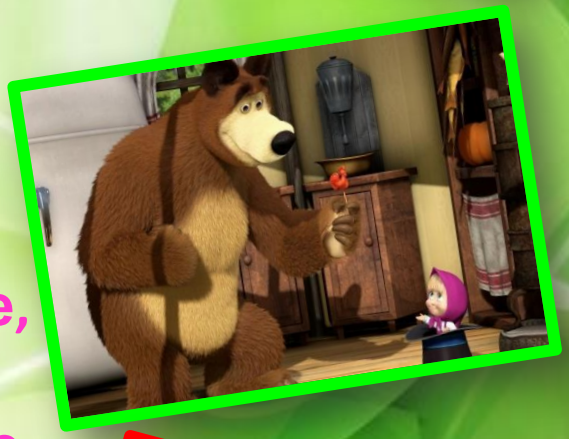

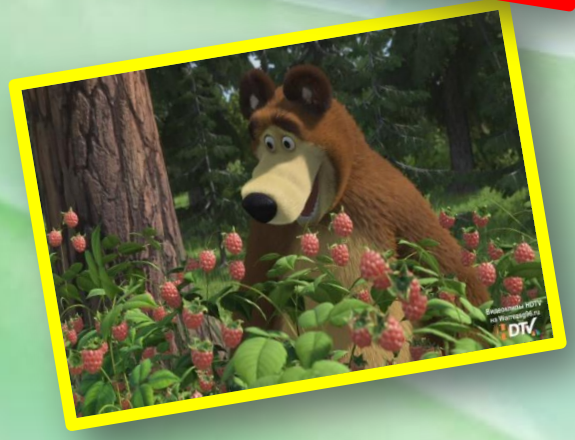

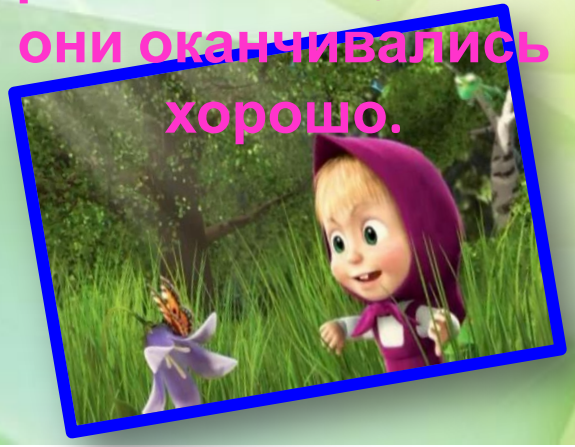

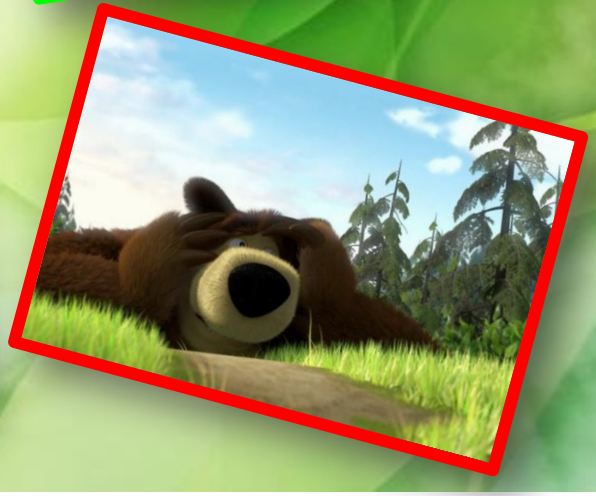

Маше 6 лет и осенью ей пора идти в школу.

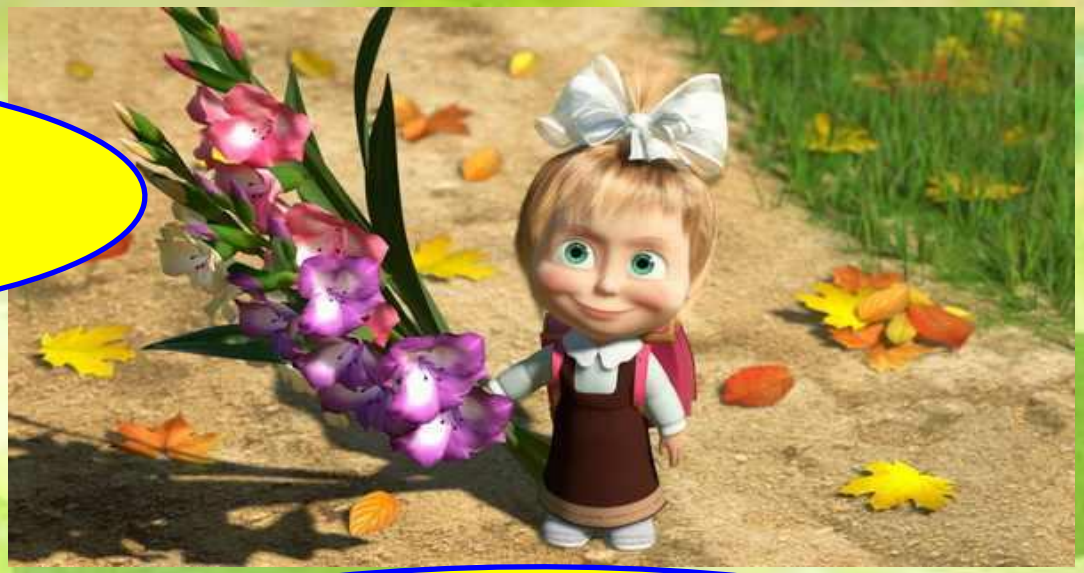

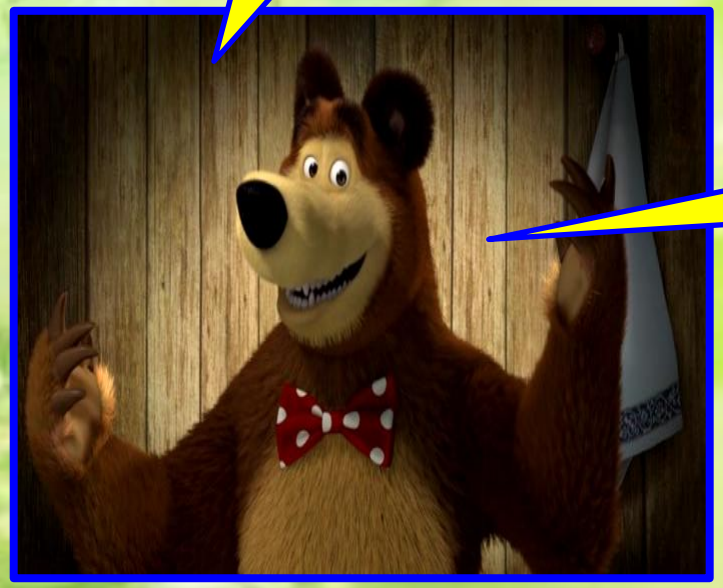

Нужно подготовить ее к школе, позаниматься.

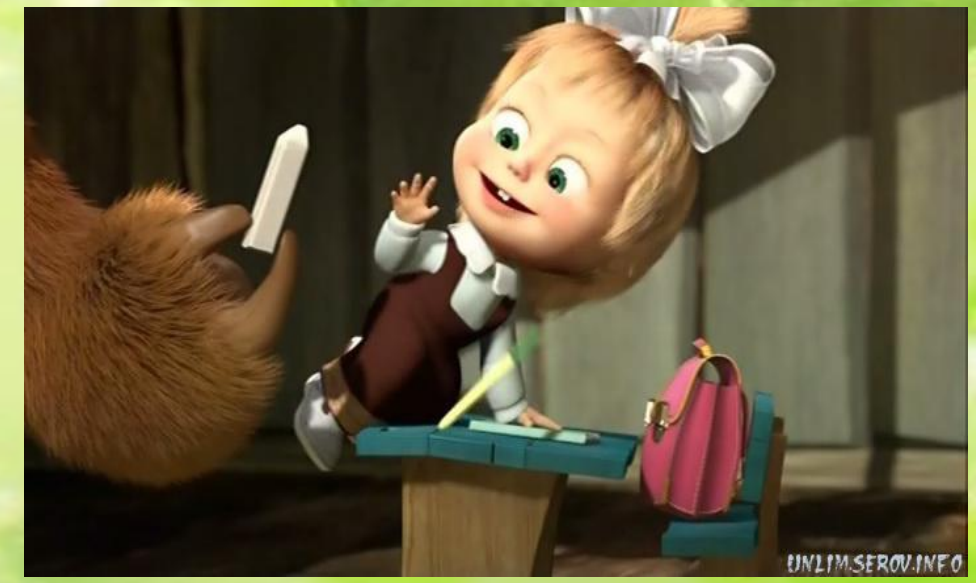

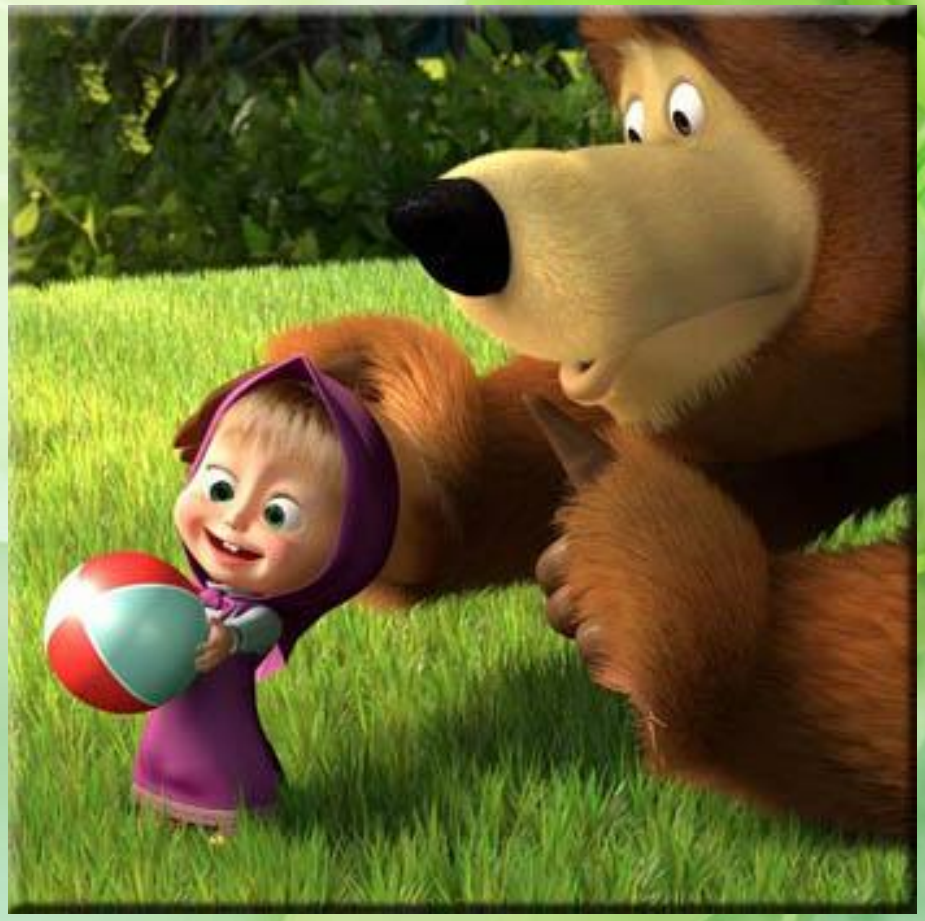

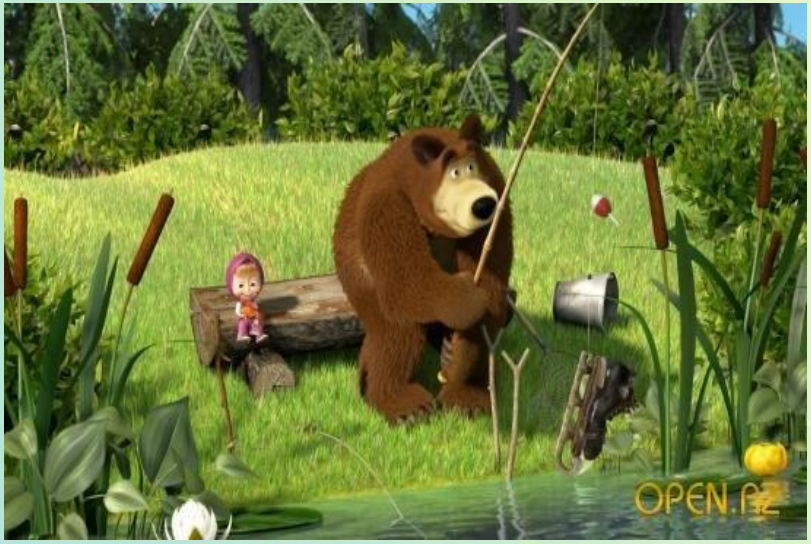

Устала Маша заниматься и решила сделать физкультминутку

На зарядке первый класс.

Мы присядем десять раз.

Высоко поднимем руки,

Будем жить всегда без скуки.

Повернёмся вправо, влево,

Вновь работать будем смело.

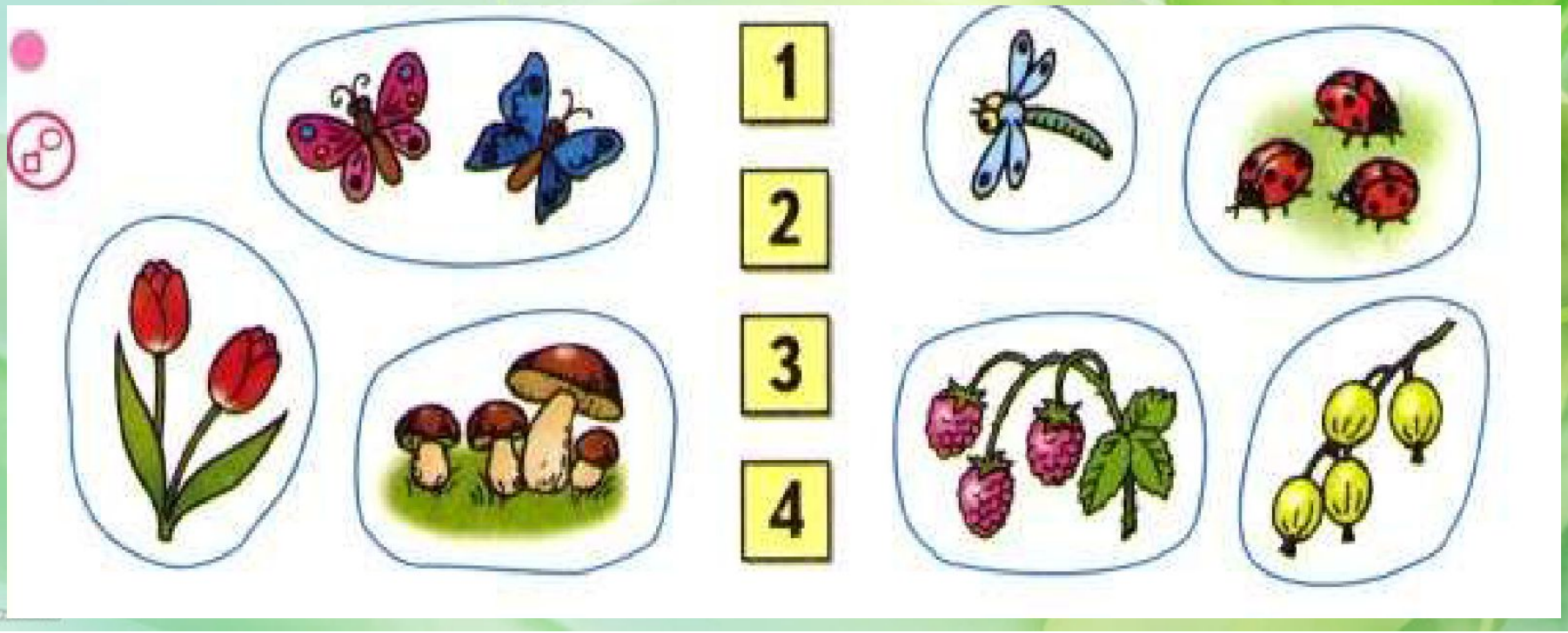

Отдохнули они с медведем, пообедали и решил медведь сходить порыбачить, а Маша с ним увязалась. По дороге на речку увидели они много разного. Медведь нарисовал все это на листочке и говорит Маше: «Соотнеси картинку и математический знак»

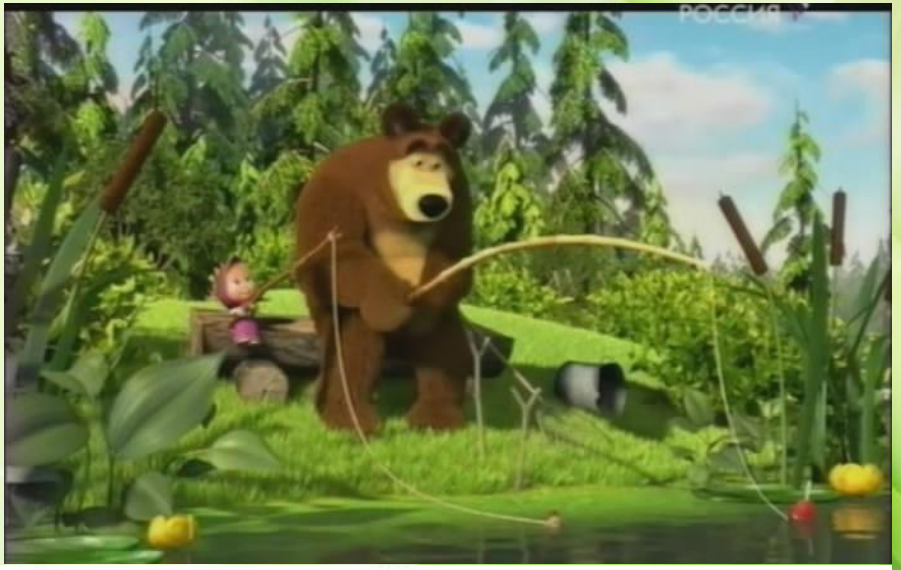

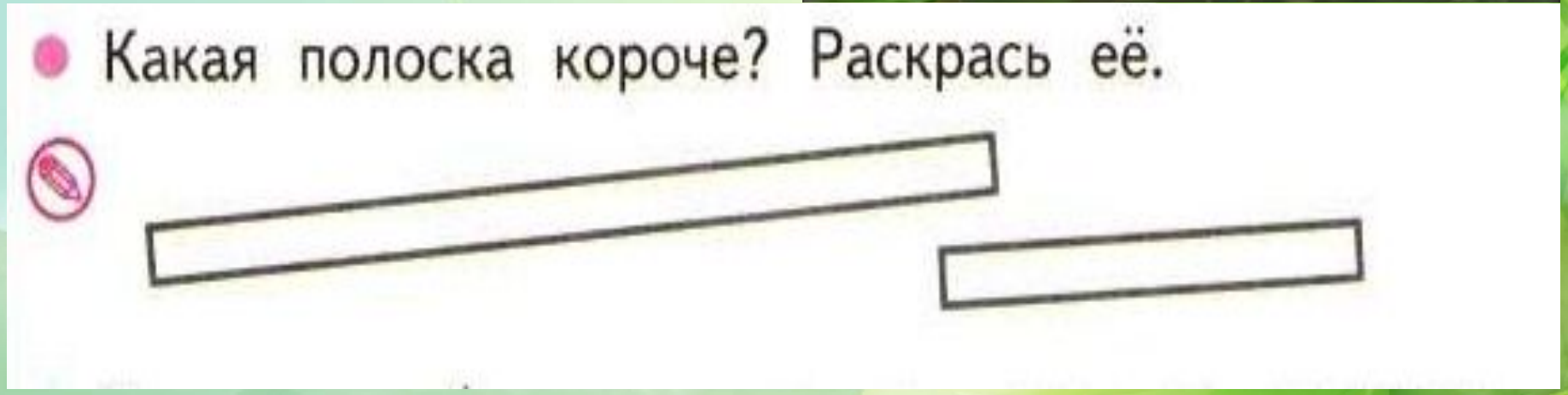

Захотела Маша себе удочку сделать, нашла веточки. А какой длины выбрать? Какая подойдет? Поможем девочке.

Самая длинная веточка будет нам для удочки.

Задумалась Маша.

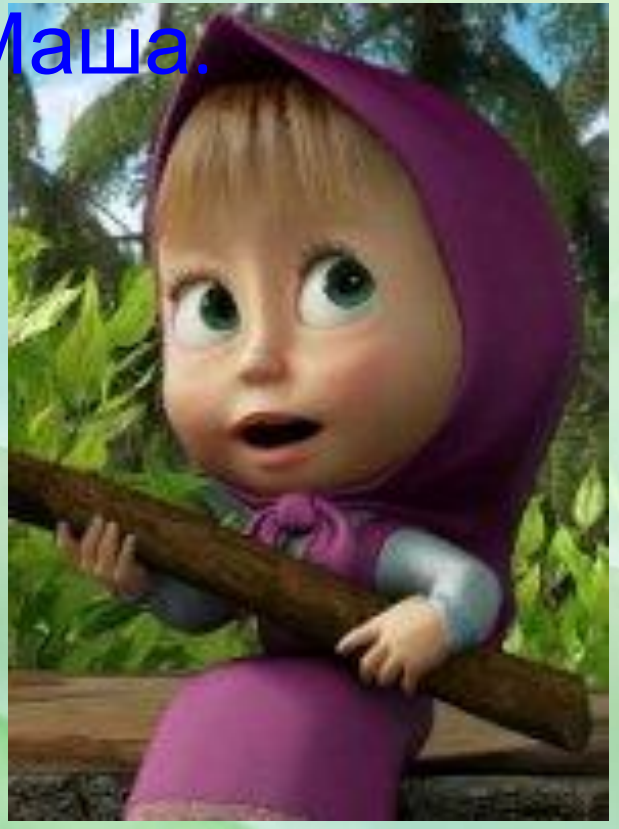

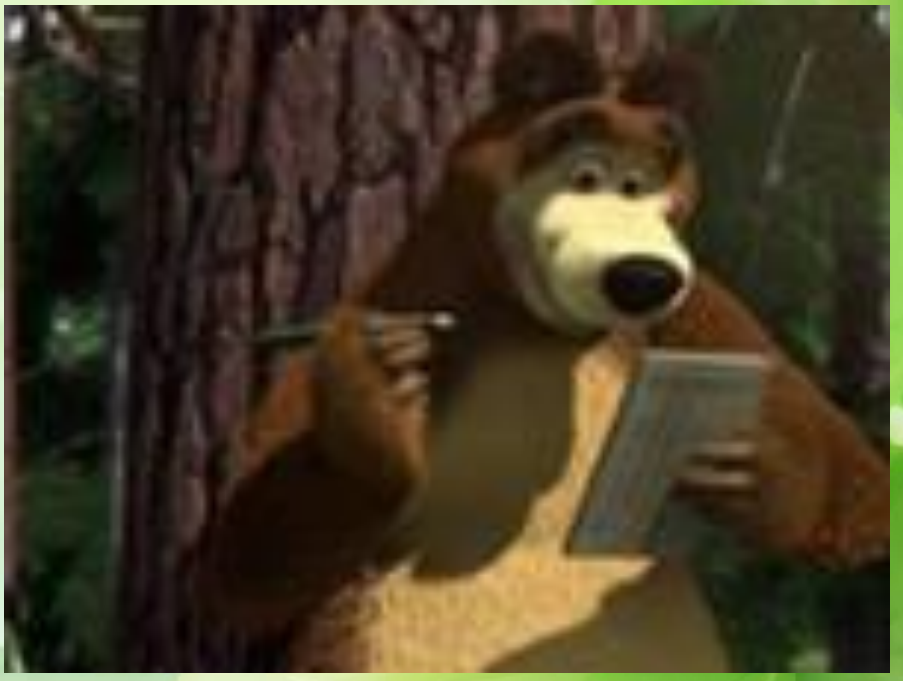

А Мишка опять вопросы готовит.

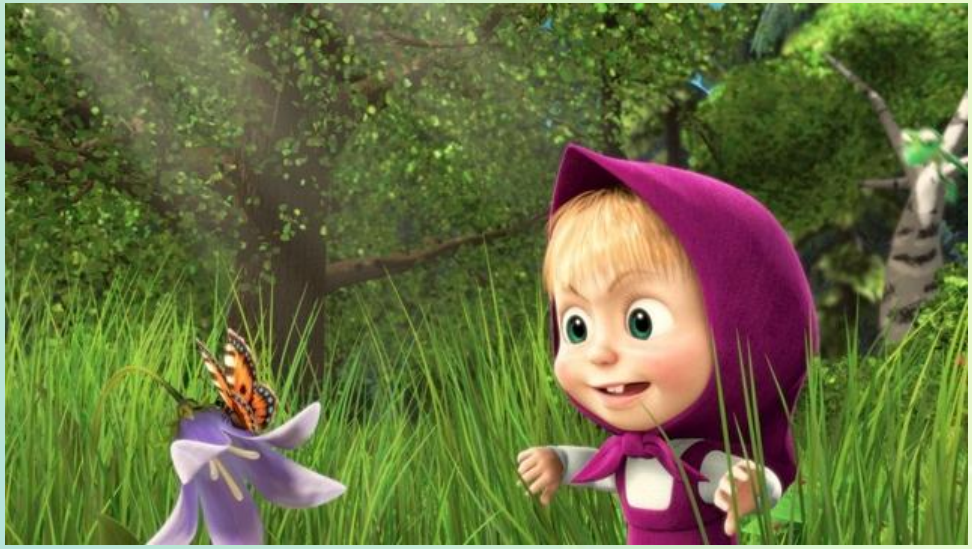

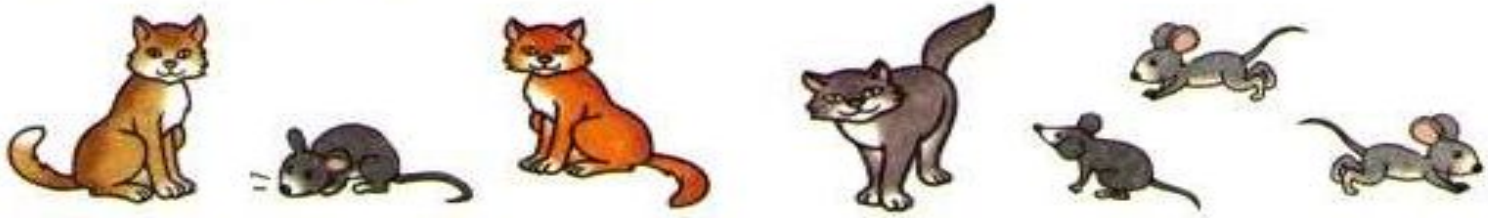

Идут они домой, а по дороге им то мышка встретится, то кошка, а Медведь пристает: «Посчитай кого больше»

Заполни таблицу и сравни, кого на рисунке меньше, кого больше.

Кошки	●				
Мышки	▲				

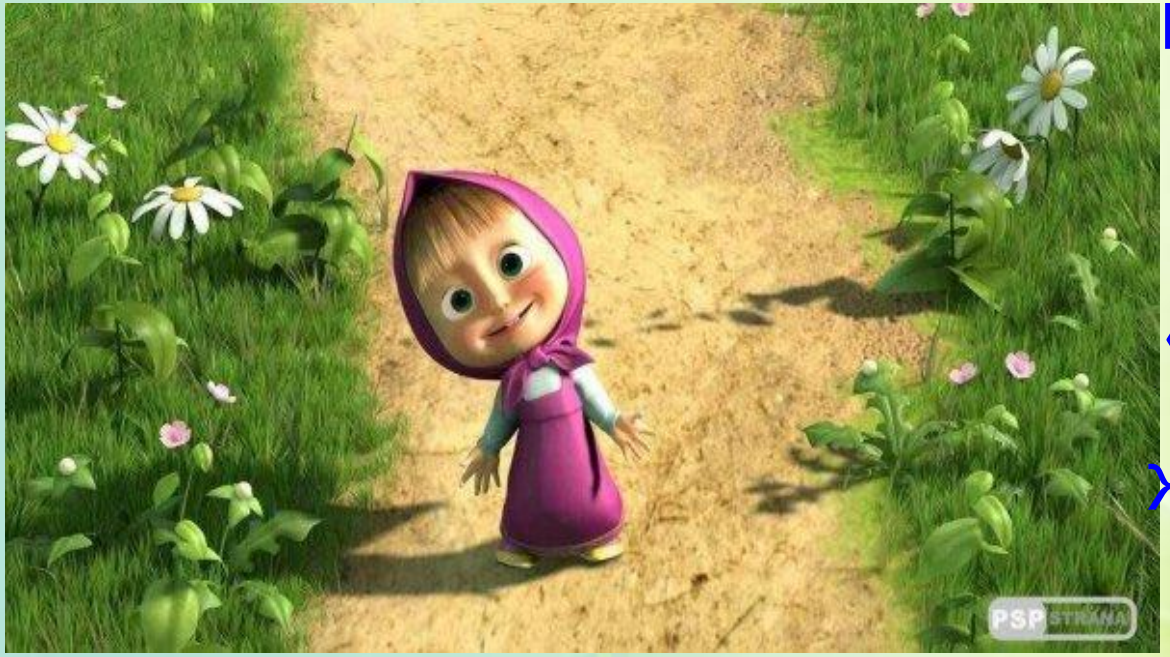

Закрась рамку с правильным ответом.

Кошек МЕНЬШЕ, чем мышек.	Мышек МЕНЬШЕ, чем кошек.

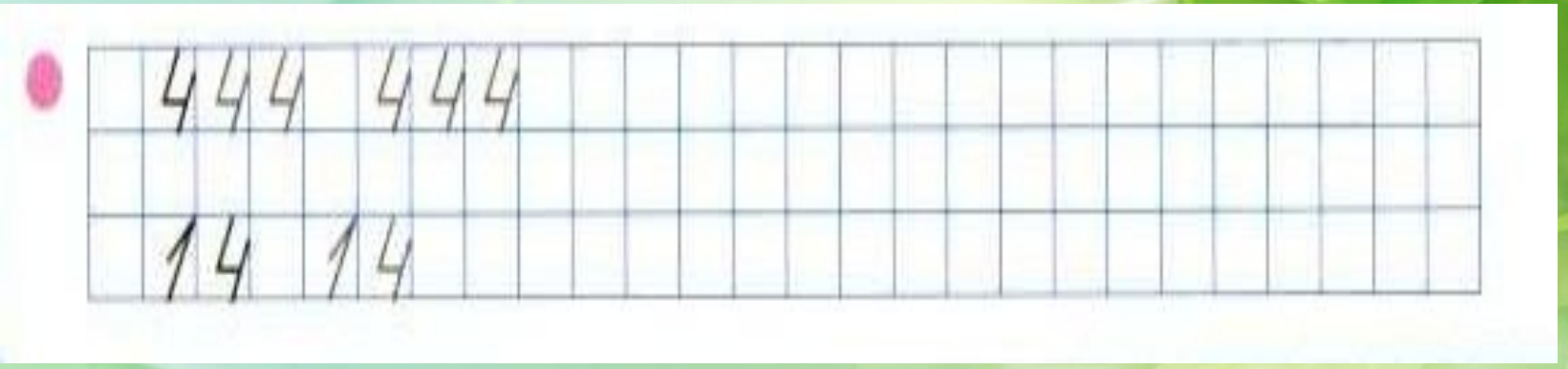

Бежит Машенька по дорожке. Дорожка прямая, длинная…
А Медведь за ней:
« Напиши цифру 4 в тетради»…
Ждет девочка вашей помощи.

Устали наши сказочные герои.
Пускай отдохнут.
А мы пока вспомним
сегодняшний урок.
Приготовьте желтый, зеленый и
синий карандаши.

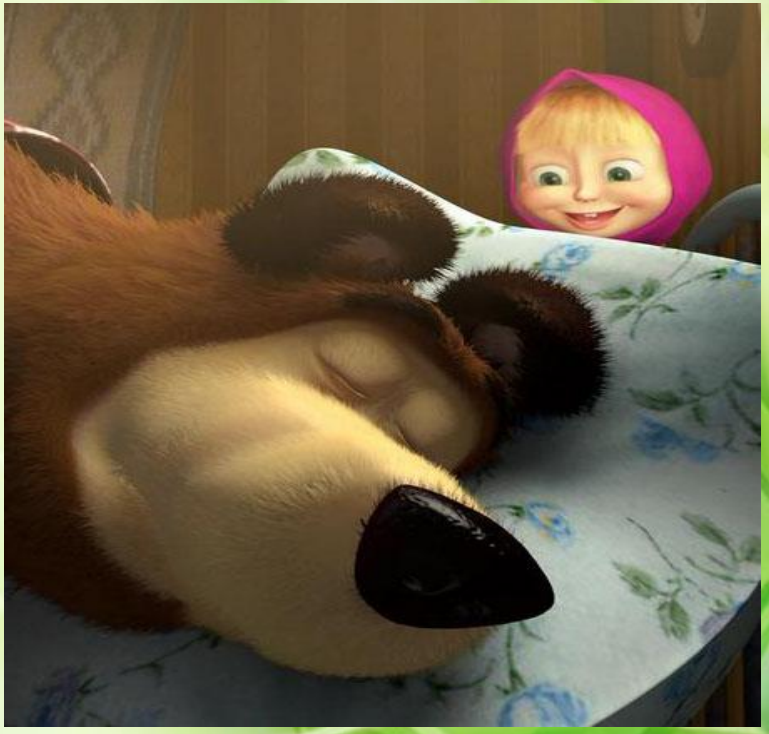

Желтый карандаш короче зеленого. Зеленый карандаш короче синего. Какого цвета самый короткий карандаш? А самый длинный? Покажите ответ на первый вопрос, на второй вопрос.

Молодцы, ребята!

Понравилось вам путешествие? А как вы думаете, помогли вы Маше и Медведю? Оправдались наши ожидания? Какие понятия вспомнили на уроке?

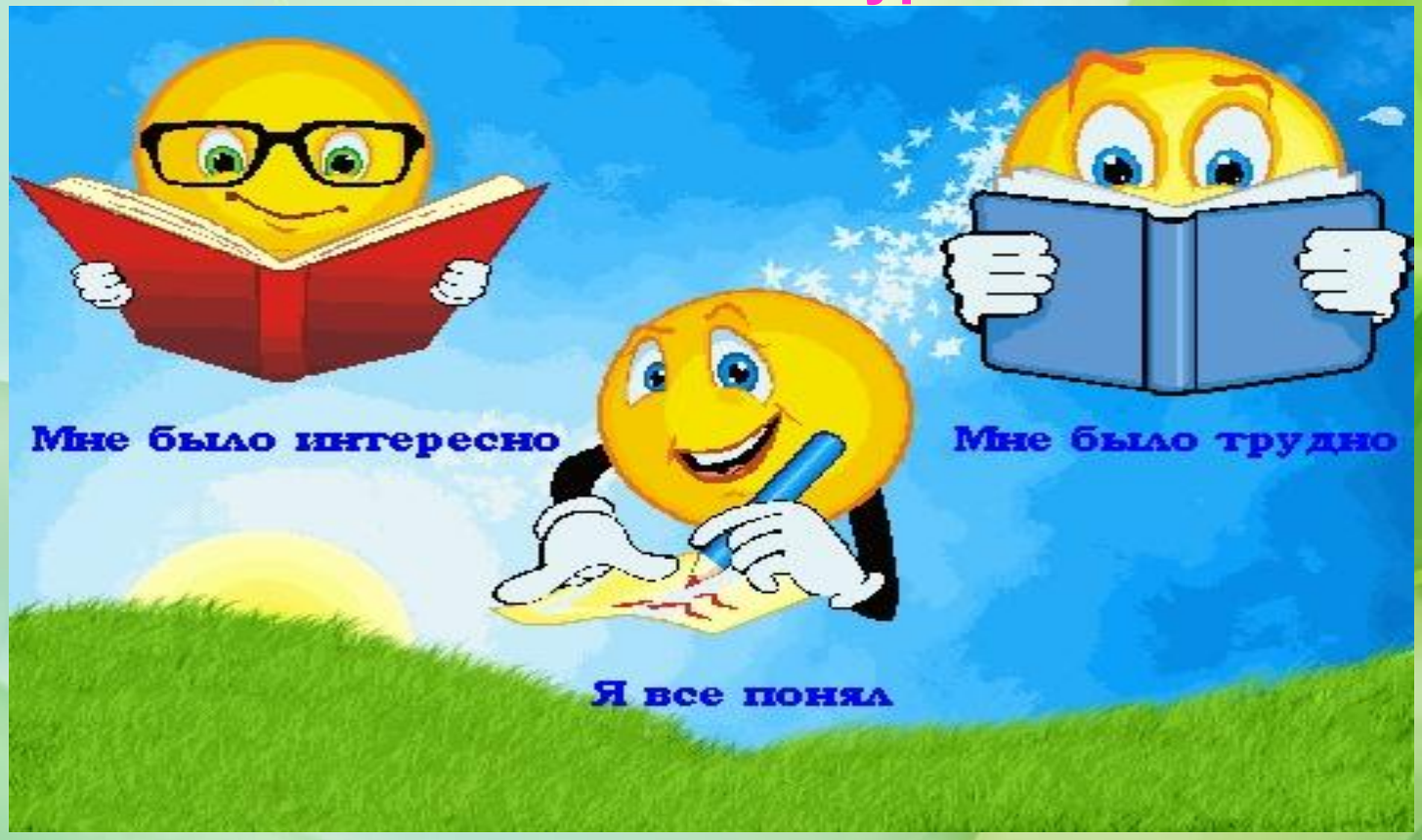

А сейчас покажите сигнальчиком, с каким настроением вы заканчиваете урок

Очень жаль, что путь недолог,
Возвращаться нам пора…

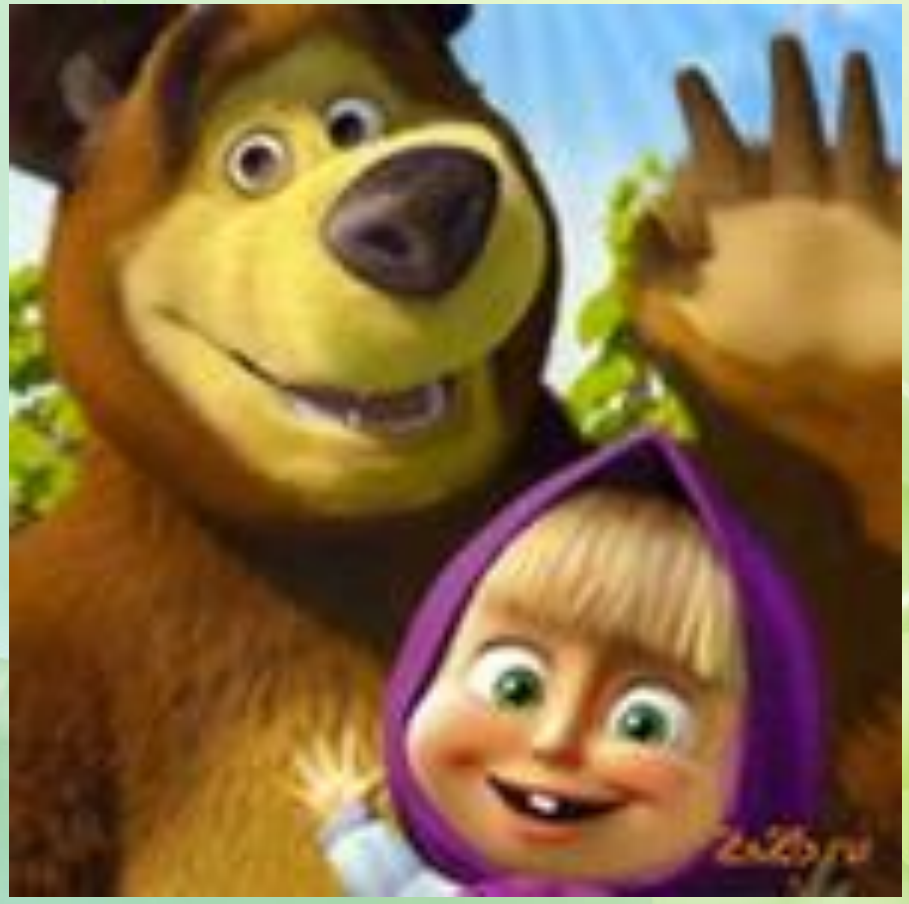

Скажем «до свидания» нашим сказочным героям, нет, лучше «до встречи».

Спасибо за работу.
До скорой встречи!