МБУ ДО «Центр «Оберег»

«Счет до 10»

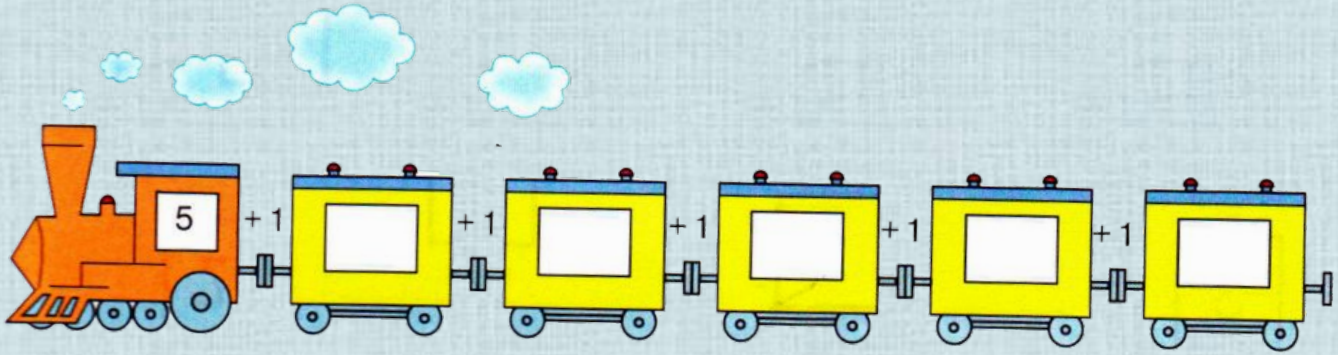

Педагог дополнительного образования Евтехова О.А.

http://linda6035.ucoz.ru/

Помоги Зайчихе сосчитать своих зайчат

1. У Зайчихи было 10 зайчат. Сосчитай их всех от 1 до 10 и обратно.

2. От 9 до 3

1 2 3 4 5 6 7 8 9 10

http://linda6035.ucoz.ru/

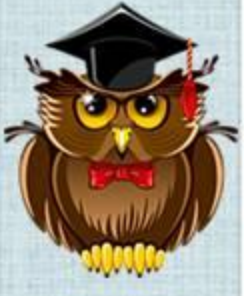

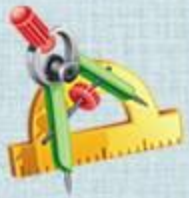

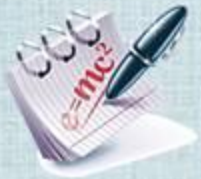

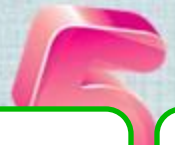

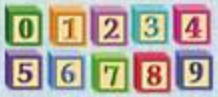

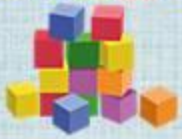

Какое число стоит ПОСЛЕ

3

10 2 8 1 7 6 5 3 9 4

http://linda6035.ucoz.ru/

Разложи цифры на соответствующие ей картинки

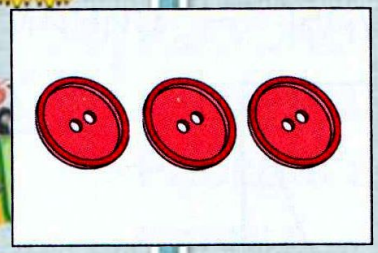
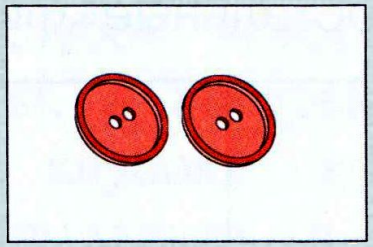
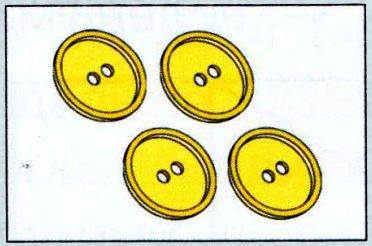
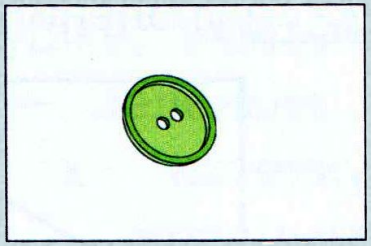

2 6 8 3 1 4 9

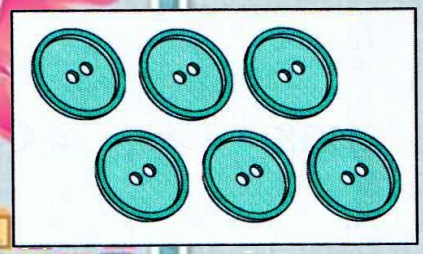
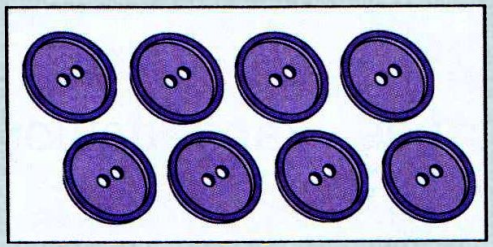
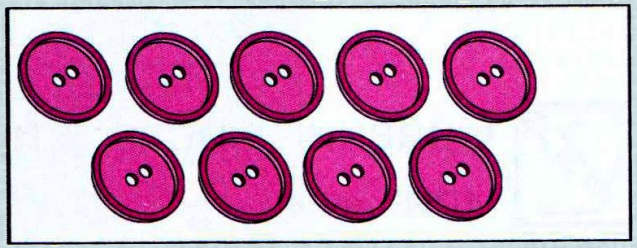

http://linda6035.ucoz.ru/

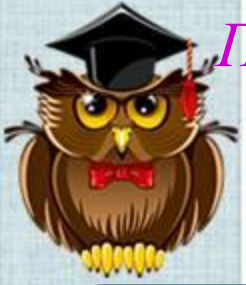

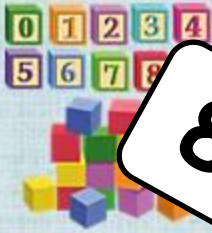

Положи карточки с цифрами БОЛЬШЕ 5 на красный стол, а карточки с цифрами МЕНЬШЕ 5 на зеленый стол

http://linda6035.ucoz.ru/

Сколько понадобилось зайцу кубиков для башни?

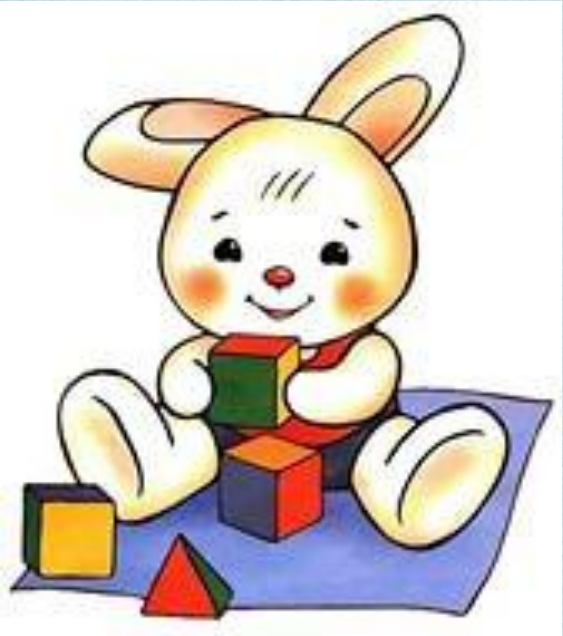

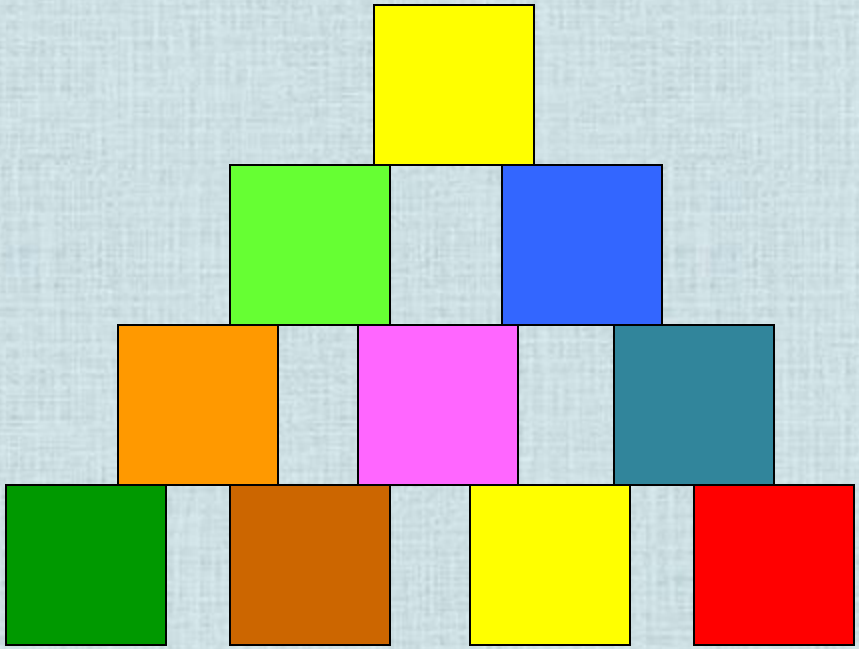

http://linda6035.ucoz.ru/

Сколько зайцев в корзине?

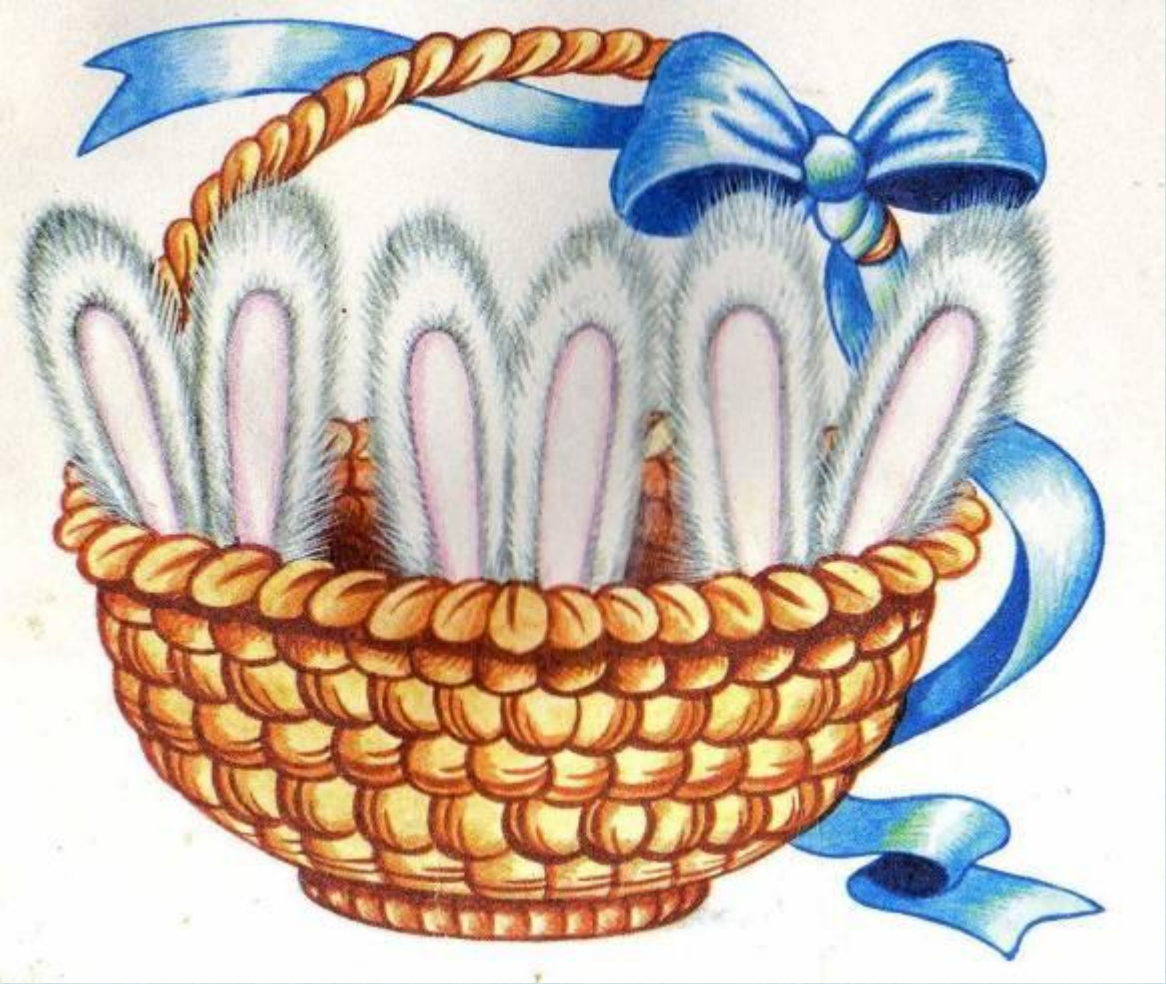

http://linda6035.ucoz.ru/

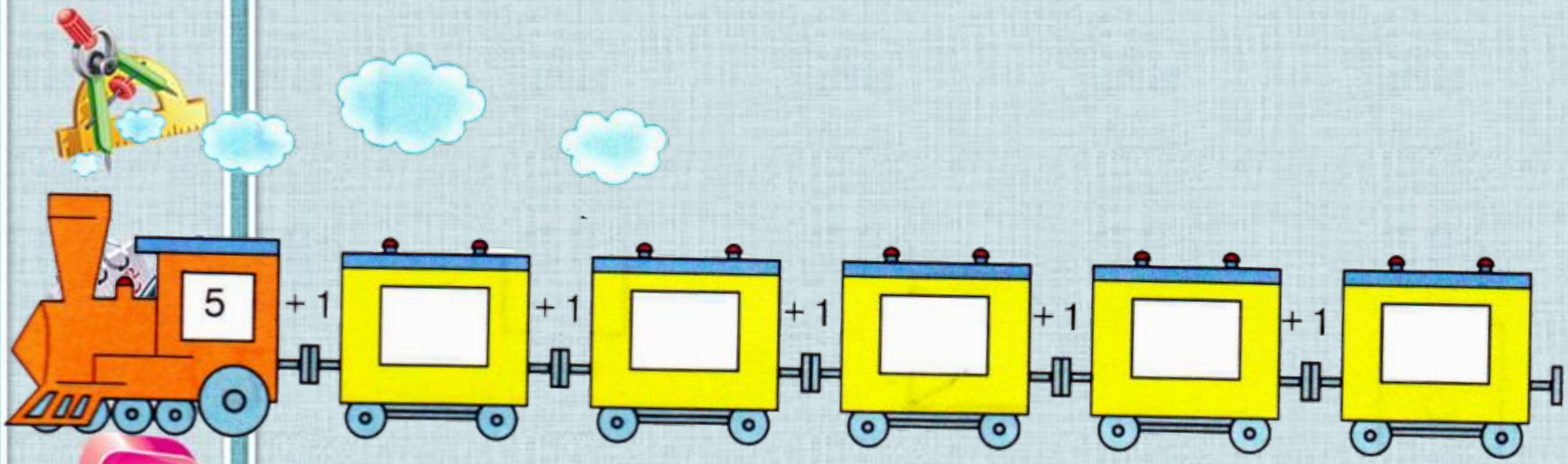

*Реши примеры, прибавляя **1** к следующему числу*

1 2 3 4 5 6 7 8 9 10

http://linda6035.ucoz.ru/

Реши примеры, убавляя 1 от числа

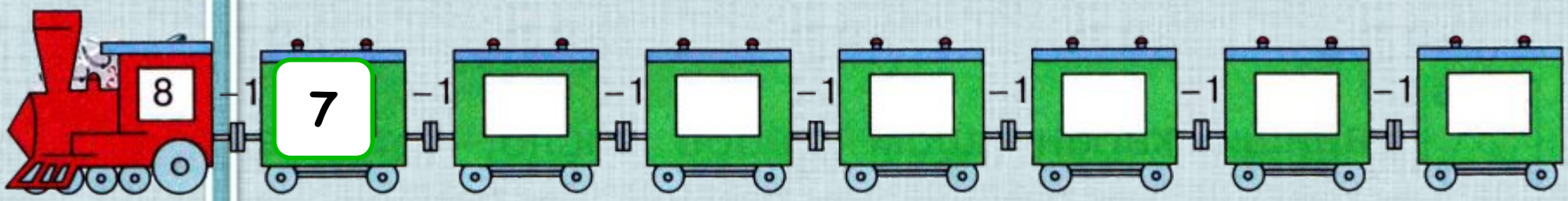

1 2 3 4 5 6 7 8 9 10

http://linda6035.ucoz.ru/

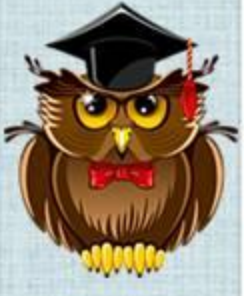
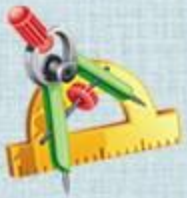
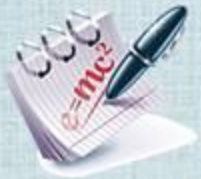
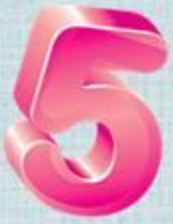
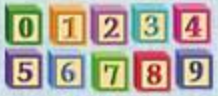

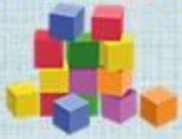
http://linda6035.ucoz.ru/

Спасибо

за внимание!