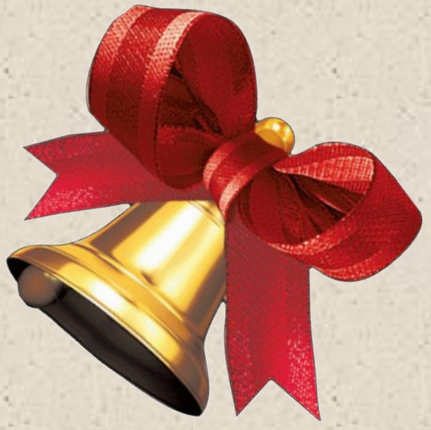

МАТЕМАТИКА

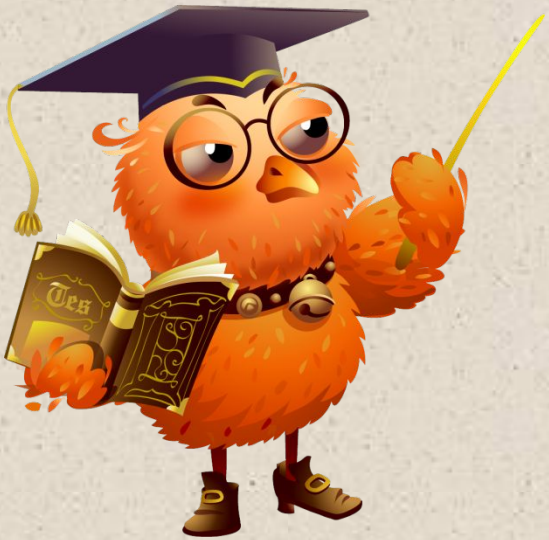

УСТНЫЙ СЧЁТ

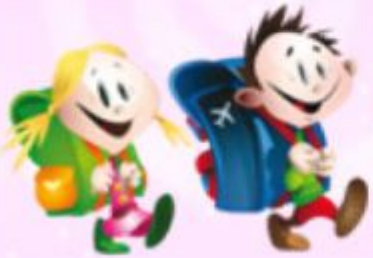

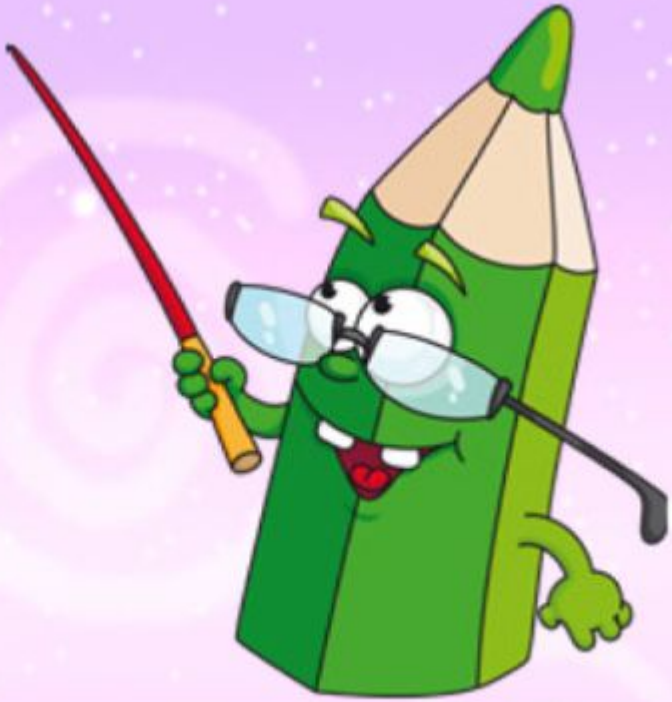

Отгадайте ребус:

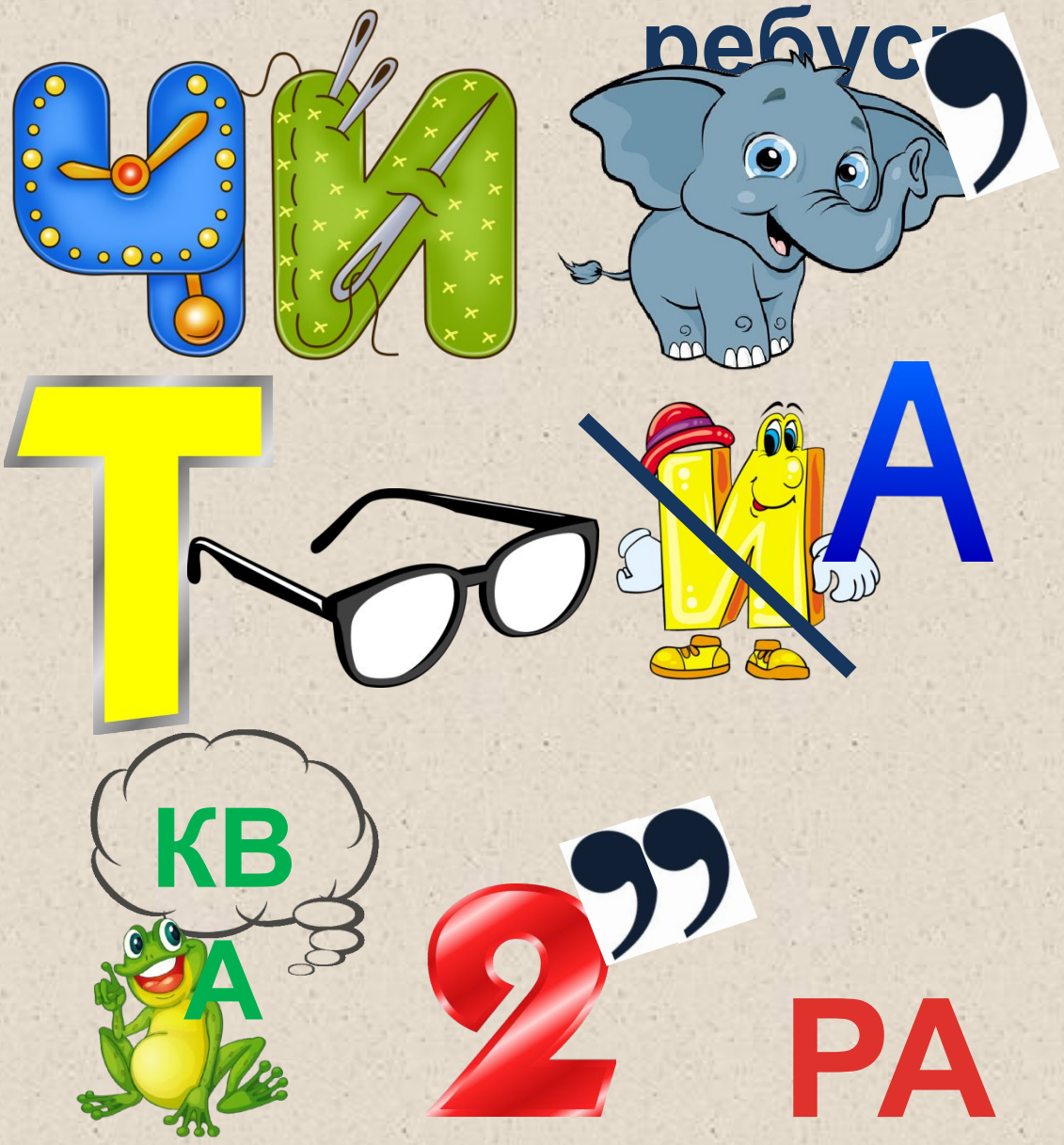

число

точка

квадрат

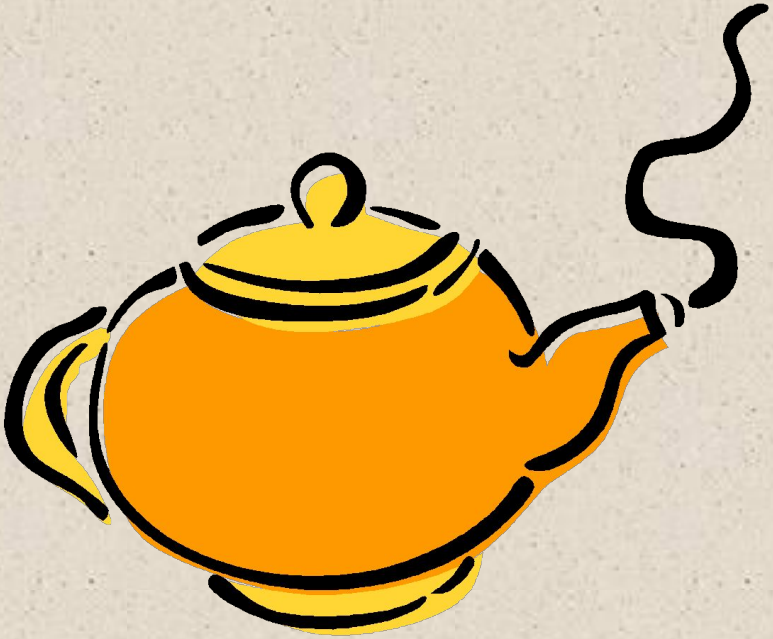

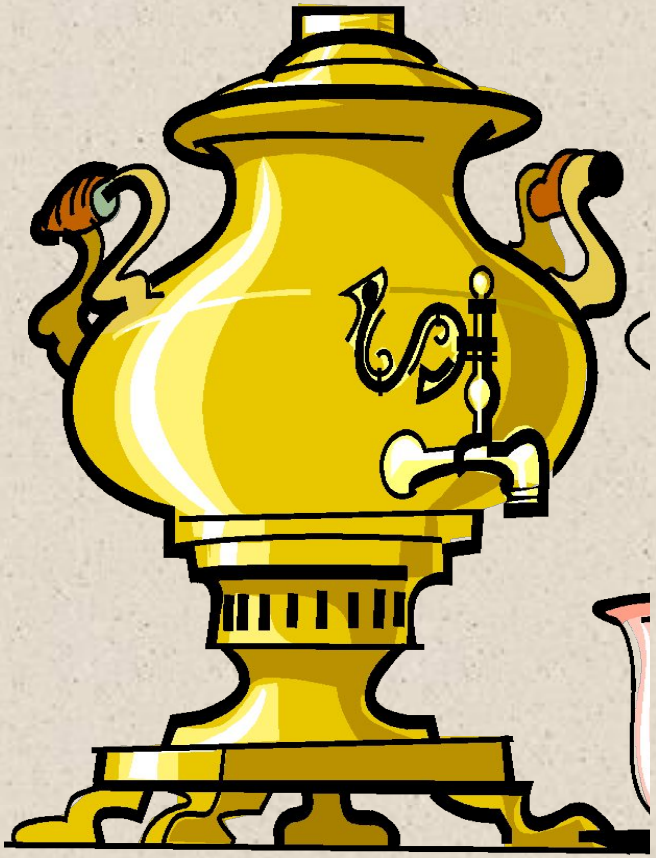

Куда войдет больше воды: в трехлитровый чайник или трехлитровый самовар?

Сколько зайцев в корзине?

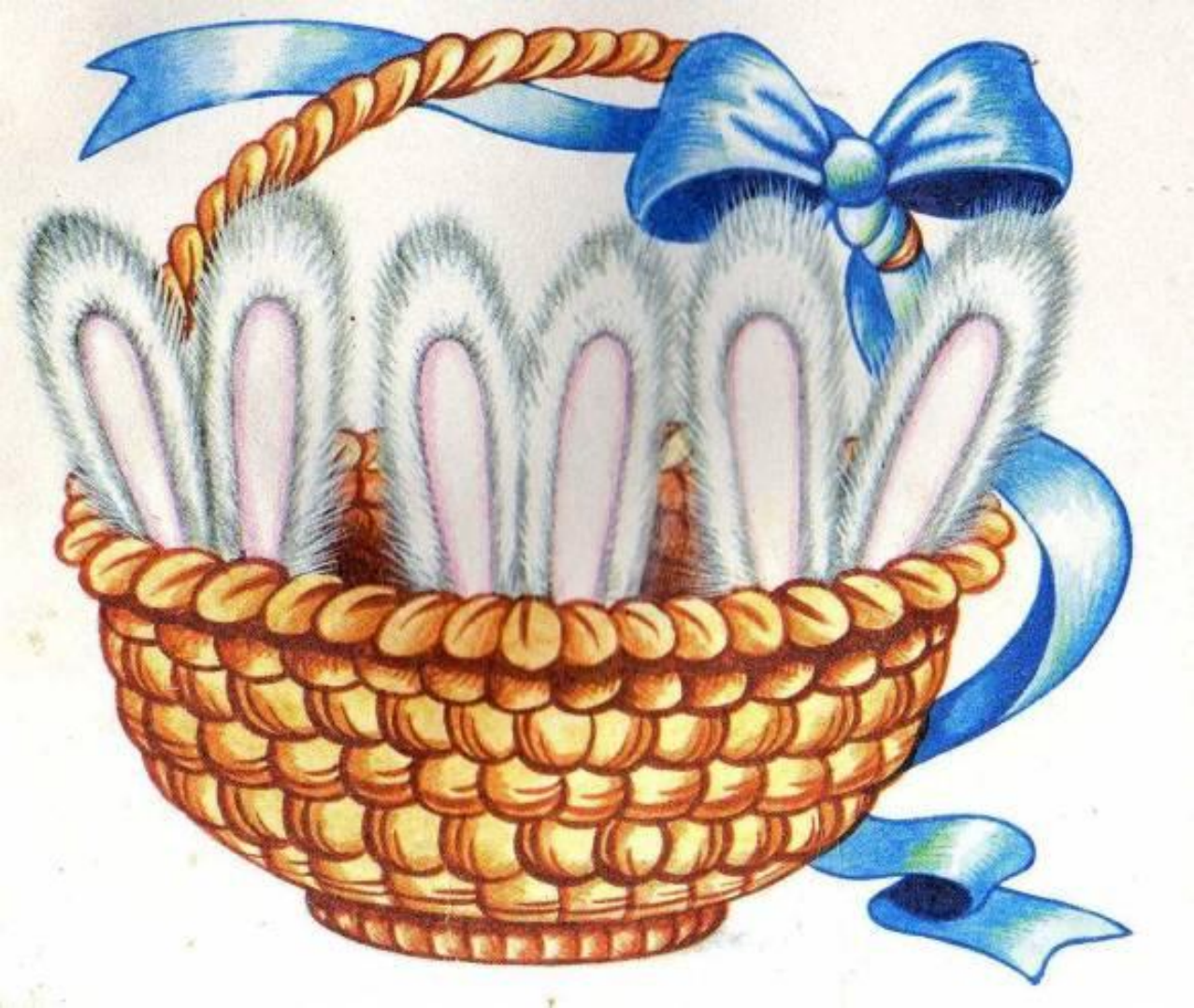

3

Составь задачу по картинке.

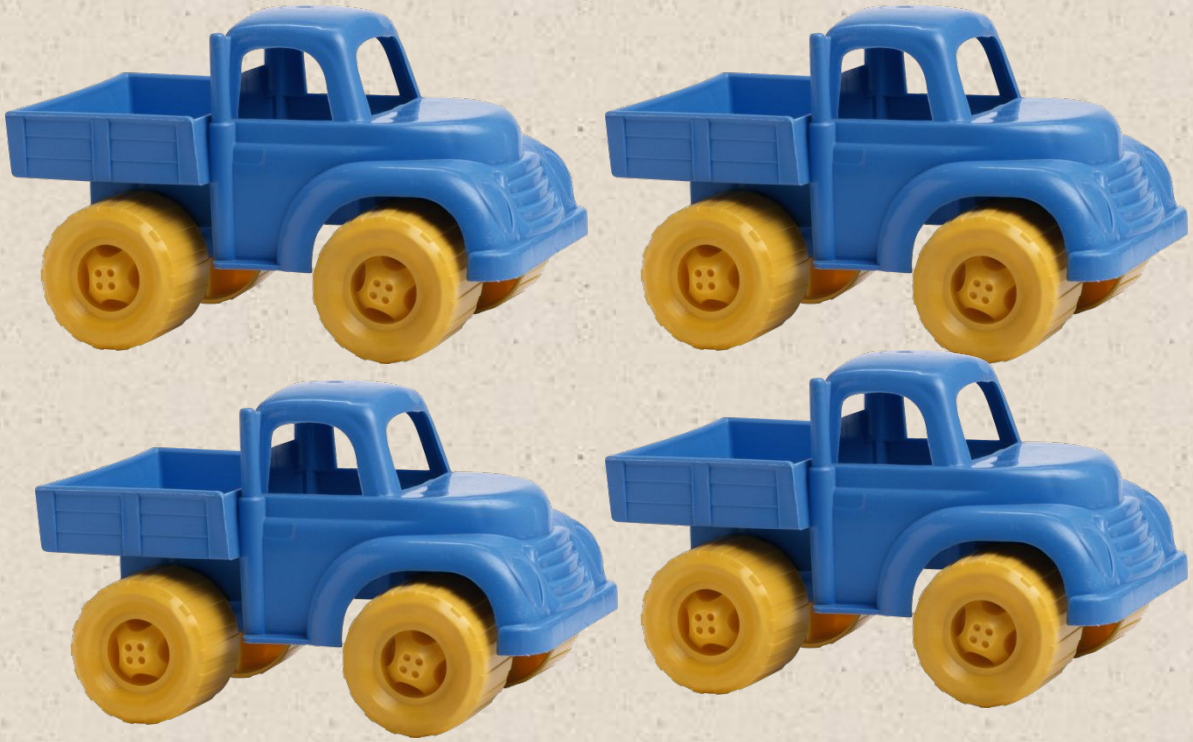

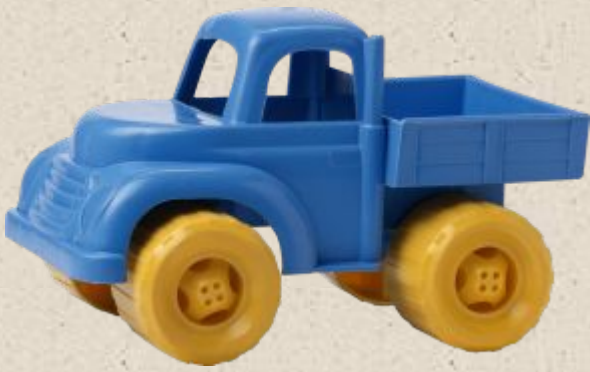

4 + 1 = 5

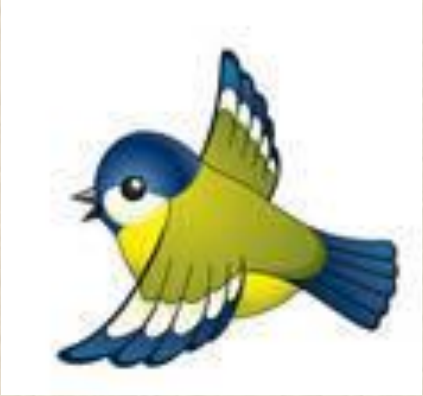

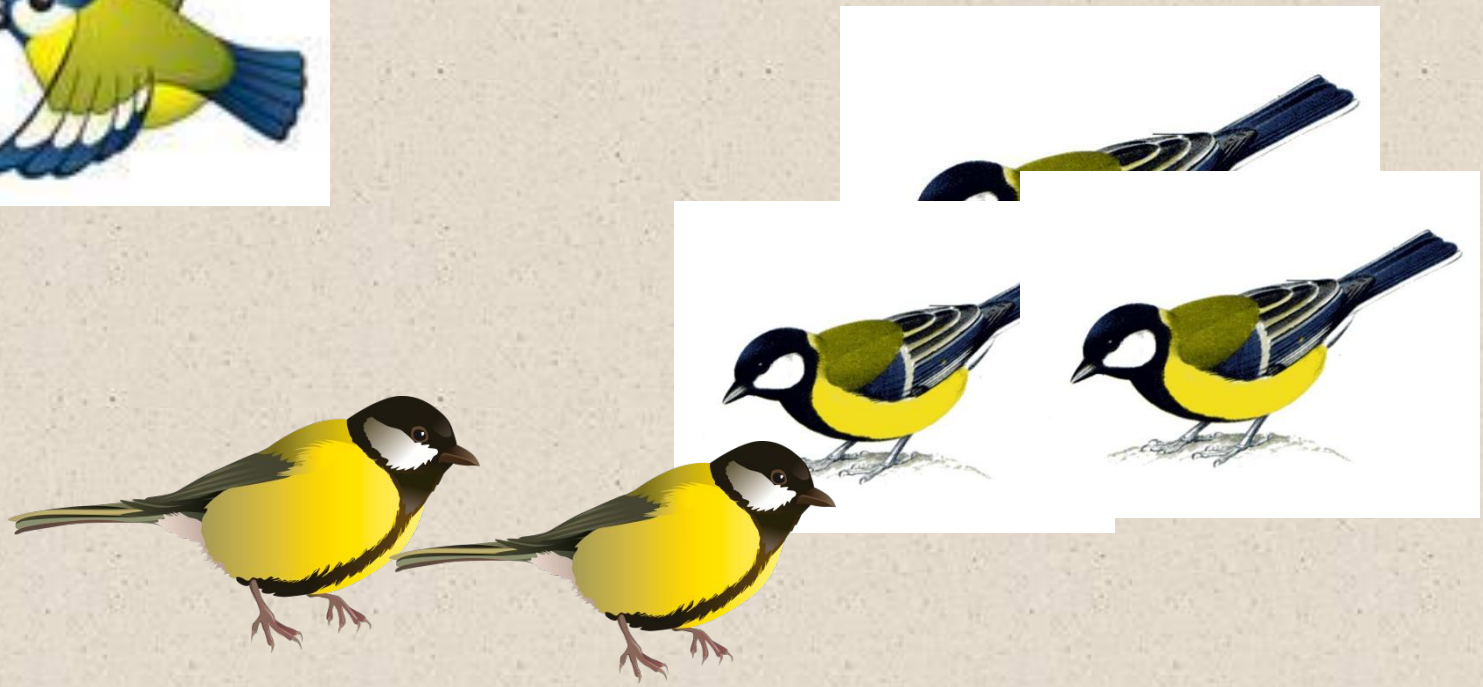

6 - 1 = 5

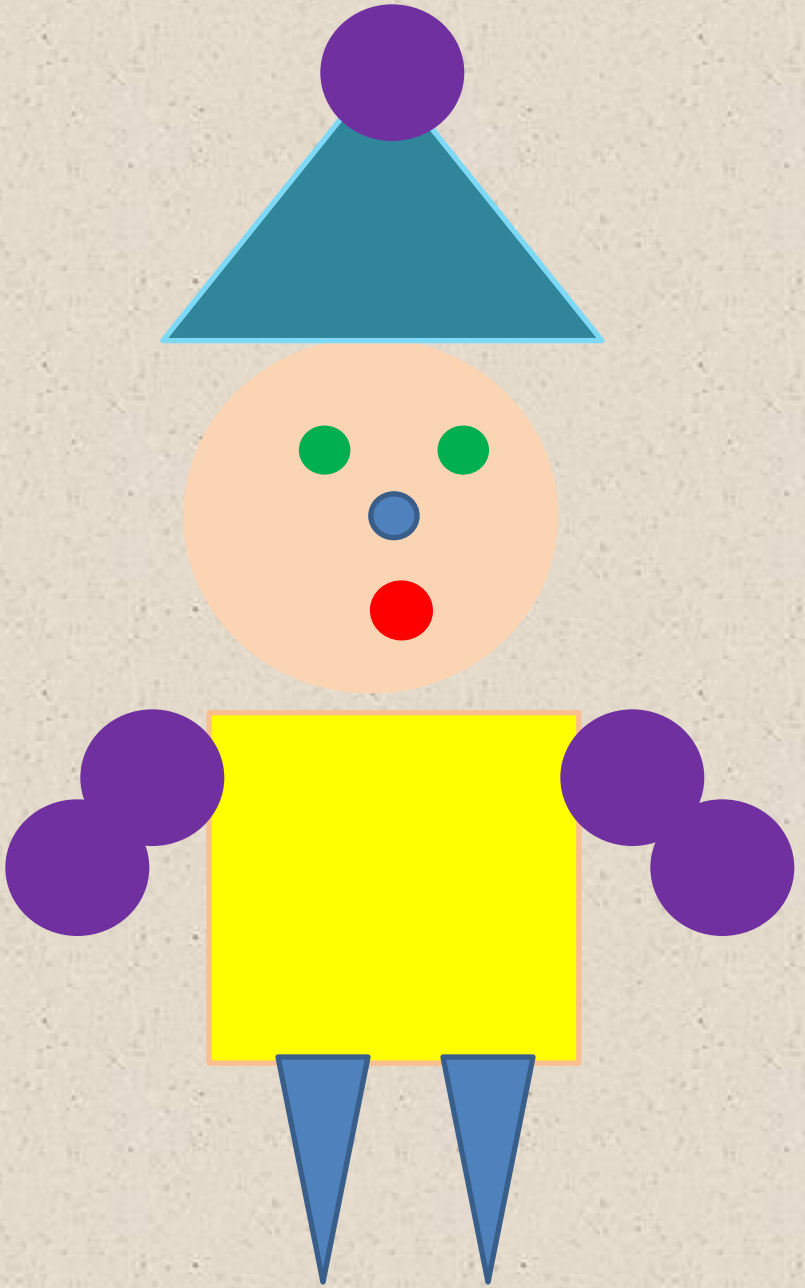

3

1

10

«Число 10. Запись числа 10»

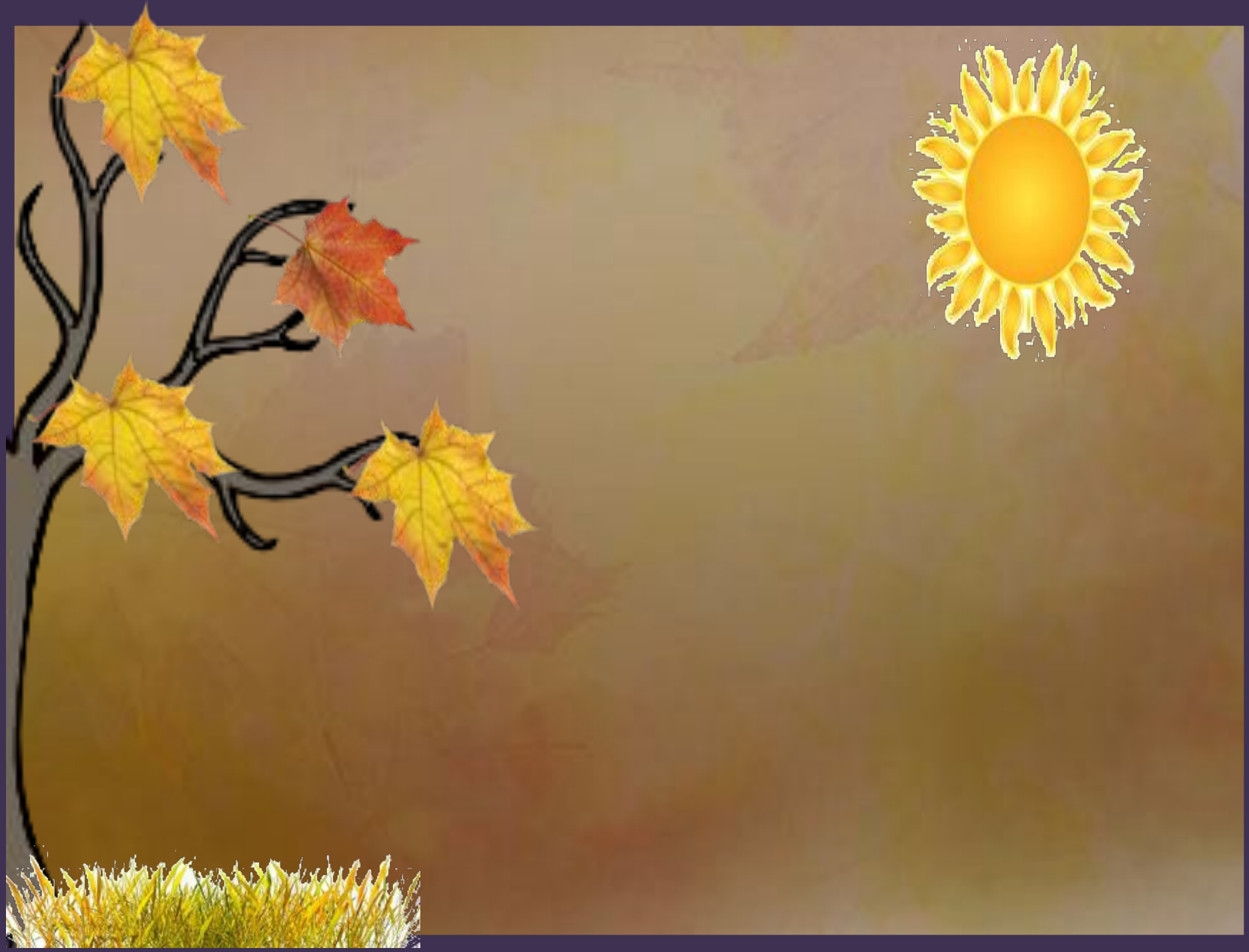

1 2 3 4 5 6 7 8 9

однозначные

10

двузначное

Ноль катился по страничке
И не значил ничего.
Рядом встала единица,
Сделав десять из него.

1 0

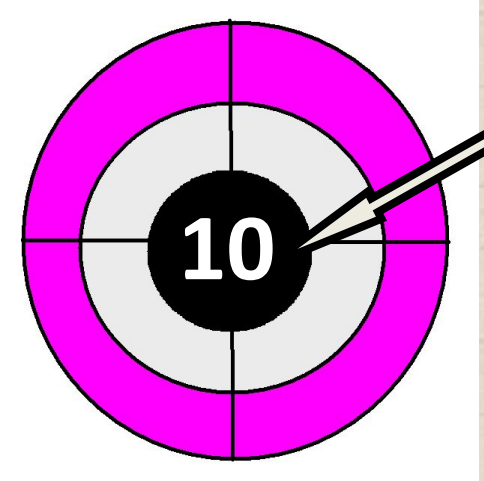
10

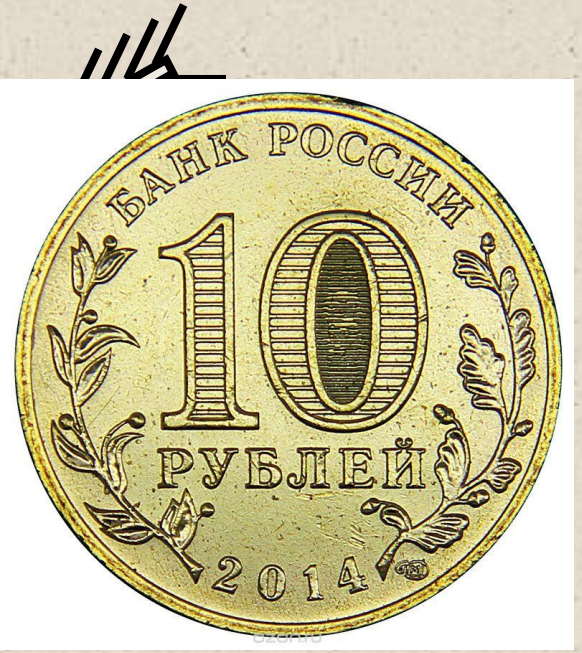
БАНК РОССИИ
10
РУБЛЕЙ
2014

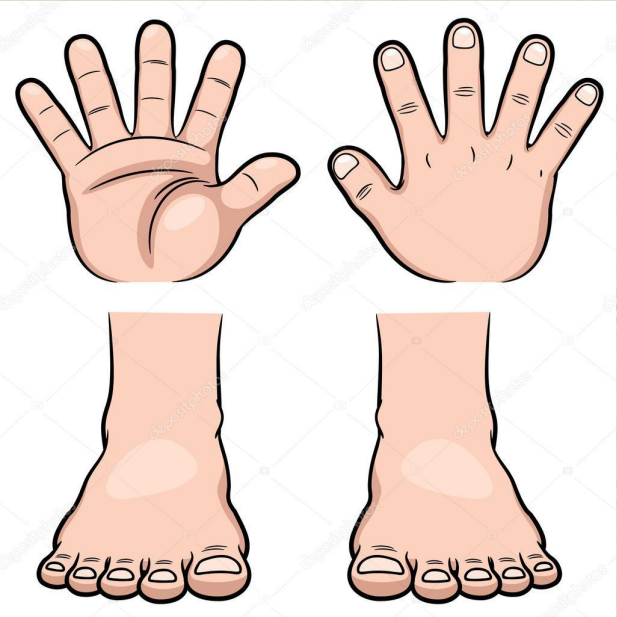

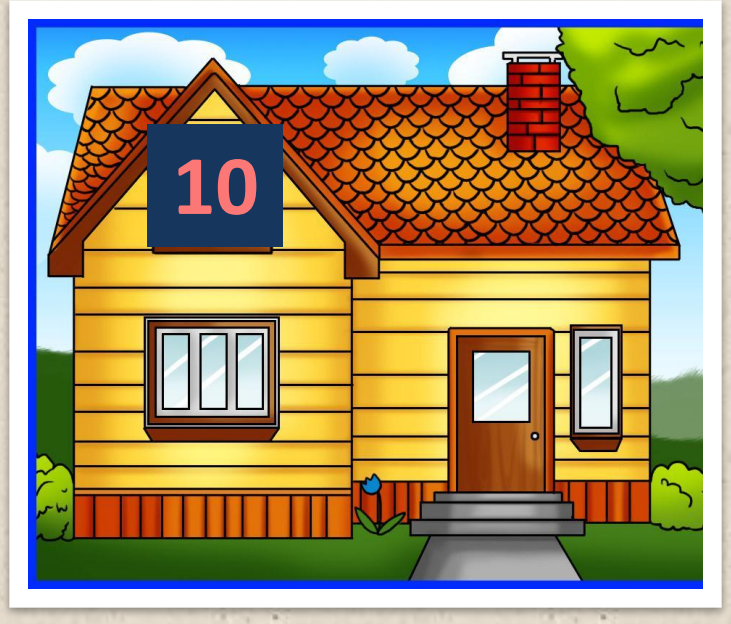
10

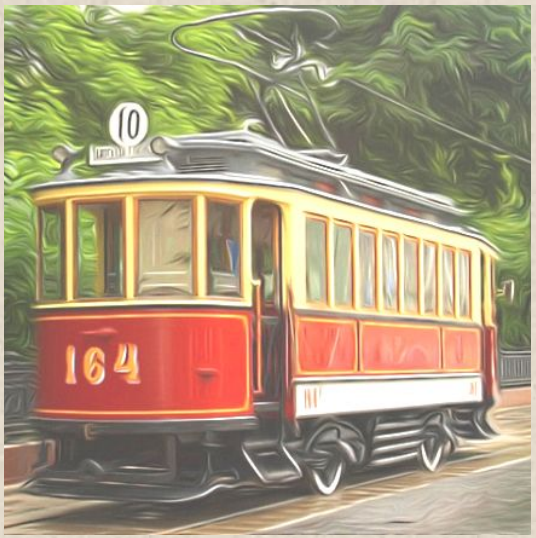
10
164

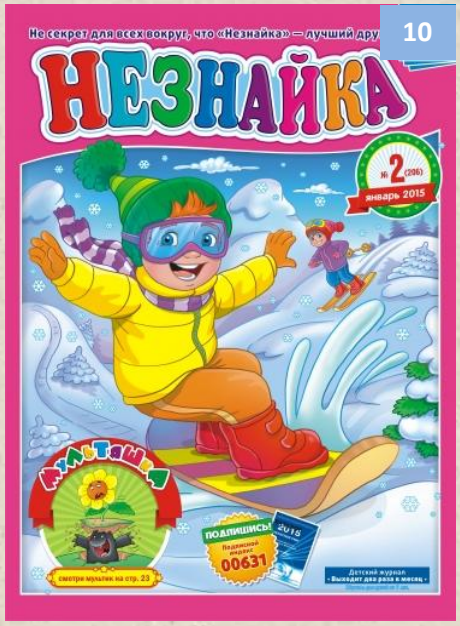
10
Не секрет для всех вокруг, что «Незнайка» — лучший дру
НЕЗНАЙКА
№ 2 (206)
январь 2015
ПОДПИШИСЬ!
2015
00631
смотри мультик на стр. 23
Детский журнал
Выходит два раза в месяц

Работа по учебнику

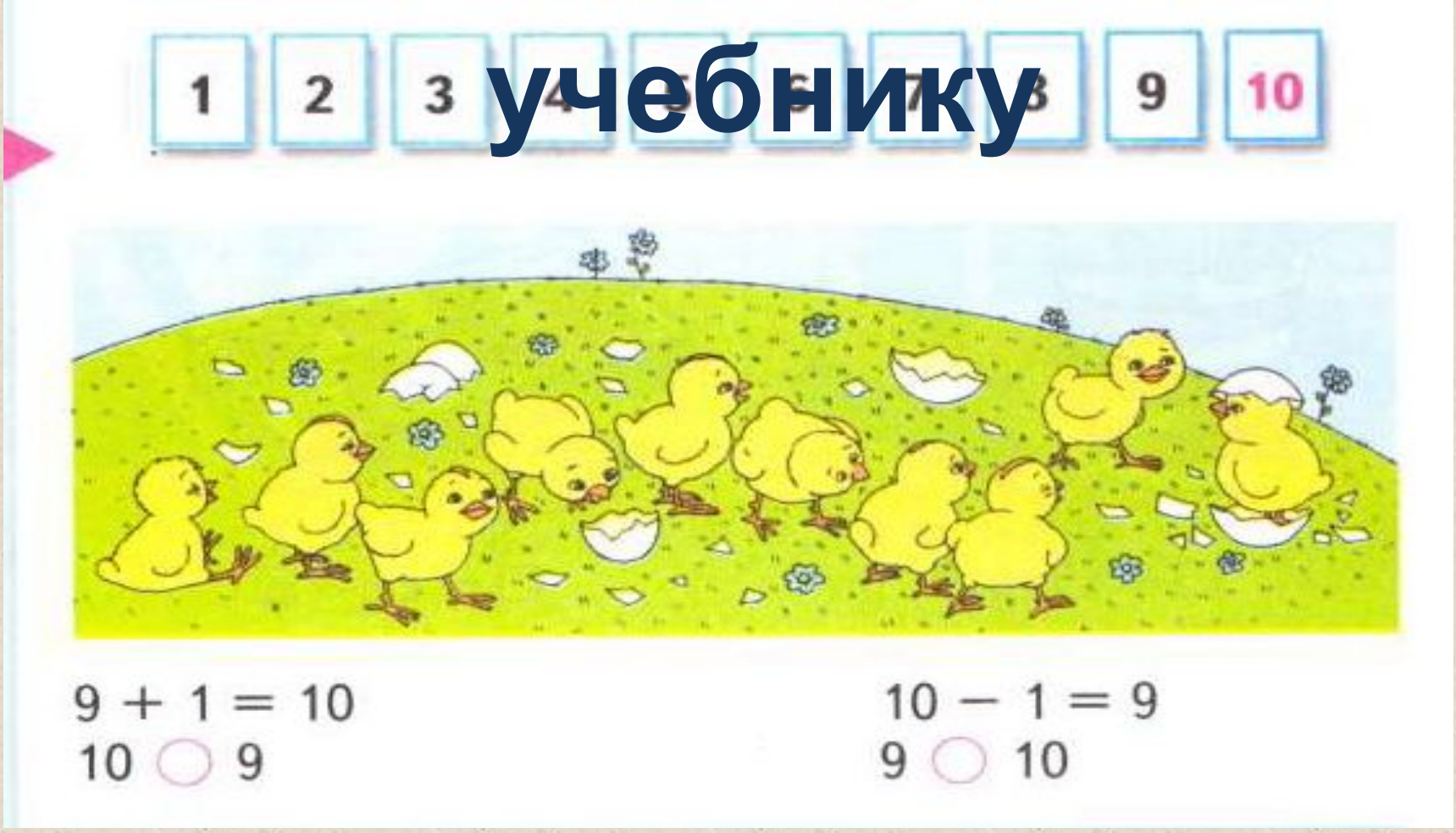

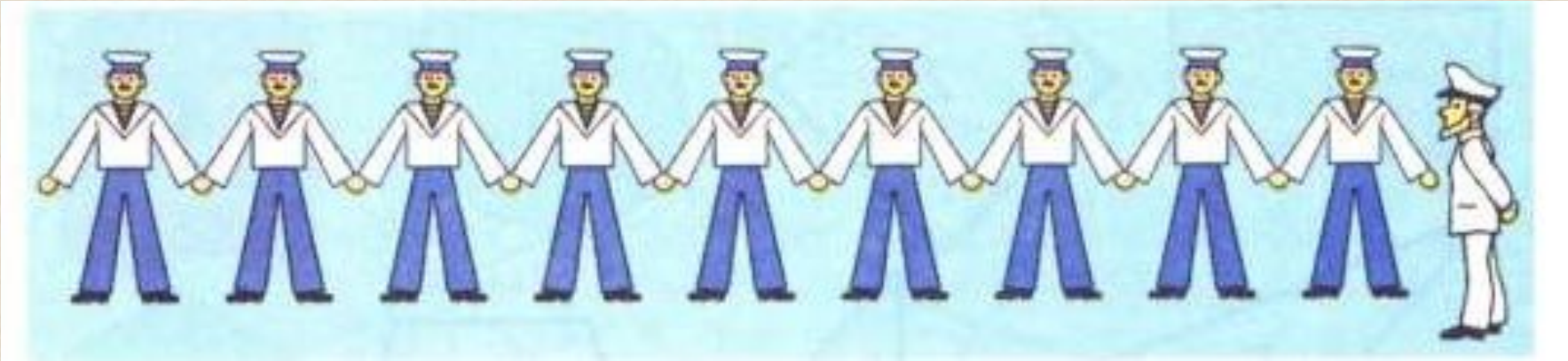

9 + 1 = 10

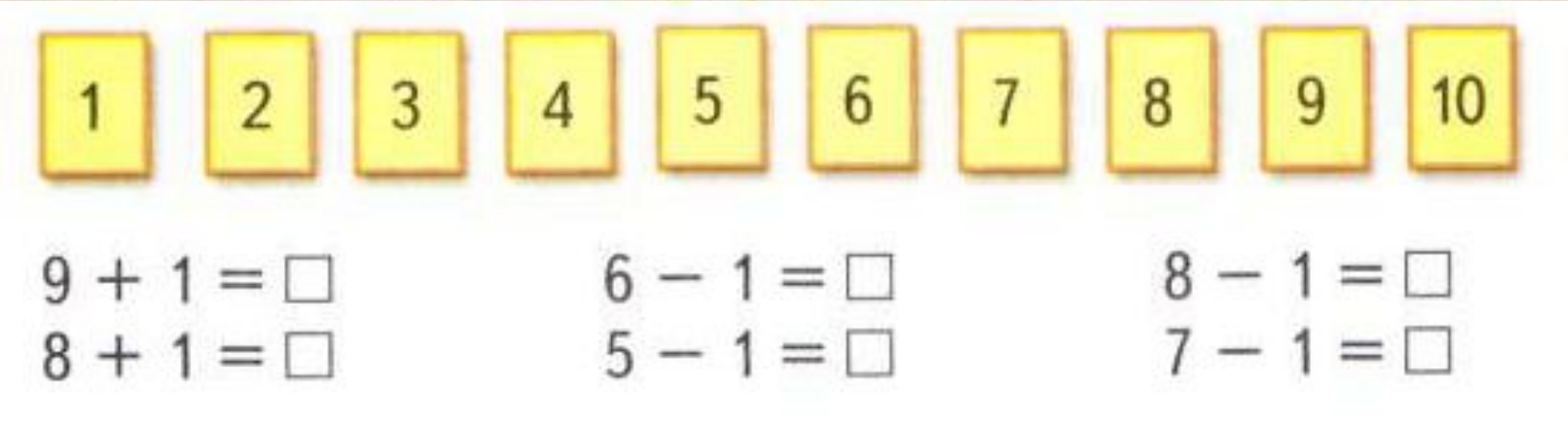

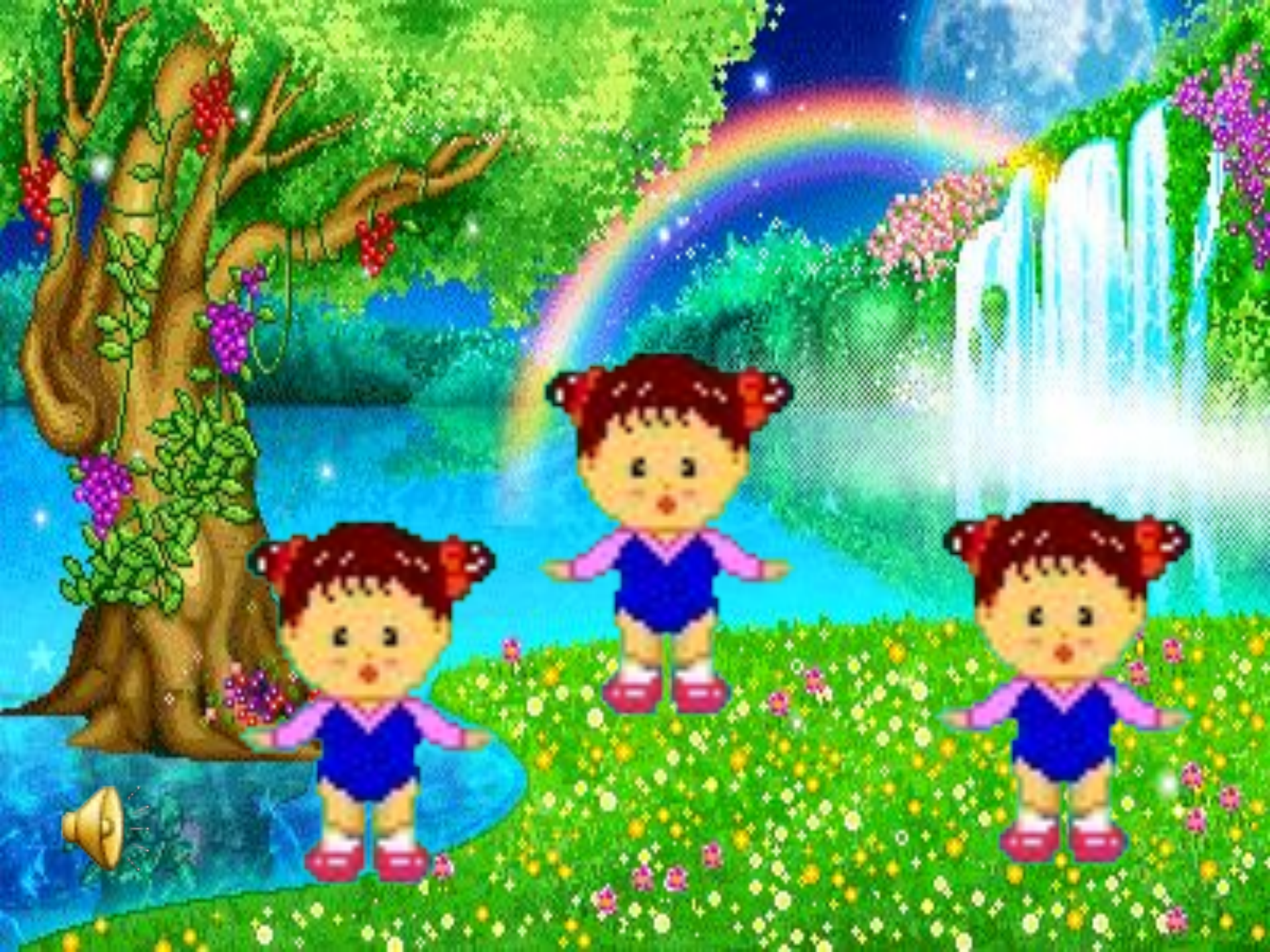

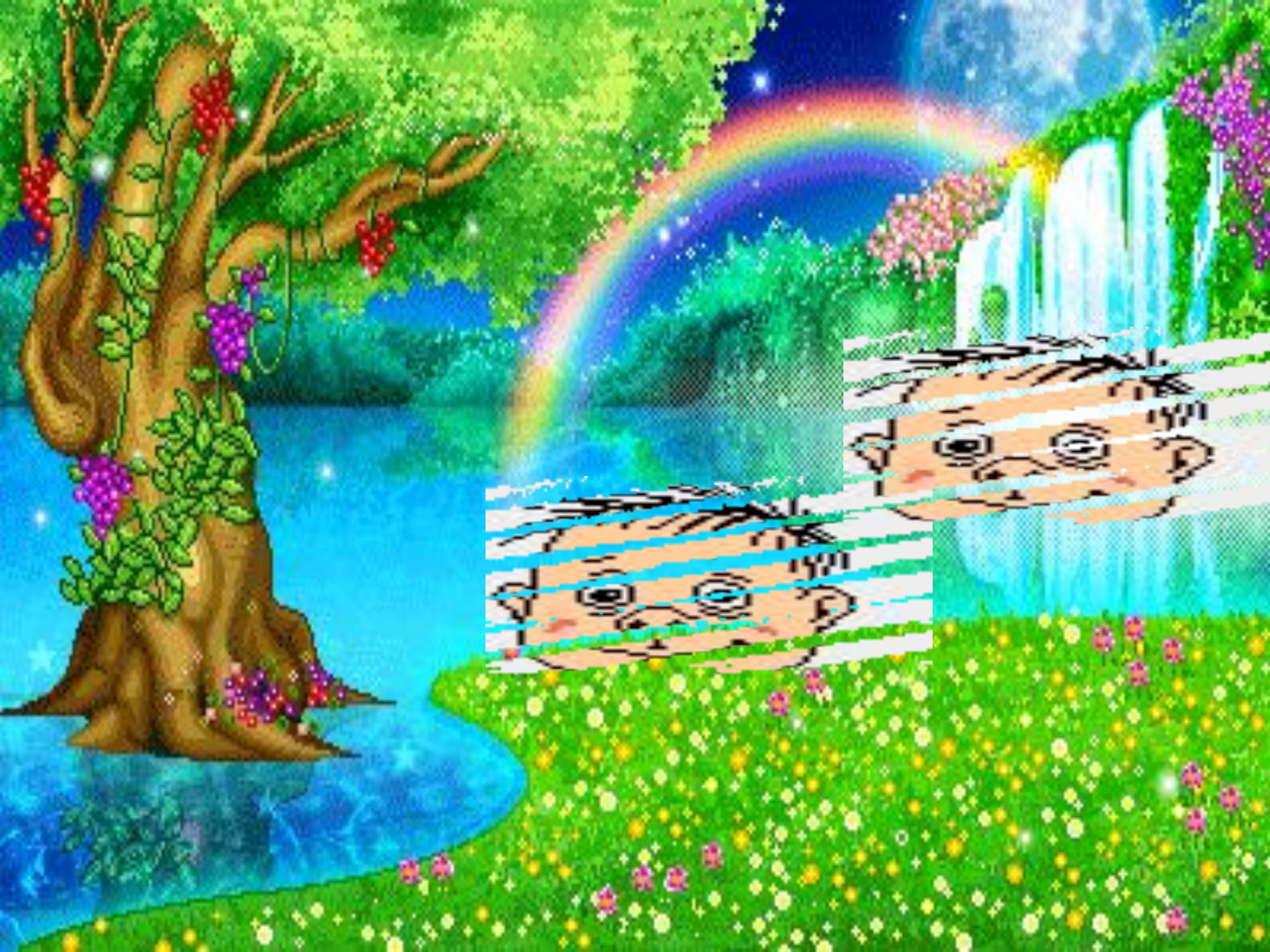

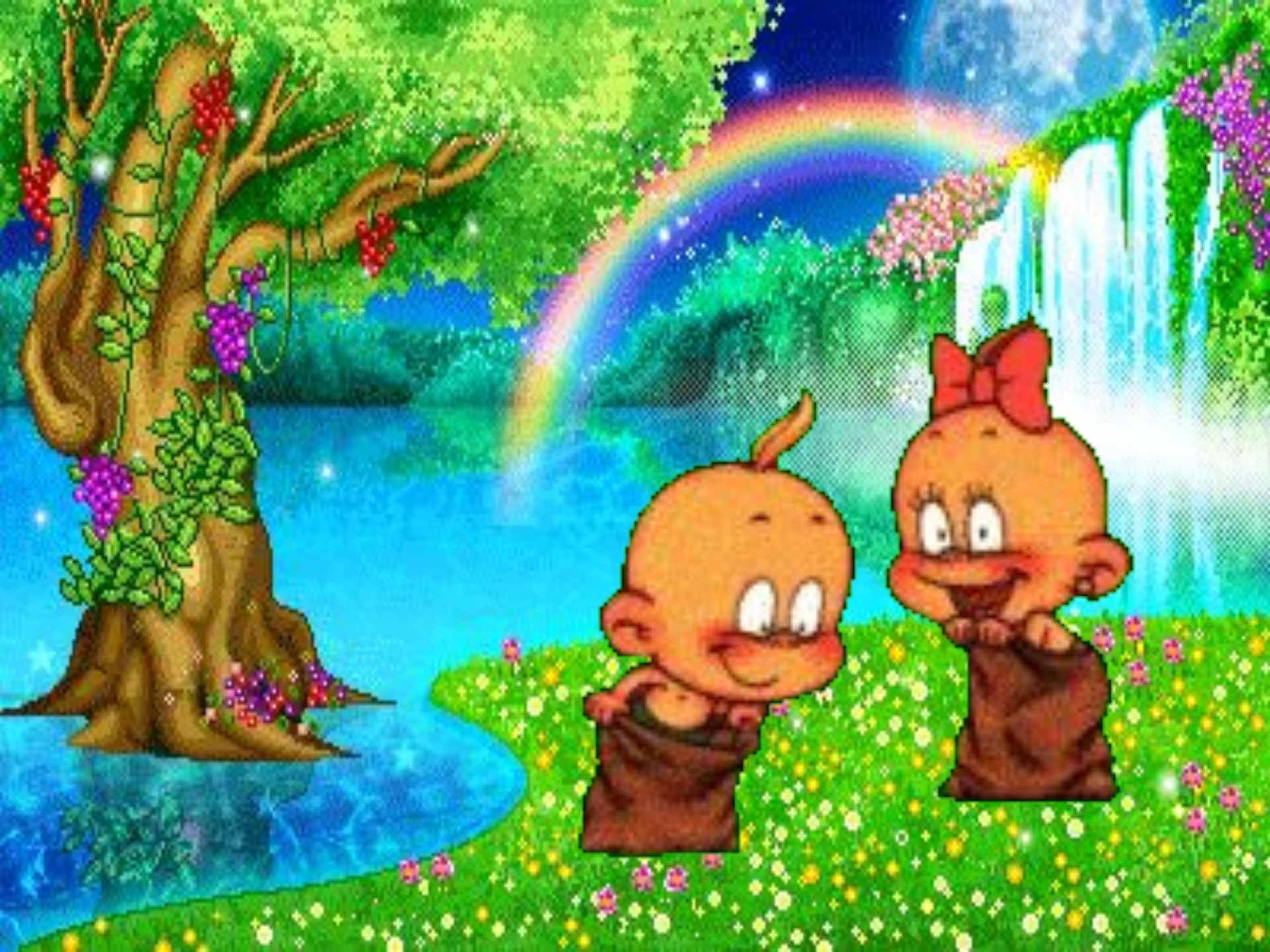

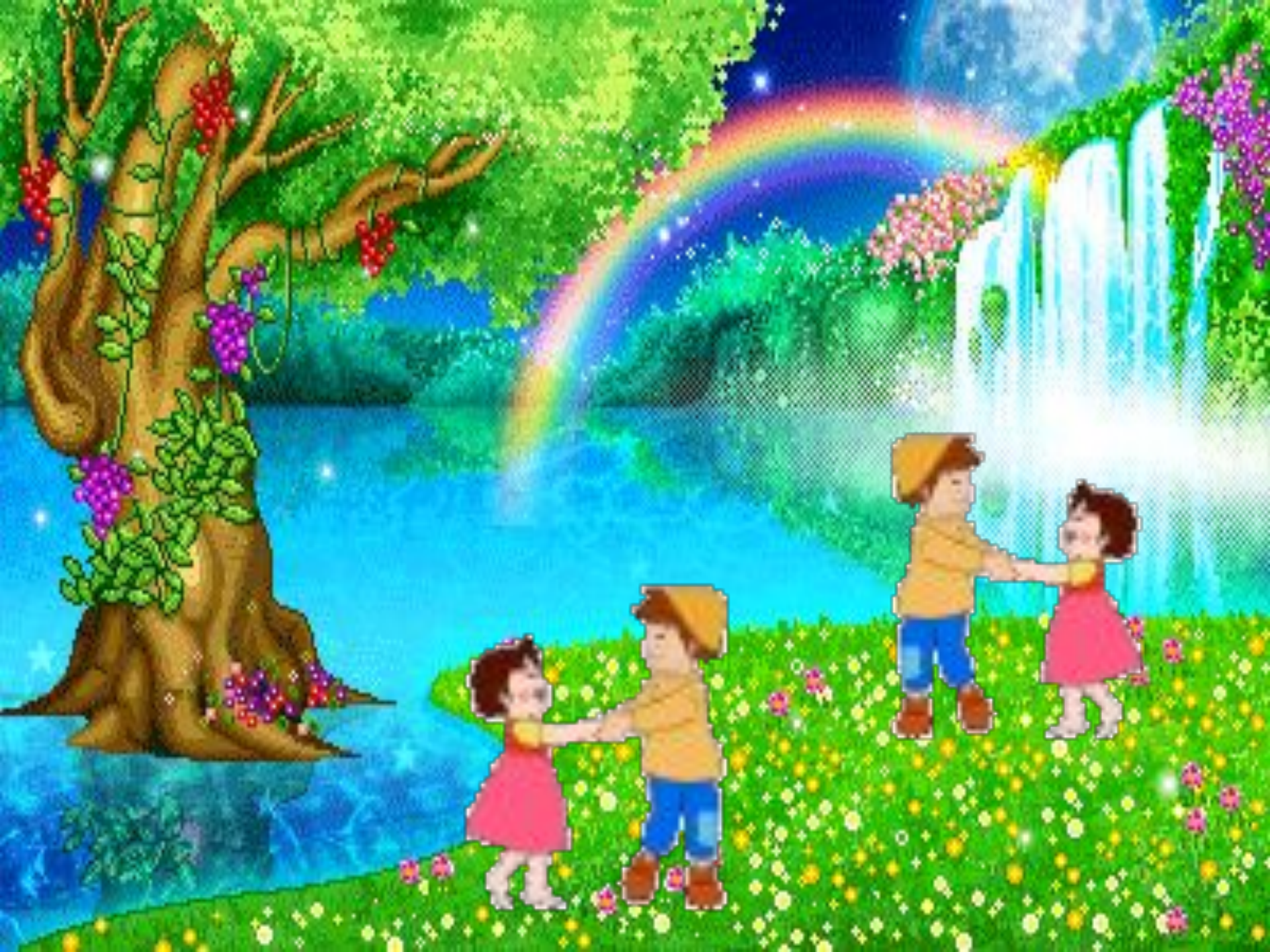

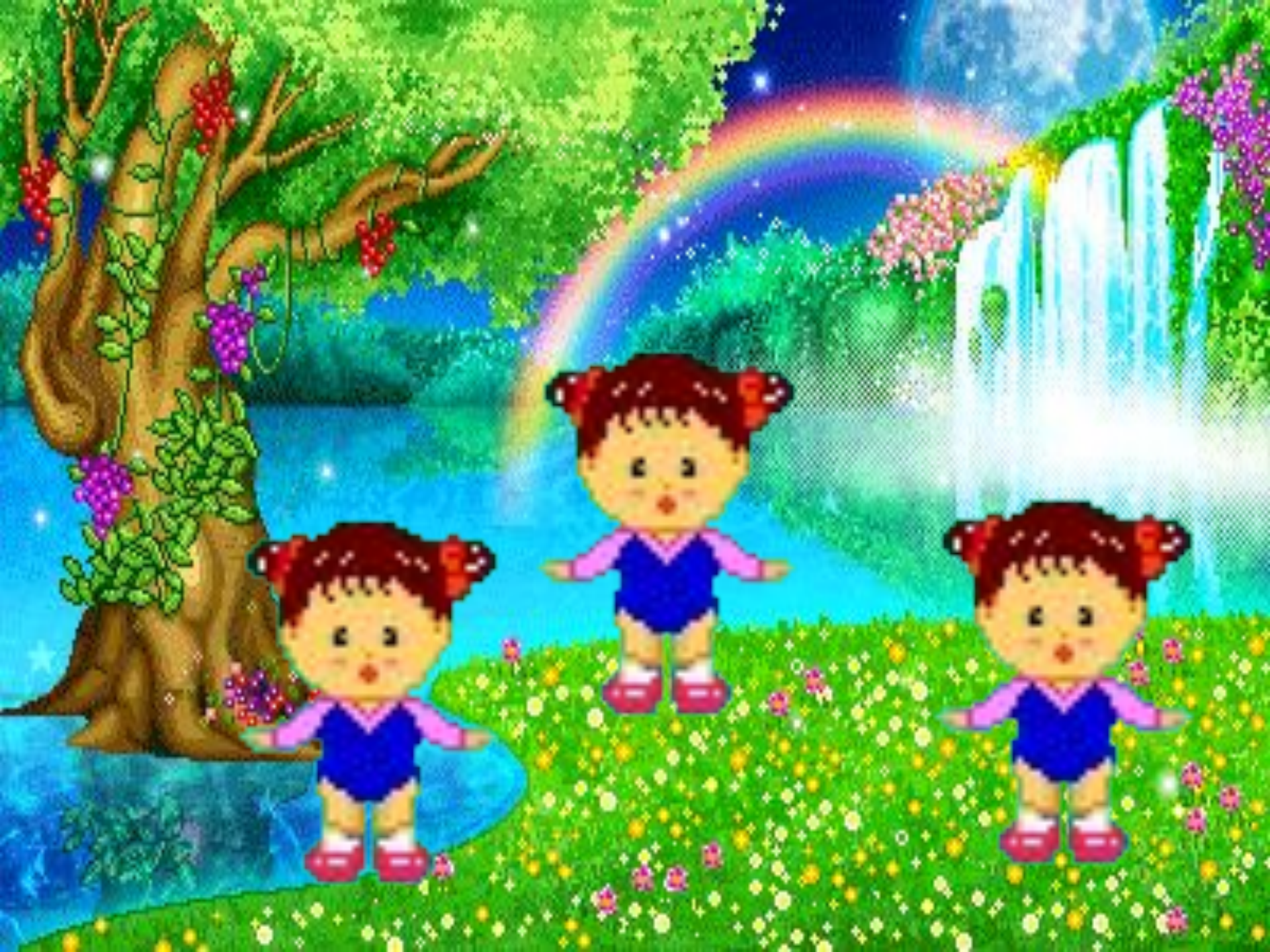

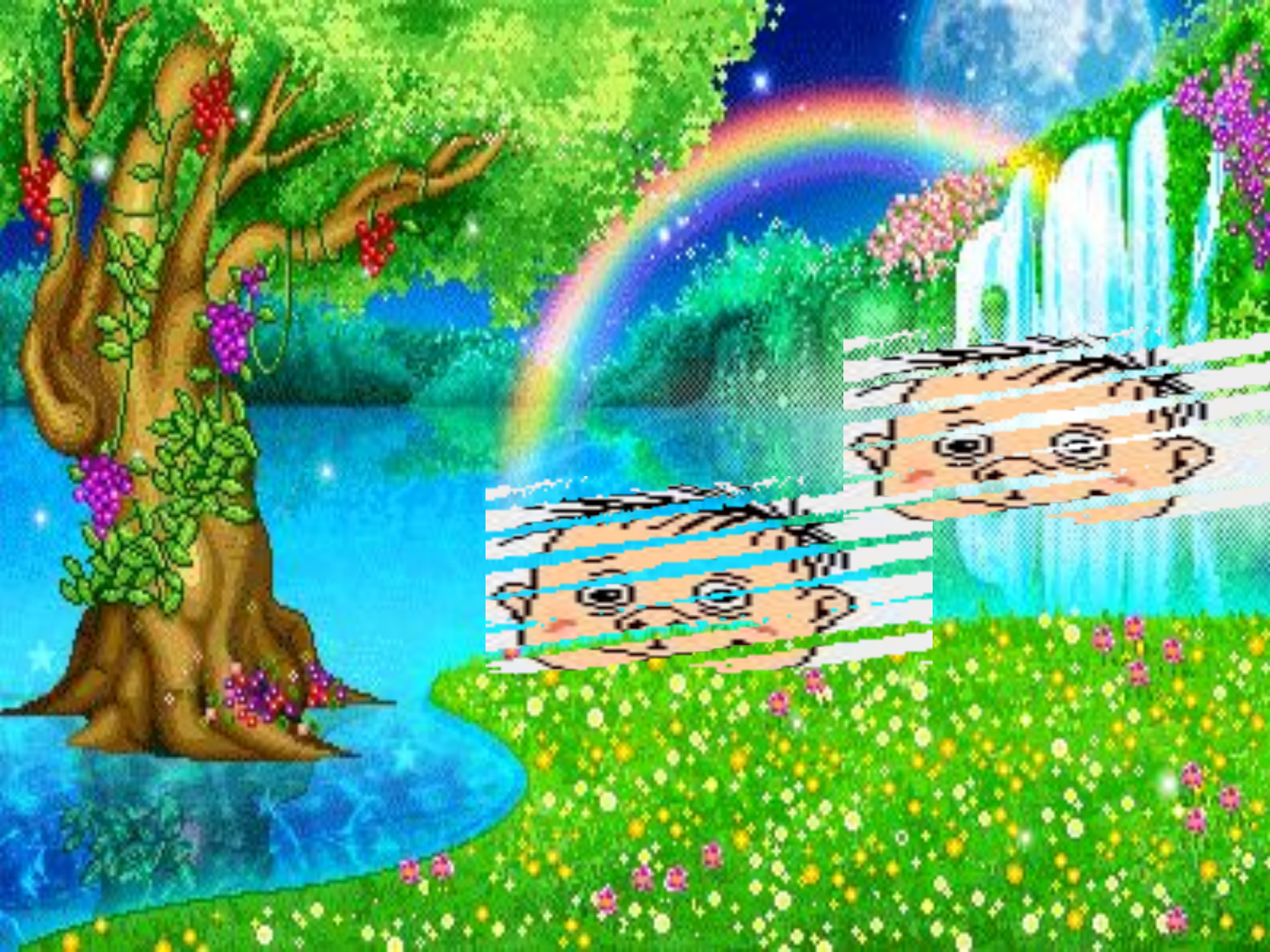

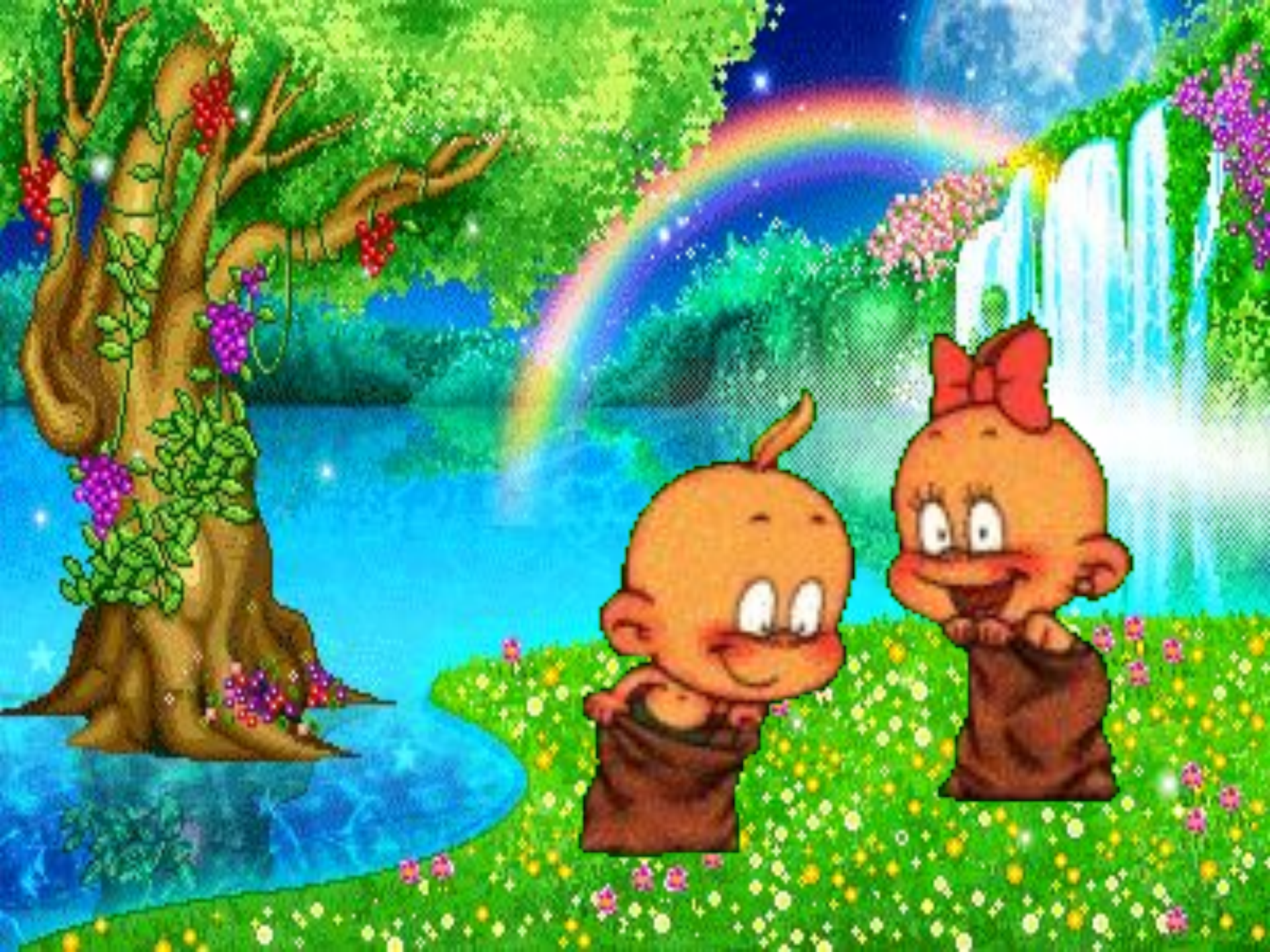

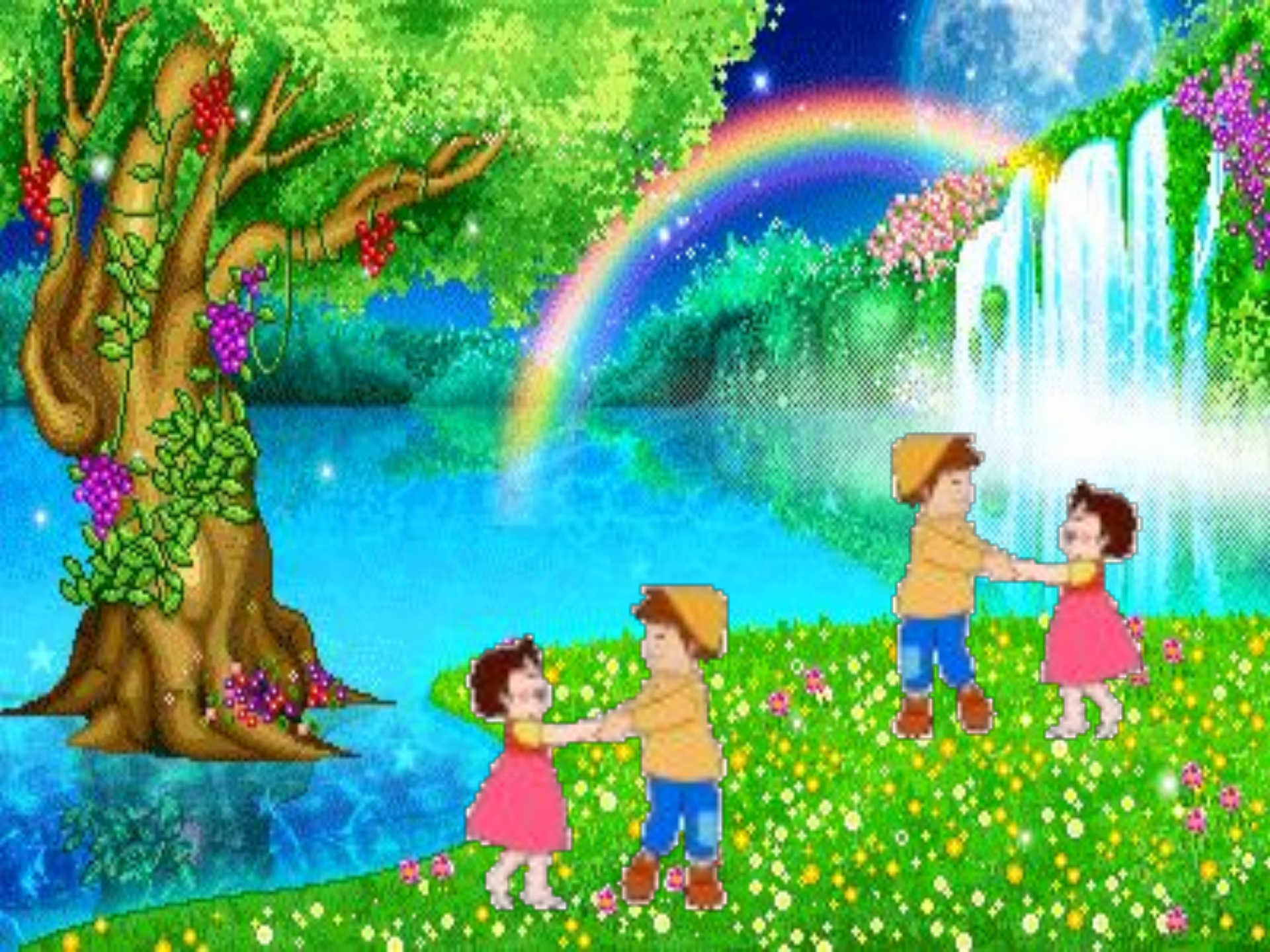

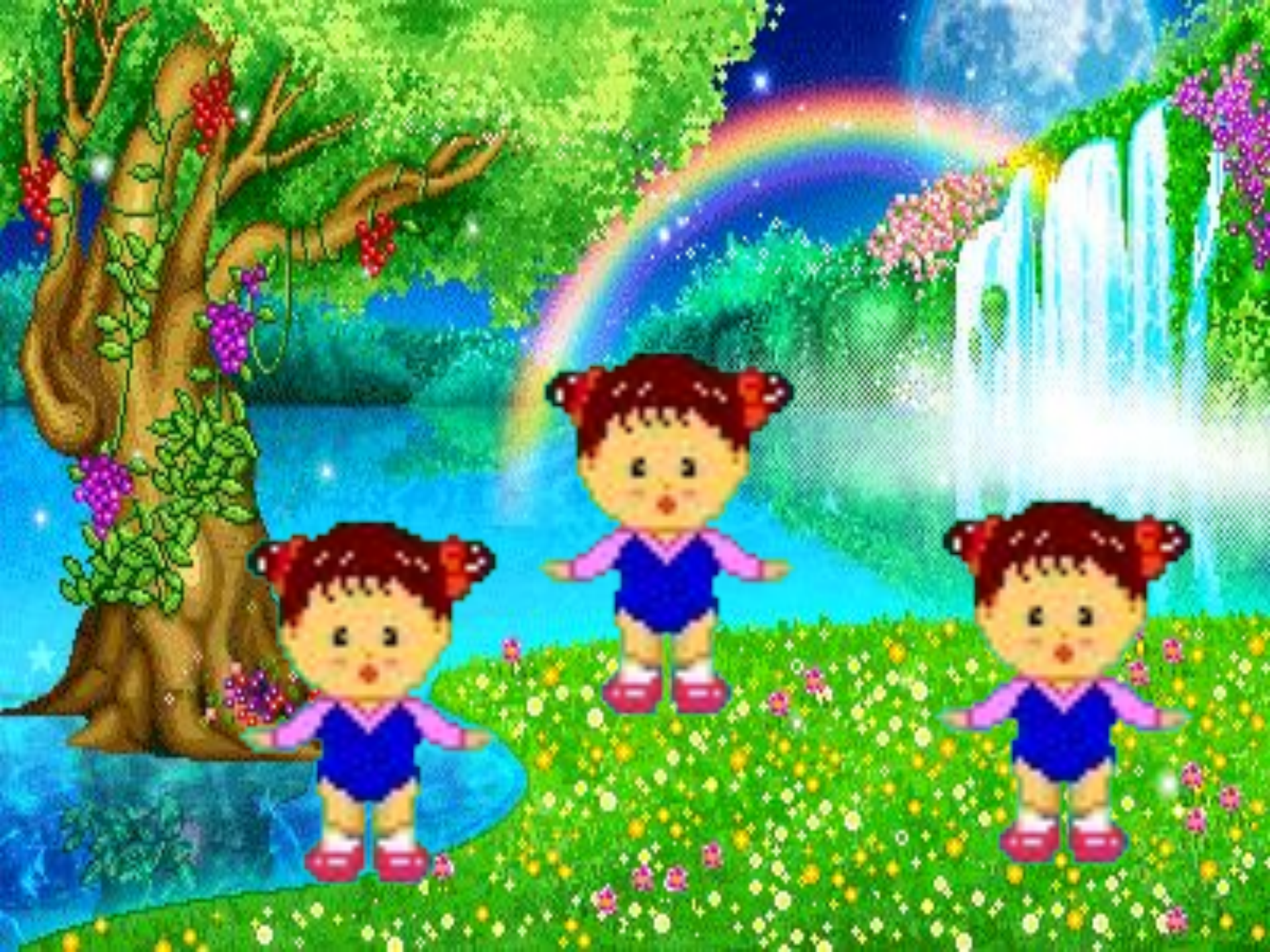

1	2	3	4	5	6	7	8	9	1	0

10

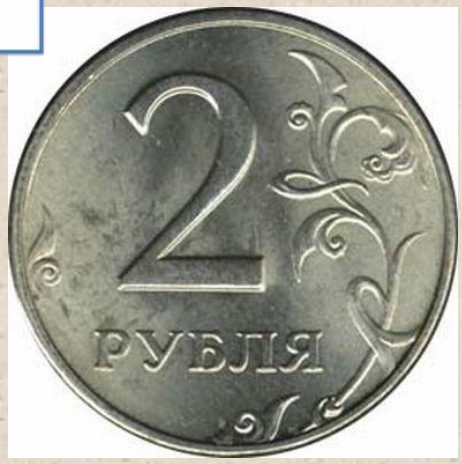

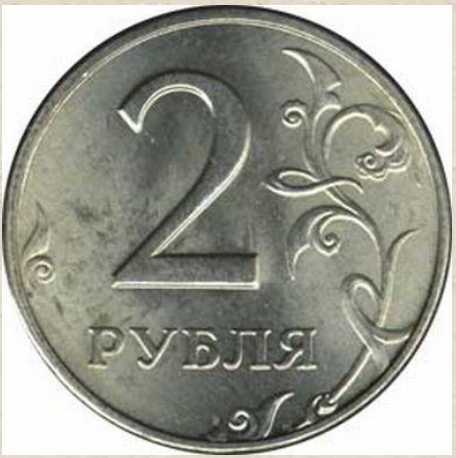

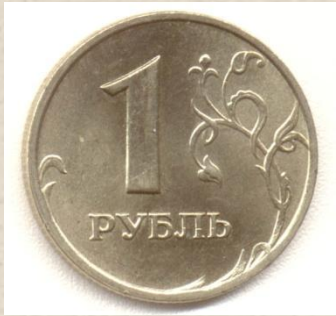

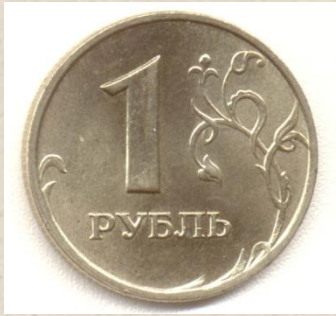

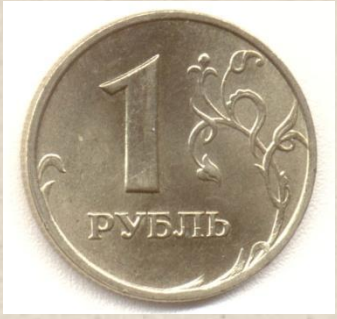

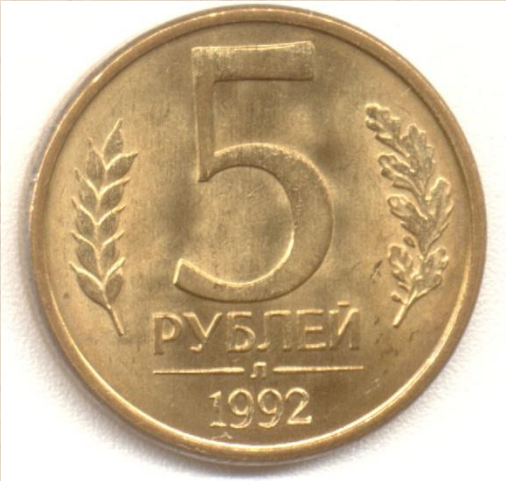

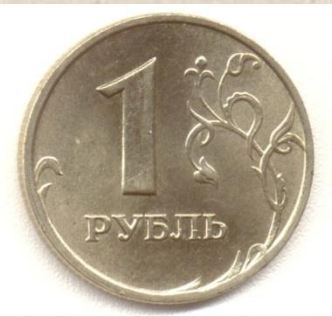

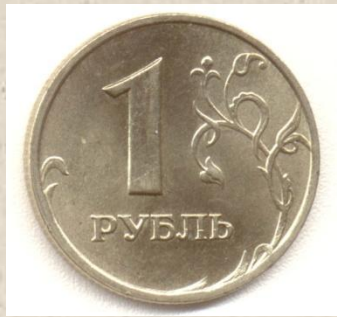

Как можно набрать 10 рублей монетами?

РАБОТА В ТЕТРАДИ

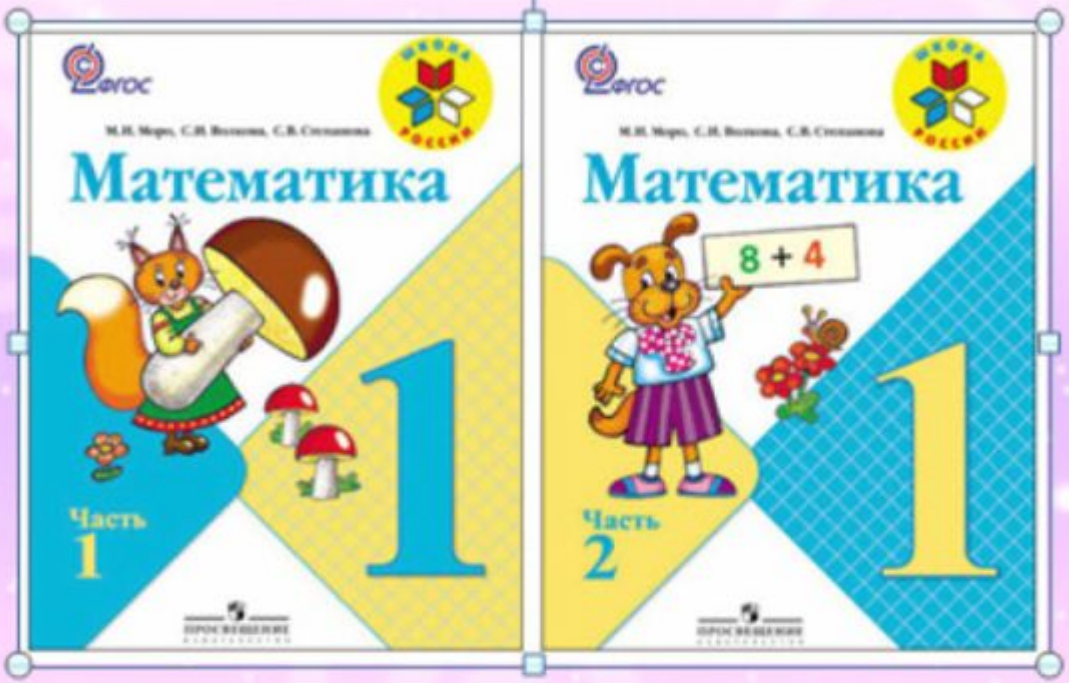

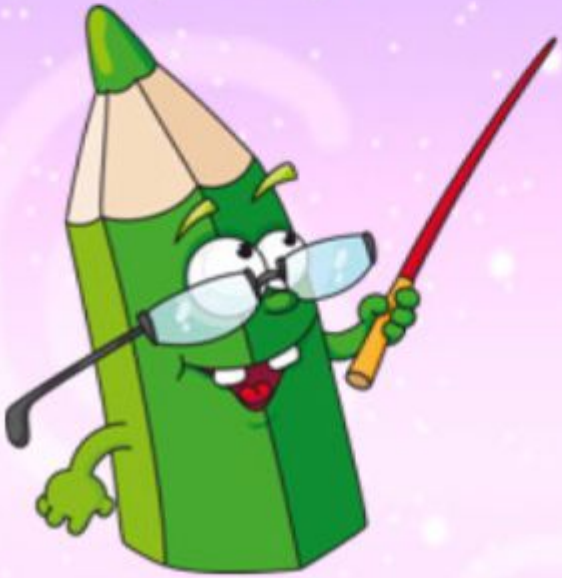

Стр. 23

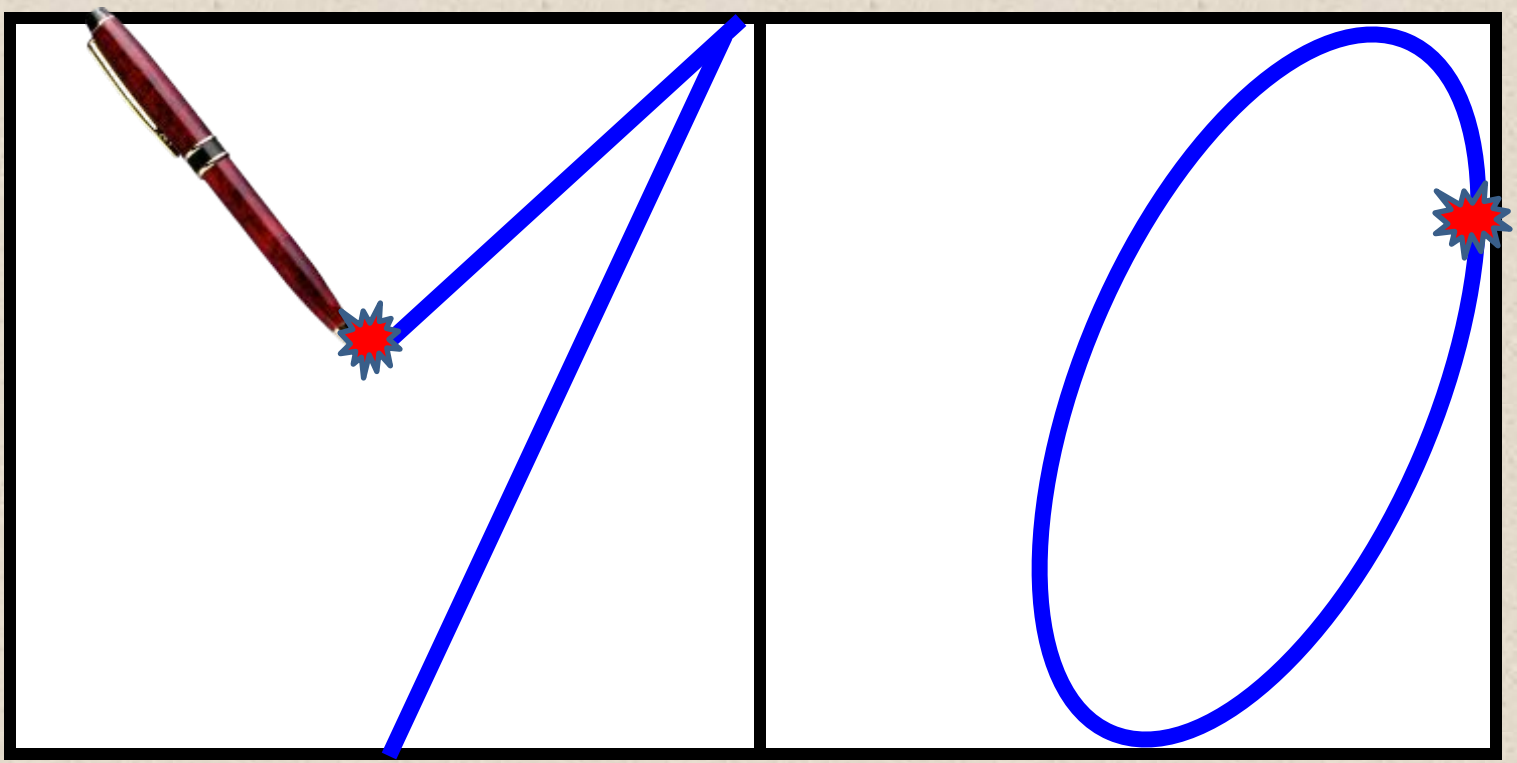

1 2 3 4 5 6 7 8 9 10

8 9 7 5 6 4 3 2

Если на карточке пример с ответом 3, раскрась её красным цветом, если 2 — синим.

4 − 2	4 − 1	1 + 1	2 + 1
1 + 2	5 − 3	5 − 2	3 − 1

10

1 0, 1 0, 1 0, 1 0, 1 0,

1, 2, 3, 4, , 6, , 8, 9, .

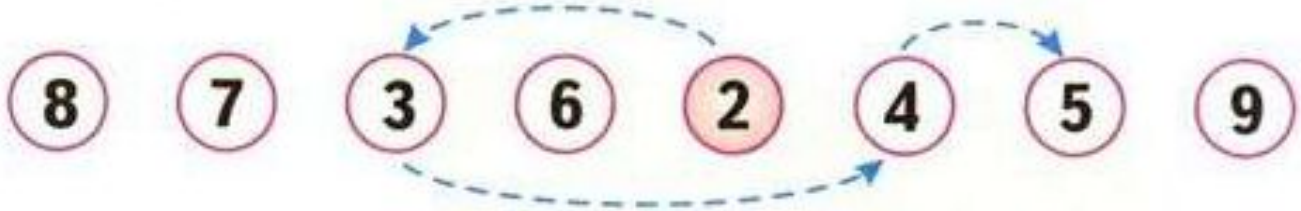

- Обведи и раскрась на каждой строке столько фигур, сколько указано цифрой.

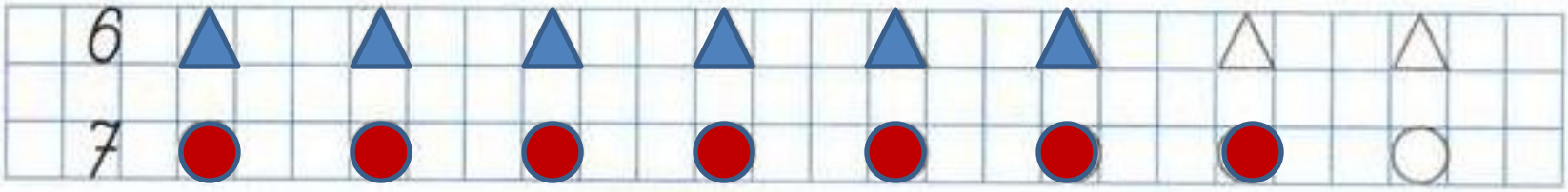

- Какие числа закрыты карточками? Запиши.

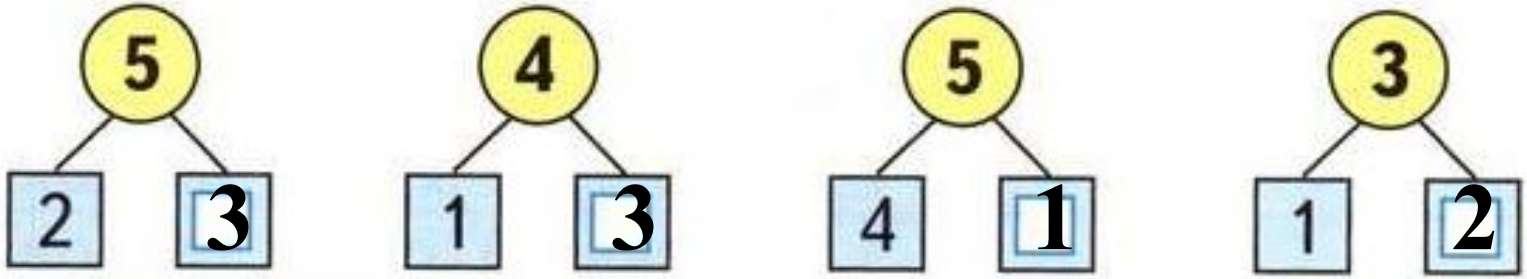

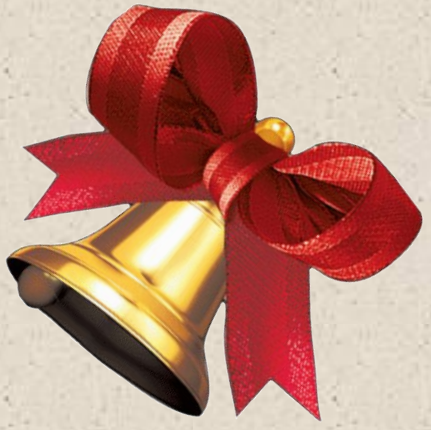

Спасибо за урок!

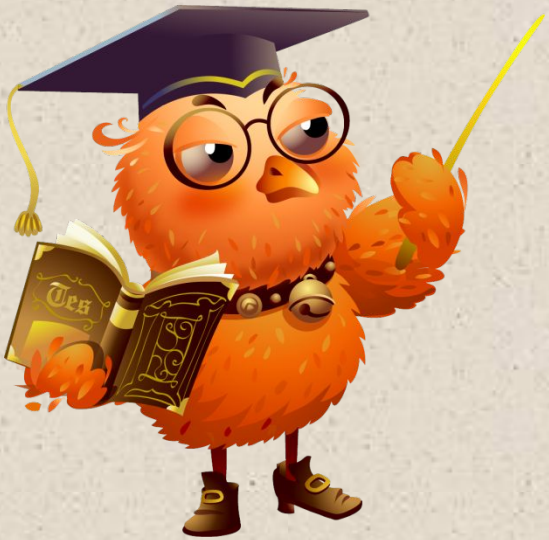