«Счет до 10»

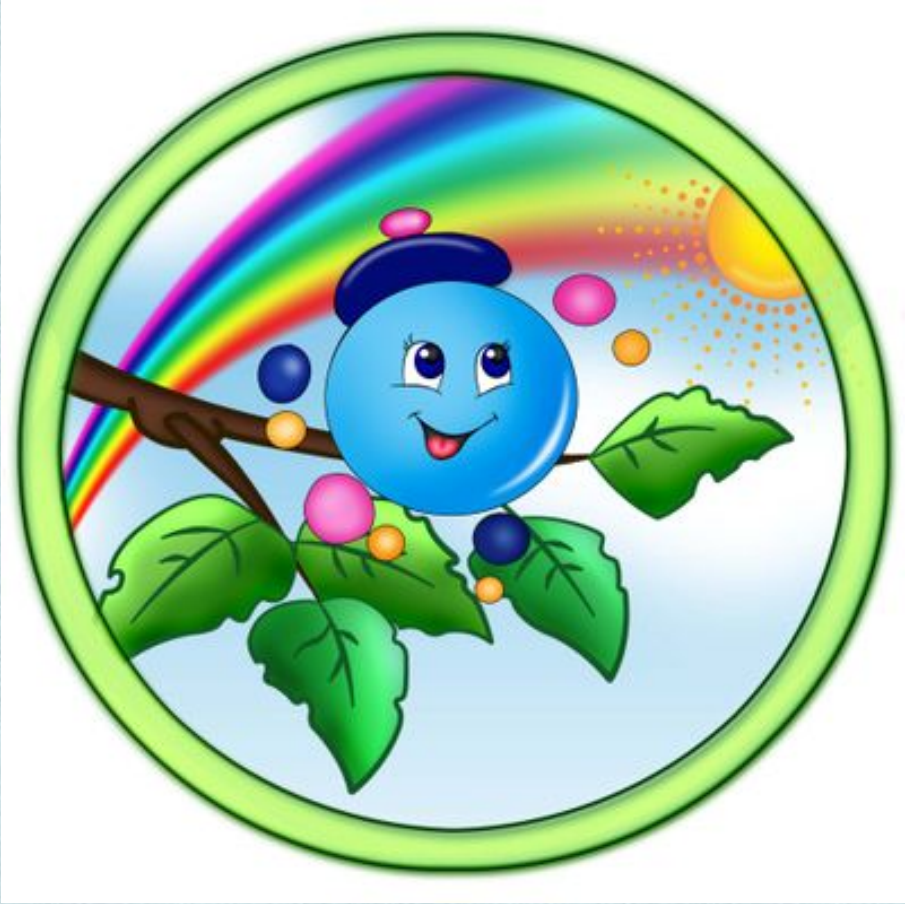

http://linda6035.ucoz.ru/

Помоги Зайчихе сосчитать своих зайчат

1. У Зайчихи было 10 зайчат. Сосчитай их всех от 1 до 10 и обратно.

2. От 9 до 3

1 2 3 4 5 6 7 8 9 10

http://linda6035.ucoz.ru/

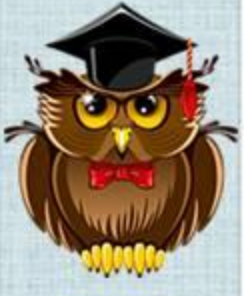

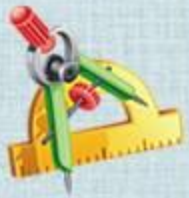

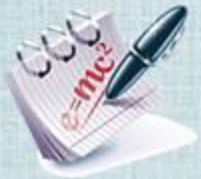

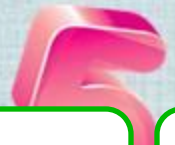

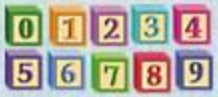

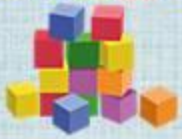

Какое число стоит ПОСЛЕ

3

10 2 8 1 7 6 5 3 9 4

http://linda6035.ucoz.ru/

Разложи цифры на соответствующие ей картинки

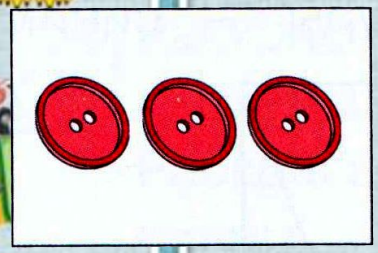
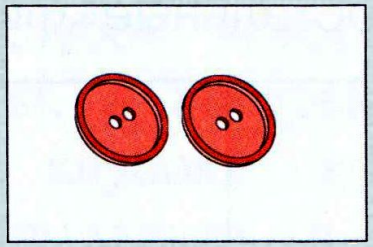
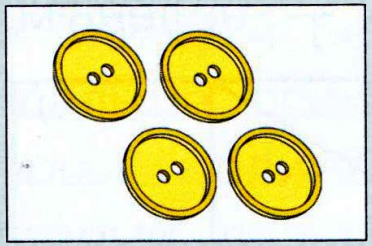
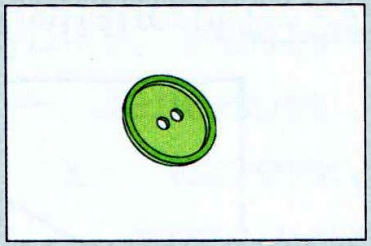

2 6 8 3 1 4 9

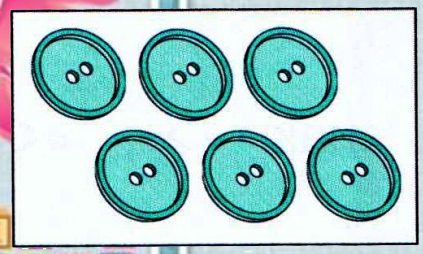
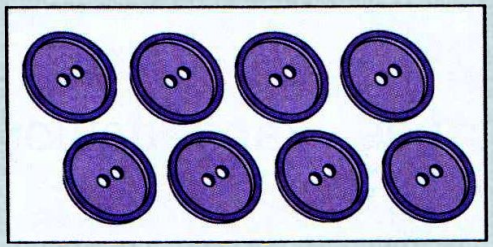
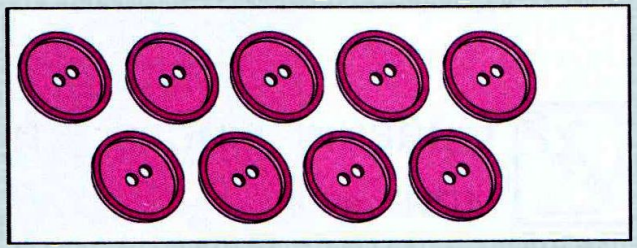

http://linda6035.ucoz.ru/

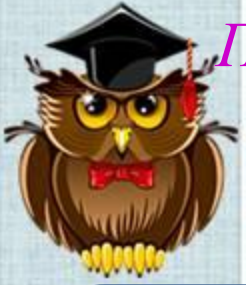

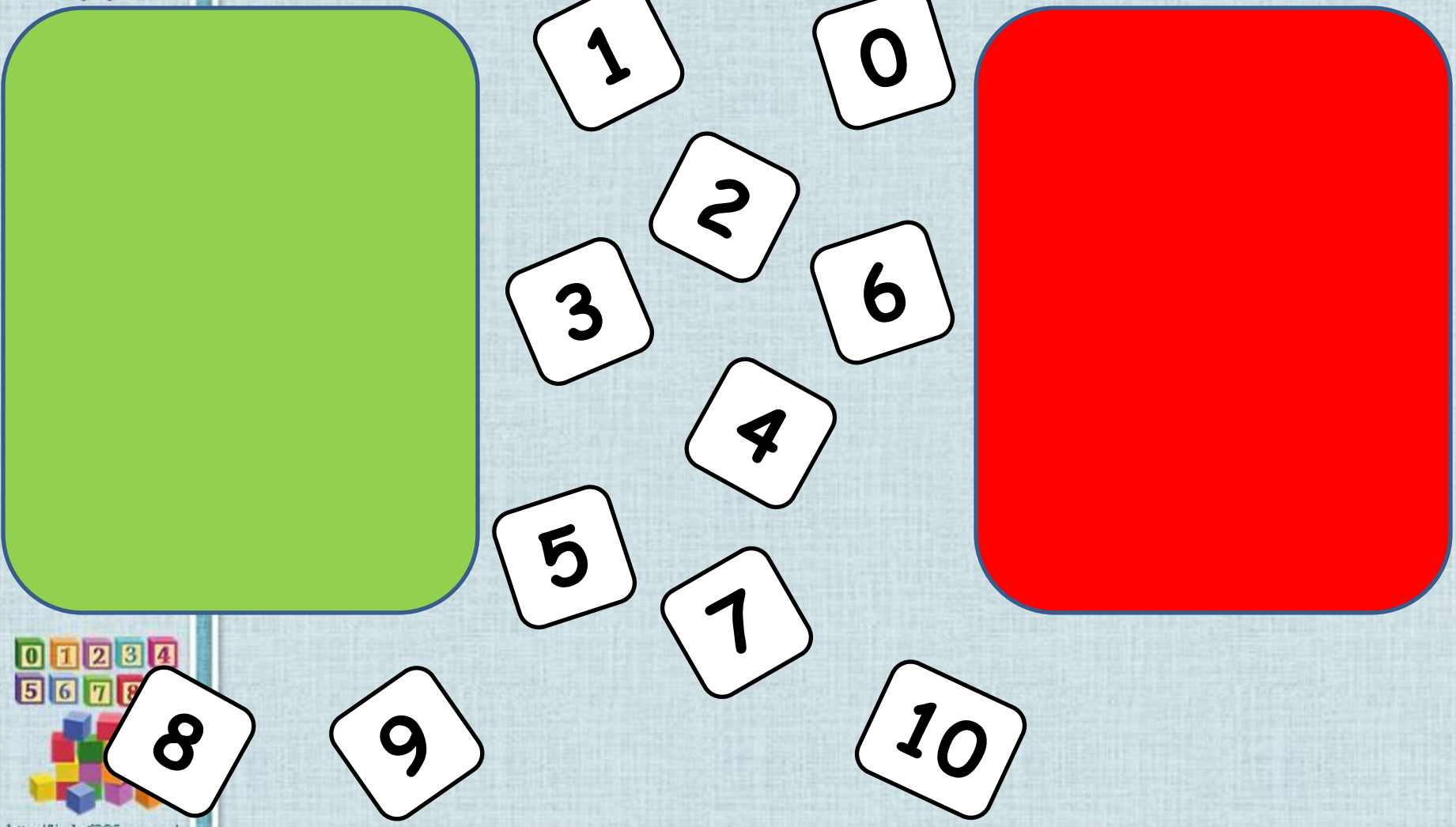

Положи карточки с цифрами БОЛЬШЕ 5 на красный стол, а карточки с цифрами МЕНЬШЕ 5 на зеленый стол

http://linda6035.ucoz.ru/

Сколько понадобилось зайцу кубиков для башни?

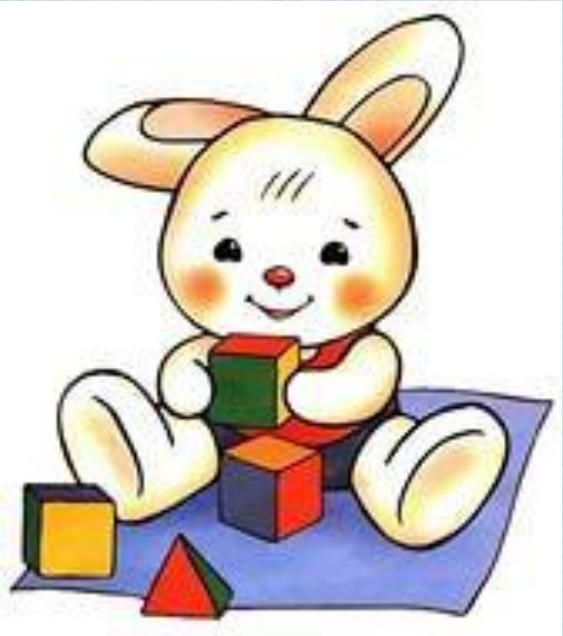

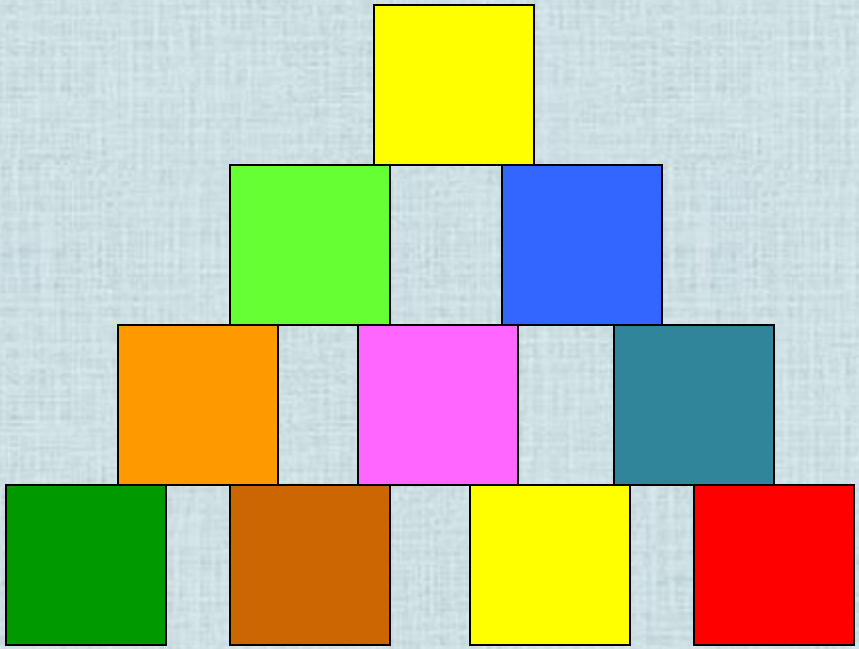

http://linda6035.ucoz.ru/

Сколько зайцев в корзине?

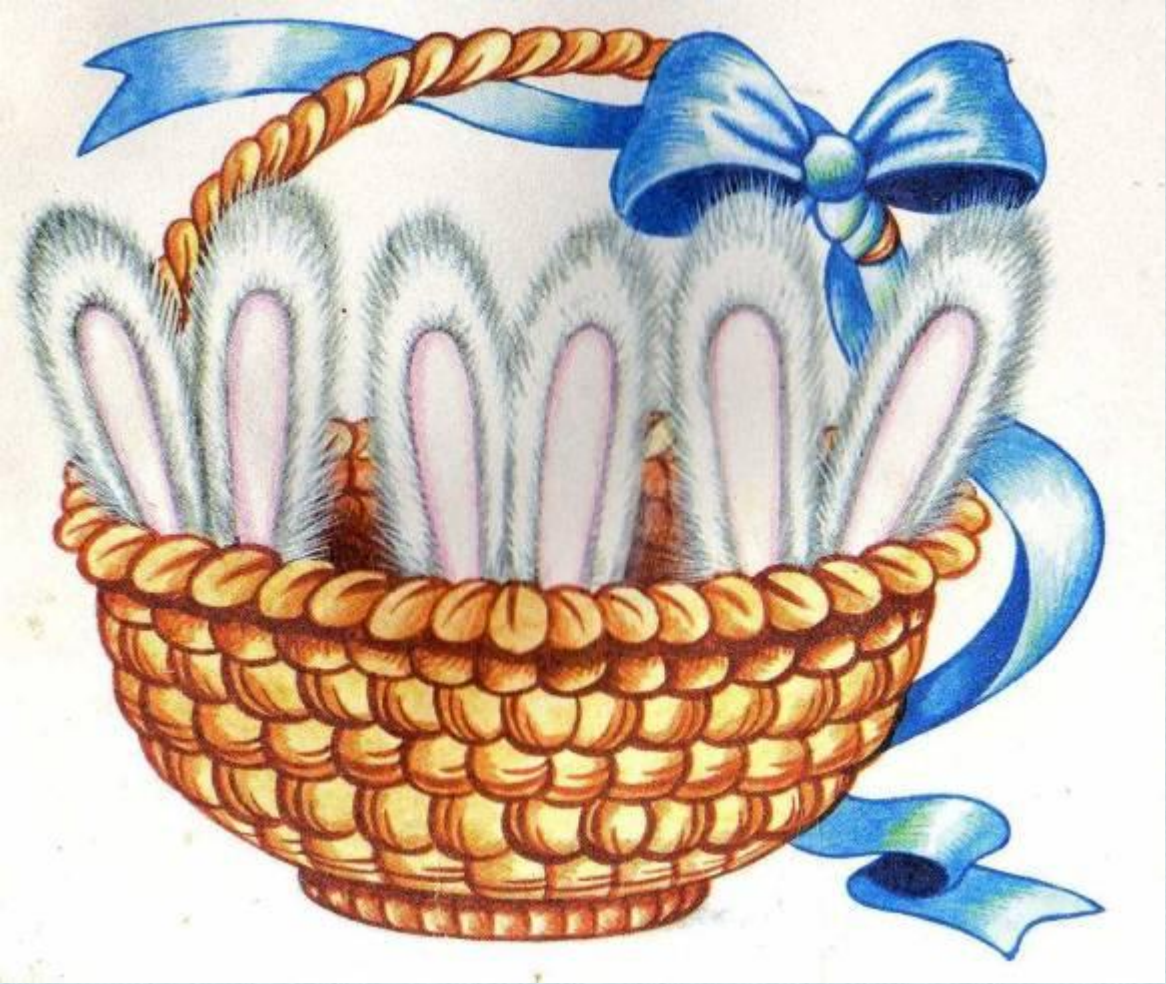

http://linda6035.ucoz.ru/

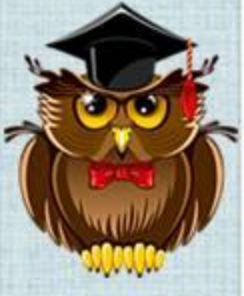

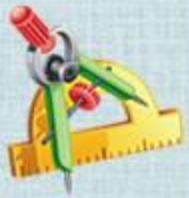

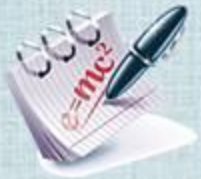

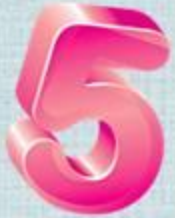

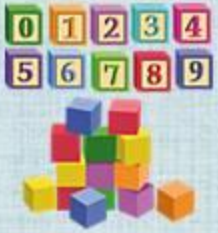

http://linda6035.ucoz.ru/

У крышки стола 4 угла. Сколько останется углов, если 1 угол отпилить?

УГЛОВ

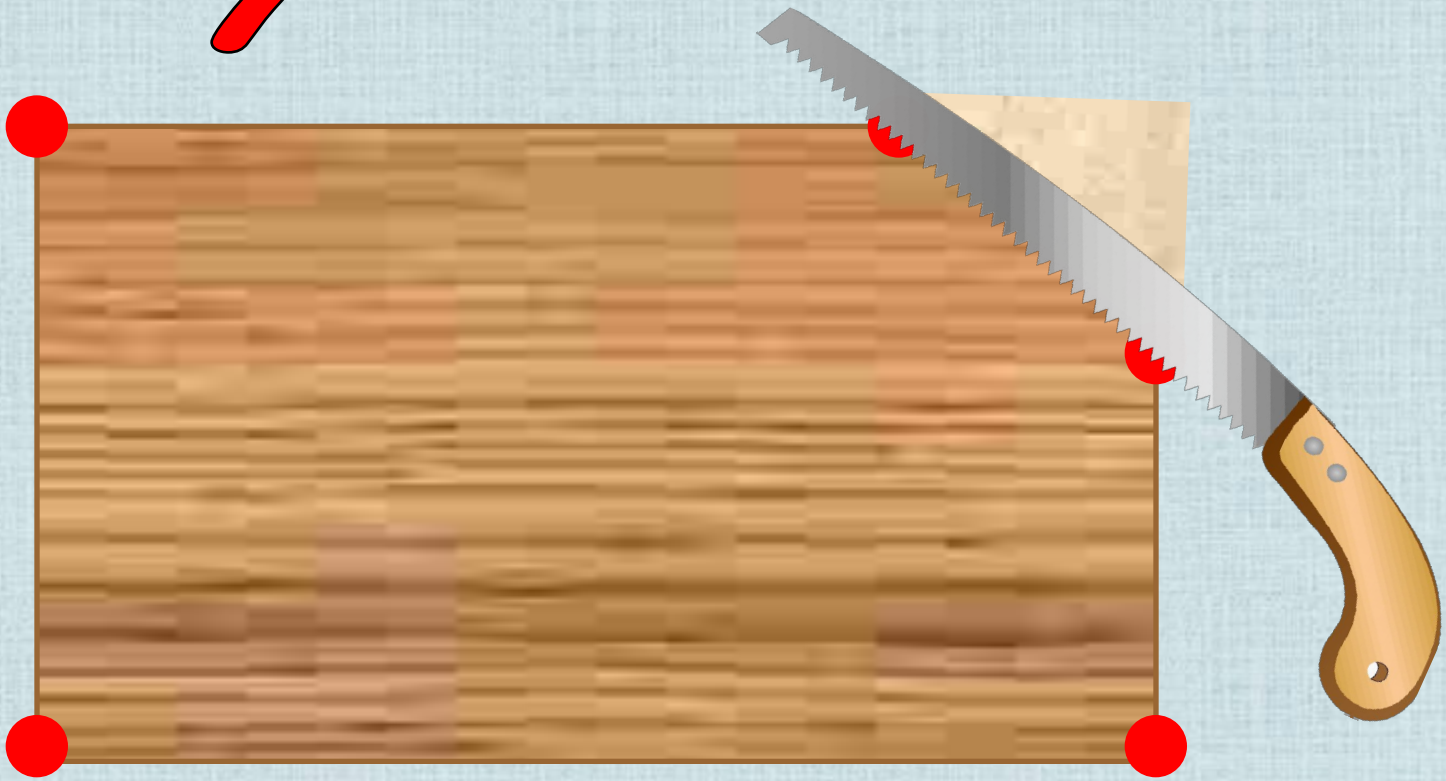

*Реши примеры, прибавляя **1** к следующему числу*

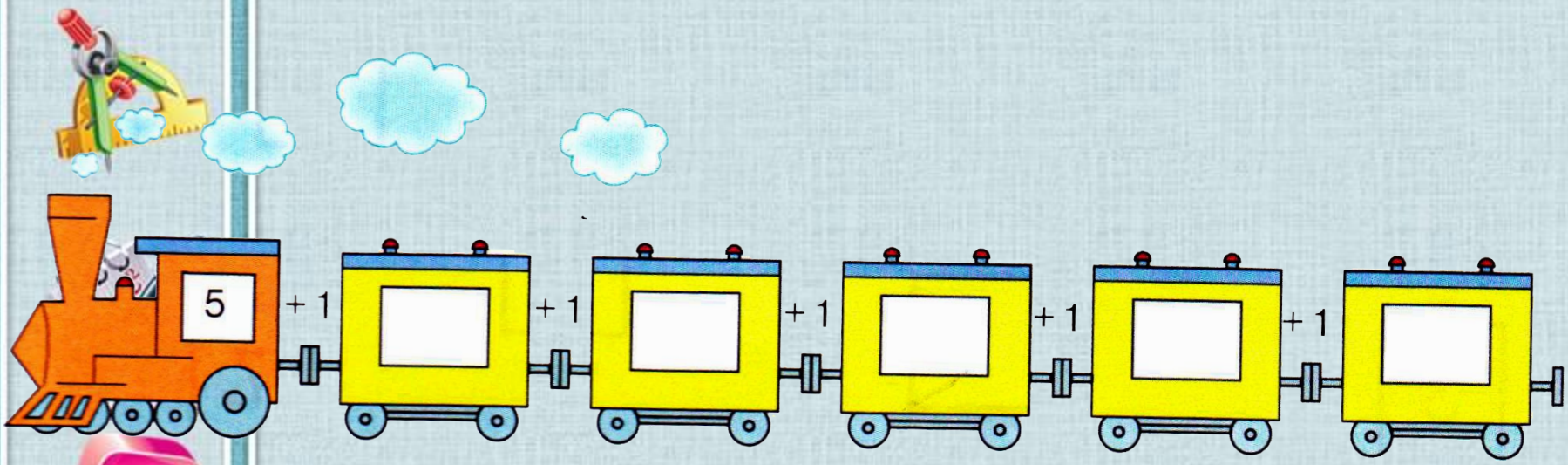

1 2 3 4 5 6 7 8 9 10

http://linda6035.ucoz.ru/

Реши примеры, убавляя 1 от числа

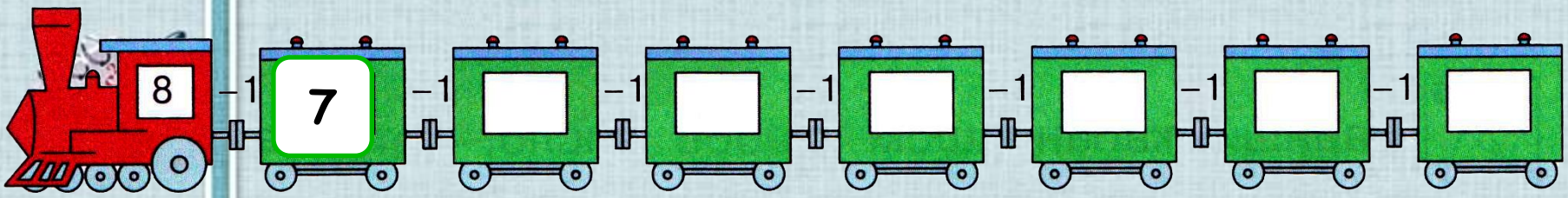

1 2 3 4 5 6 7 8 9 10

http://linda6035.ucoz.ru/

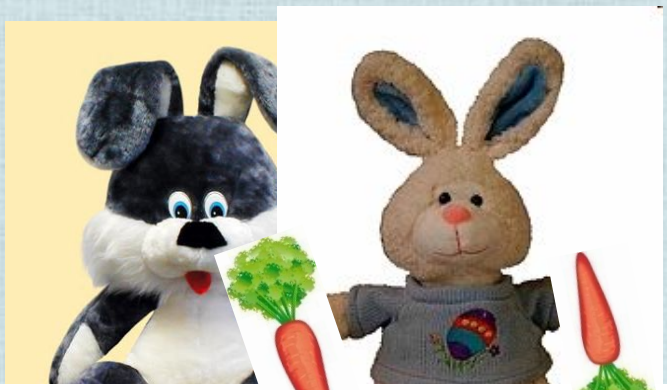

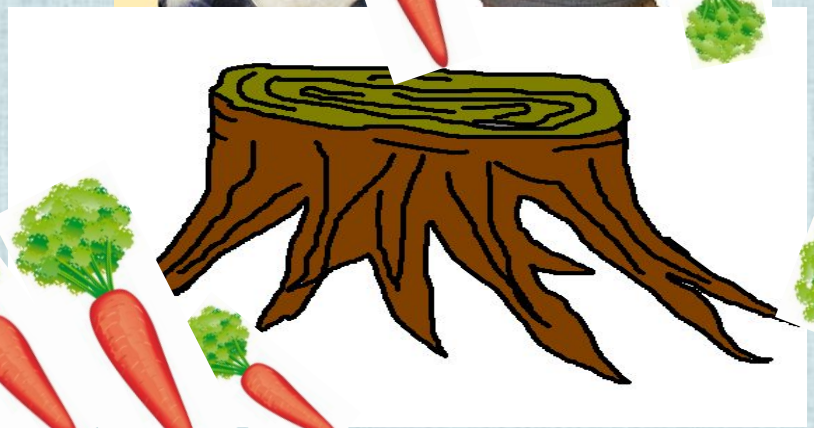

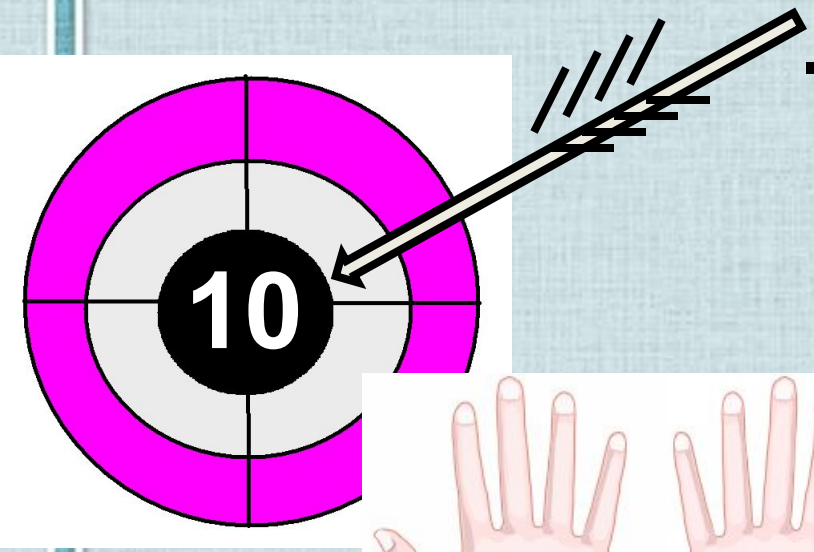

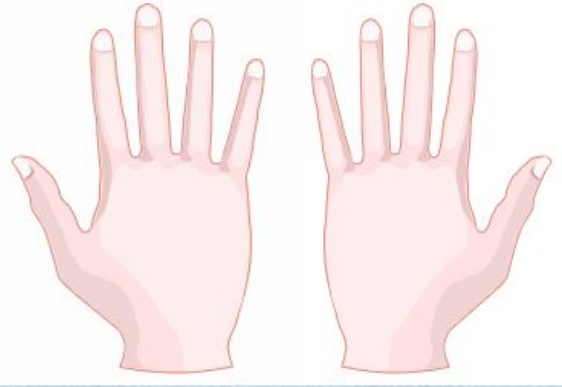

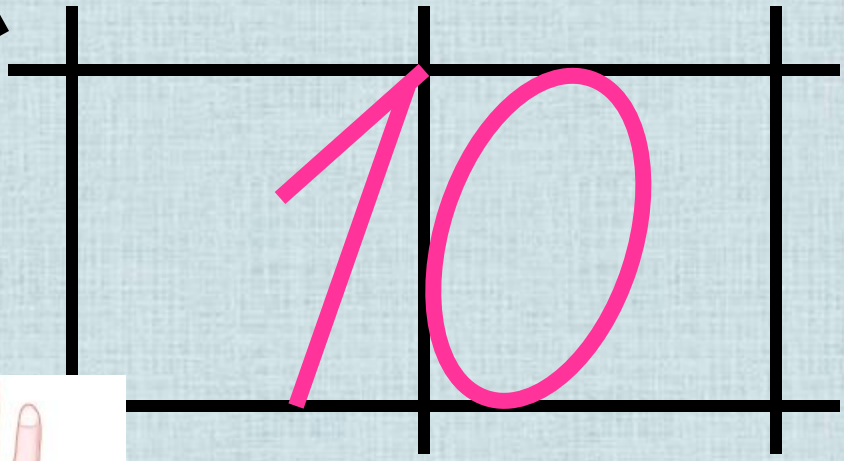

Раз к зайчонку на обед
Прискакал дружок-сосед.

На пенёк зайчата сели

И по **ПЯТЬ** морковок съели.
Кто считать, ребята, ловок?
Сколько съедено морковок?

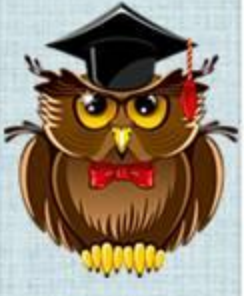

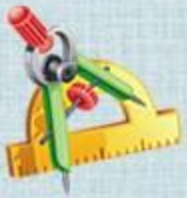

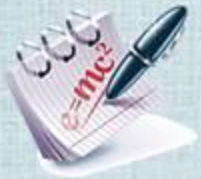

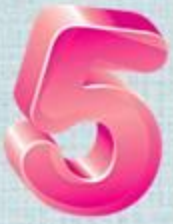

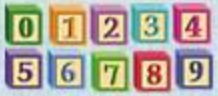

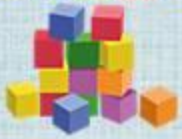

За девятью идет ДЕСЯТКА.

Ты это знаешь? Молодец!

Сочти все пальцы по порядку –

И счету нашему конец.

http://linda6035.ucoz.ru/

http://linda6035.ucoz.ru/

Спасибо

за внимание!