Сравнение числовых выражений

Урок № 30

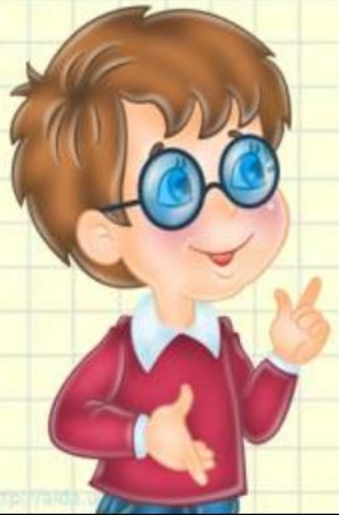

Школа России

Математика 2 класс

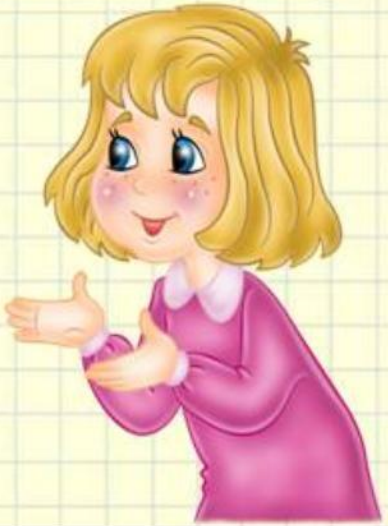

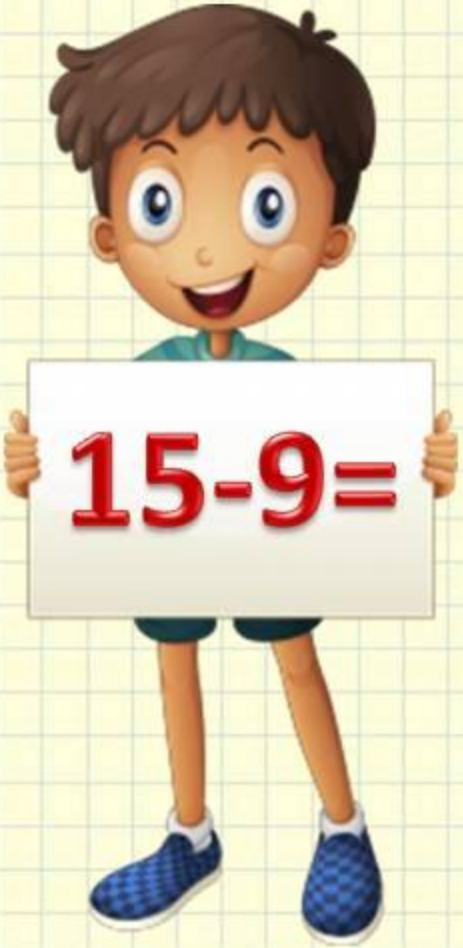

Устный счёт

Прочитай примеры.

$$(7 + 5) - 2 =$$

$$18 - (5 + 3) =$$

$$(9 + 5) + 5 =$$

Запиши число в котором:

1. ■ число больше 29 на 1;
2. Сумма чисел 60 ■ равна 69;
3. 1 дм и 5 см = ■ см ;
4. В числе 48 содержит ■ десятка; ■
5. 4 дм + ■ дм = дм;
6. 1 м = ■ м;
7. 30 коп. + коп. = 1 рубль

30 9 15 4 7 10 70

Составь задачу по краткой записи:

Было – 40 п.
Вышло - ?
Осталось – 30

10 п.

40 – 30 = 10 (п.)

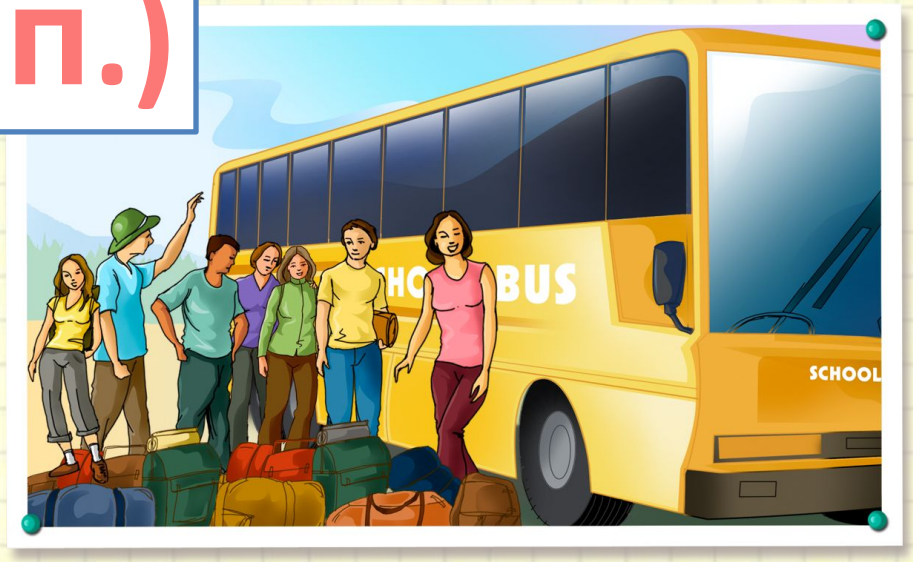

В первой вазе 5 яблок, а во второй 4 яблока, а в третьей 7 слив.

На сколько больше яблок, чем слив в этих вазах?

на 2 яблока

(5 + 4) -7 = 2 (я.)

5

4

7

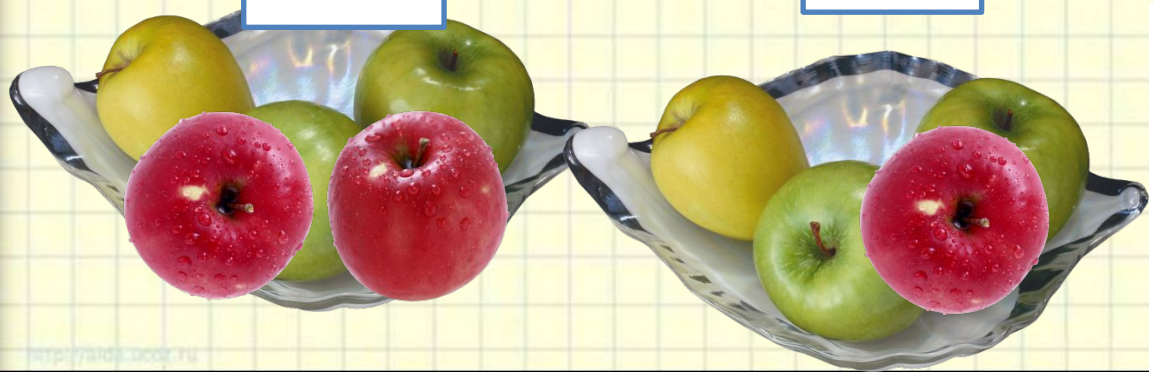

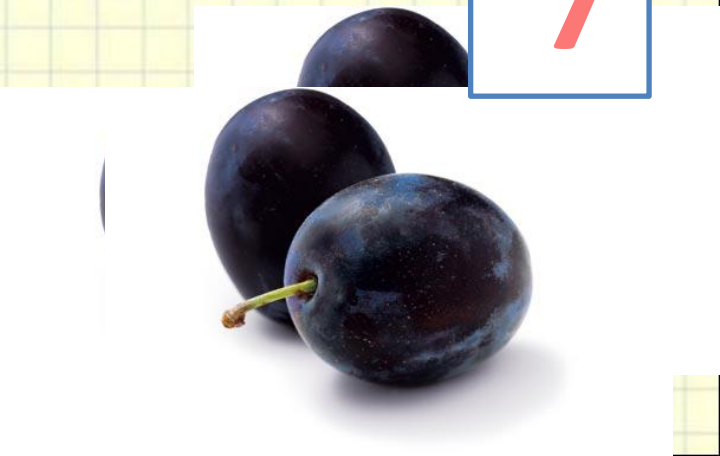

Задания на смекалку

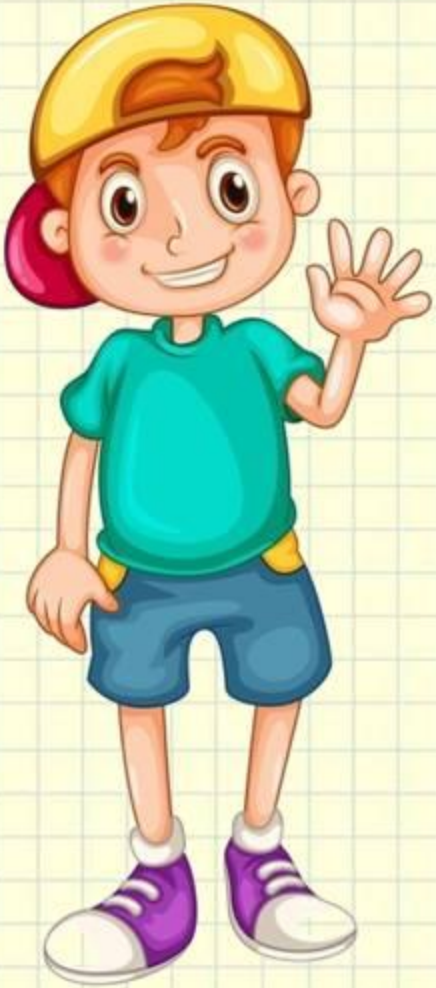

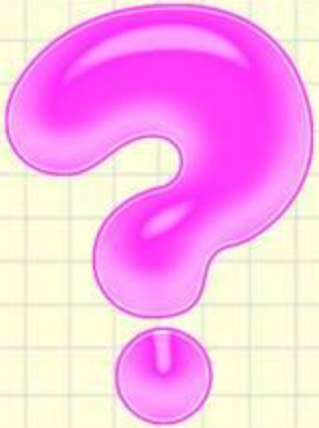

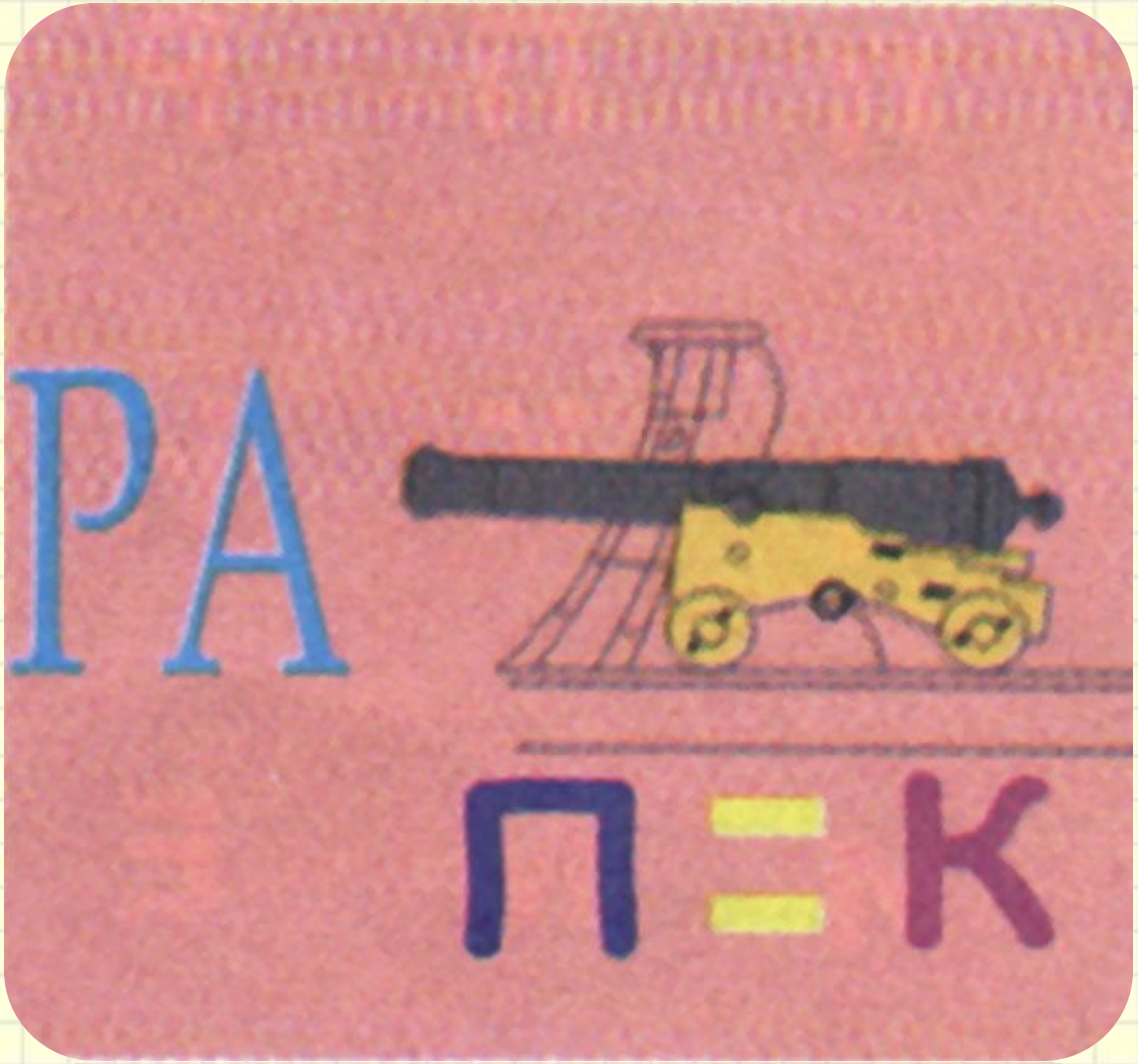

ракушка

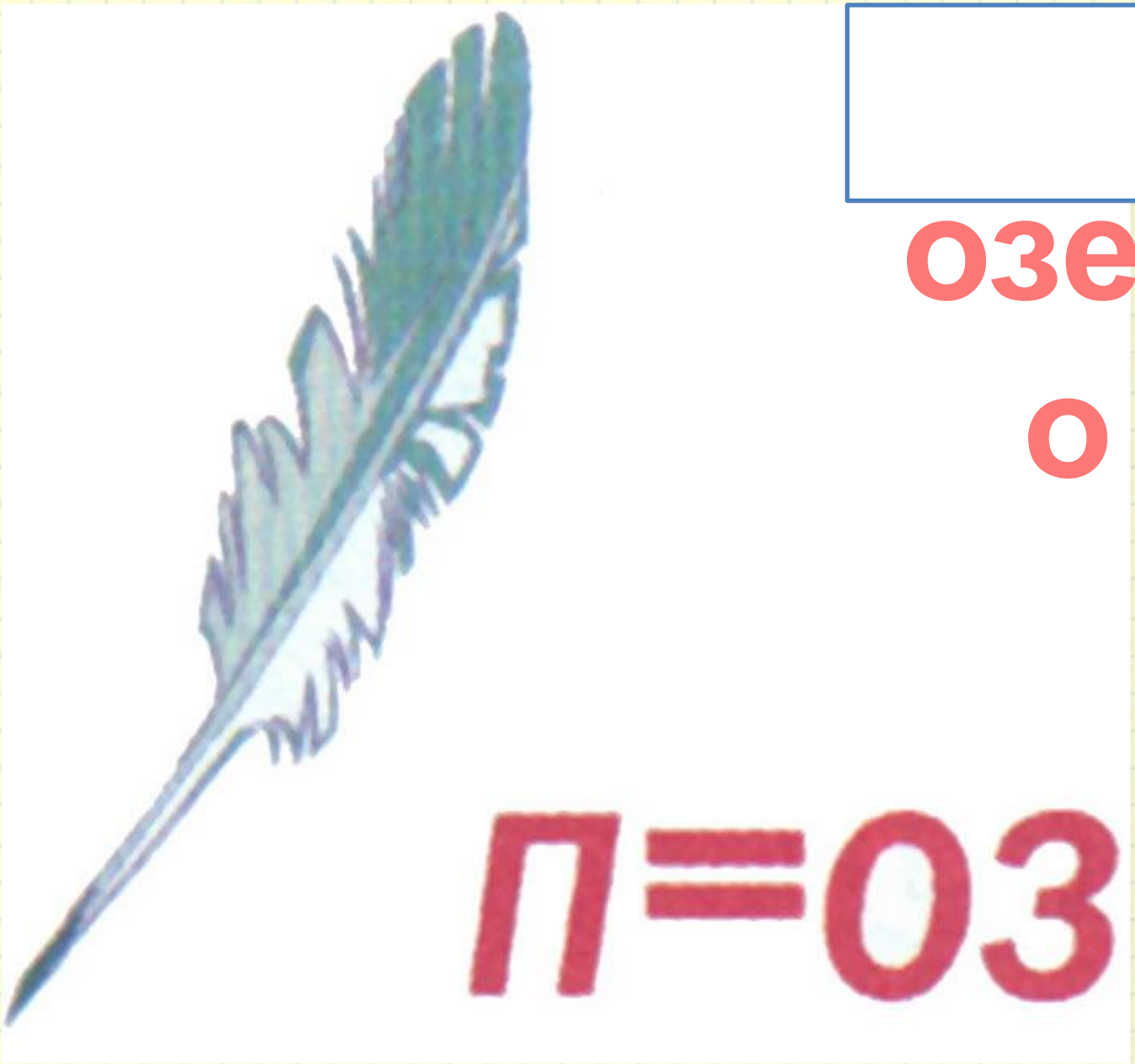

Отгадай ребус.

озер
о

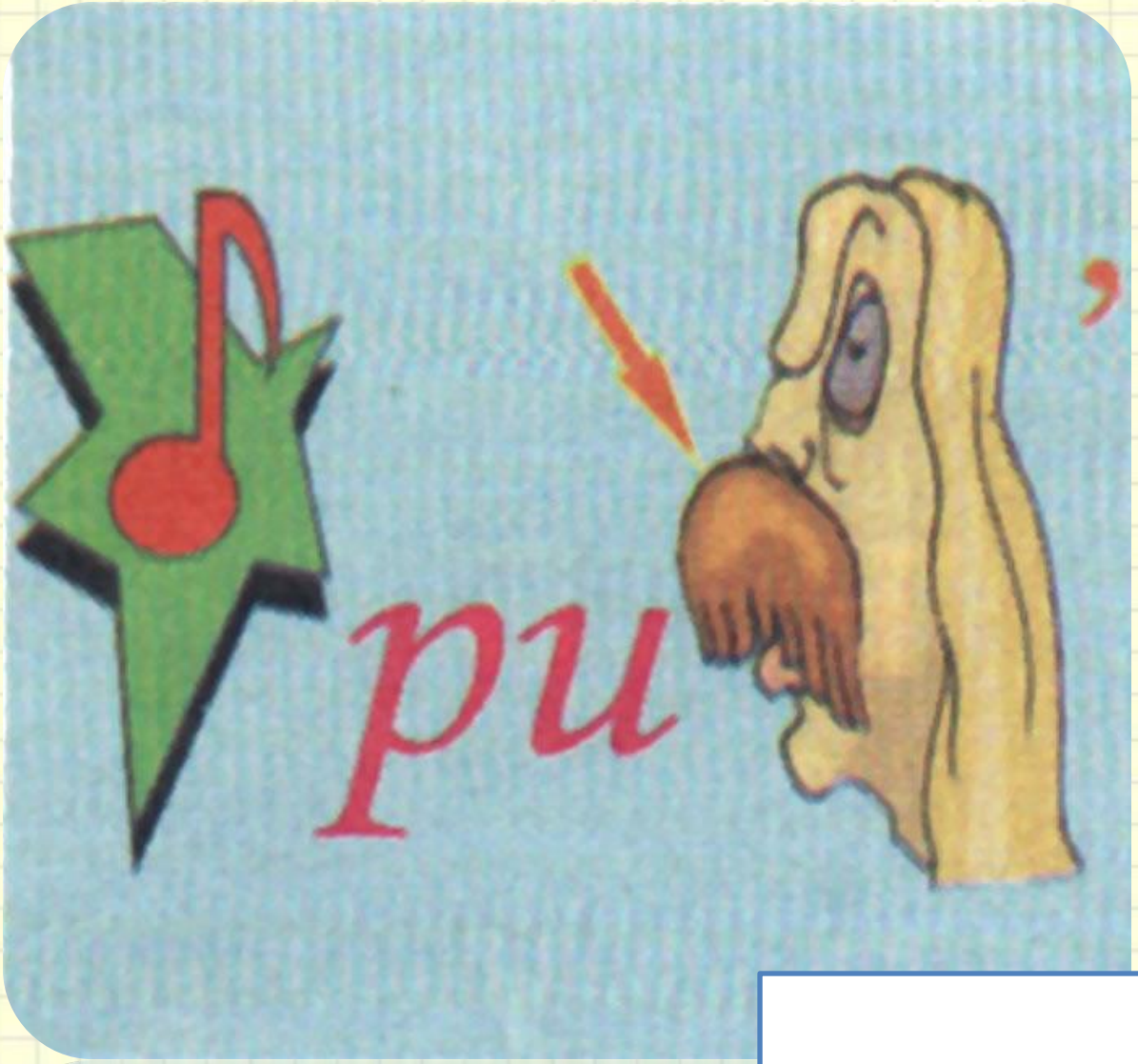

нотариу

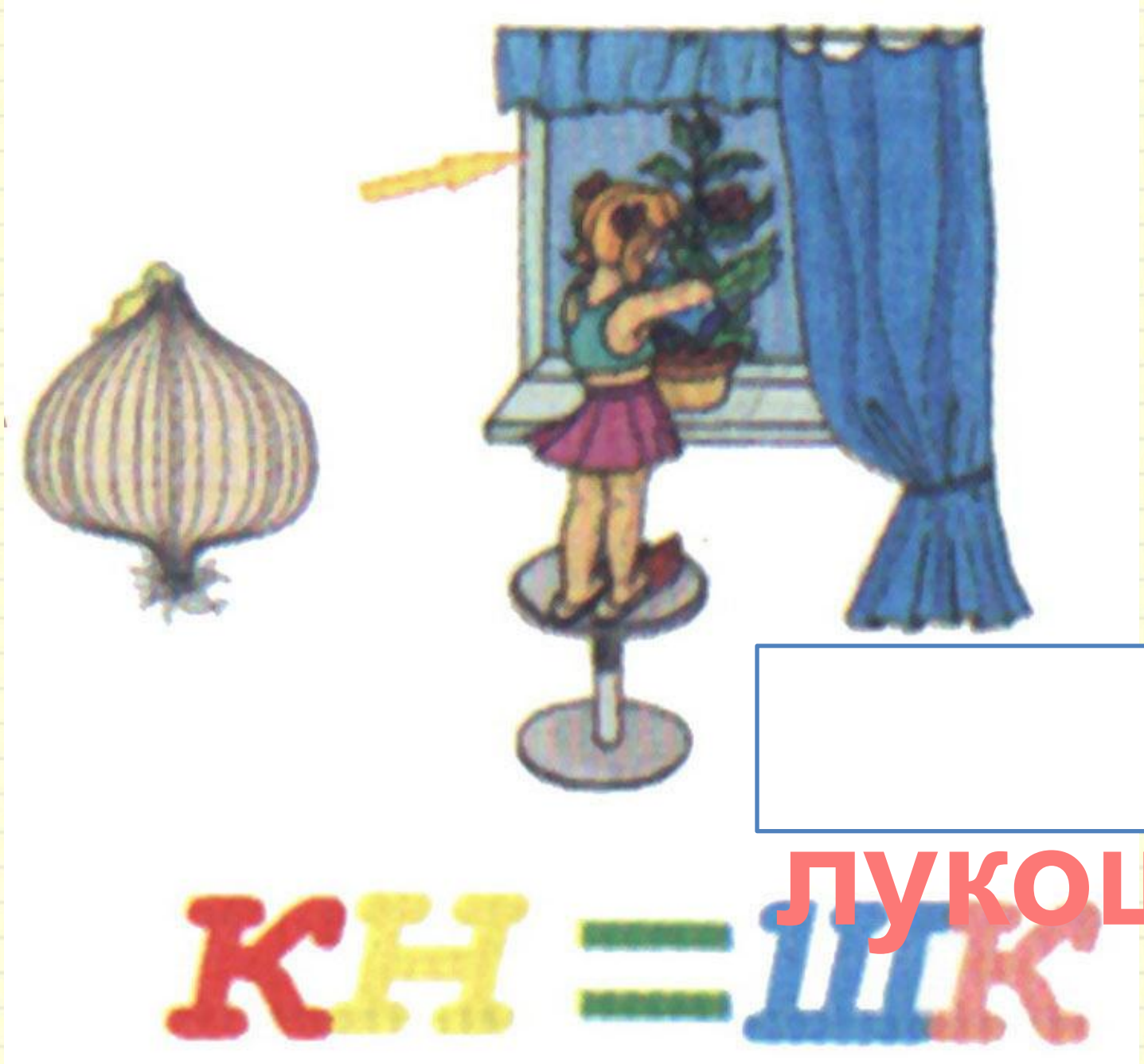

ЛУКОШКО

Физкультминутка

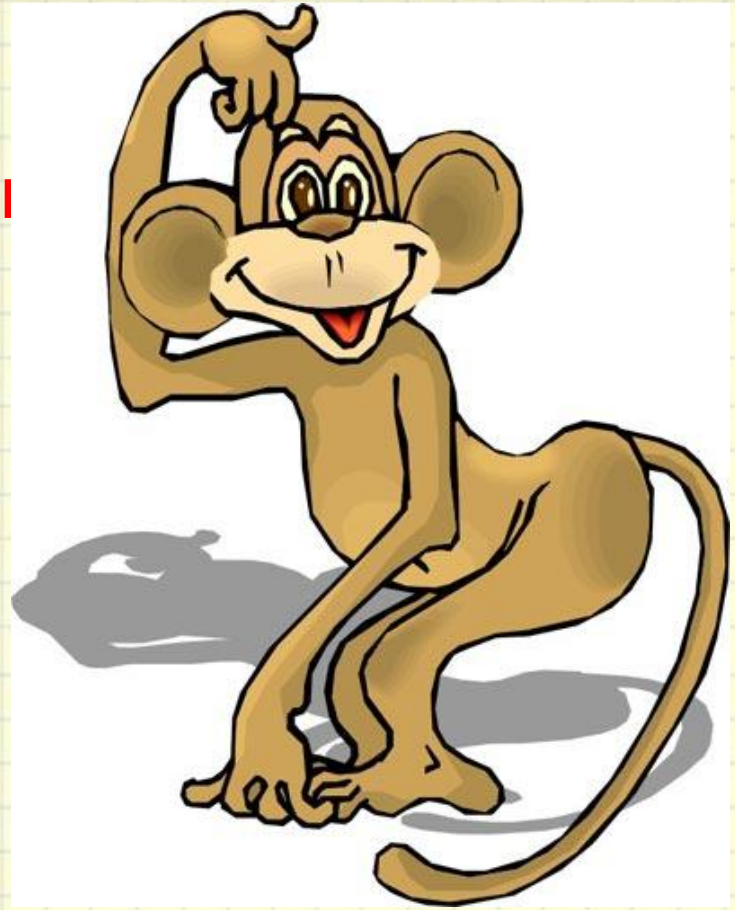

Мы сегодня обезьянки,
По-английски – просто манки
Покривляемся немножко
И похлопаем в ладошки.
Головой кивнем друг другу
И опять бежим по кругу!
Сядем, встанем – и прыжок!
Ты же манки, мой дружок!

Конец

http://aida.ucoz.ru