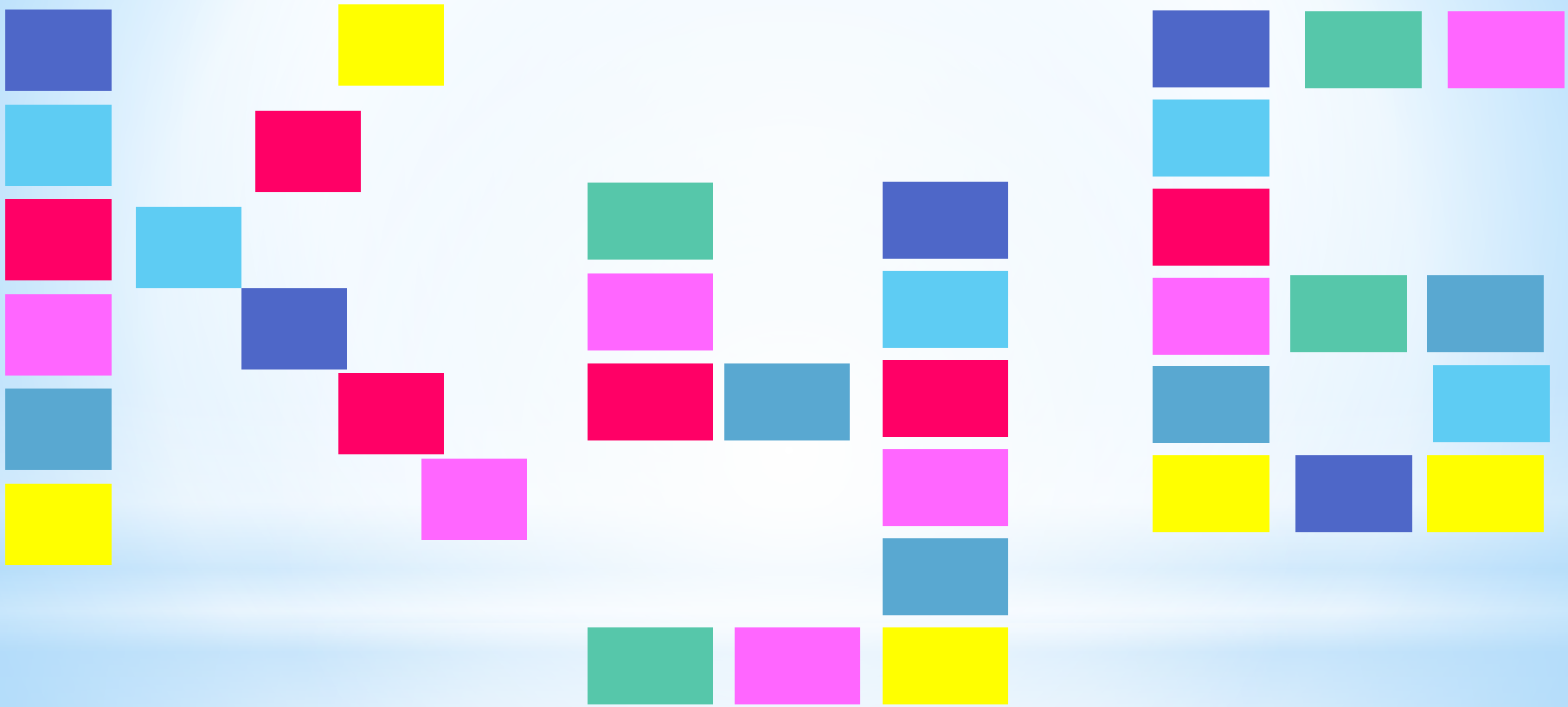

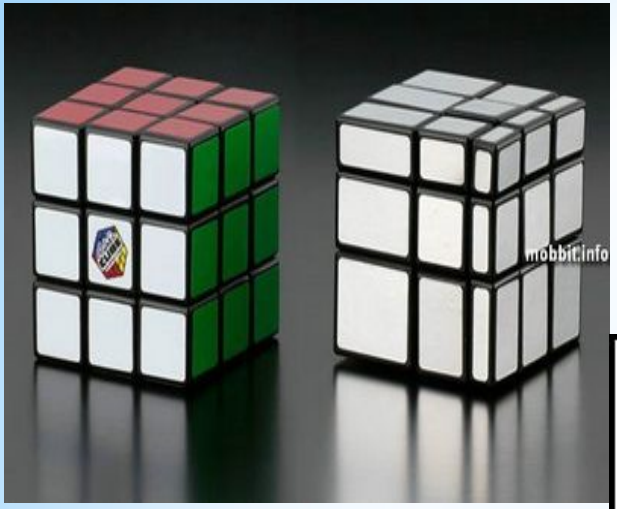
mobbit.info

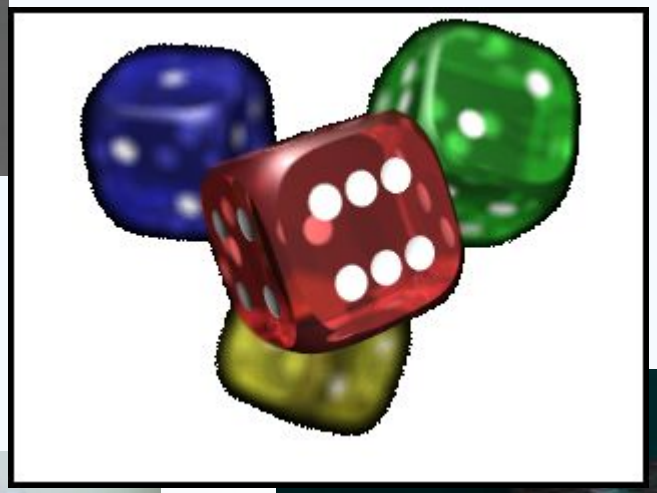

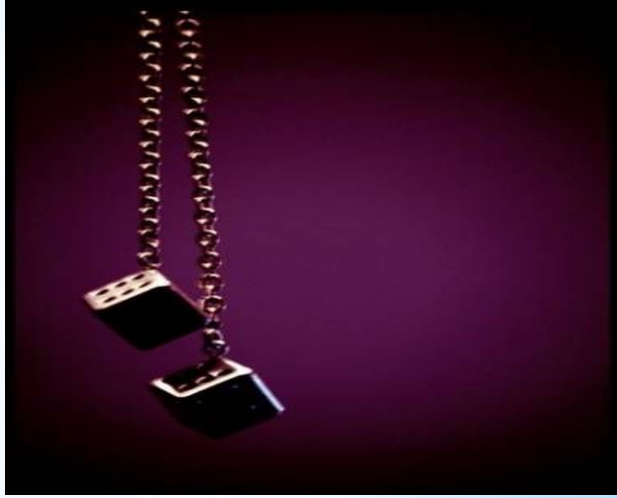

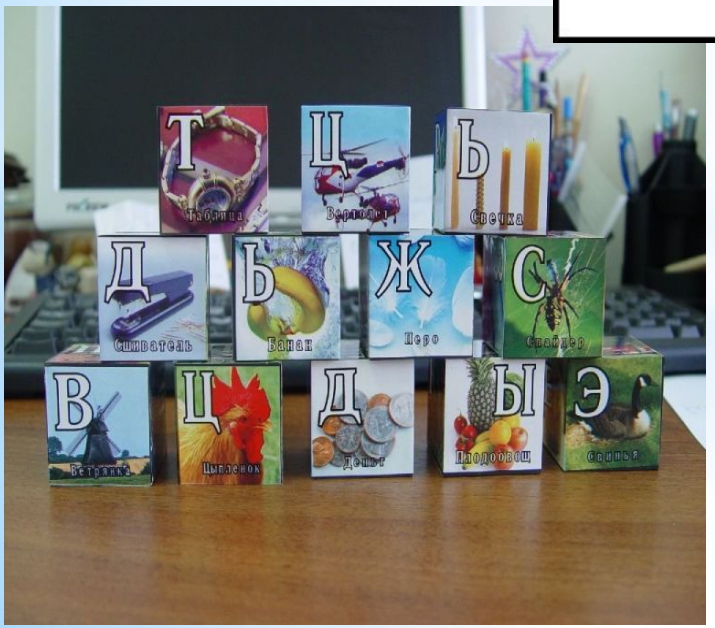
Т
Ц
Ь
Д
Ь
Ж
С
В
Ц
Д
Ы
Э
Свечка
Степлер
Ванна
Перо
Паук
Цыпленок
Деньги
Плодоовощ
Спинка

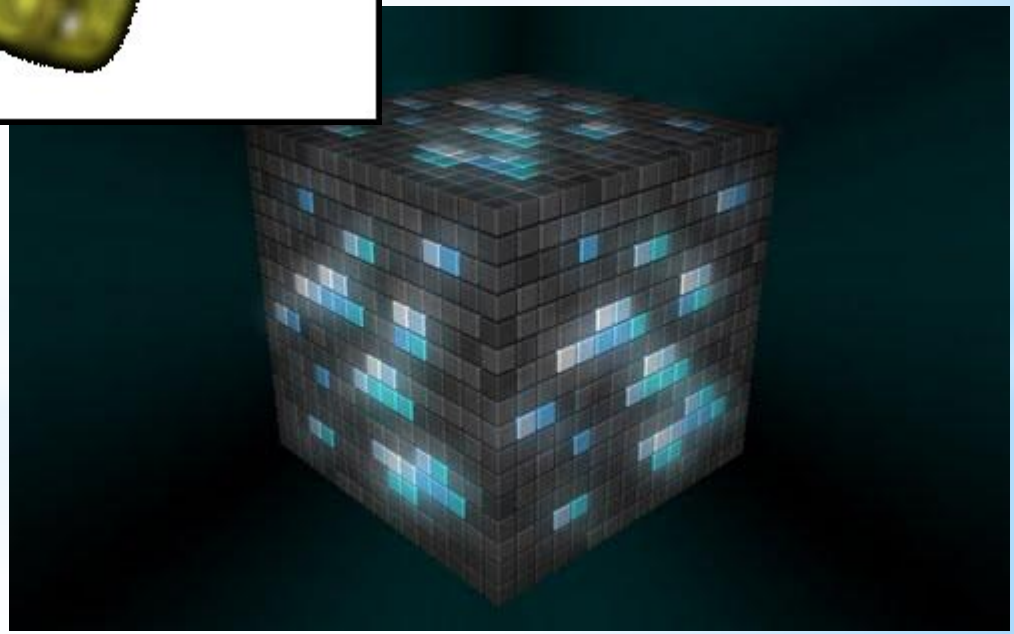

Сходства и отличия квадрата и куба

	СХОДСТВА	ОТЛИЧИЯ
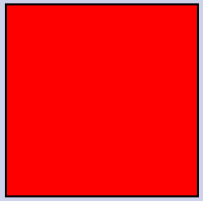	- ВЕРШИНЫ; - УГЛЫ; - СТОРОНЫ; - ВСЕ СТОРОНЫ ОДИНАКОВЫЕ .	РАЗНОЕ КОЛИЧЕСТВО ВЕРШИН, УГЛОВ, СТОРОН
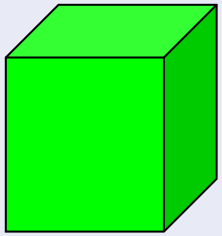		

Сходства и отличия квадрата и куба

	ОТЛИЧИЯ	
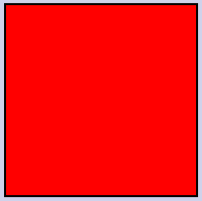	**Плоская фигура**	**Плоская фигура укладывается на одной какой-либо плоскости.** **Все ее точки принадлежат этой плоскости.**
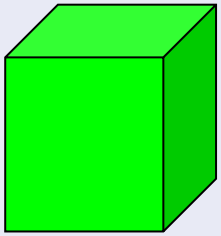	**Объёмная фигура**	**Объемная фигура не располагается на одной плоскости.** **Объемные фигуры “возвышаются” над листом бумаги.**

Из словаря:

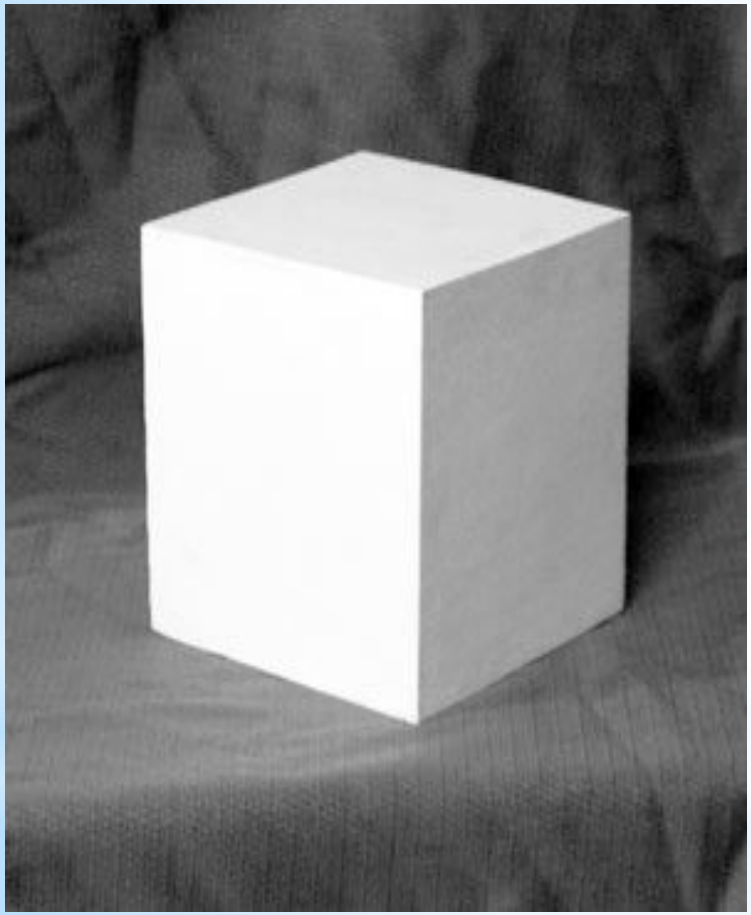

Куб — **геометрическое тело, каждая грань которого представляет собой квадрат.**

ЭЛЕМЕНТЫ КУБА

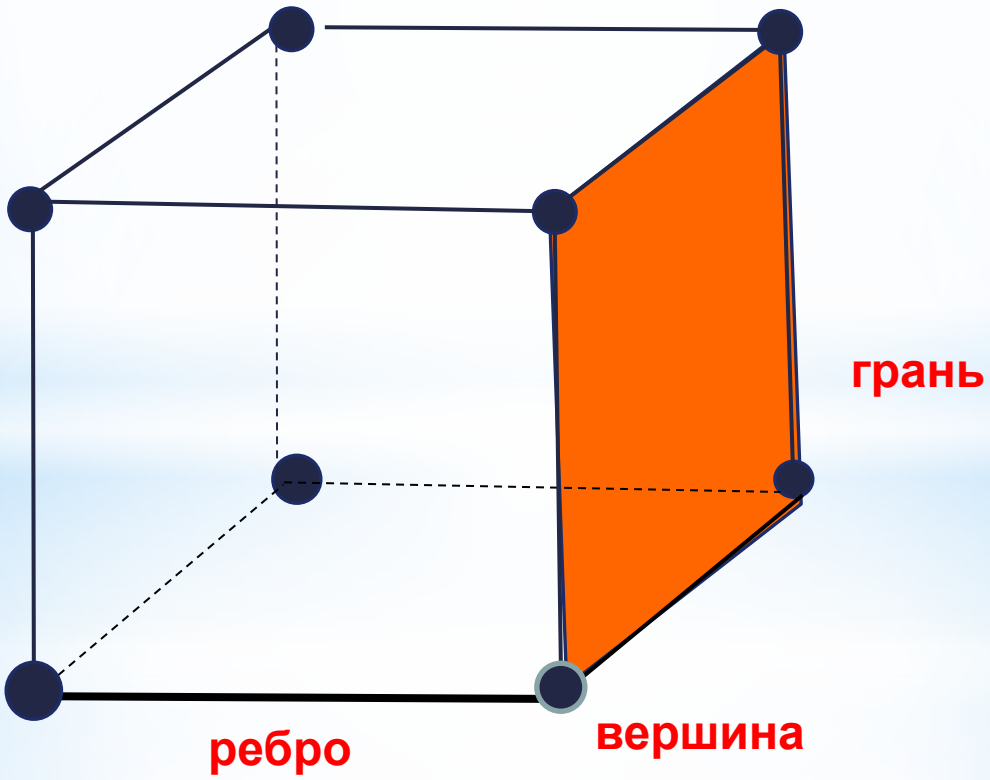

Квадраты, из которых составлен куб, - это грани куба.

Стороны квадратов – рёбра куба.

Концы рёбер – вершины куба.

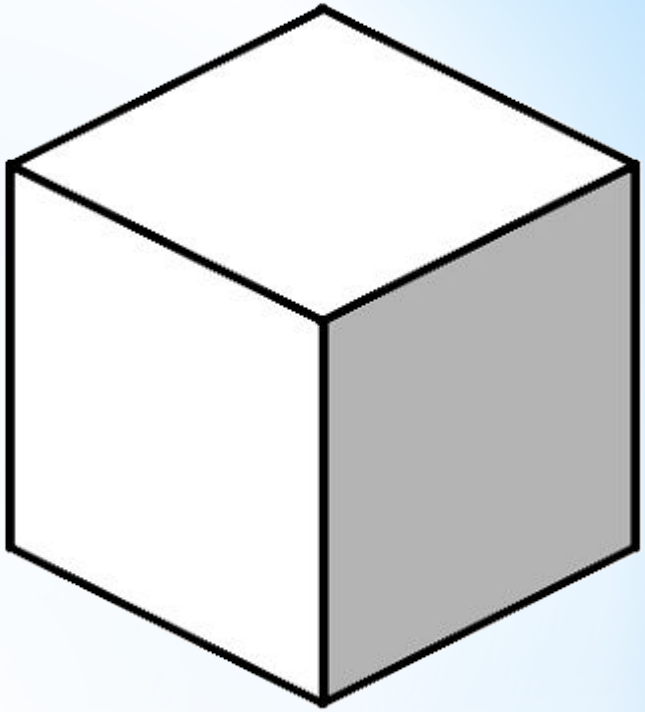

куб

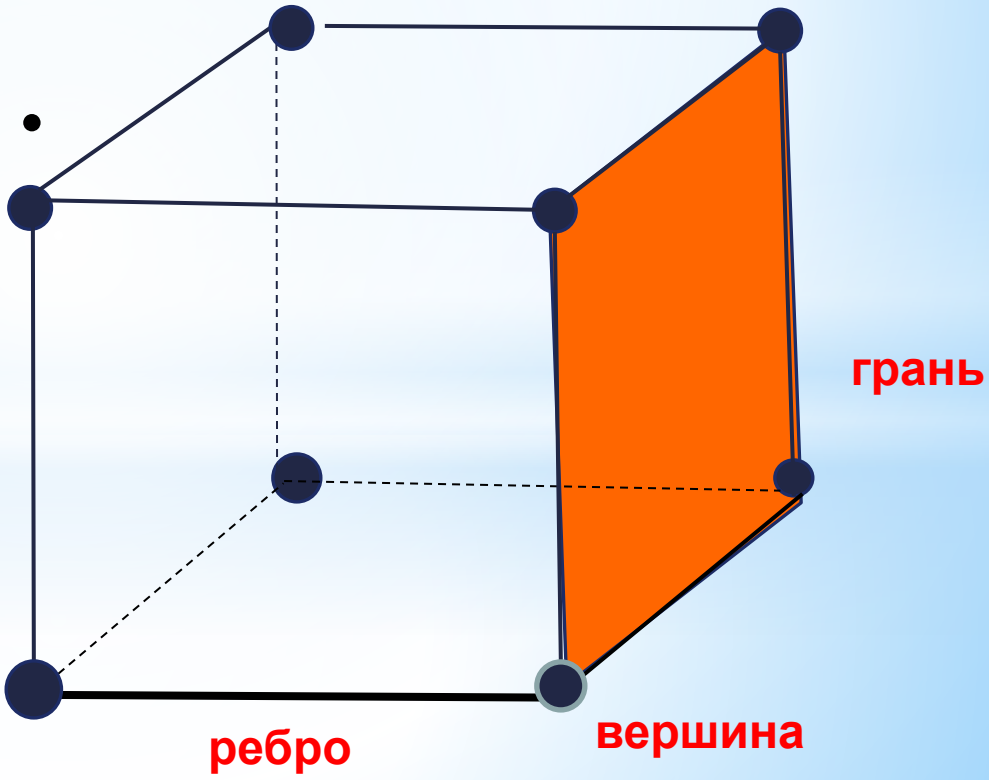

У куба 8 вершин,

6 граней,

12 рёбер .

Свойства куба

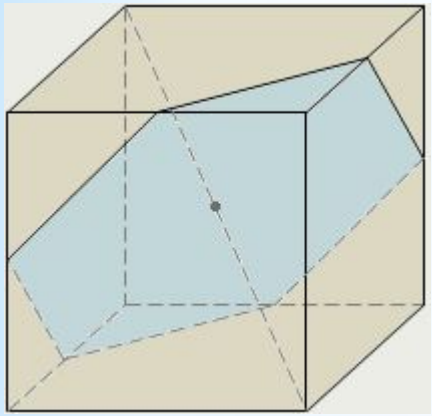

* Четыре сечения куба являются правильными шестиугольниками — эти сечения проходят через центр куба перпендикулярно четырём его главным диагоналям.

*В куб можно вписать тетраэдр(простейший многогранник, гранями которого являются четыре треугольника. У тетраэдра 4 грани, 4 вершины и 6 рёбер.)

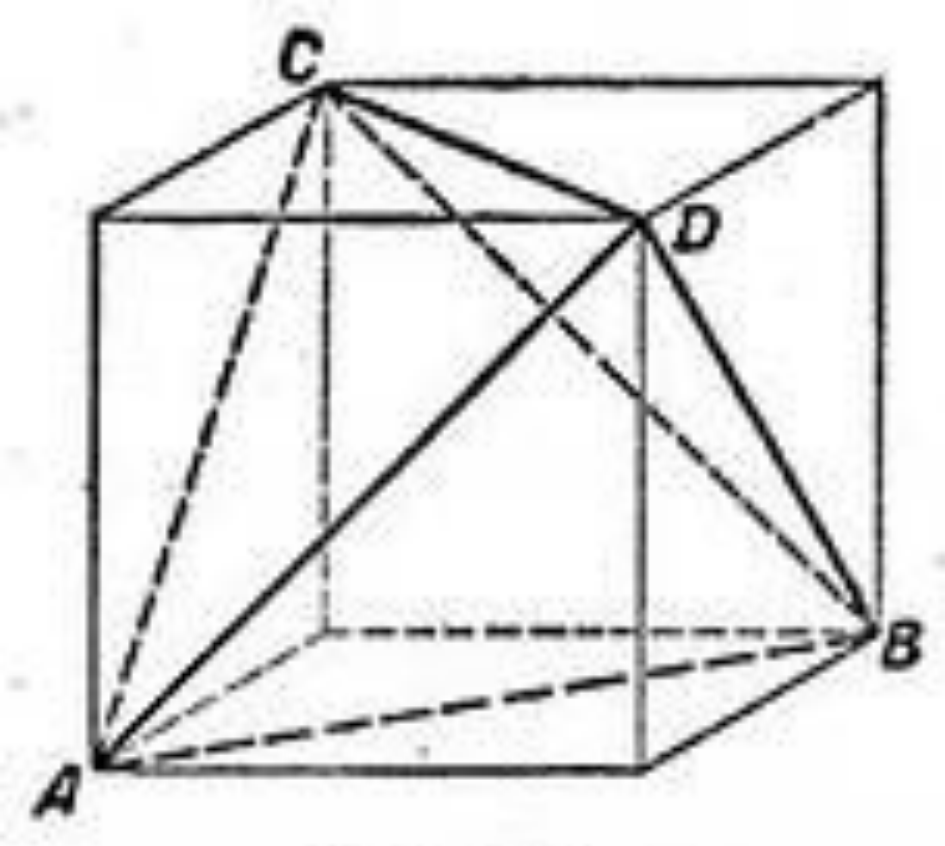

Черт. 16.

* А) В куб можно вписать **октаэдр**(один из пяти выпуклых правильных многогранников, так называемых Платоновых тел.), притом все шесть вершин октаэдра будут совмещены с центрами шести граней куба.

* Б) Куб можно вписать в октаэдр, притом все восемь вершин куба будут расположены в центрах восьми граней октаэдра.

* В куб можно вписать икосаэдр(правильный выпуклый многогранник,**двадцатигранник)**, при этом шесть взаимно параллельных рёбер икосаэдра будут расположены соответственно на шести гранях куба, остальные 24 ребра — внутри куба. Все двенадцать вершин икосаэдра будут лежать на шести гранях куба.

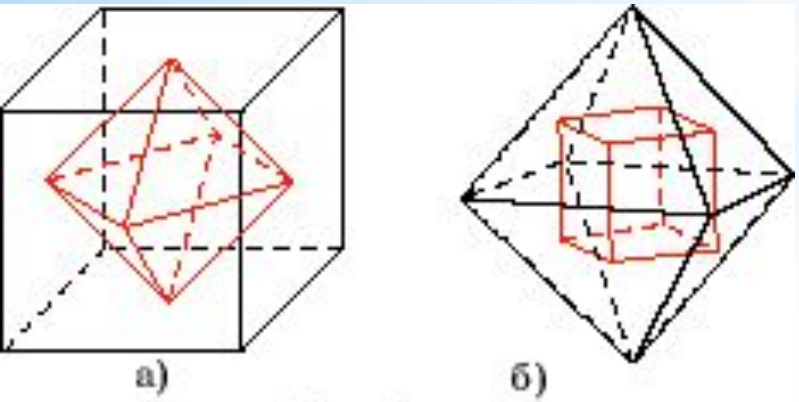

Рис. 1

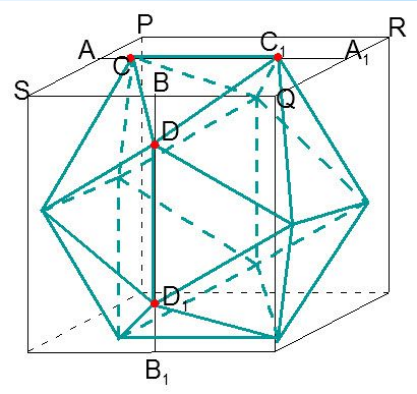

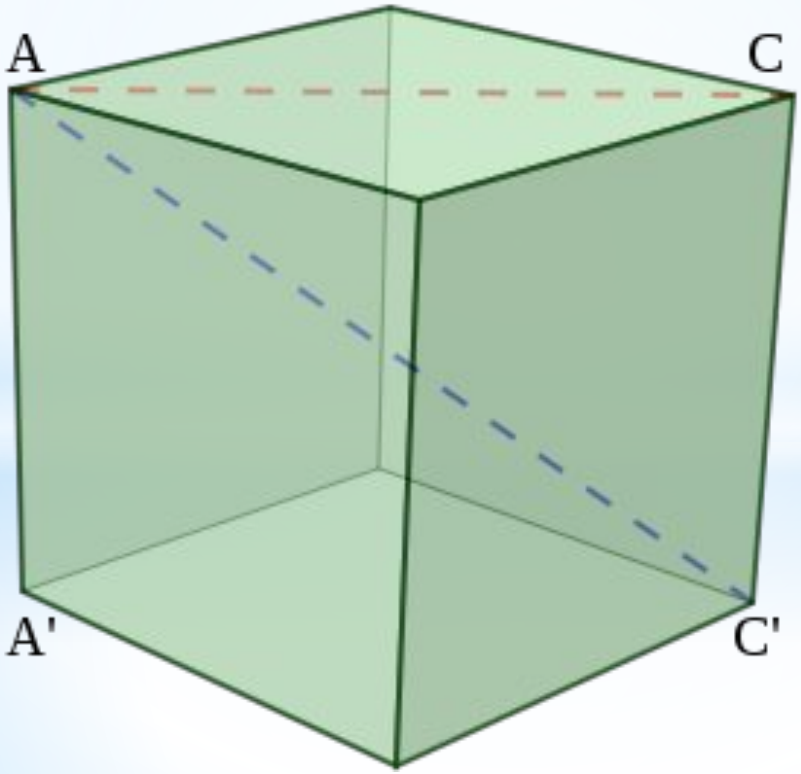

* Диагональю куба называют отрезок, соединяющий две вершины, симметричные относительно центра куба. Диагональ куба находится по формуле $d = a\sqrt{3}$, где d — диагональ, а — ребро куба.

Объем куба

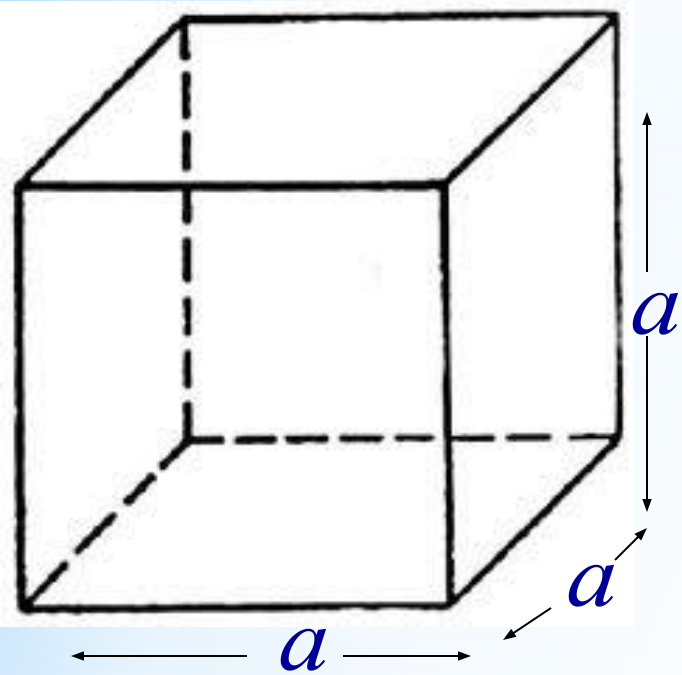

V – объем

$$V = abc$$

$$a = b = c$$

$$V = a \cdot a \cdot a$$

$$V = a^3$$

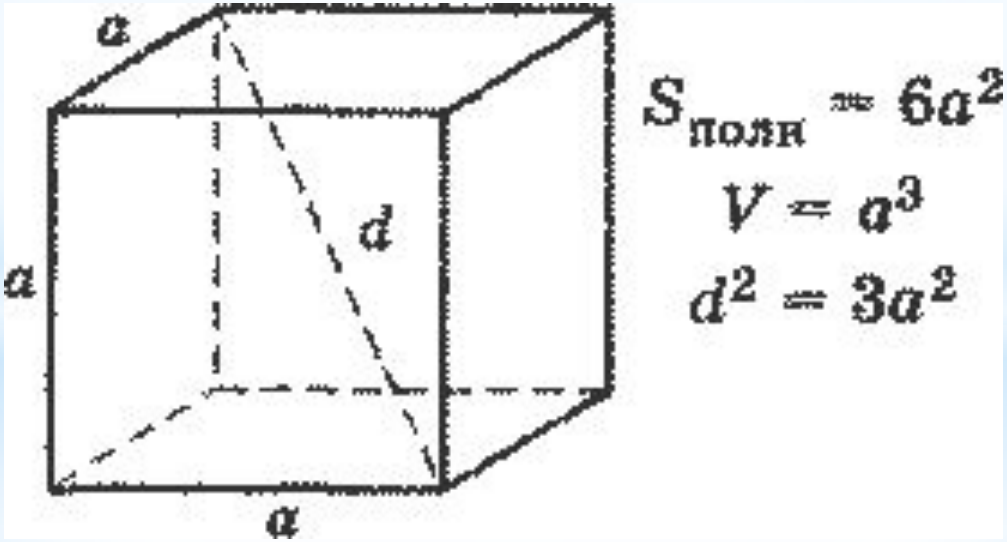

Формула для нахождения площади поверхности куба: S= $6a^2$

Задача №1

Площадь полной поверхности куба равна 24 см^2. Найдите его объем.

Задача №2

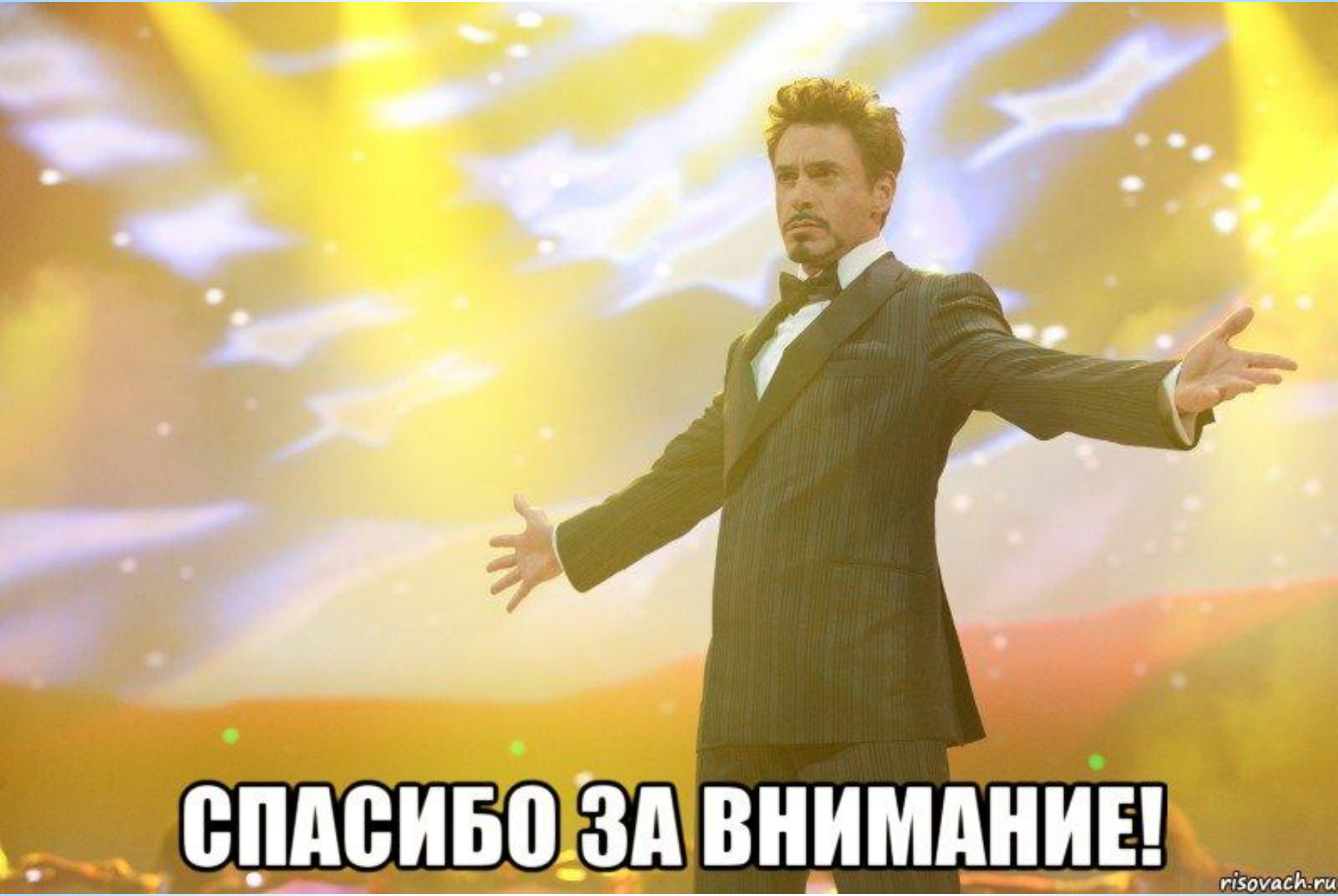

Длина ребра равна 4см. Найдите длину диагонали.

СПАСИБО ЗА ВНИМАНИЕ!
risovach.ru