Признаки равенства прямоугольных треугольников.

© Ишутченко Наталья Федоровна
ЛГ МБОУ «СОШ № 5», г. Лангепас,
2012 год

http://inf-mat.ucoz.ru/

По двум сторонам и углу между ними.

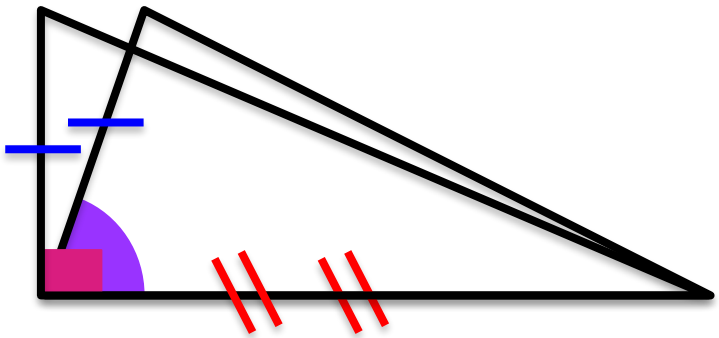

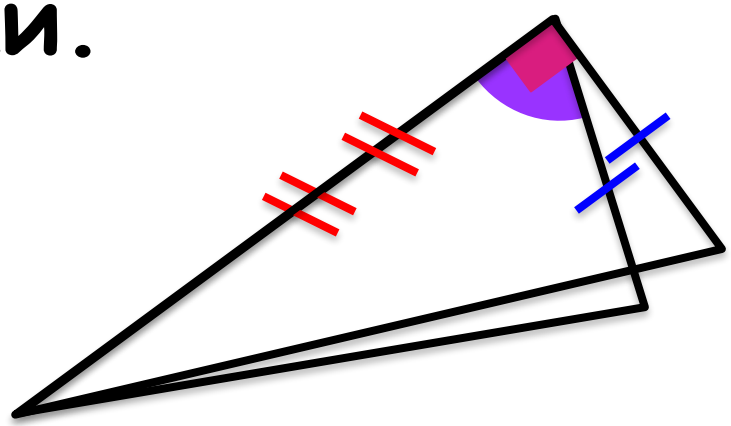

Если катеты одного прямоугольного треугольника соответственно равны катетам другого, то такие треугольники равны.

©Ишутченко Н. Ф.

По стороне и двум прилежащим к ней углам.

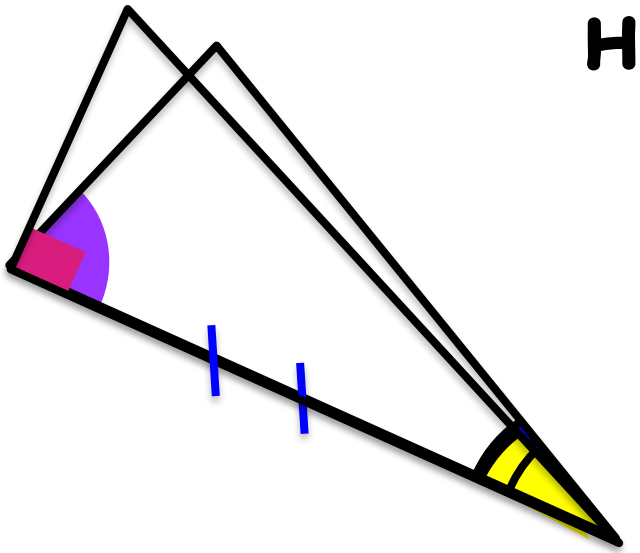

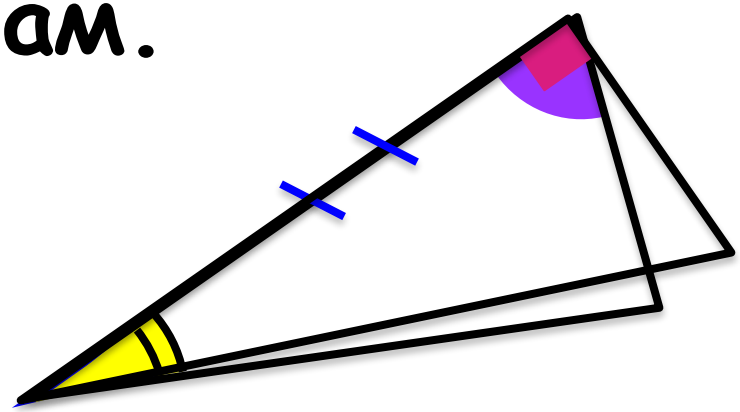

Если катет и прилежащий к нему острый угол одного прямоугольного треугольника соответственно равны катету и прилежащему к нему острому углу другого, то такие треугольники равны.

©Ишутченко Н. Ф.

По стороне и двум прилежащим к ней углам.

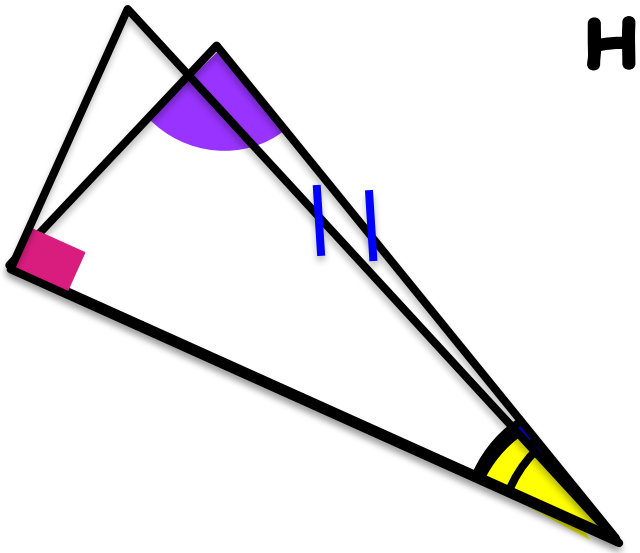

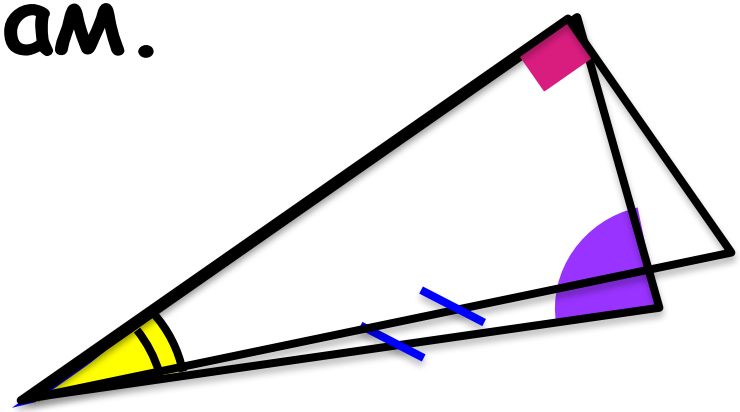

Если гипотенуза и острый угол одного прямоугольного треугольника соответственно равны гипотенузе и острому углу другого, то такие треугольники равны.

©Ишутченко Н. Ф.

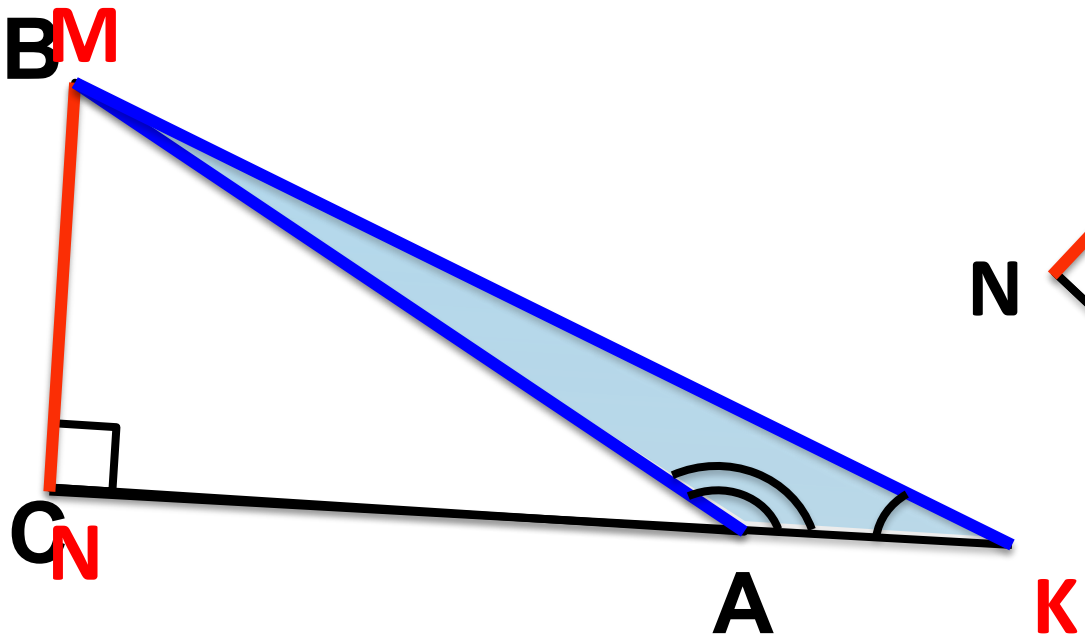

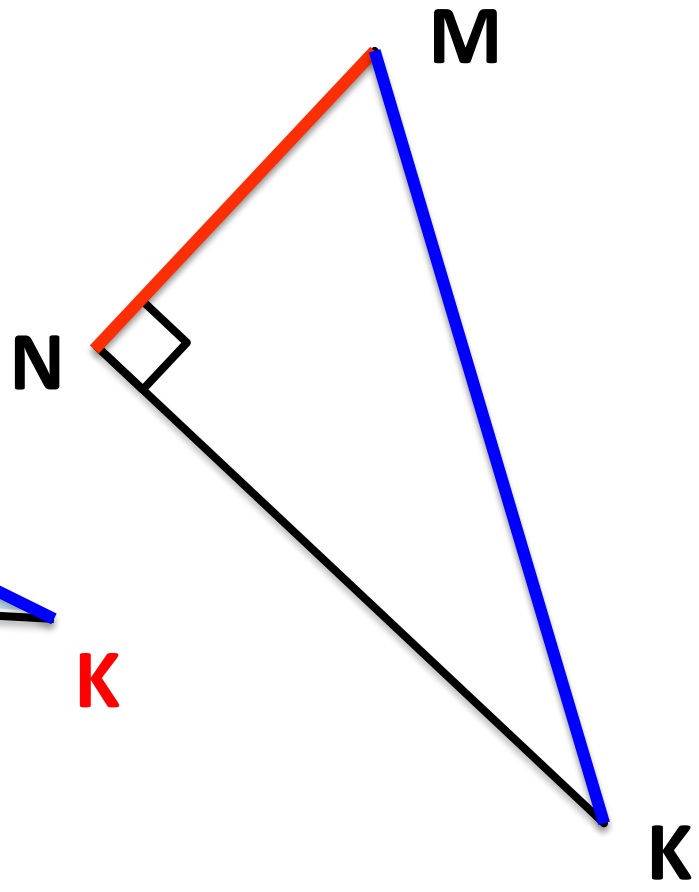

Если гипотенуза и катет одного прямоугольного треугольника соответственно равны гипотенузе и катету другого, то такие треугольники равны.

©Ишутченко Н. Ф.

Являются ли треугольники прямоугольными? Почему?

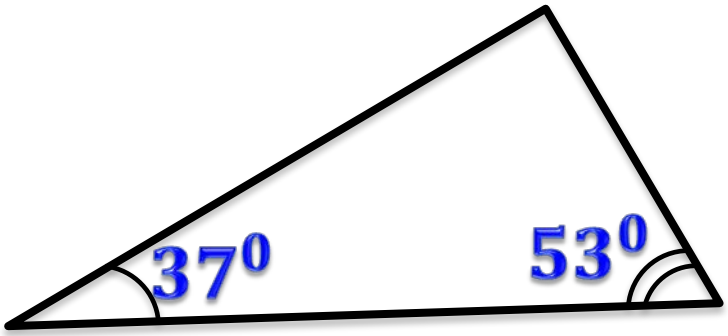

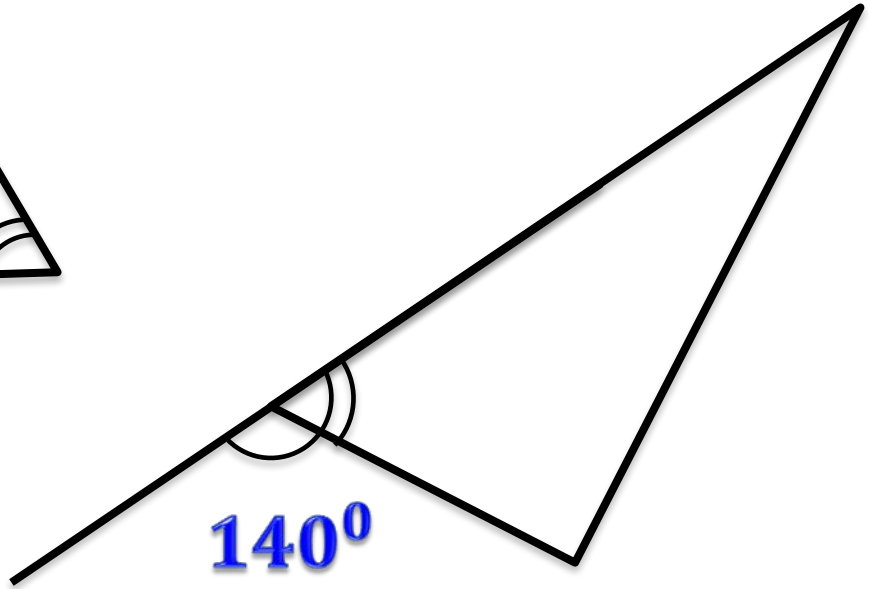

©Ишутченко Н. Ф.

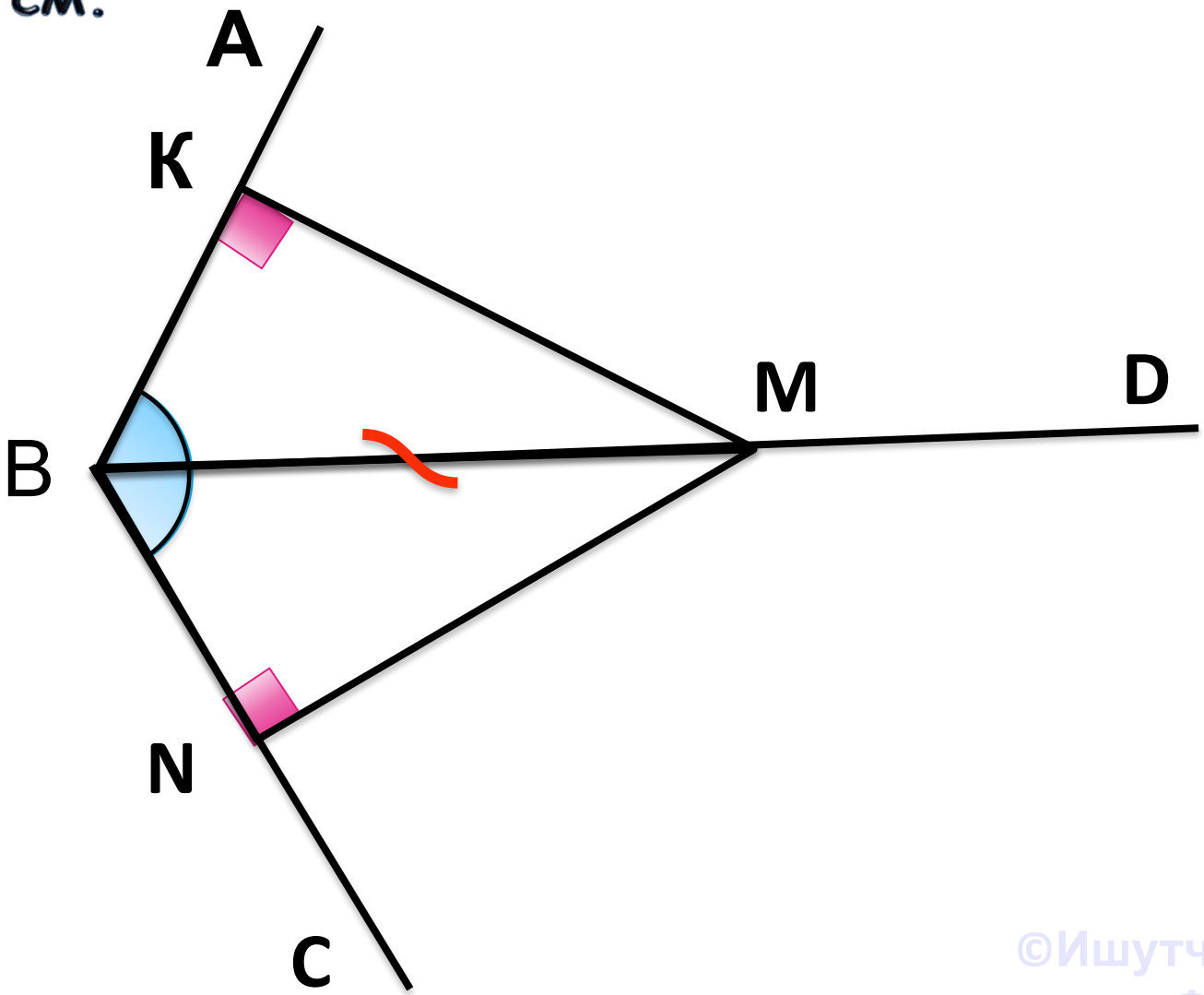

Из точки M, лежащей на биссектрисе BD угла ABC, опущены перпендикуляры MK и MN на стороны угла. Докажите, что BK=BN/ Найдите BK, если $\angle ABC = 120^0$, BM = 12 см.

©Ишутченко Н. Ф.