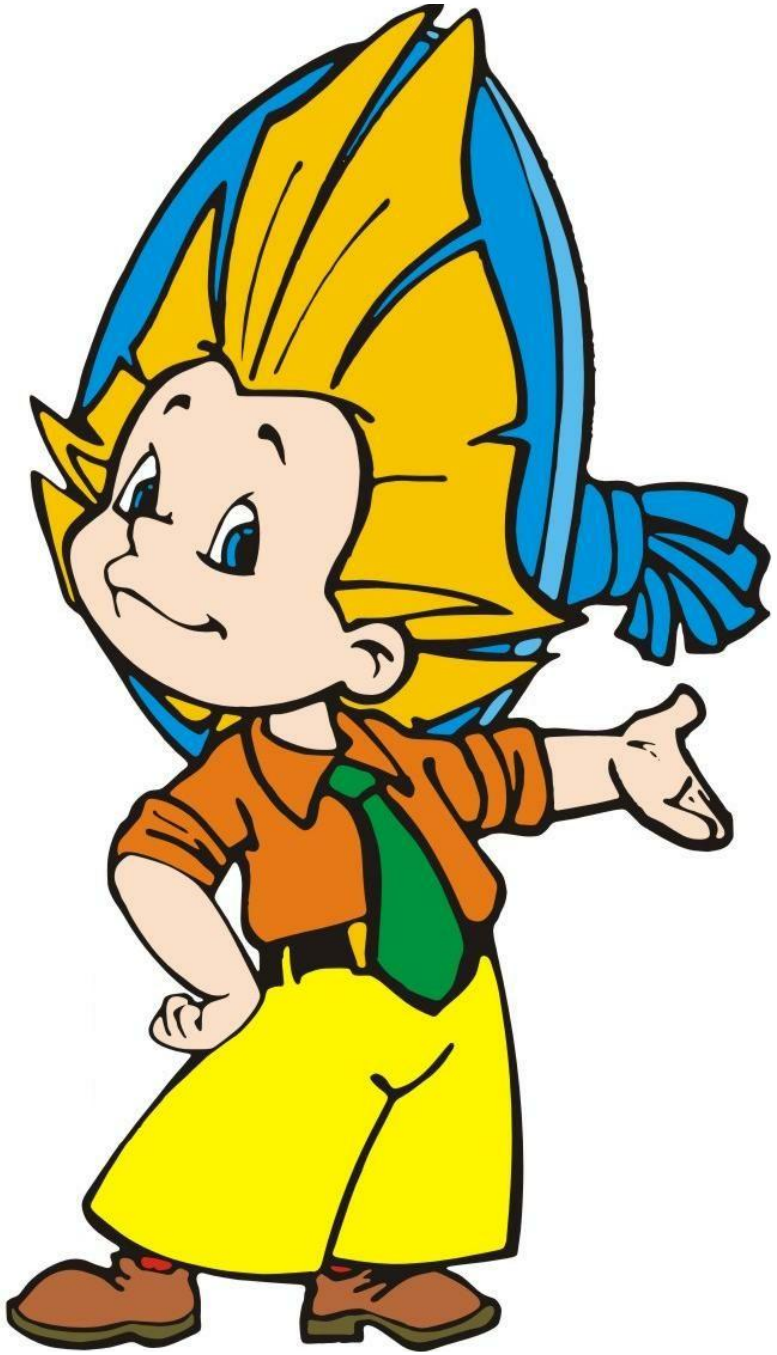

Урок математики в 1 классе

У кого большая шляпа?
Кто бездельник и растяпа?
Кто хвастун, болтун, зазнайка?
Знают все, малыш - ....

Устный счет

- Счёт в пределах 10 в прямом и обратном порядке начиная с 1, 10, через 1.

- Какое число идёт за числом: 2, 6, 9?
- Какое число идёт перед числом: 4, 8, 3?
- Какое число стоит между числами: 7 и 9, 5 и 7, 0 и 2?
- Назовите соседей числа: 3, 7.
- Как получить следующее число? (предыдущее число)

РЕБУС

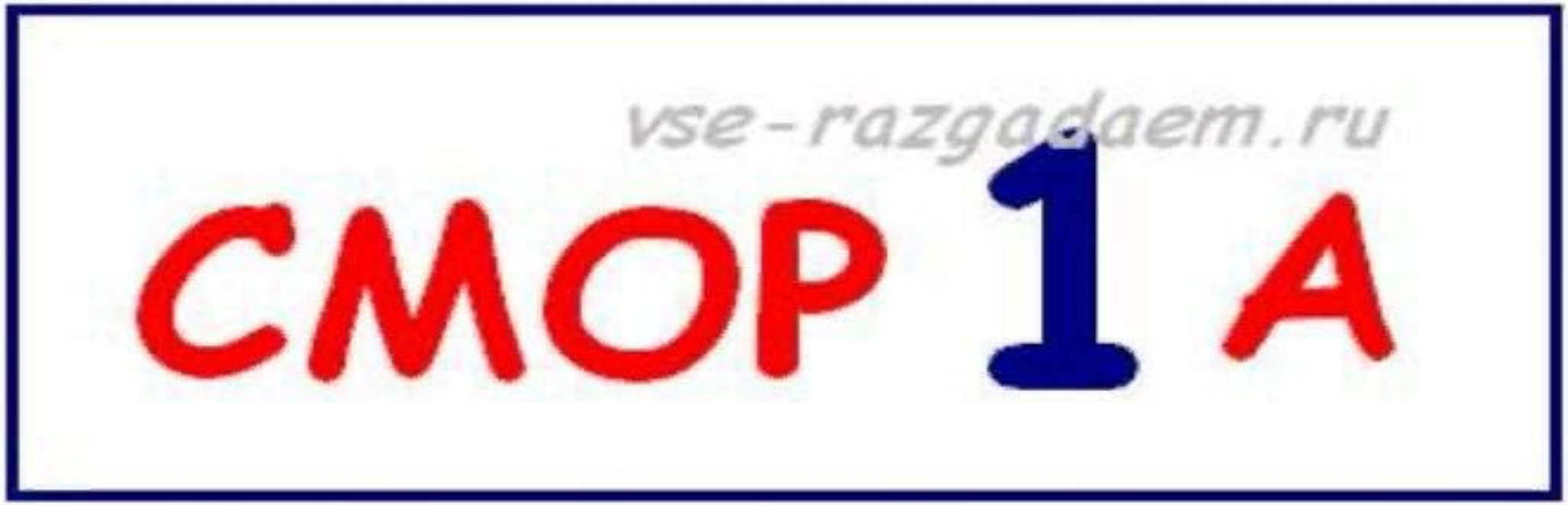

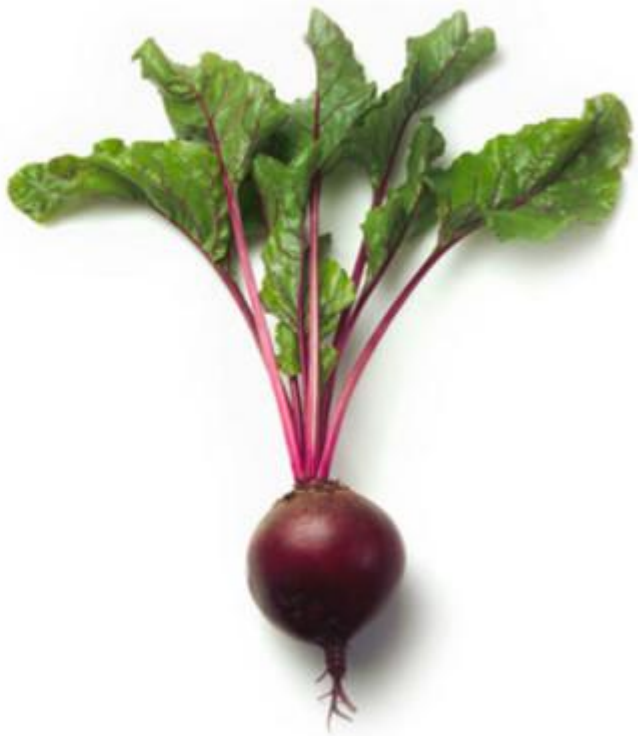

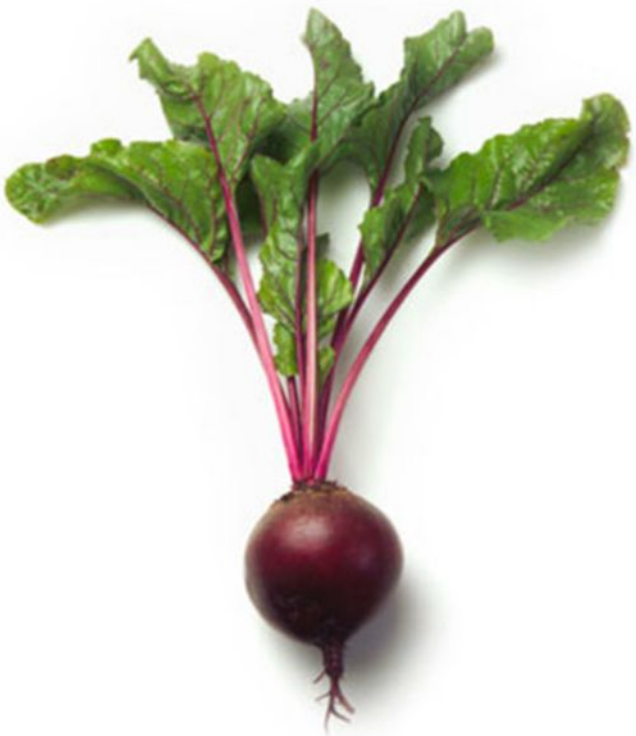

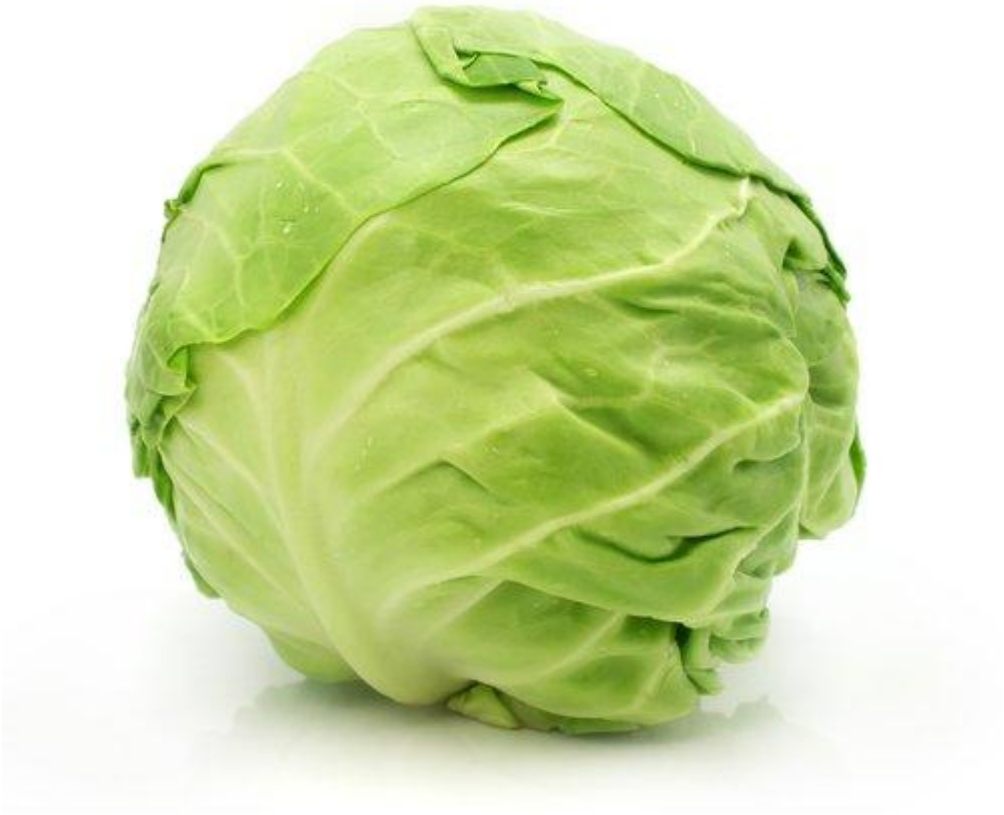

1) На базаре купили 2 свеклы и 1 кочан капусты. Сколько всего овощей купили?

2) На базаре купили 2 свеклы и 1 кочан капусты. Овощи очень полезные.

ЗАДАЧА

На базаре купили 2 свеклы и 1 кочан капусты. Сколько всего овощей купили?

$$2+1=3$$

На базаре купили 2 свеклы и 1 кочан капусты. Сколько всего овощей купили?

условие
вопрос
решение
ответ

ФИЗМИНУТКА

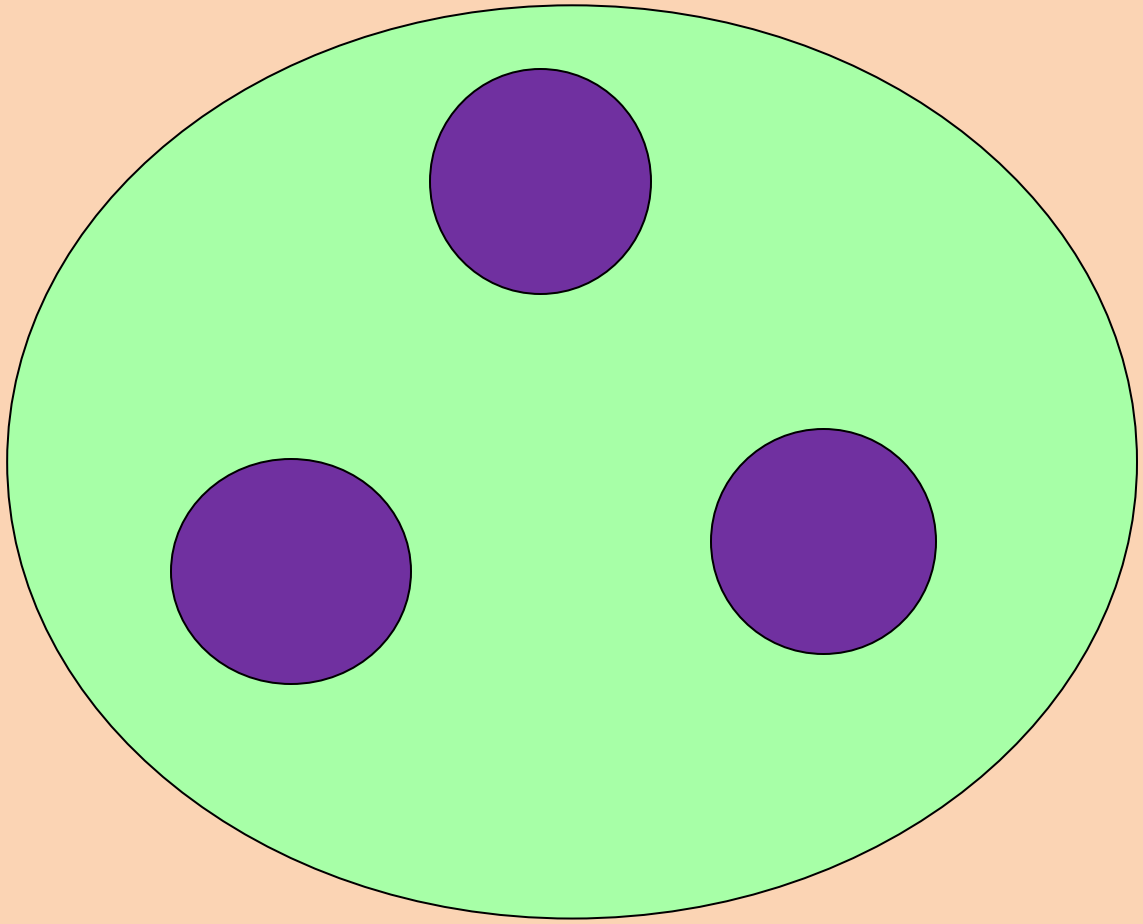

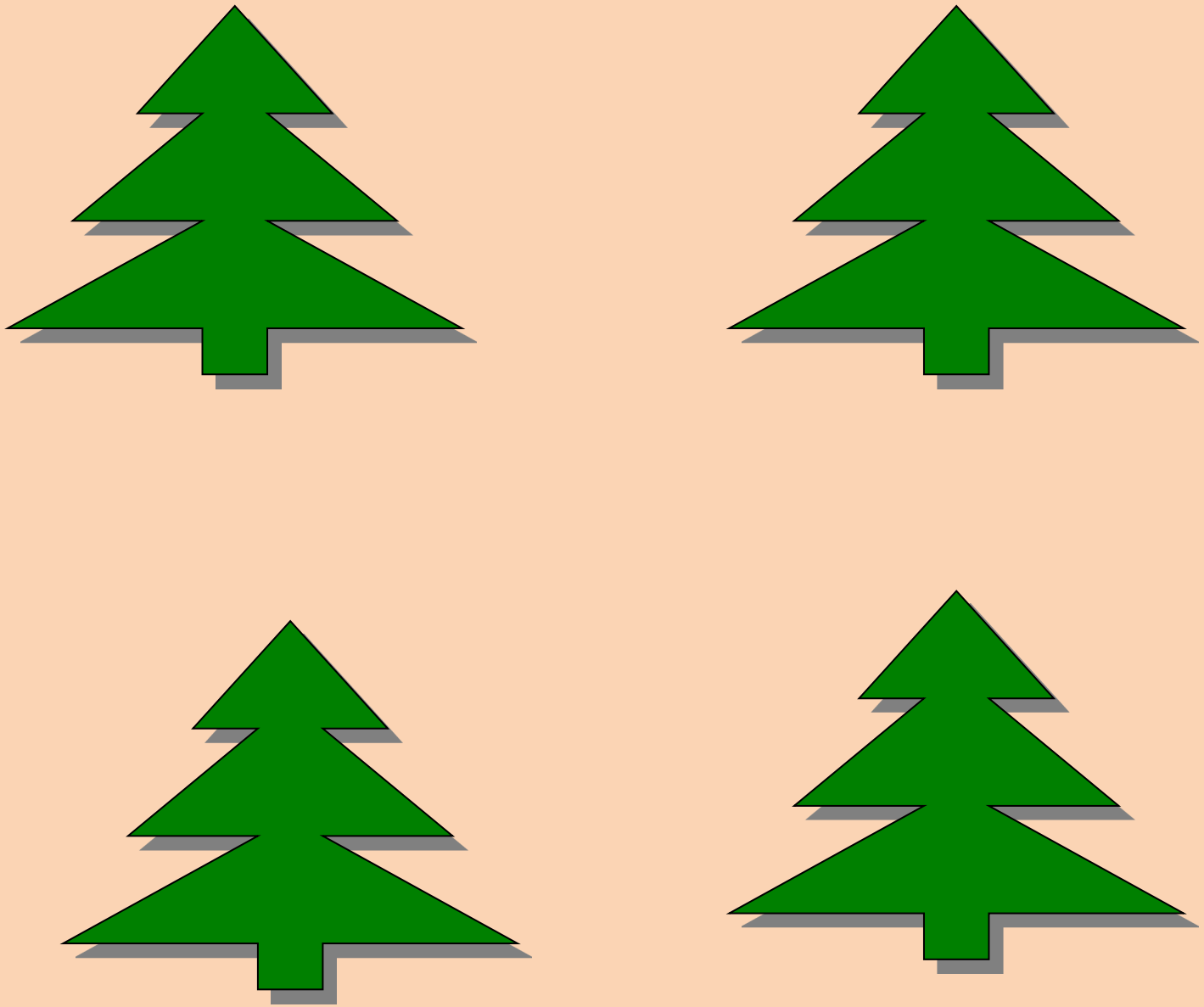

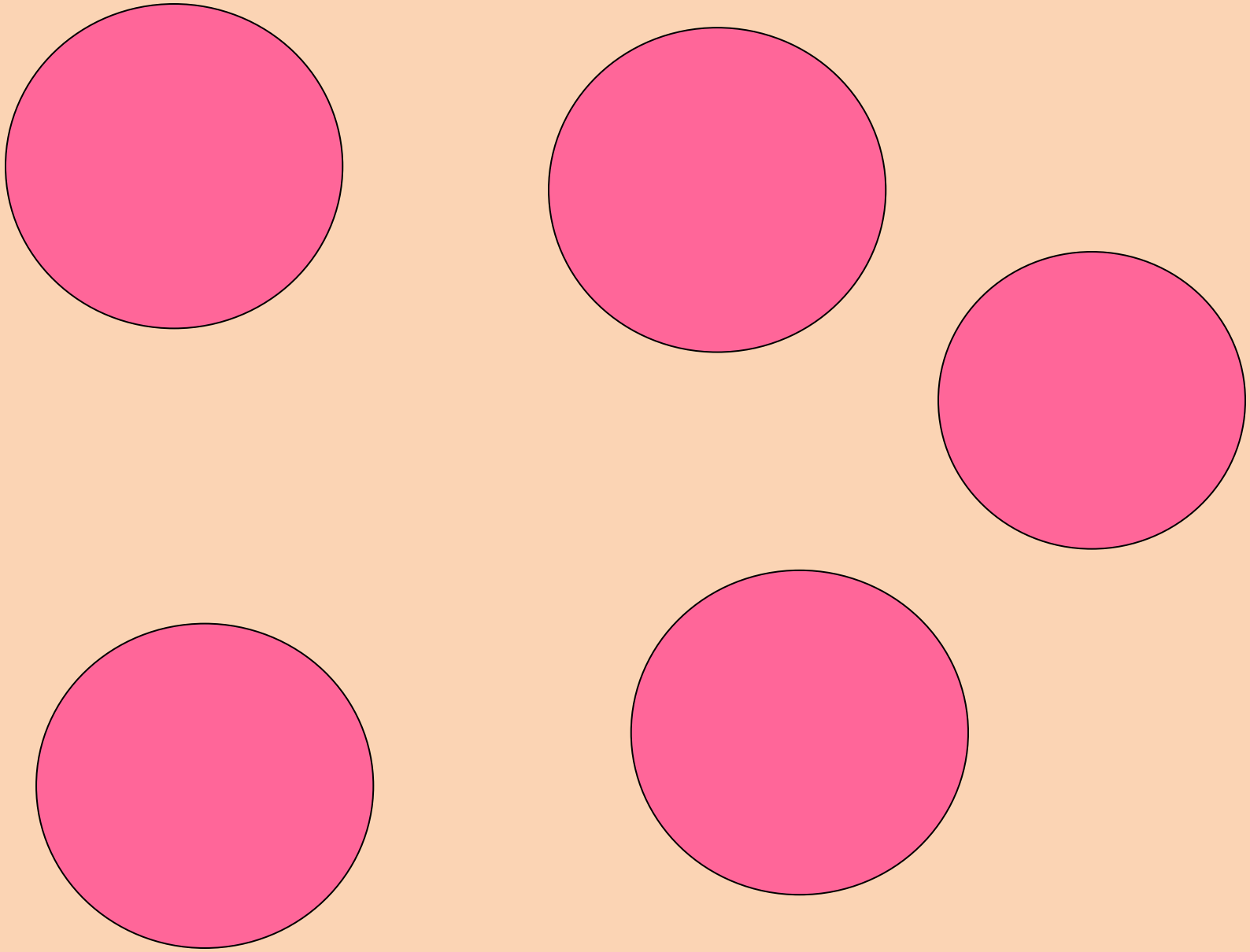

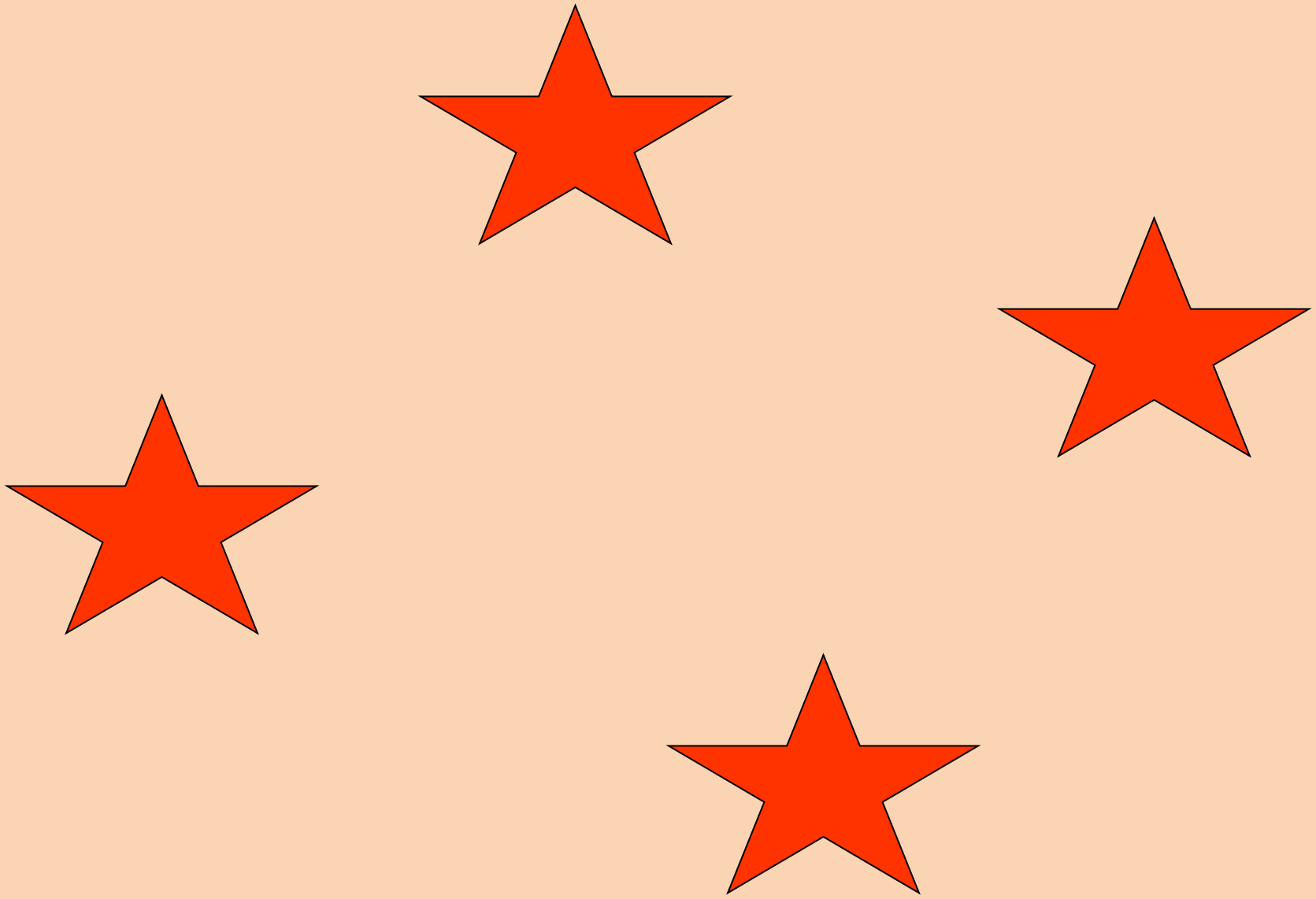

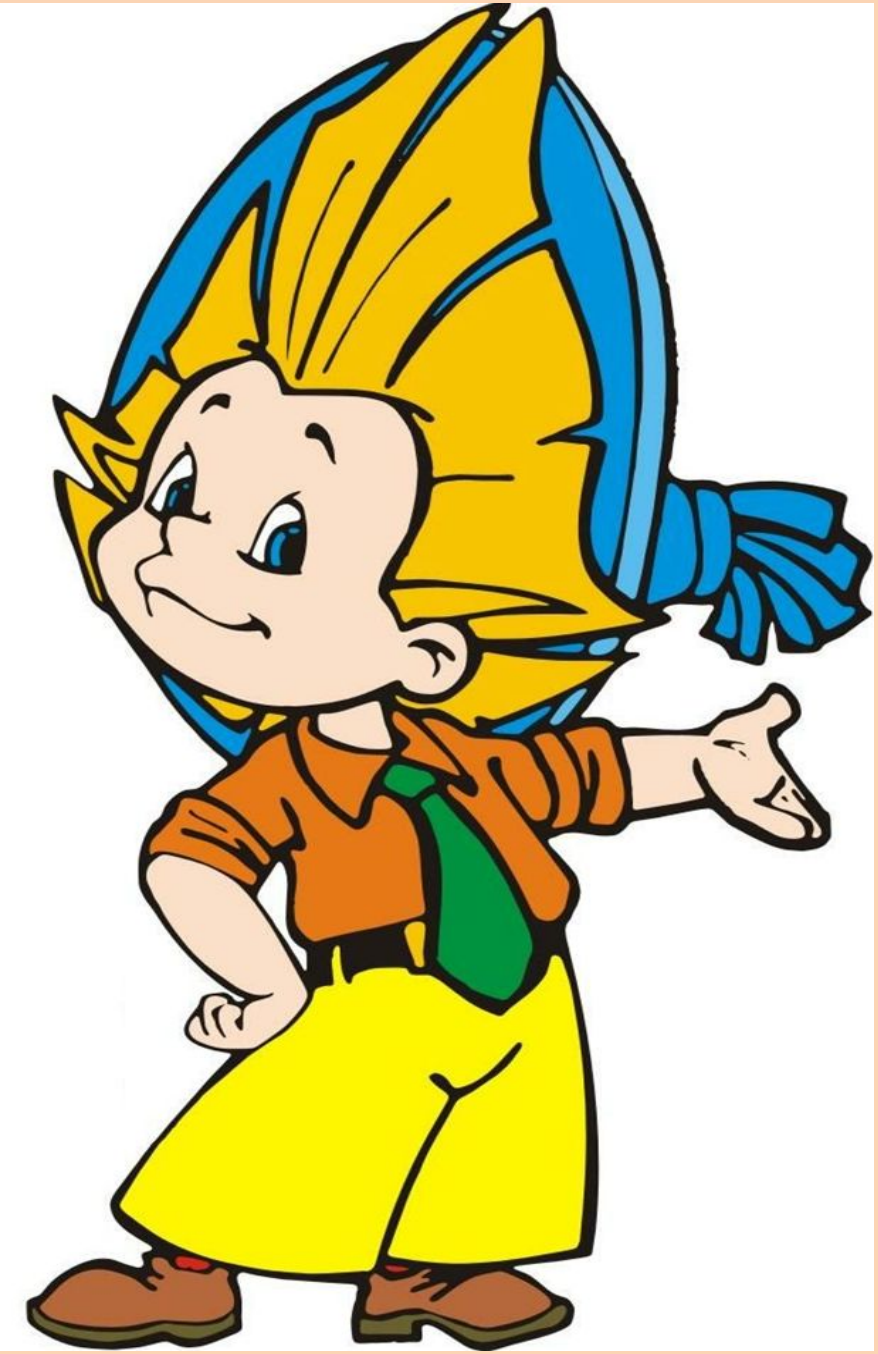

СПАСИБО ЗА УРОК!

Все большие молодцы!