Презентация по математике. «Вставляем пропущенное число с дракончиками»

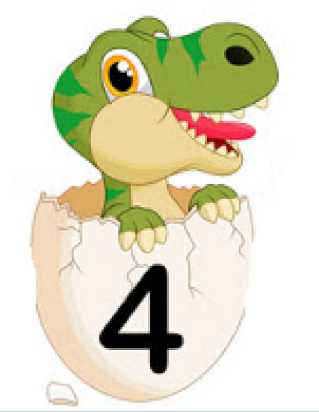

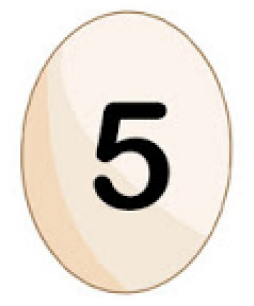

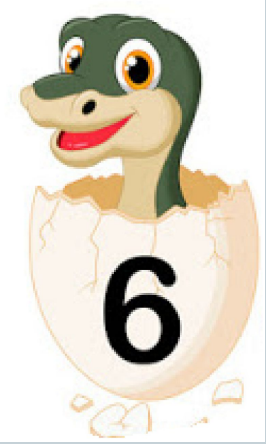

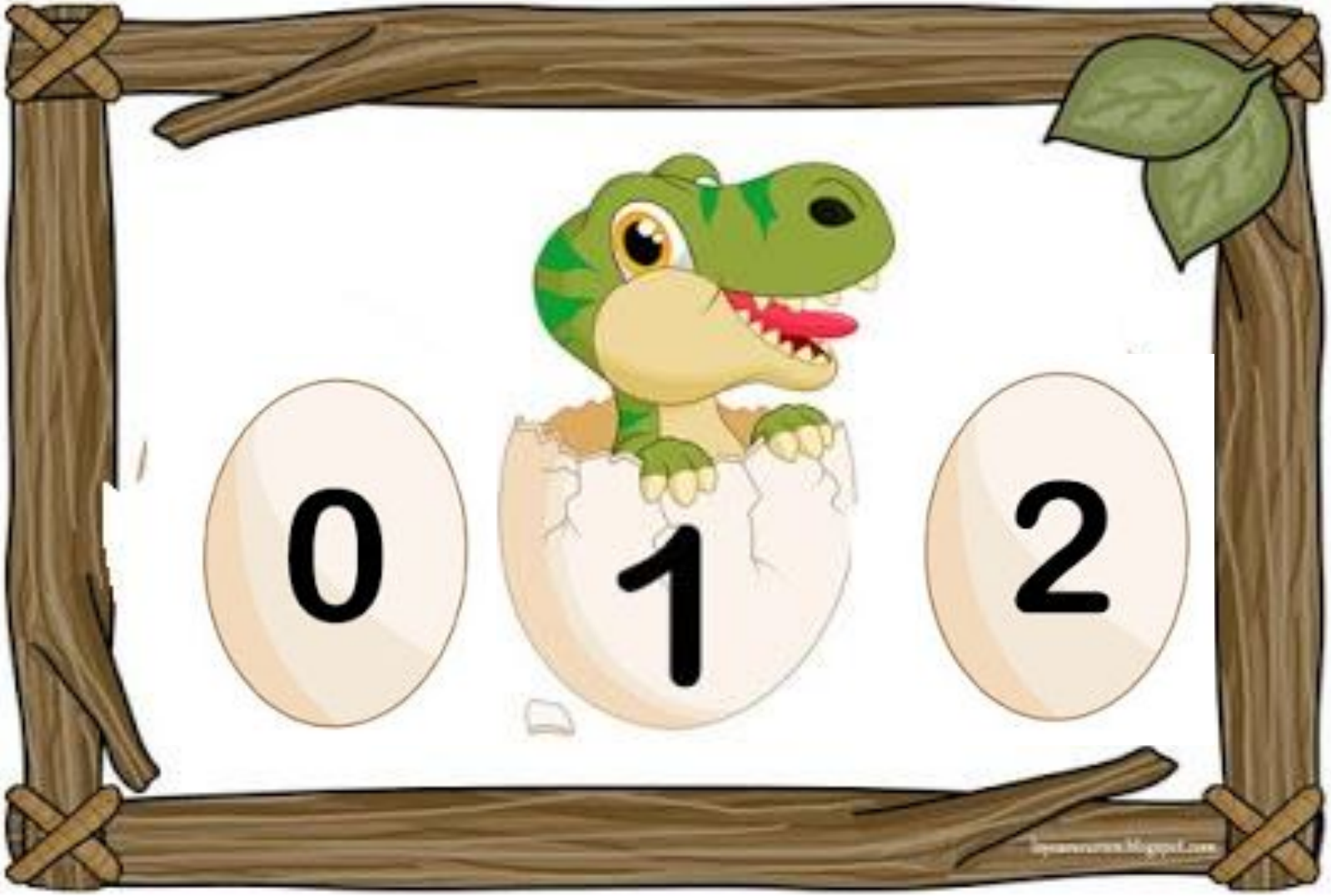
0
1
2

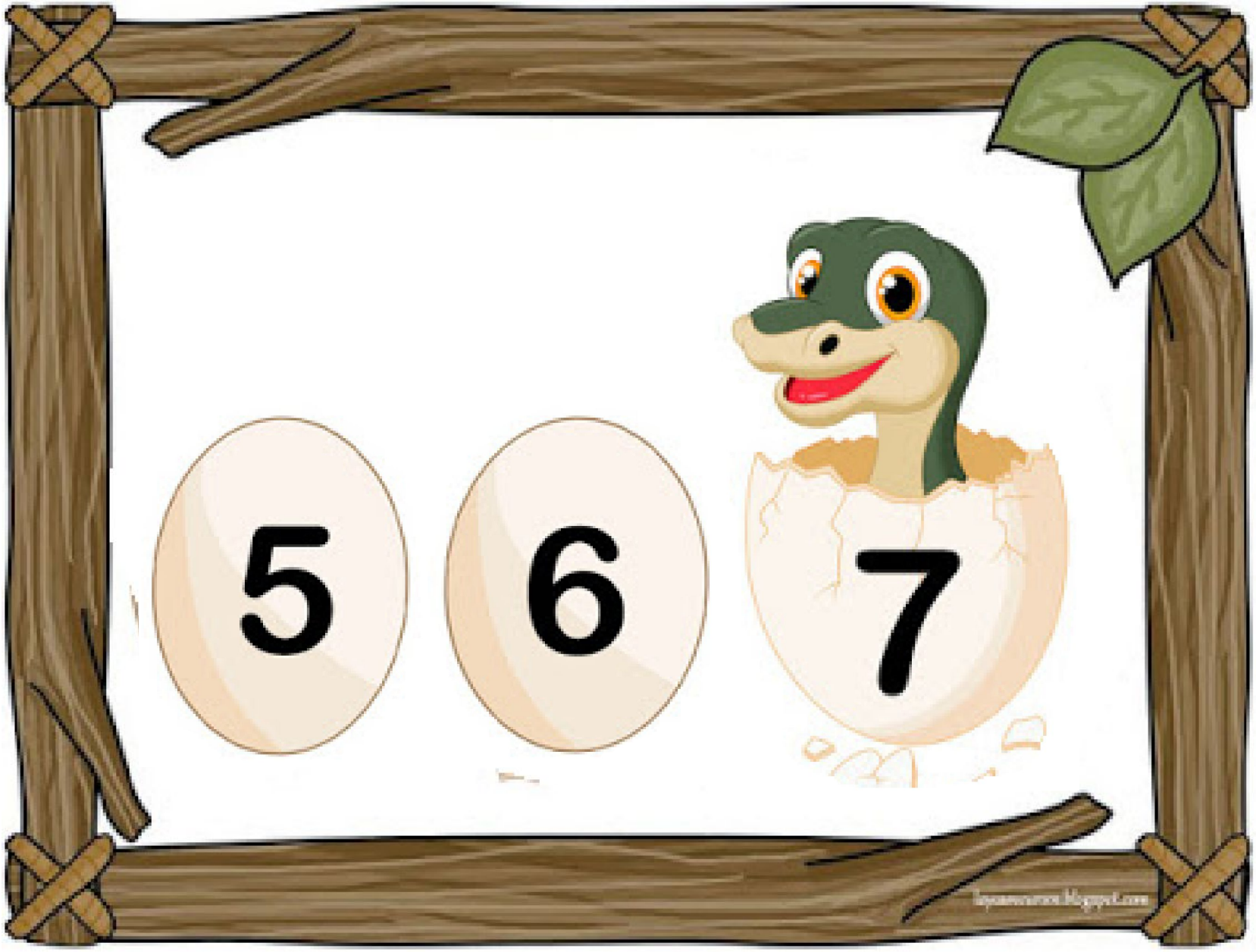
5
6
7

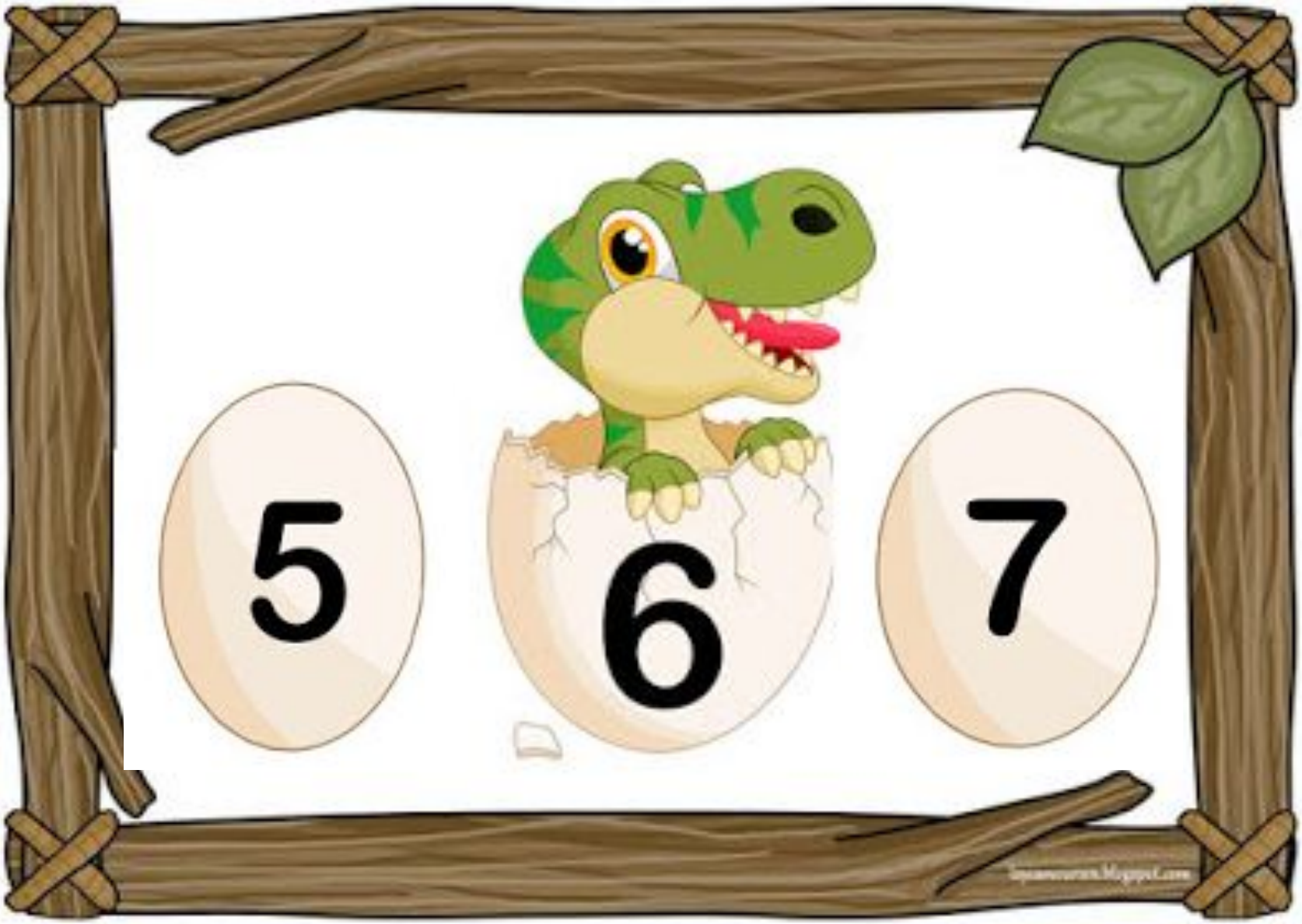
5
6
7

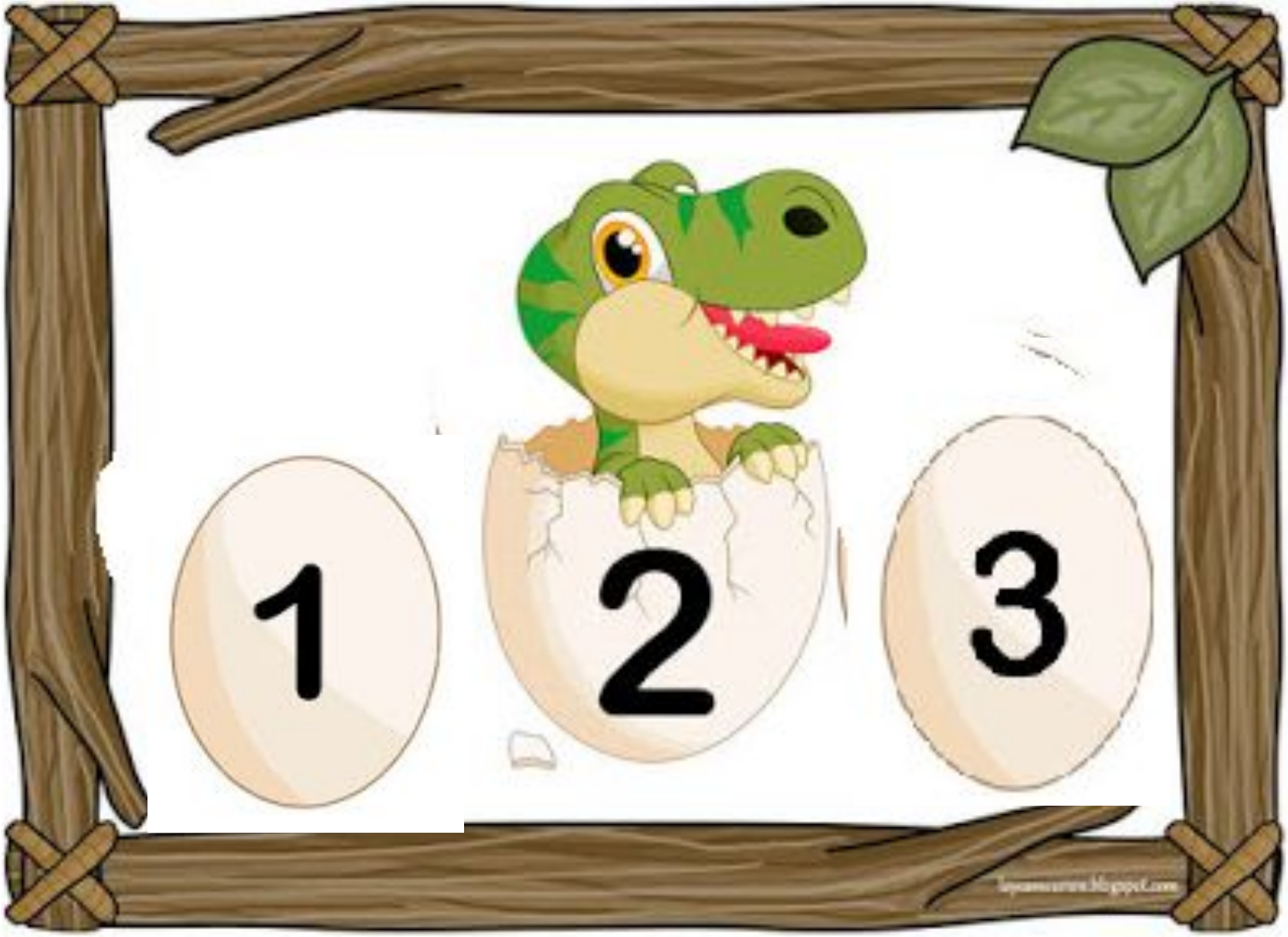
1
2
3

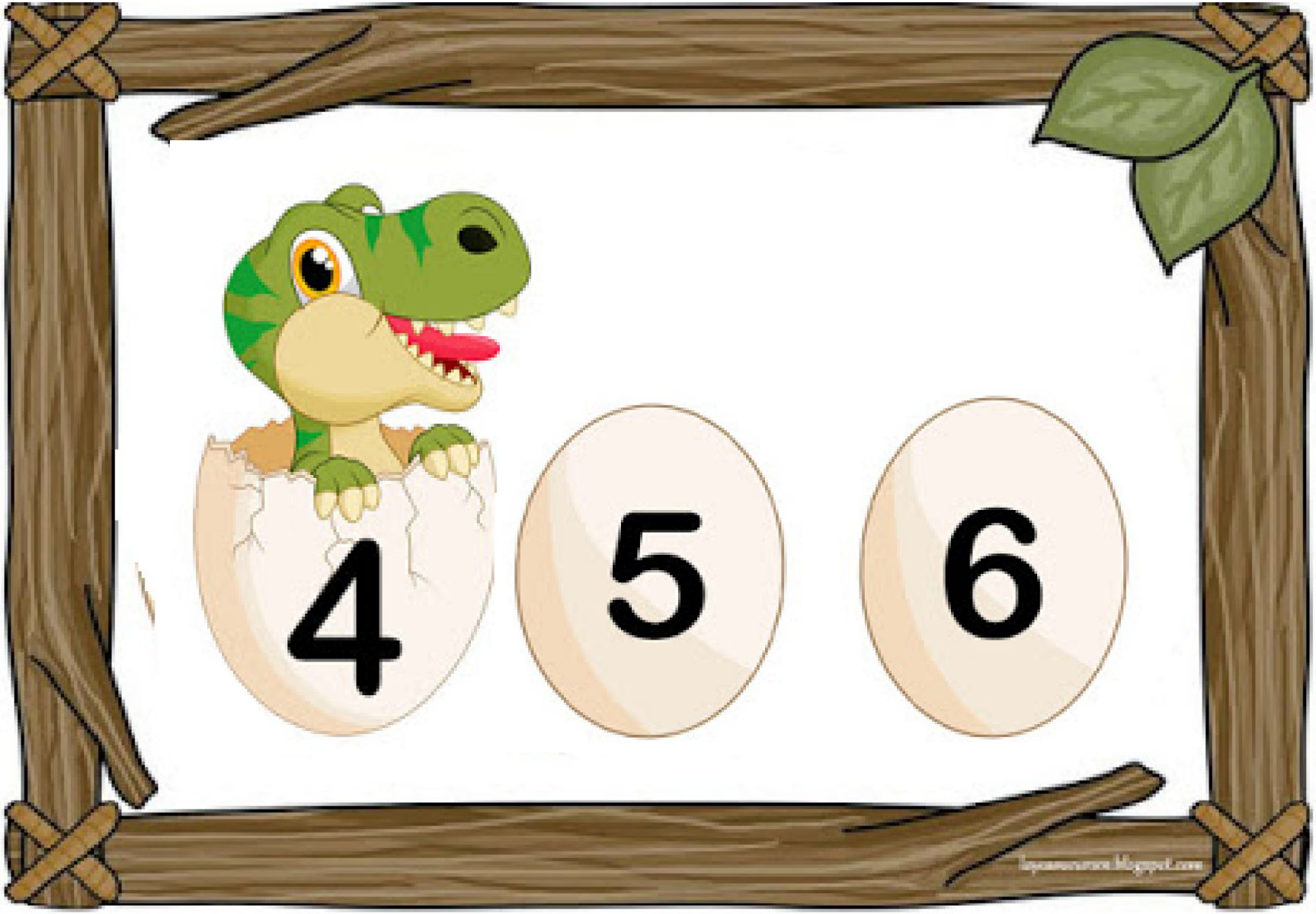
4
5
6

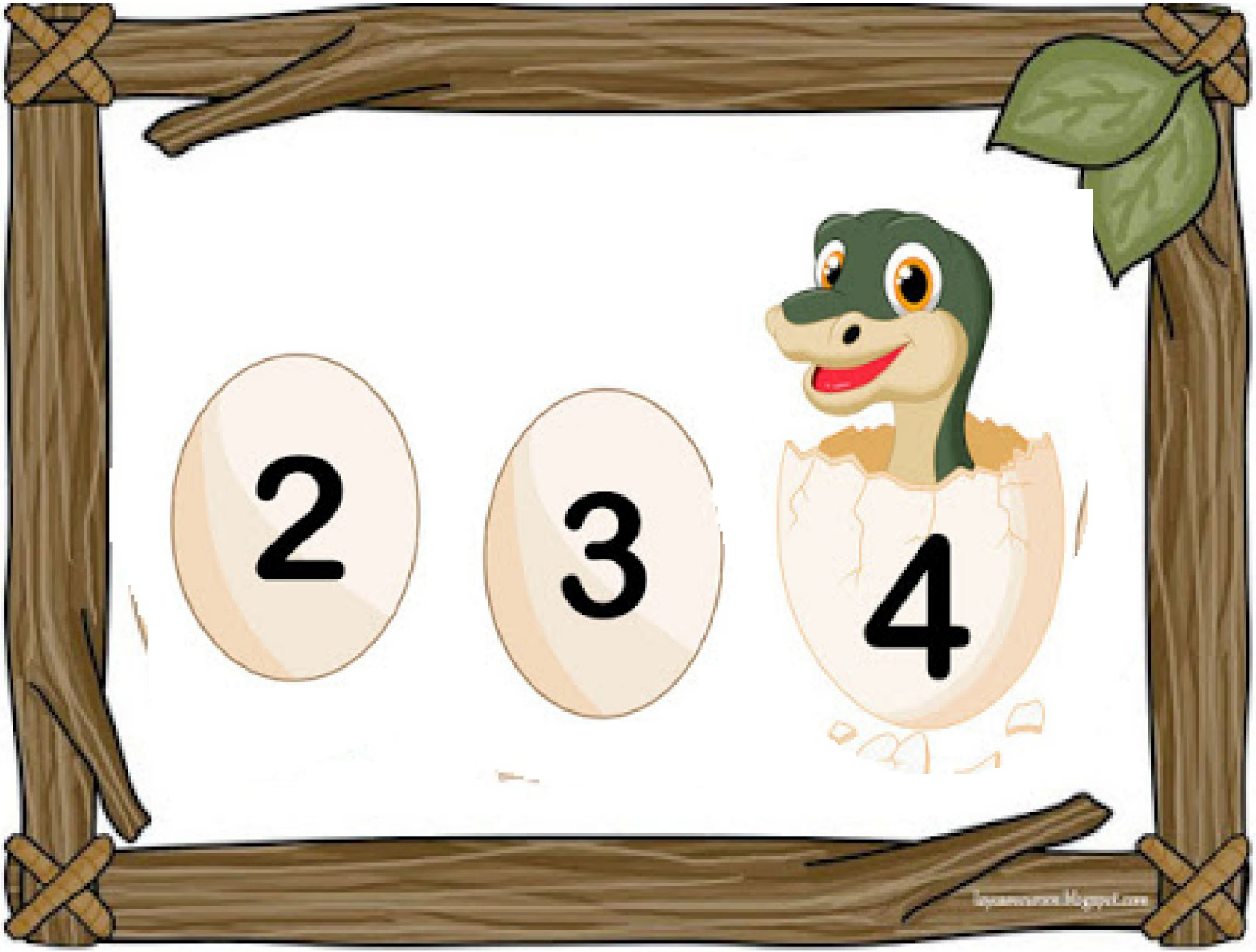
2
3
4

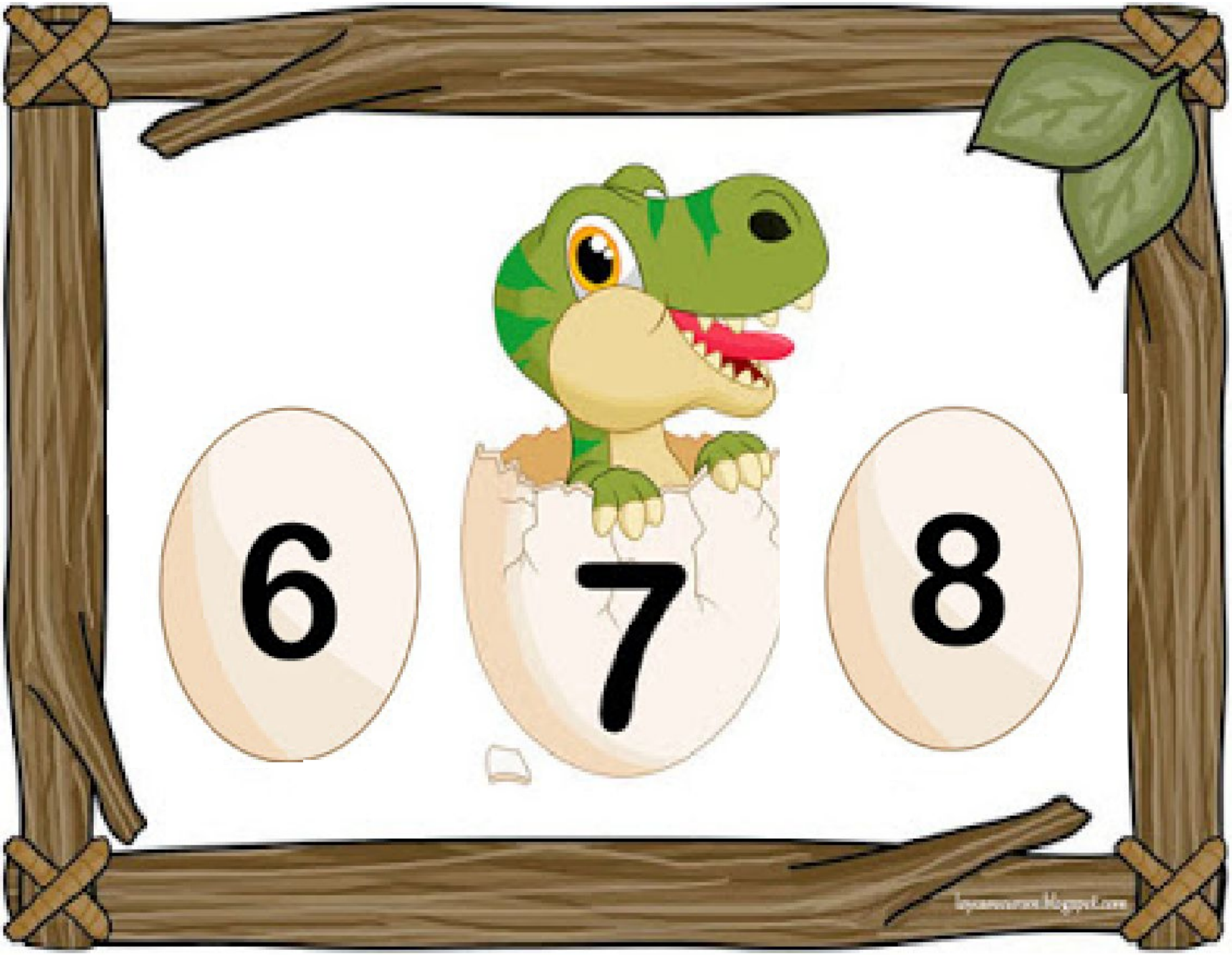
6
7
8

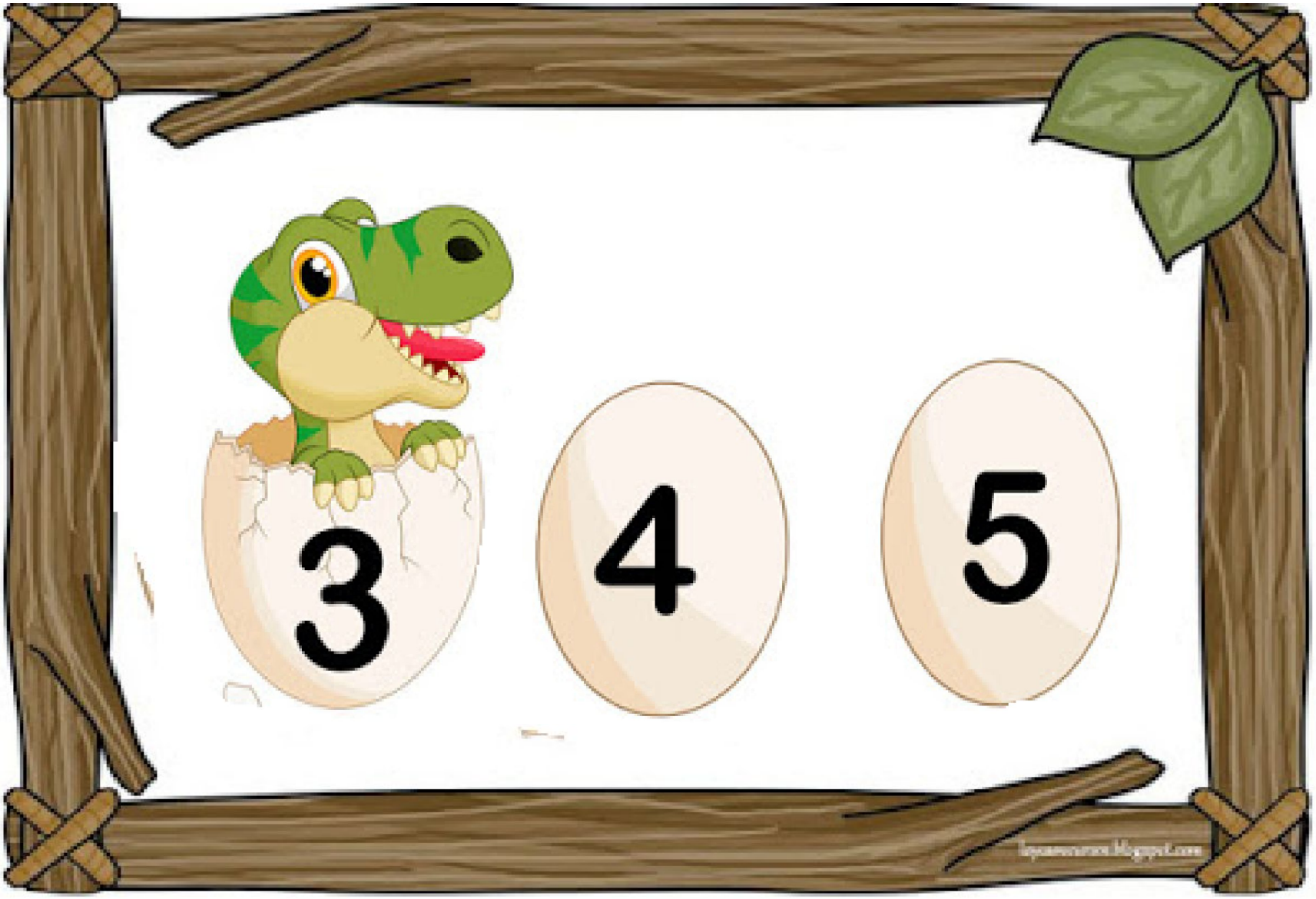
3
4
5

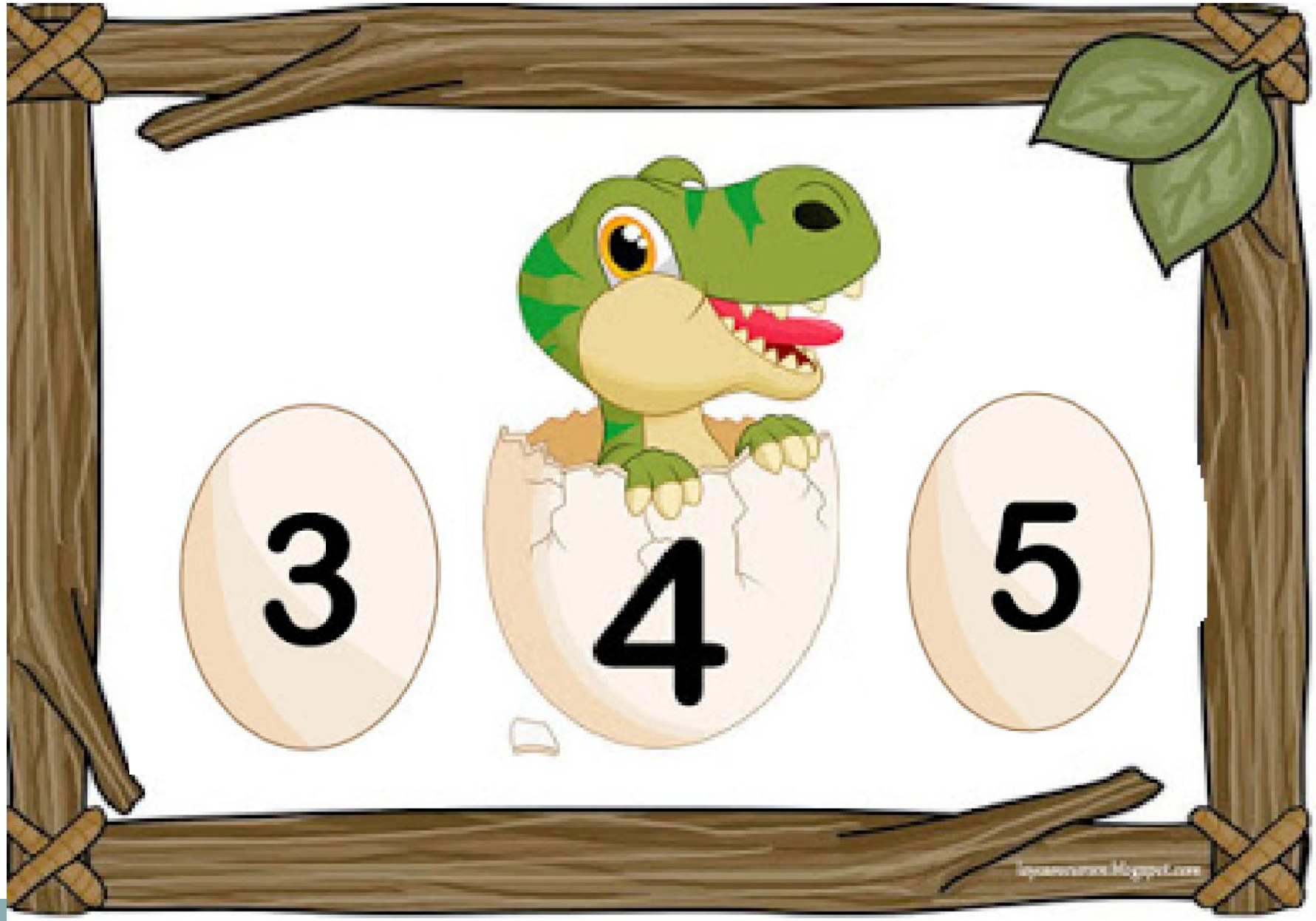
3
4
5

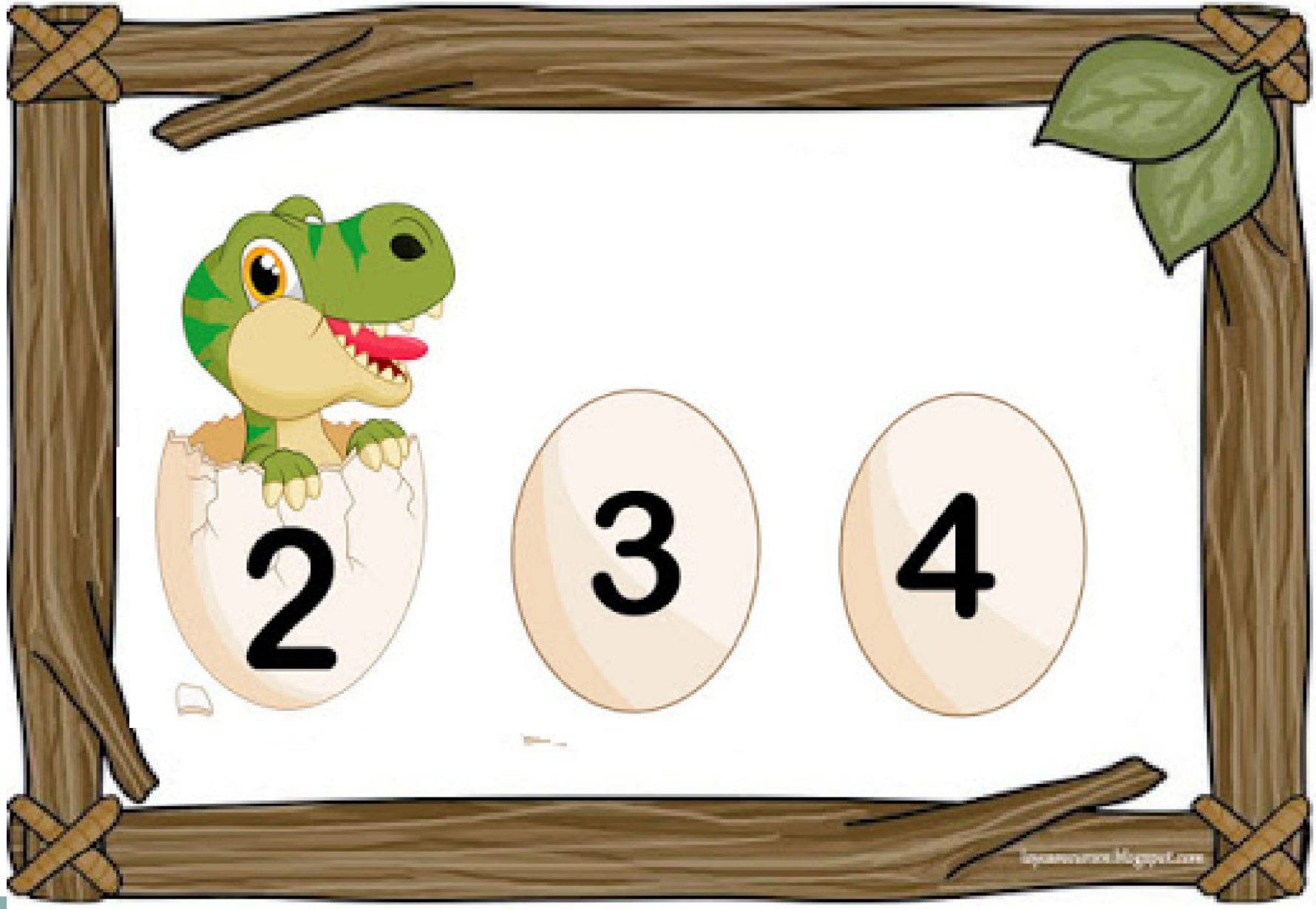
2
3
4

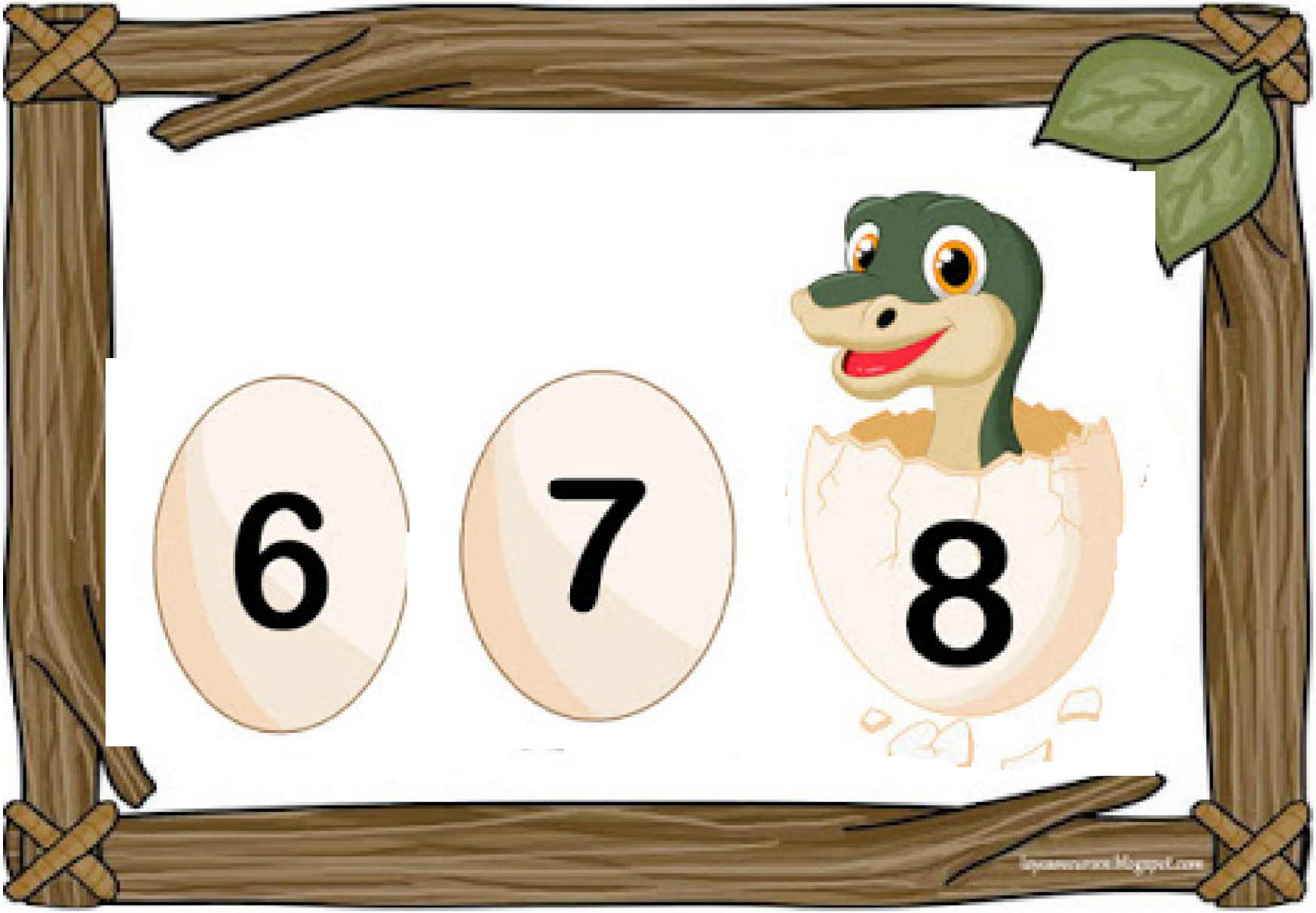
6
7
8

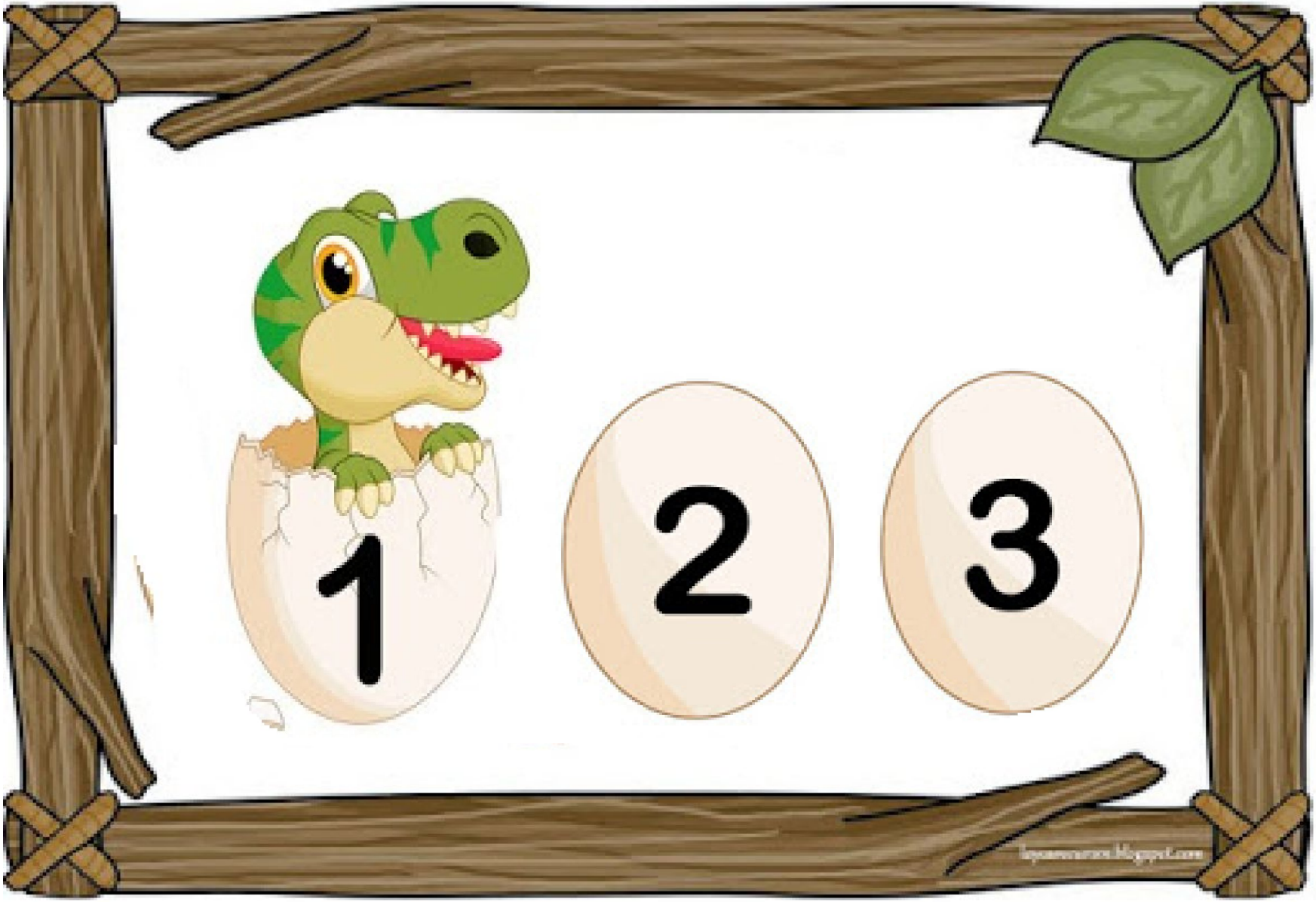
1
2
3

Молодцы