Повторение изученного

Математика

1 класс

Посмотрите мультфильм

-Что ты повторил из мультика?
- Посчитай от 0 до 20, от 20 до 0
- Назови круглые числа.
- Назови чётные числа?
- Назови число, которое стоит между 10 и 12.
- Назови соседей числа 19.

-Ребята, помогите мне решить задачи. Сможете?

-Решайте устно.

11. В телепередаче выступали 4 большие собаки и столько же маленьких. Сколько всего собак выступало в этой передаче?

4+4 = 8 (с.)

13. На первой полке 10 книг, а на второй — на 4 книги больше. Сколько книг на второй полке? Сколько всего книг ...?

10 + 4 = 14 (кн.)- на 2 полке

10 +14= 24 книги всего

2.

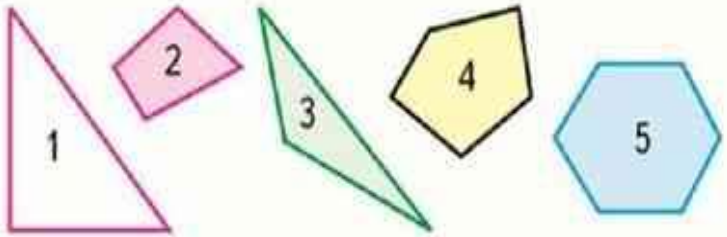

Назови каждый многоугольник.

15.

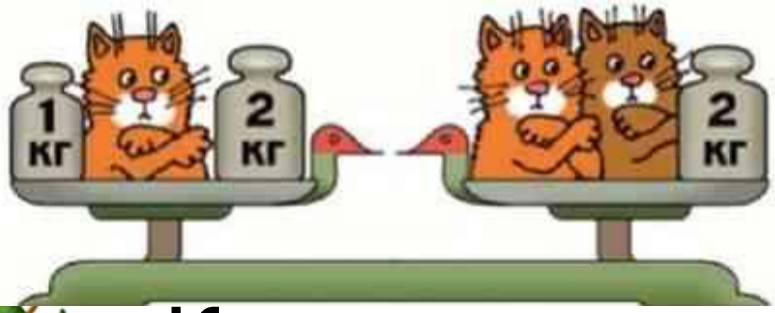

Узнай по рисунку массу одного котёнка. (Все эти котята одинаковой массы.)

Кот весит – 1 кг

СПАСИБО,
Ребята!

До новых
встреч!