Конкурс «Красноречие»

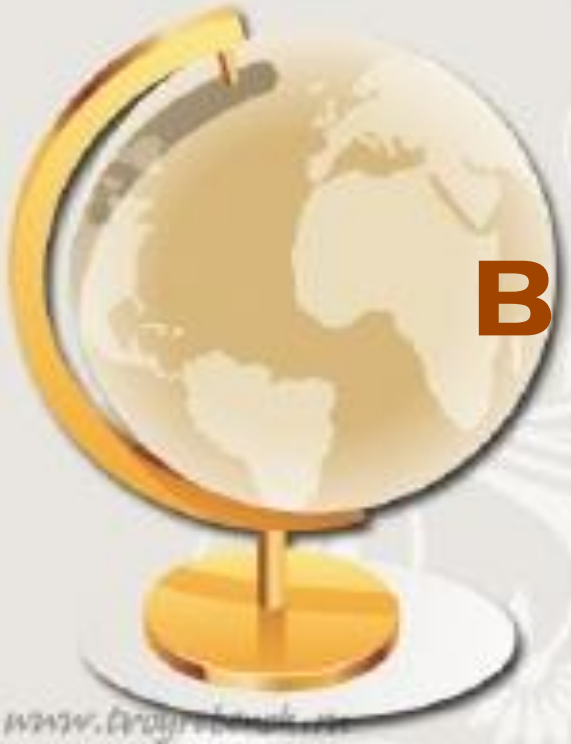

«Значение географии в жизни человека»

Конкурс «Разминка»

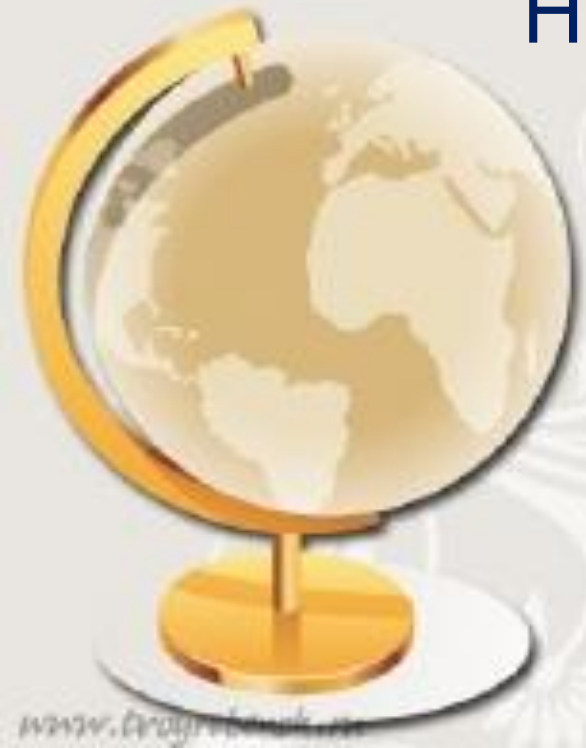

Правила игры:

Необходимо ответить на большее количество вопросов за 1 минуту

Конкурс «Географическая математика»

Какому расстоянию на местности соответствует отрезок длиной 2см на картах масштабом:

а) 1:50 000;
б) 1:800 000;
в) 1:25 000 000?

1. Один из героев Жюля Верна совершил фантастическое путешествие к центру Земли через кратер потухшего вулкана в точке 64° с. ш., 21° з. д. Скажите, как называется остров, на который поместила вулкан фантазия Жюля Верна.

2. В 1856 г. английский путешественник Давид Ливингстон совершил открытие замечательного объекта. Найдите его на карте по координатам 18° ю. ш., 26° в. д.

3. Этот остров имеет несколько названий: Рапа-Нуи, Вайгу, но чаще его обозначают под другим названием. Найдите его на карте *(27° ю. ш., 109° з. д.)*.

4. Самый высокий водопад мира низвергается с высоты 1054 м. Укажите его название, если его координаты 6° с. ш., 61° з. д.

5. 10 января 1821 г. русская экспедиция на судах «Восток» и «Мирный» открыла остров. Его координаты 69о ю.ш. и 91о з.д. найдите и назовите этот остров

6. Корабль находящийся в точке 30 о ю. ш 70 о в.д. потерпел крушение, радист передал координаты своего корабля и попросил помощи. В район бедствия направились два корабля «Надежда» *(30о ю.ш. 110о в.д.)* и «Вера» *(20о ю.ш. 50о в.д.)*. Какой корабль придет быстрее на помощь гибнущему судну?

Конкурс «Путешественники»

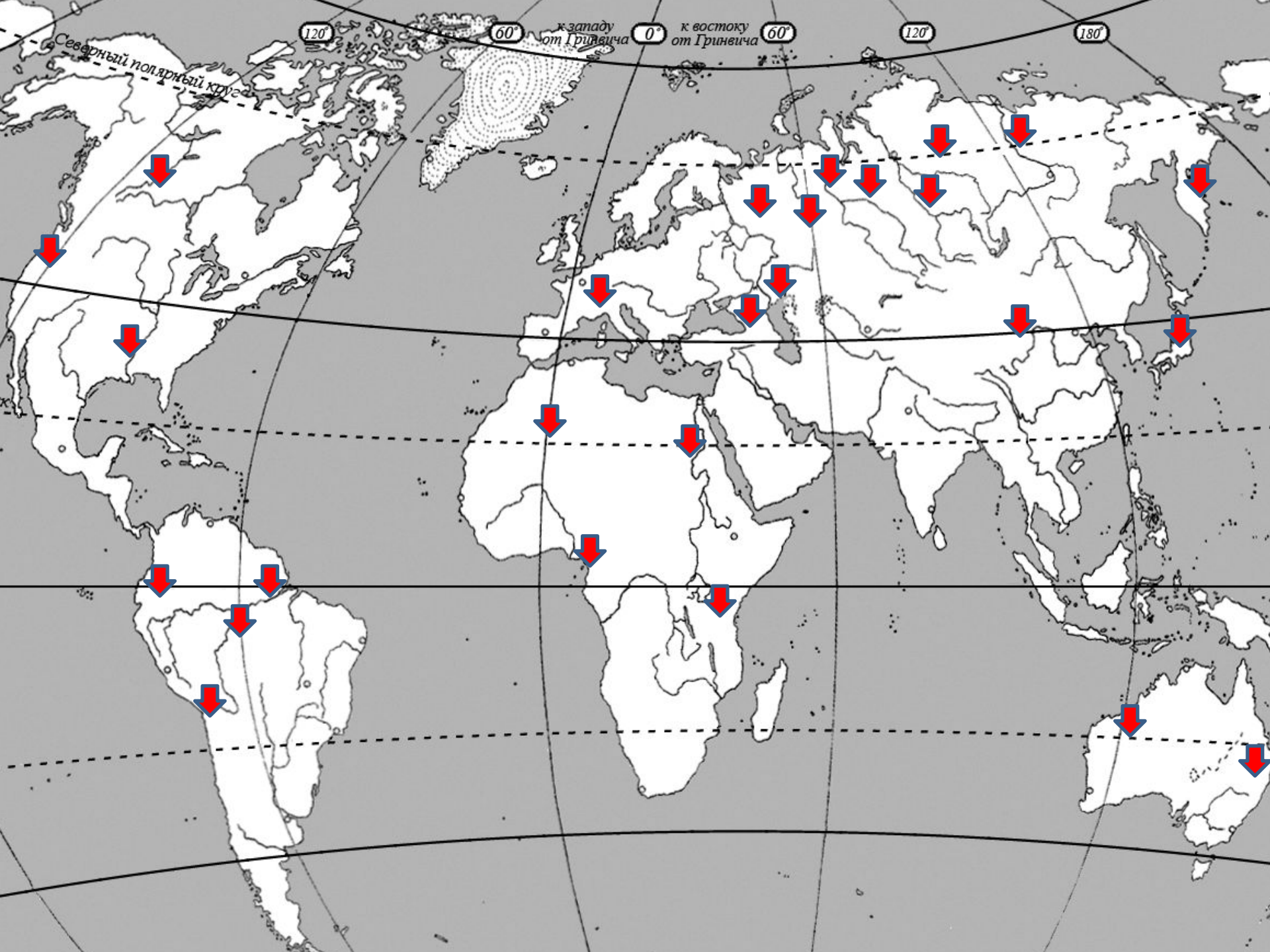

Ваня очень любит путешествовать. Этим летом он побывал на севере нашей страны , на полуострове, который говорит о своем размере. Полуостров _____ находится на севере одной из крупнейших равнин мира _____ Свое путешествие он начал от крайней северной точки полуострова _____, направился на север на 750 км до устья самой длинной реки России _____. Затем он продвигался в юго-западном направлении на 1000 км до третьей по высоте вершине _____ гор. Высота составляет_____ м. Далее его маршрут лежал на запад до северной столицы России_____, находящегося на побережье _____ залива, протяженность маршрута примерно 1500 км. И последнее путешествие он совершил на расстояние в 2000 км на юго-восток нашей страны до единственного места ниже уровня моря на современной территории России_____ низменности.

Задание: Перечислите географические объекты, где побывал Ваня.

120°
60°
к западу
от Гринвича
0°
к востоку
от Гринвича
60°
120°
180°
Северный полярный круг

Конкурс «Самый внимательный»

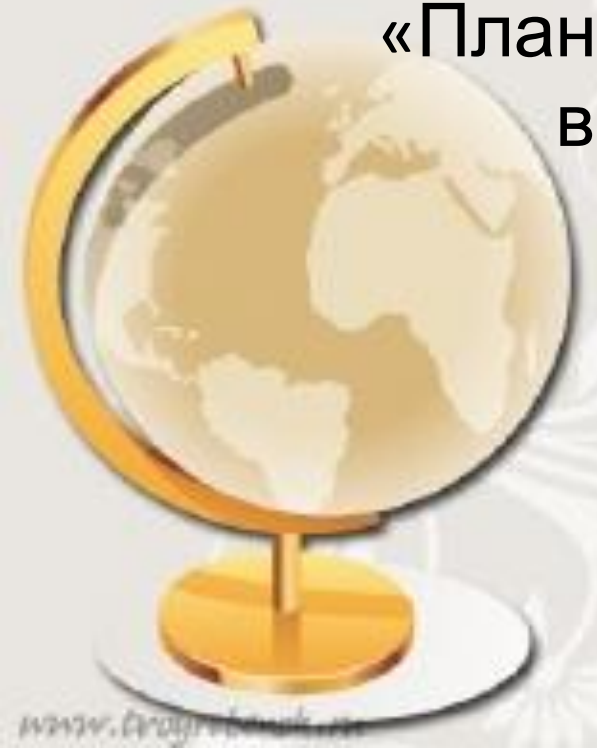

Правила игры:

Если звучит термин или понятие из раздела «Литосфера» то прыгаем назад, если из темы «План и карта» то вперед. Кто был не внимателен, тот выбывает.

Конкурс «Занимательная география»

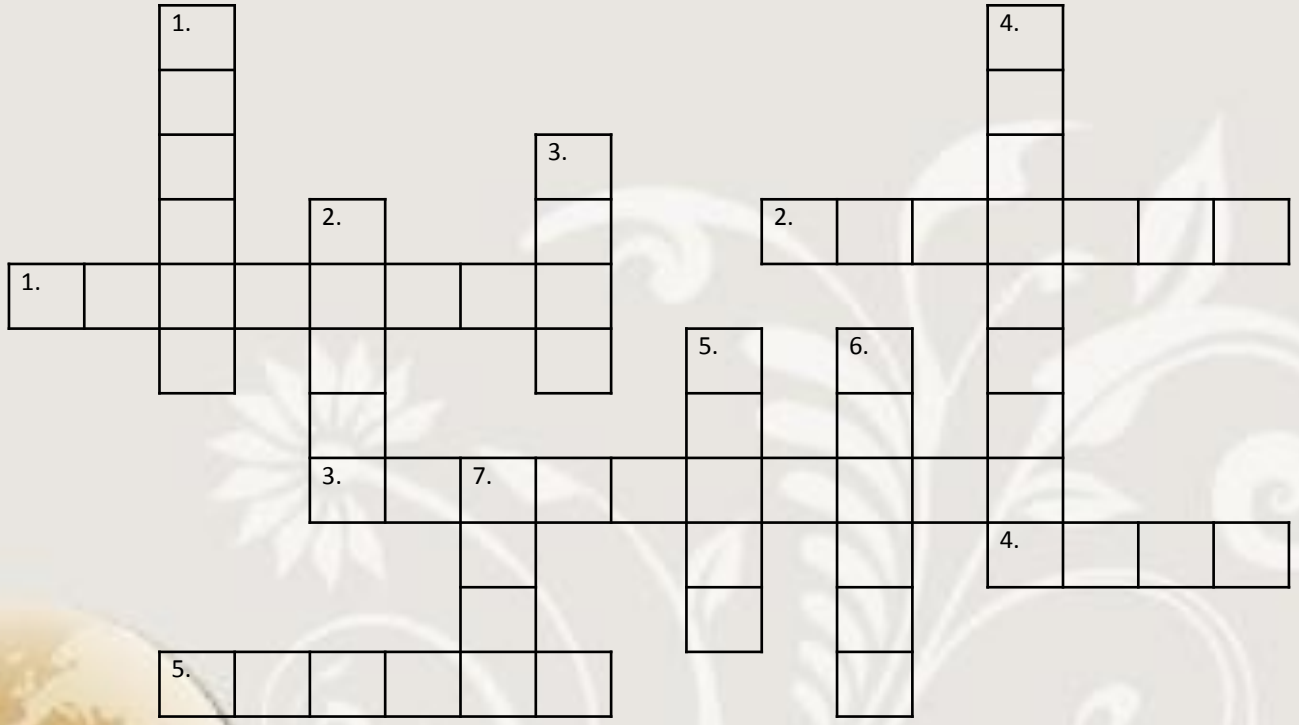

По горизонтали:

1. Участок земной поверхности над очагом землетрясения. **2.** Природное тело с определенным составом и структурой. **3.** Осадочная порода, состоящая из обломков горных пород. **4.** Земная… **5.** Конусовидная гора, состоящая из застывшей лавы.

По вертикали:

1. Магматическая горная порода, состоящая из трех минералов. **2.** Канал, через который изливается магма. **3.** Здесь температура выше 4 000 градусов цельсия. **4.** Осадочная горная порода, из которой образуется метаморфическая порода – мрамор. **5.** Органическая осадочная порода, распространенный вид топлива. **6.** Толщина этого слоя в процентном соотношении – 87 %. **7.** Излившаяся на поверхность магма называется ….

Конкурс «Объясни»

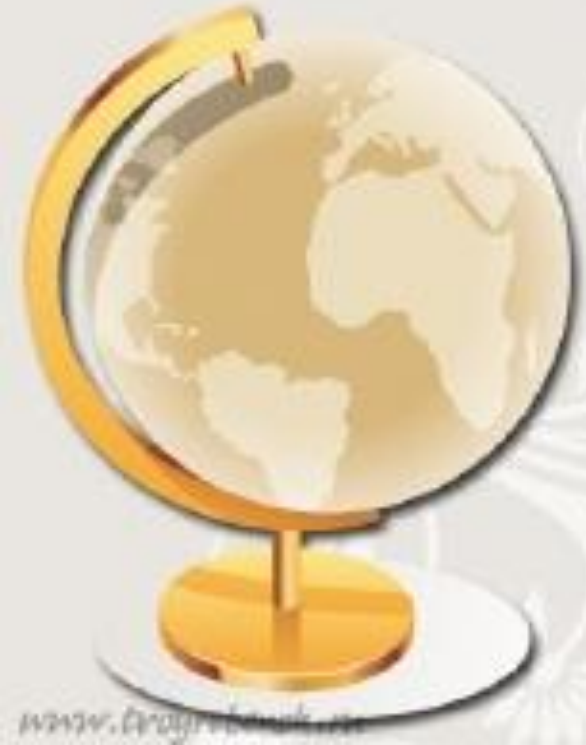

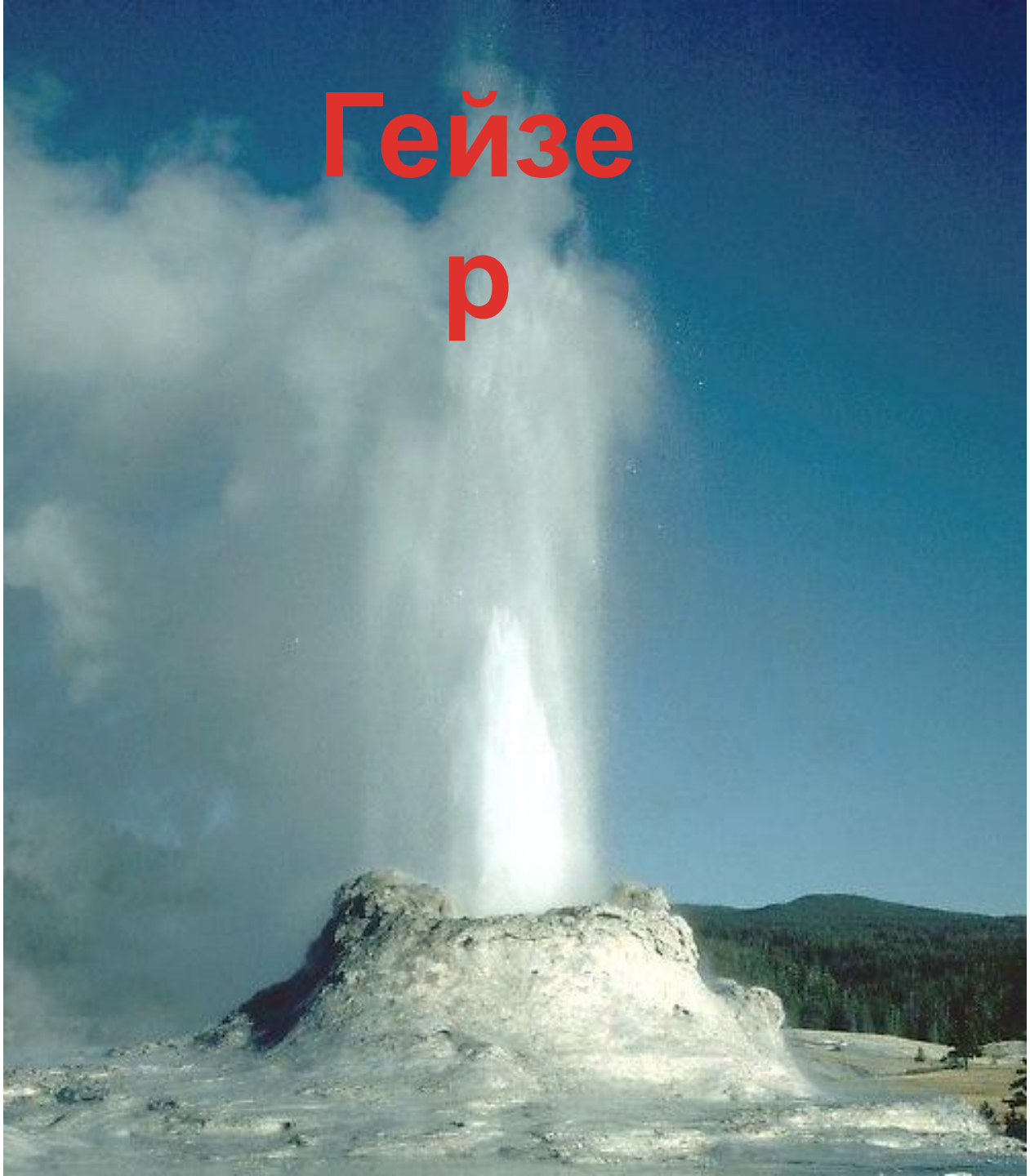
Гейзе
р

Цунами

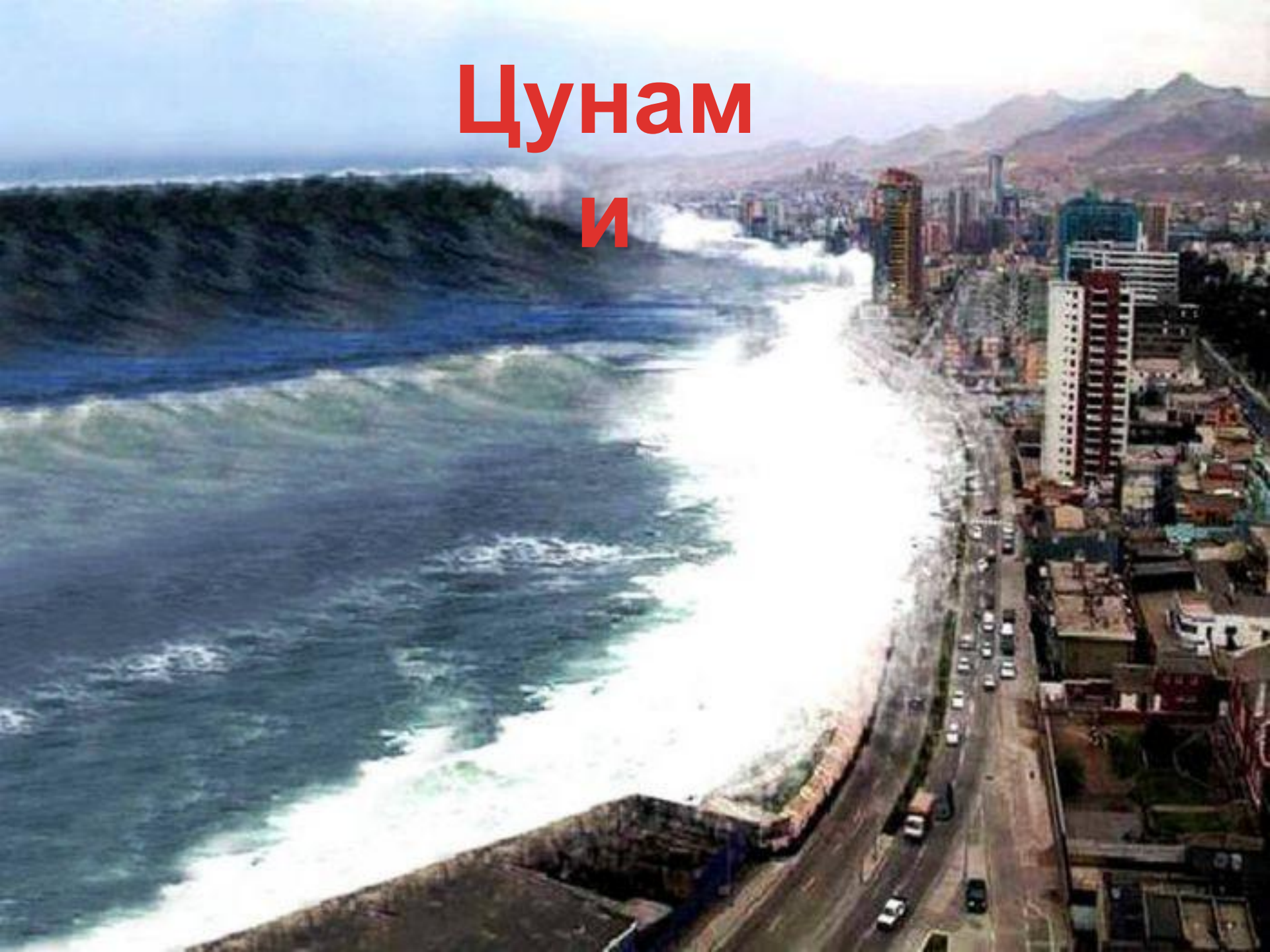

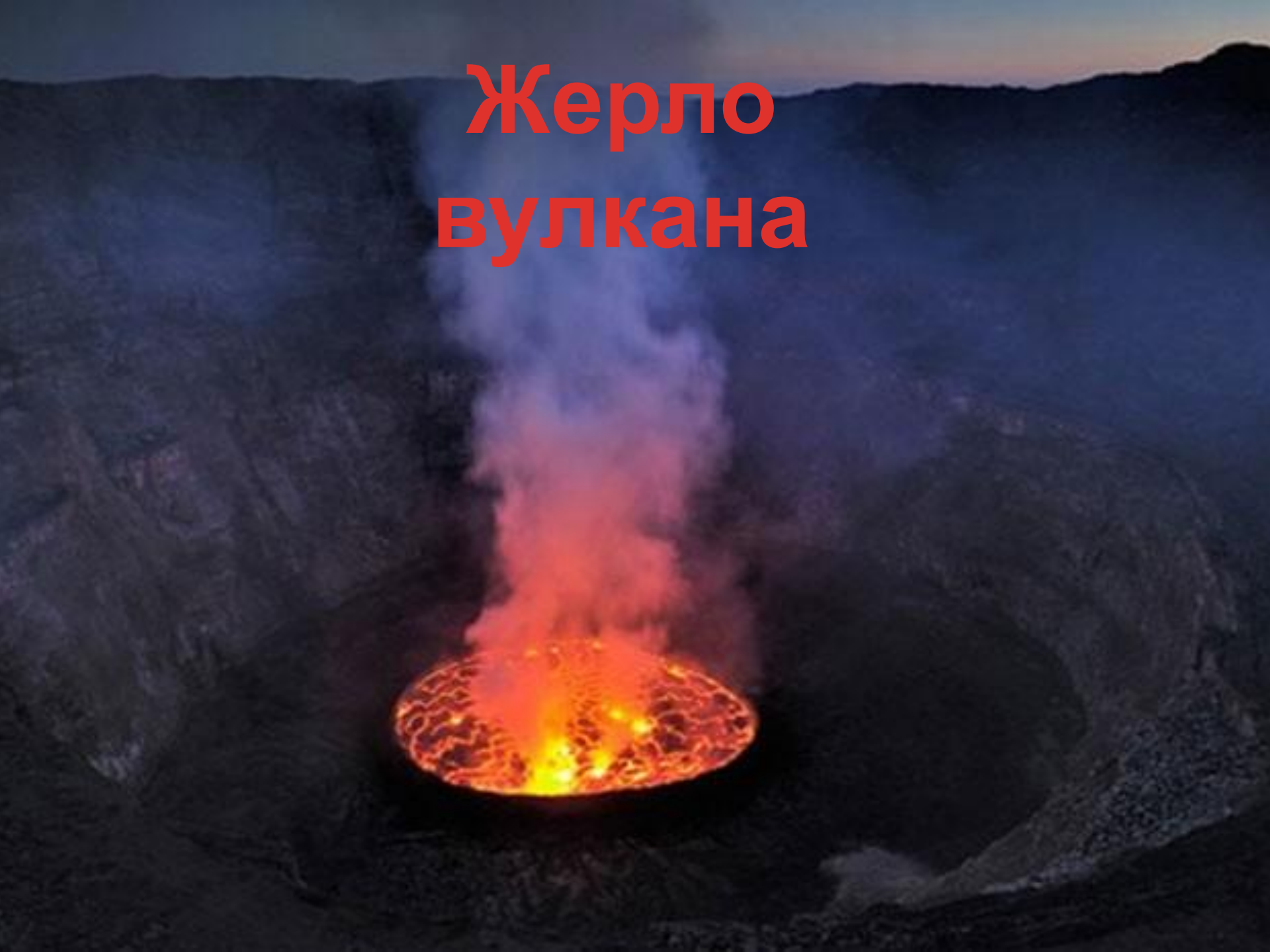

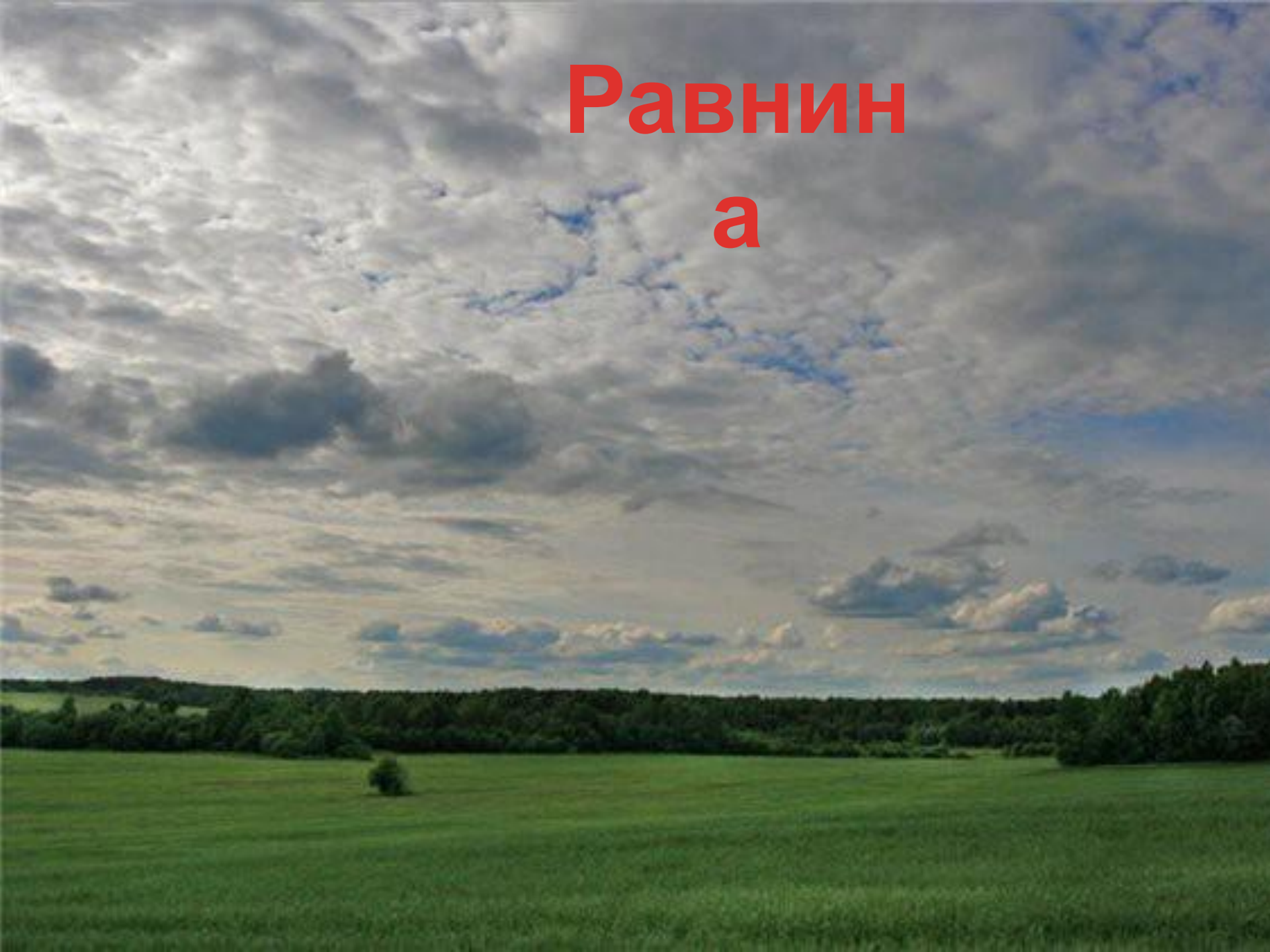

Жерло
вулкана

Равнина

Гимала

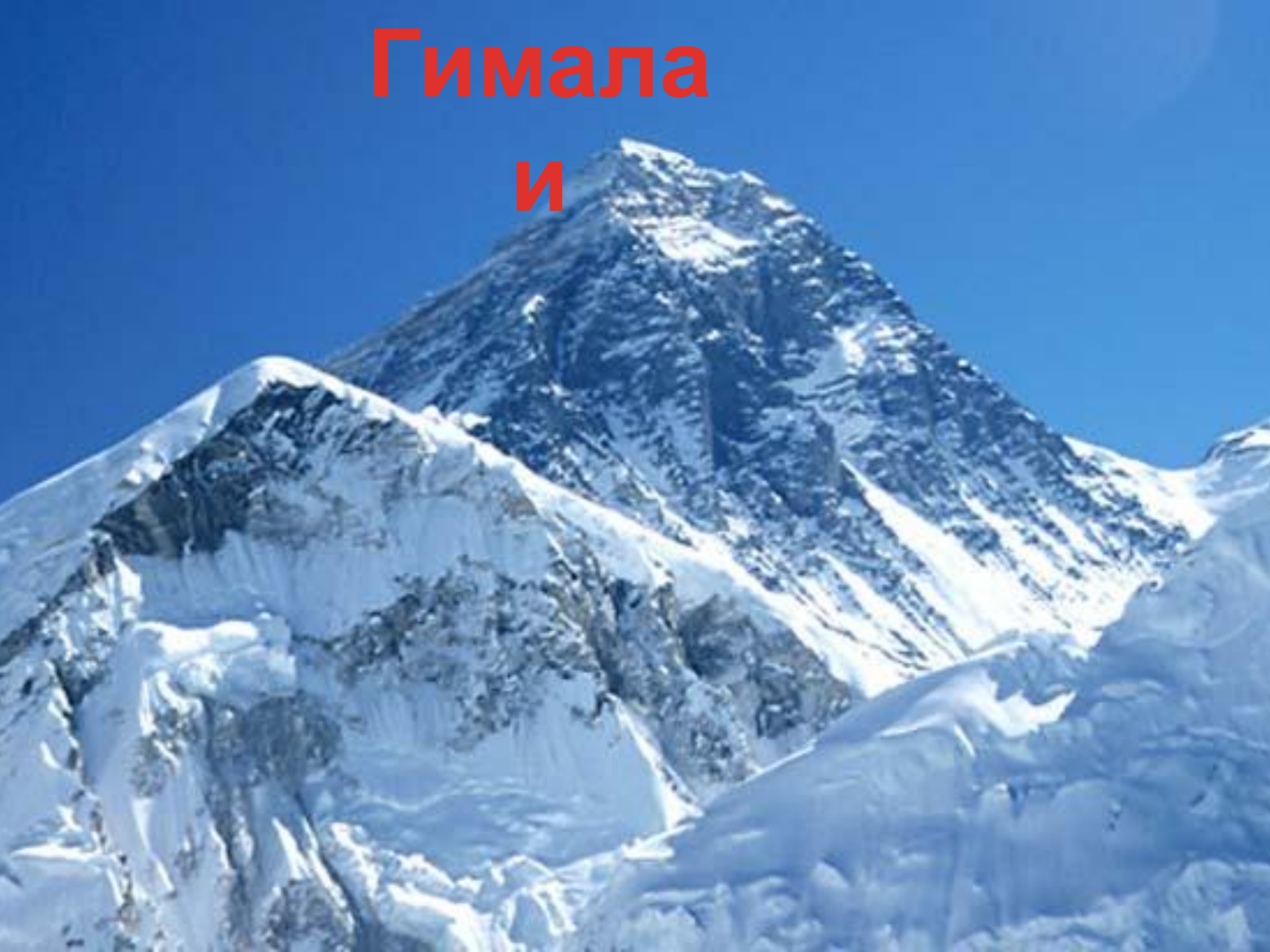

и

Очаг магмы

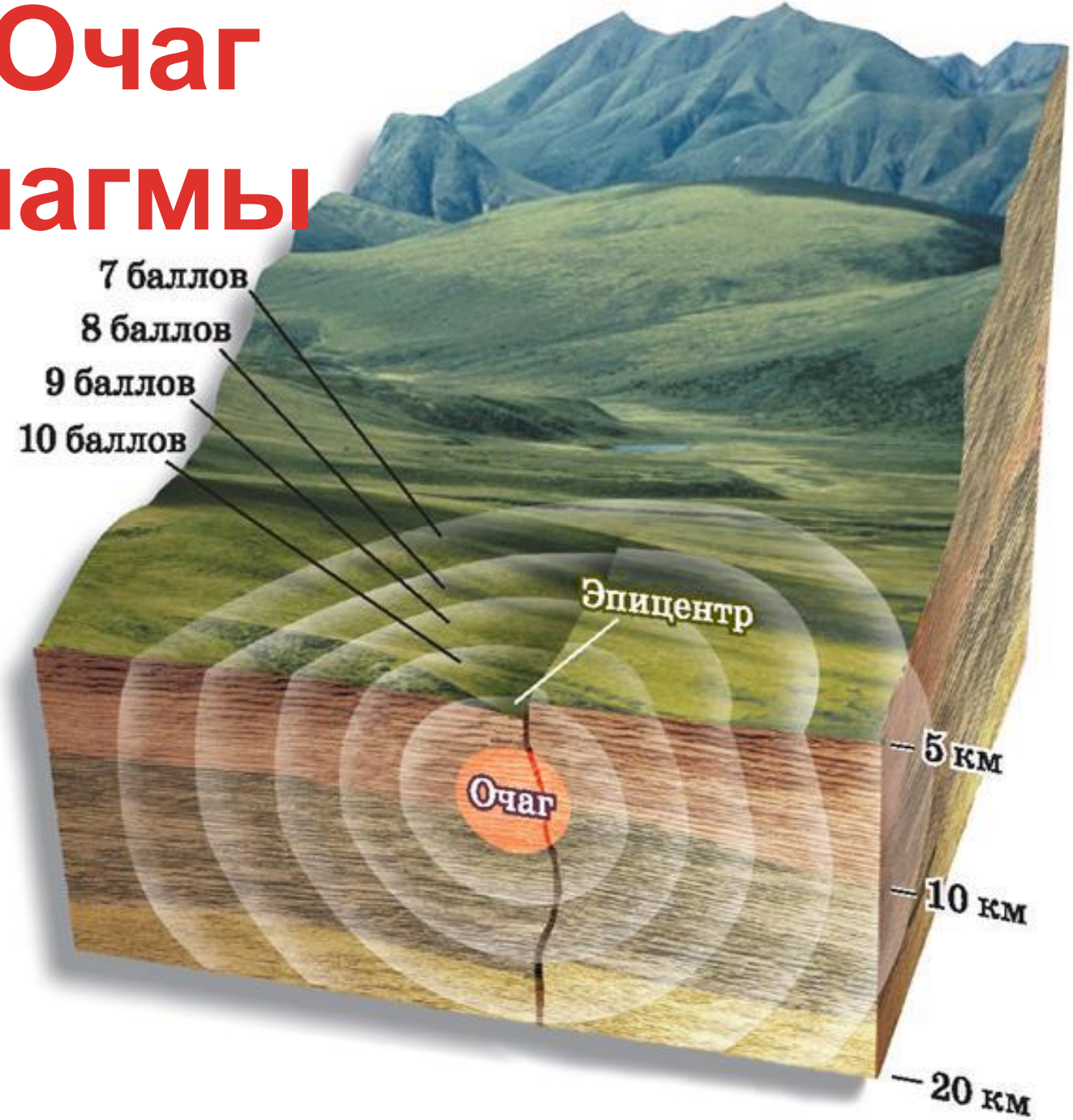
7 баллов
8 баллов
9 баллов
10 баллов

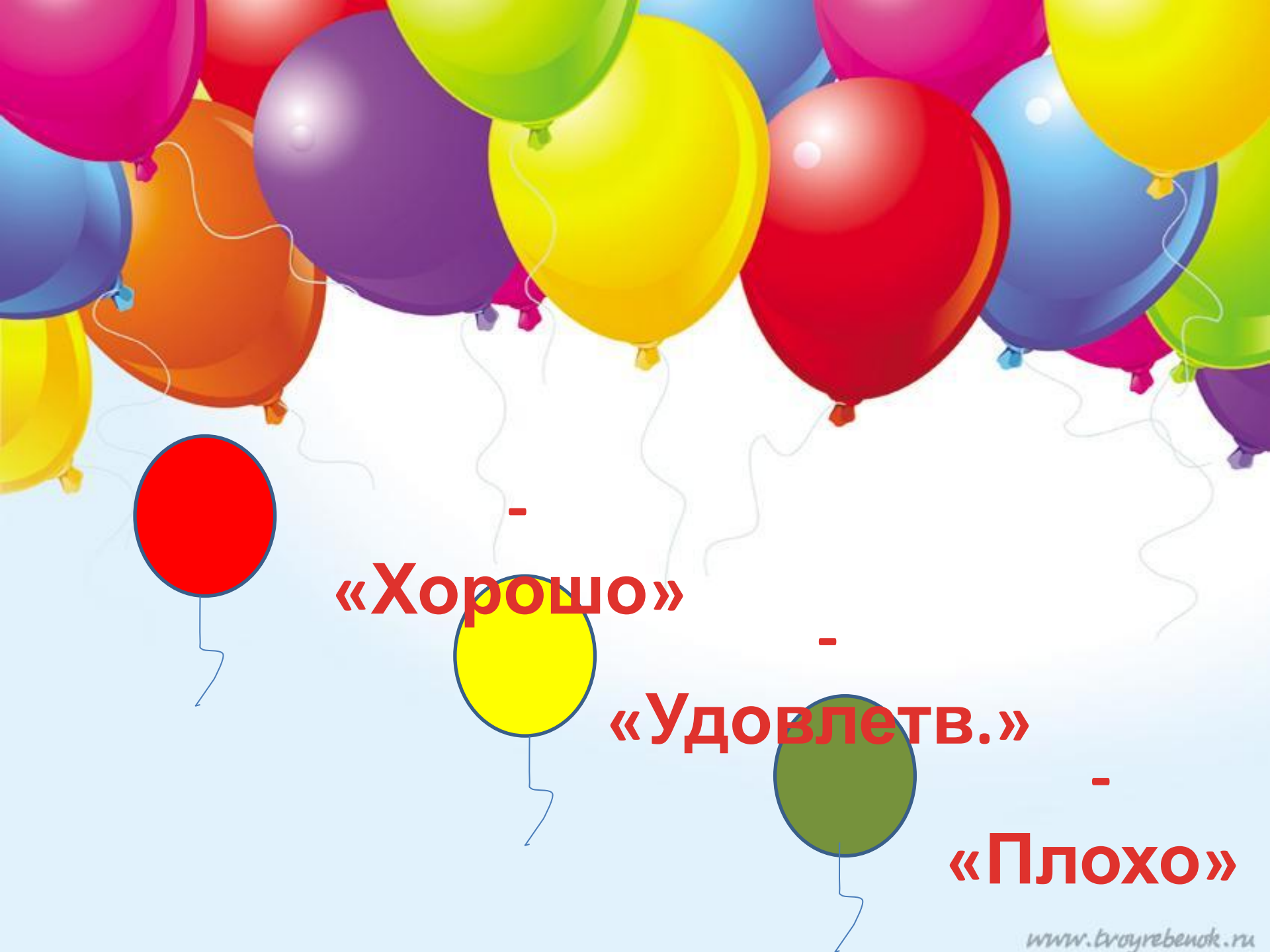

Эпицентр
Очаг
5 км
10 км
20 км

-
«Хорошо»
-
«Удовлетв.»
-
«Плохо»
www.tvoyrebenok.ru