Математика

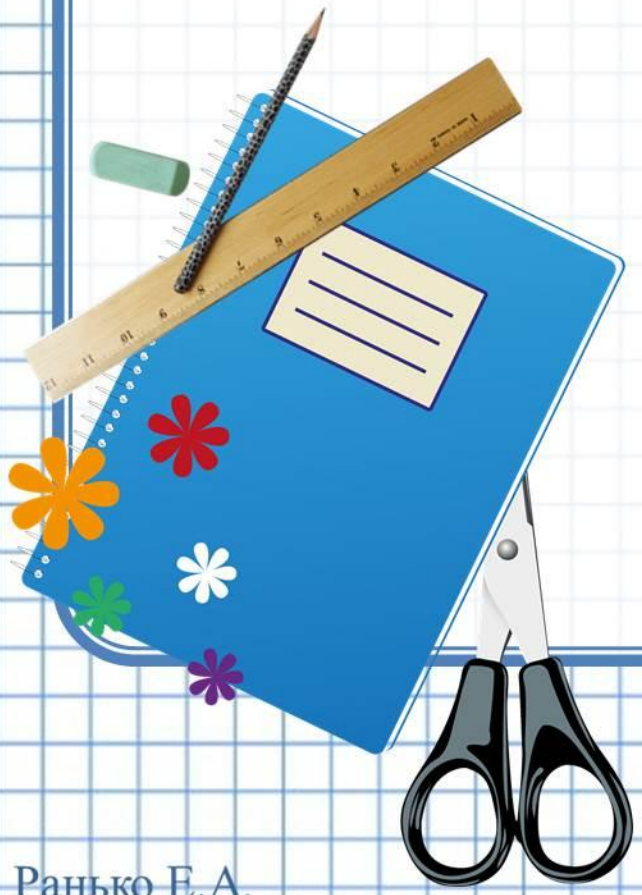

Решаем задачи

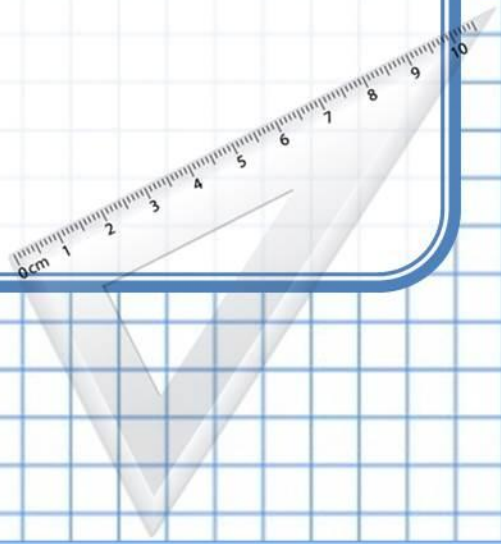

Ранько Е.А.

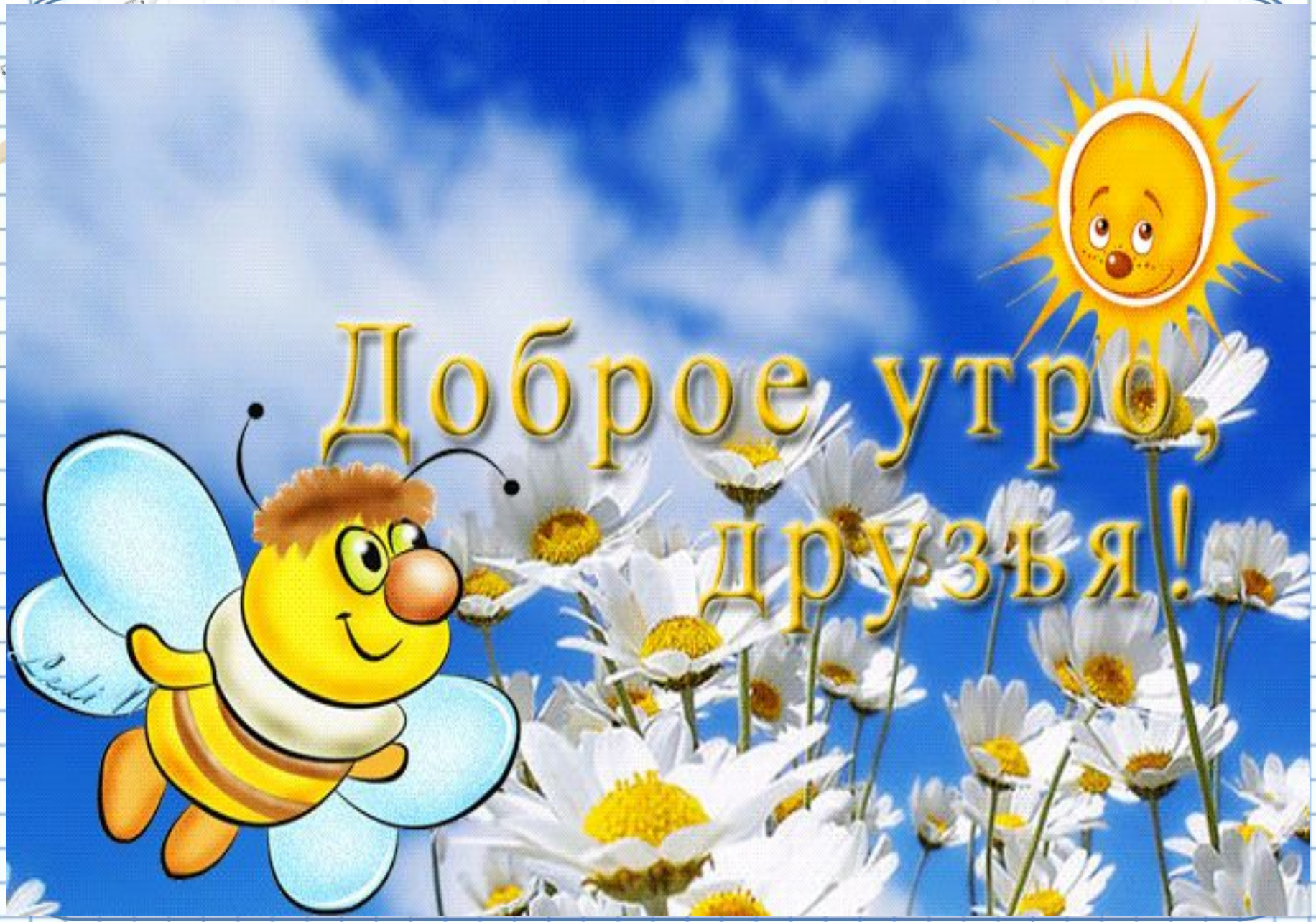

Ранько Е.А.

1 3 мая.

Классная работа.

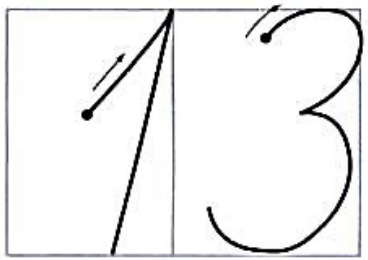

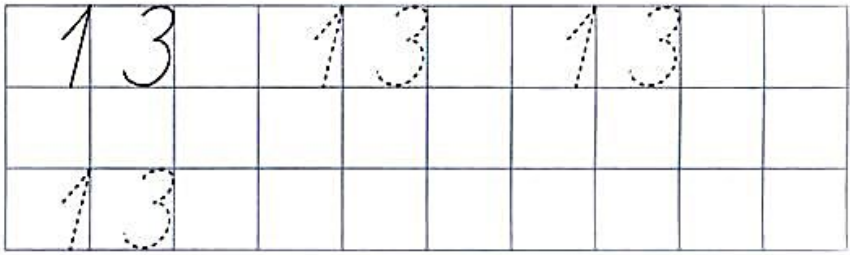

Устный счёт

4 Запиши ответ.

40 + 7 =	23 − 3 =	45 − 40 =
30 + 6 =	38 − 8 =	37 − 30 =
10 + 5 =	49 − 9 =	84 − 80 =
50 + 4 =	72 − 2 =	53 − 50 =

Проверь себя:

47,36,15, 54, 20, 30, 40, 70, 5, 7, 4,3

Рассмотри рисунок и краткую запись.

У Крошки Ру — 3

У Тигры — ?

Всего — 15

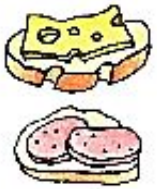

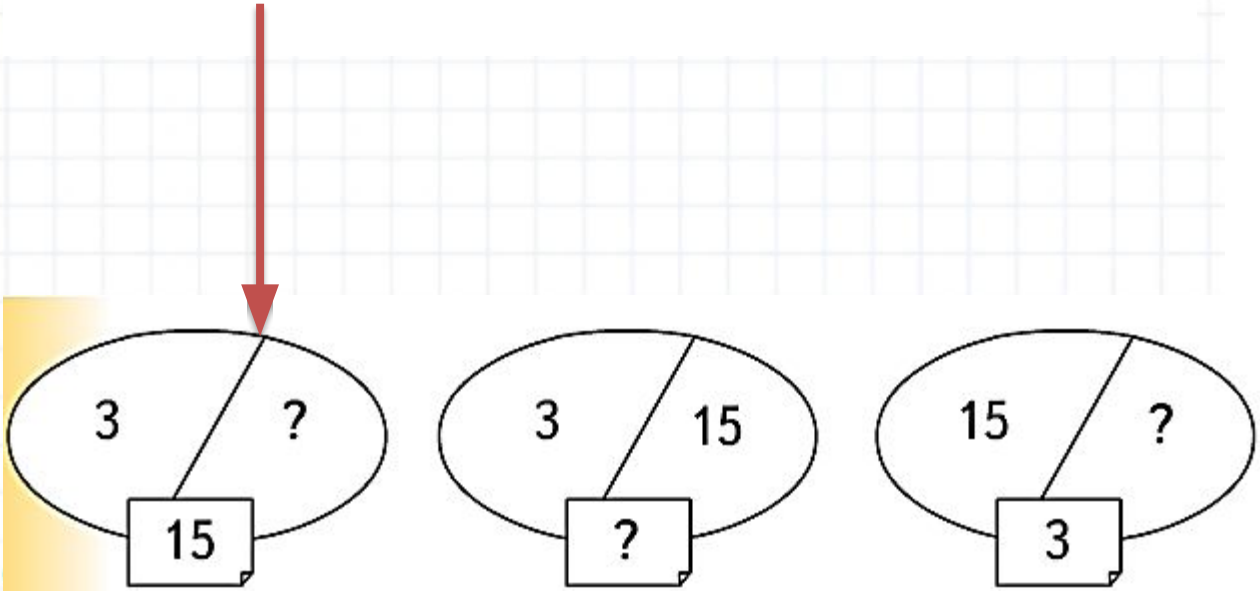

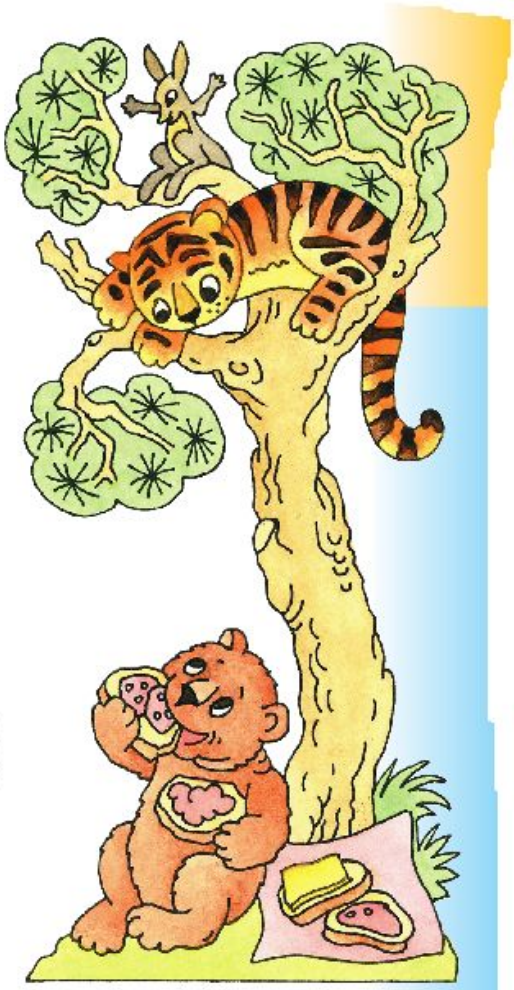

Составь выражение. Найди его значение.

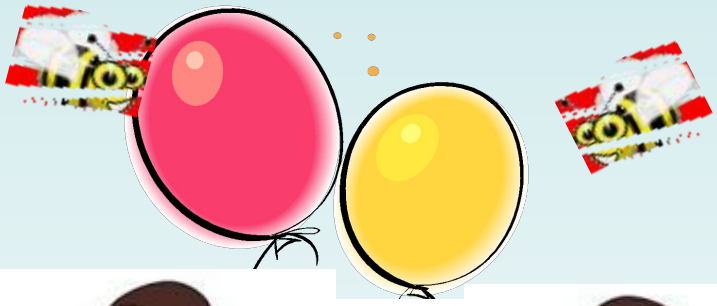

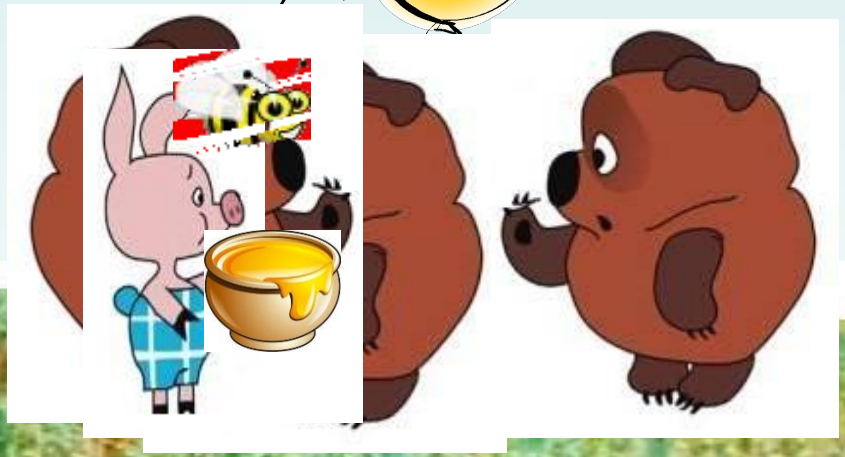

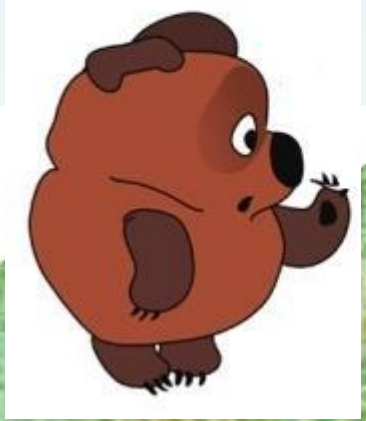

Берегите

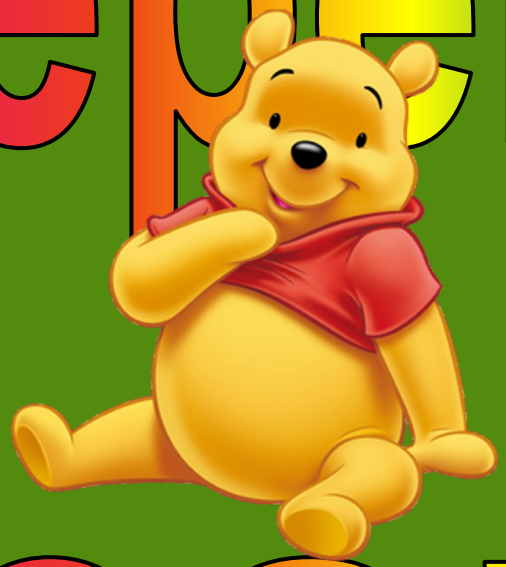

зрение

Восстанови задачу по краткой записи:

Было — 15 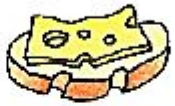 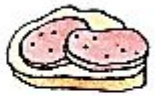

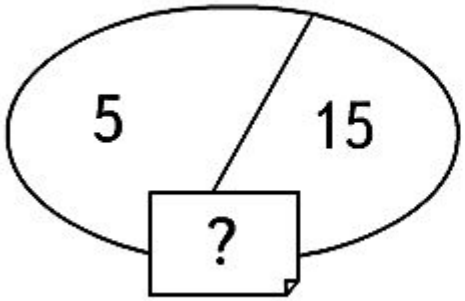

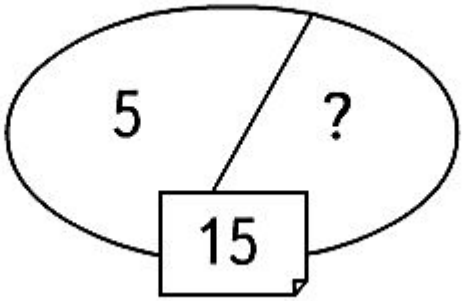

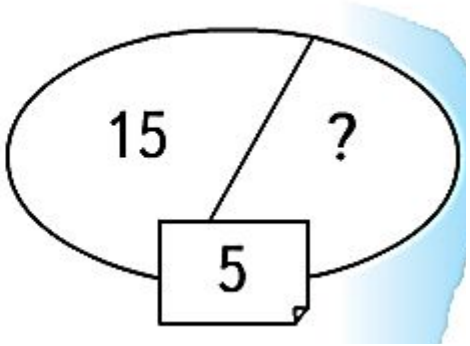

Винни-Пух съел — ?

Осталось — 5

Составь выражение. Найди его значение.

Ранько Е.А.

Задача 4.

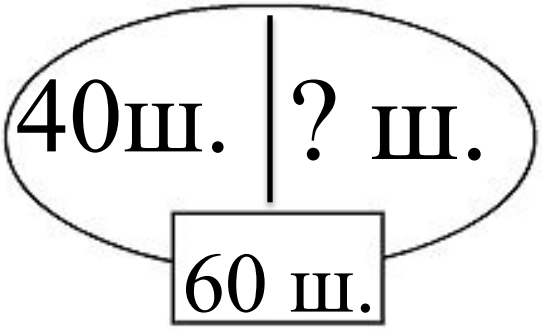

Сделай краткую запись или нарисуй схему:

Всего — 60 ш.
Винни-Пух — 40ш.
Пятачок — ? ш.

60- 40=20(ш.)

Ответ: 20 шишек собрал пятачок.

Домашнее задание

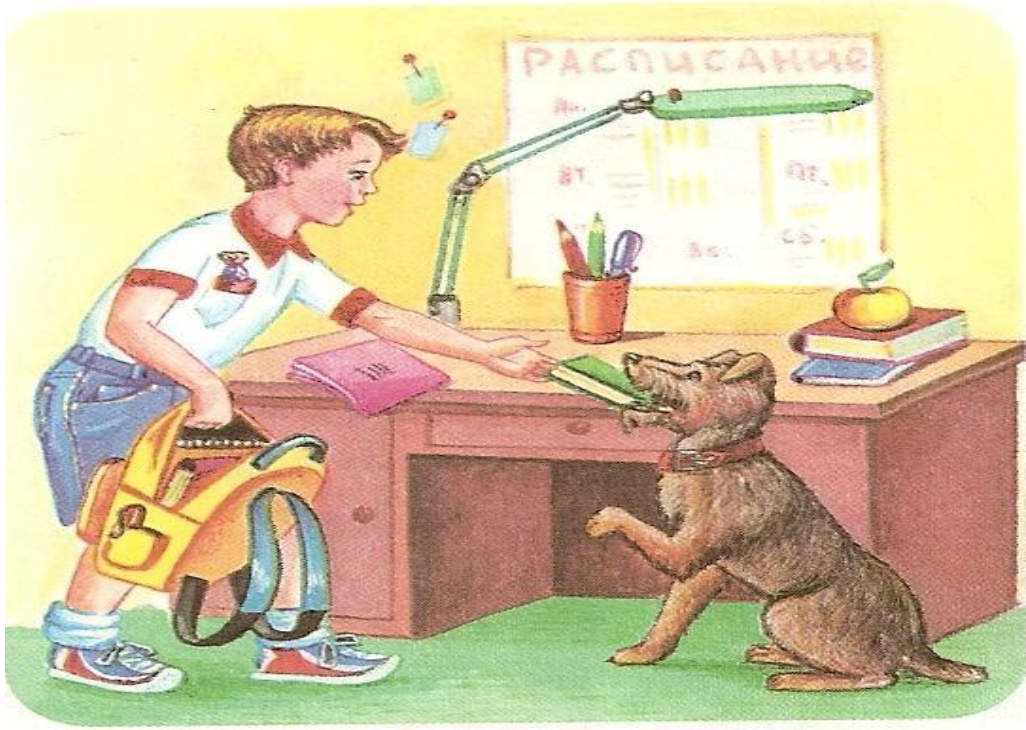

- с.108-109, № 3 и №6