04.10.21

Квадратичная функция

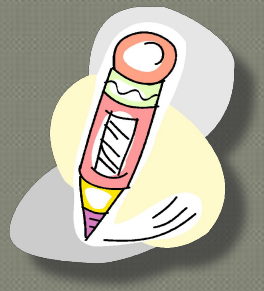

Какая из точек принадлежит графику функции $y = 10 - 5x$

И ***(1;5)***

К ***(5;10)***

Л ***(-1;10)***

Какие из функций являются квадратичными

З $y = x^3 + 5x + 6$

И $y = 2x - 6$

К $y = x^2$

Деятельность – единственный путь к знанию

Б.Шоу

Тема урока : ***Функция*** $y = x^2$ ***, ее график и свойства***

Математическое исследование

Построить график функции

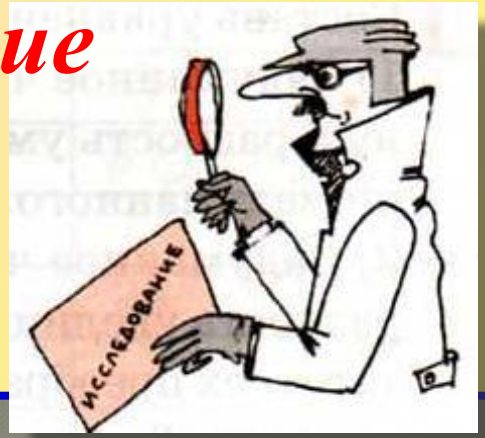

$$y = x^2$$

x	y
-3	9
-2	4
-1	1
0	0
1	1
2	4
3	9

(-3;9)
(-2;4)
(-1;1)
(0;0)
(1;1)
(2;4)
(3;9)

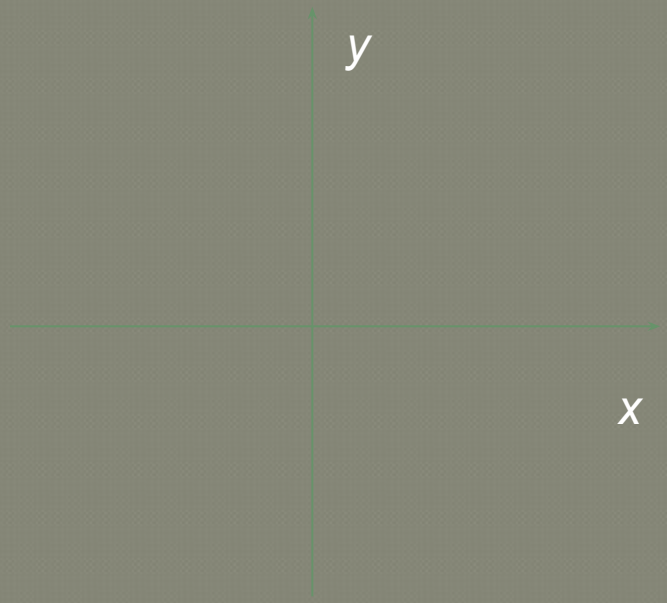

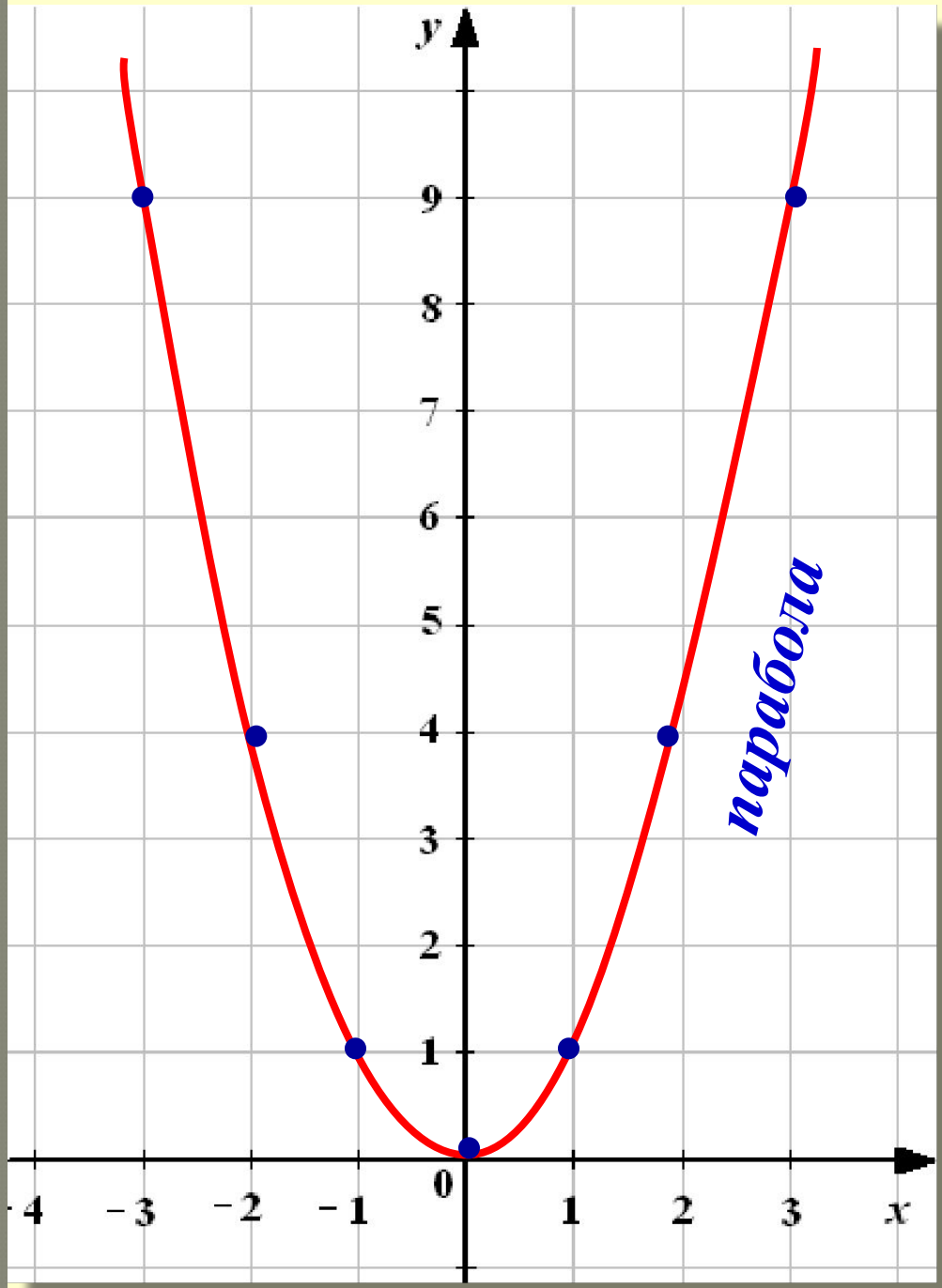

График функции $y = x^2$

<u>- парабола</u>

Свойства функции

$$y = x^2$$

Схема исследования функции:

1. Область определения
2. Область значений
3. Нули функции
4. Интервалы знакопостоянства
5. Промежутки монотонности
6. Набольшее и наименьшее значения функции

1. Область определения функции:

x – любое действительное число;

***2.**

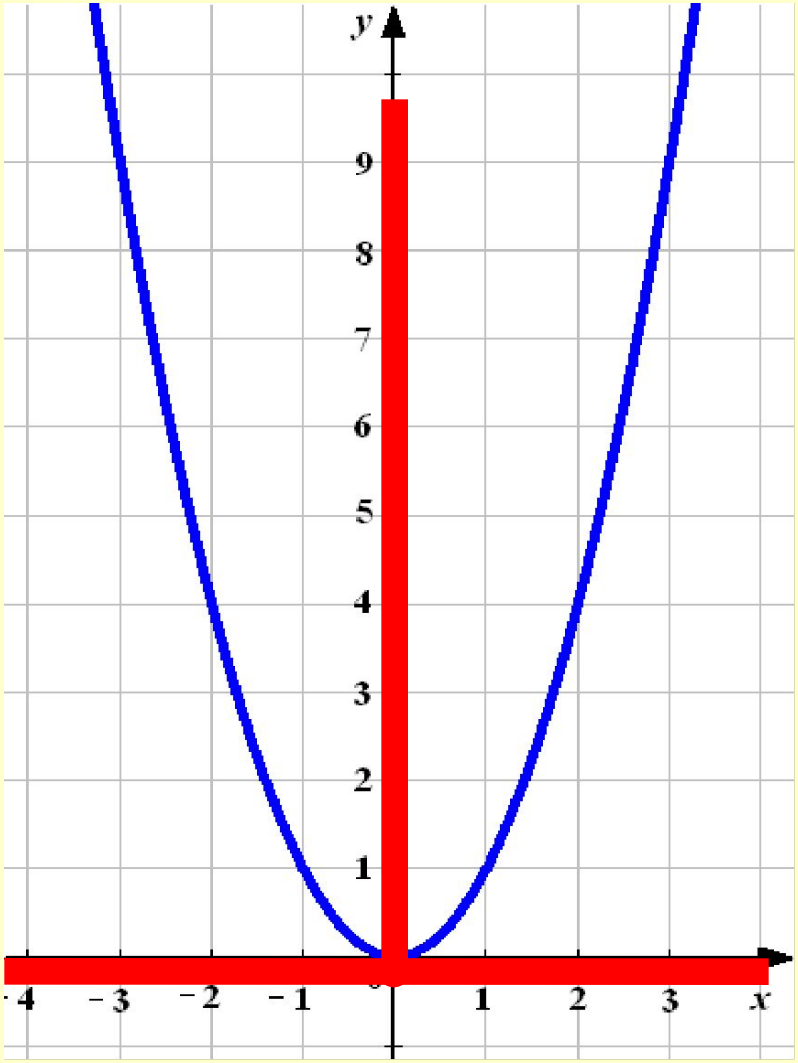

Область значений функции:*

Множество значений функции: y ≥ 0;

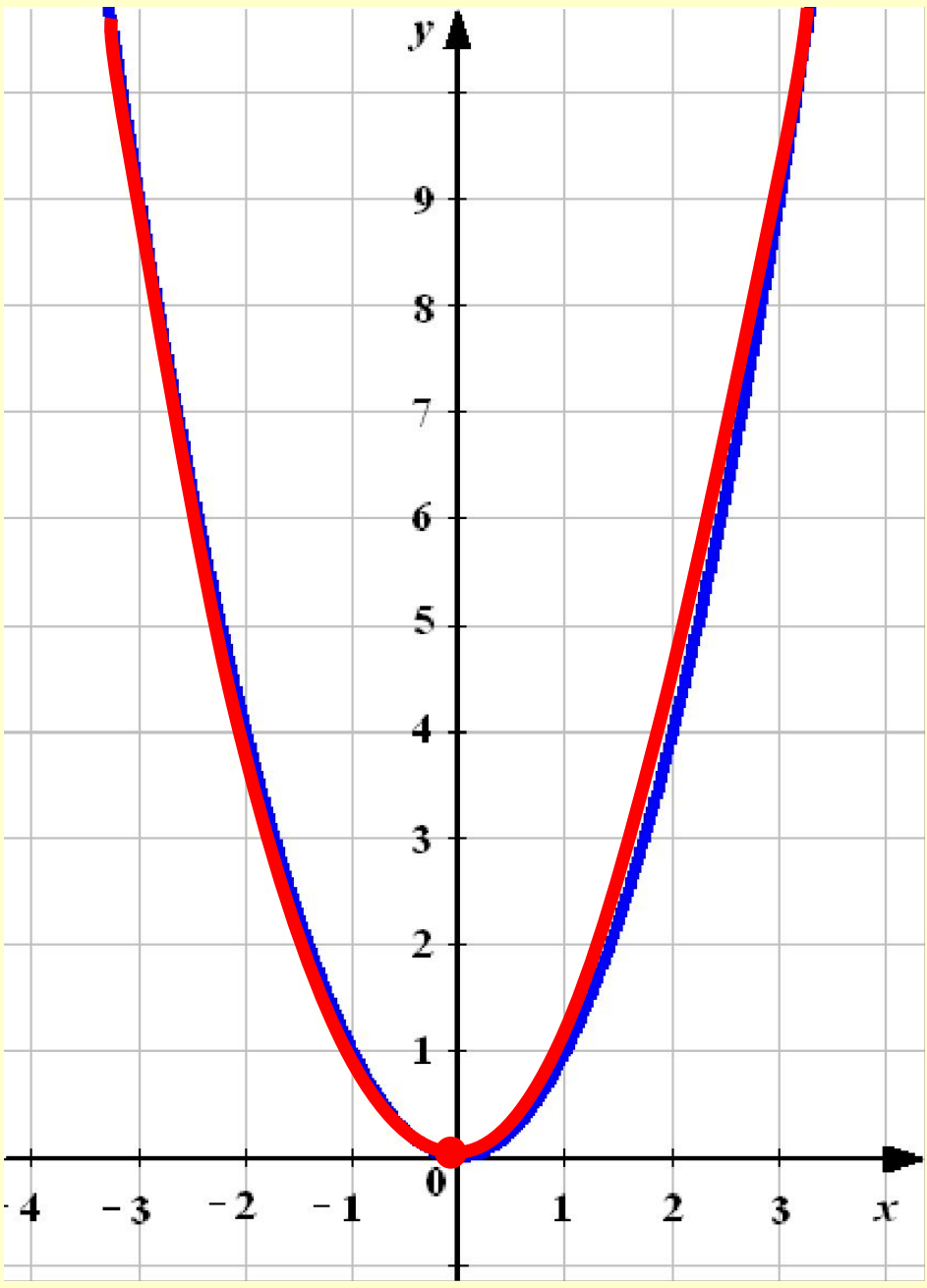

***3.**

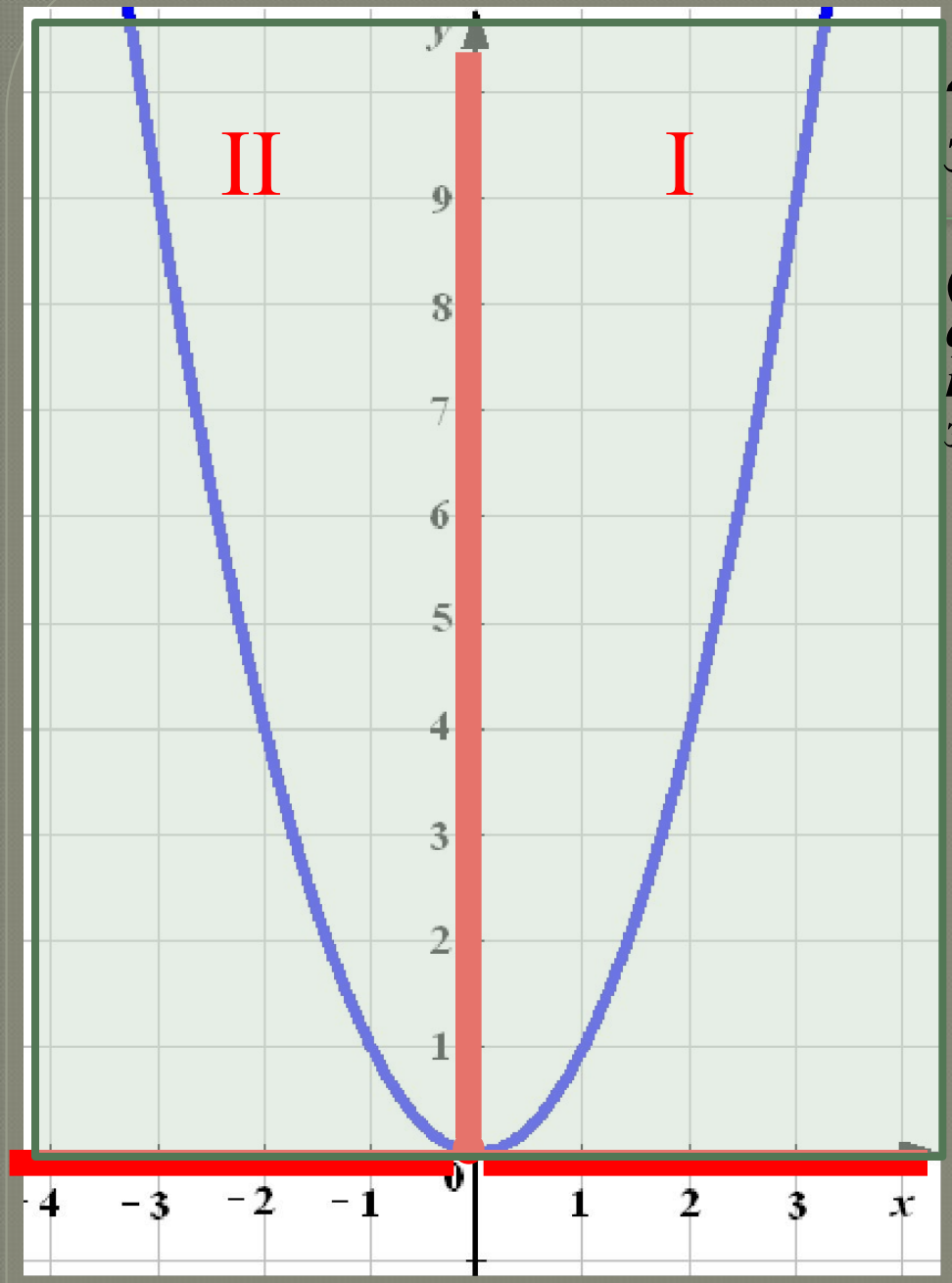

Нули функции*

(это значения аргумента x, при которых значение функции y(x) равно нулю).

y = 0, если x = 0

График функции проходит через начало координат

4. Интервалы знакопостоянства

(Это промежутки на которых функция y(x) принимает положительные (отрицательные) значения)

$y > 0$, если $x \neq 0$

Все точки графика функции, кроме точки (0; 0), расположены выше оси x.

функция положительна.

5. Монотонность функции

Для неположительных значений X функция y(x) убывает.

- Убывает на промежутке от минус бесконечности до 0.

Функция y(x) возрастает если для любых x_1 и x_2 из множества P ($x_1 < x_2$), выполнено неравенство $y(x_2) > y(x_1)$

- Вызрастает на промежутке от 0 до плюс бесконечности

Противоположным значениям X соответствует одно и то же значение У.

График функции симметричен относительно оси ординат.

Функция $y=x^2$ непрерывна

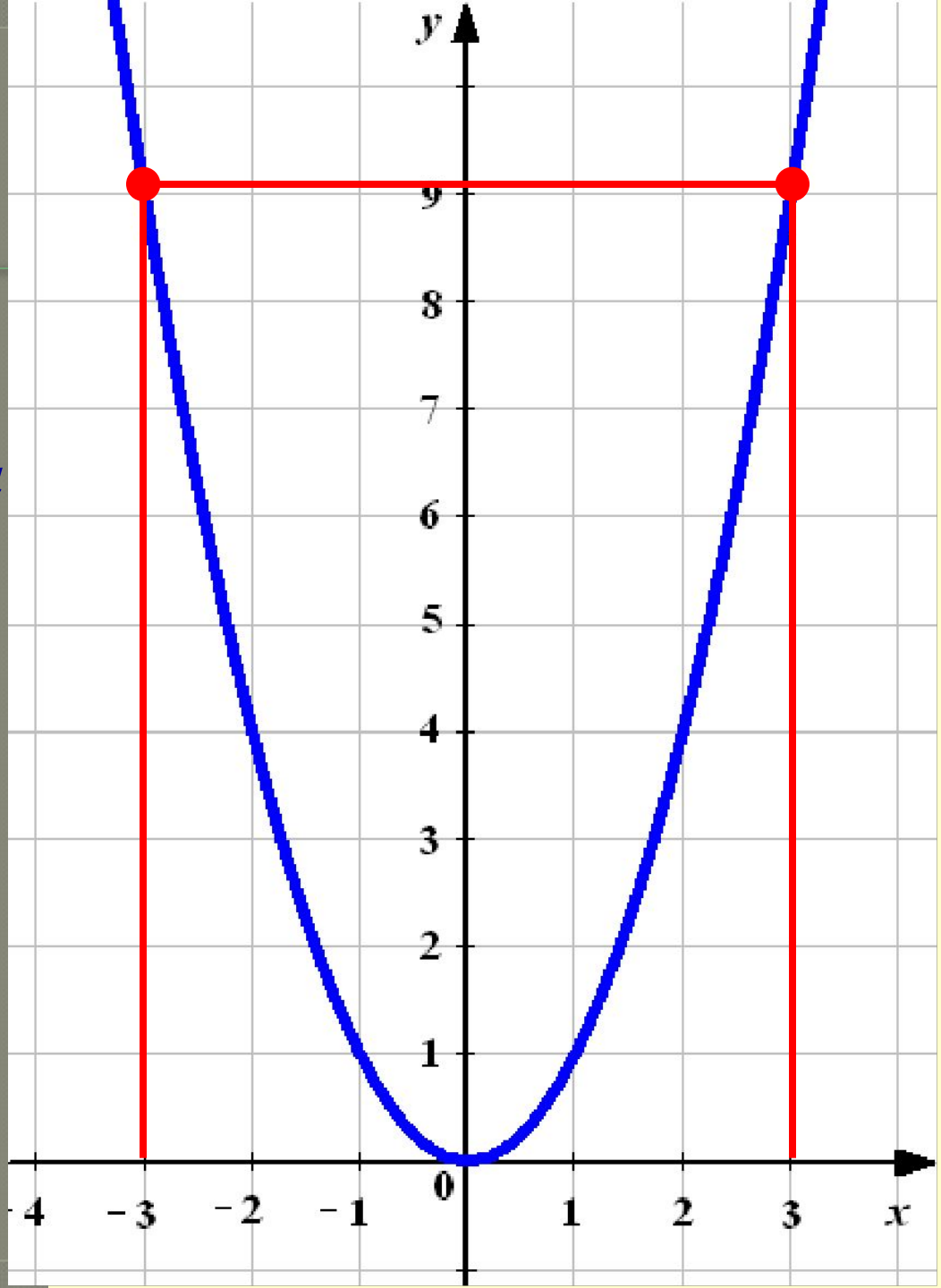

Геометрические свойства параболы

- Обладает симметрией
- Ось разрезает параболу на две части: ветви параболы
- Точка (0; 0) – вершина параболы
- Парабола касается оси абсцисс

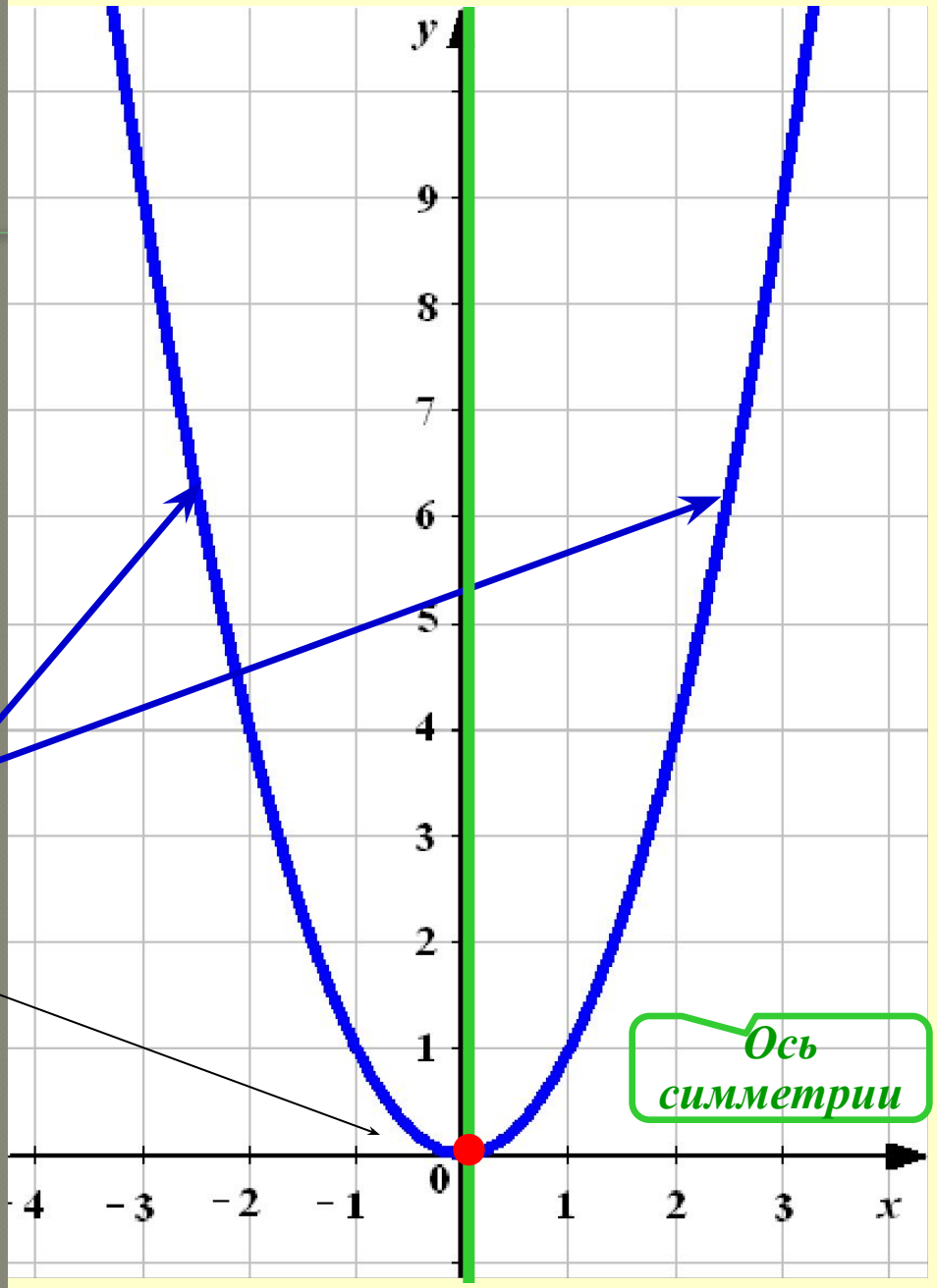

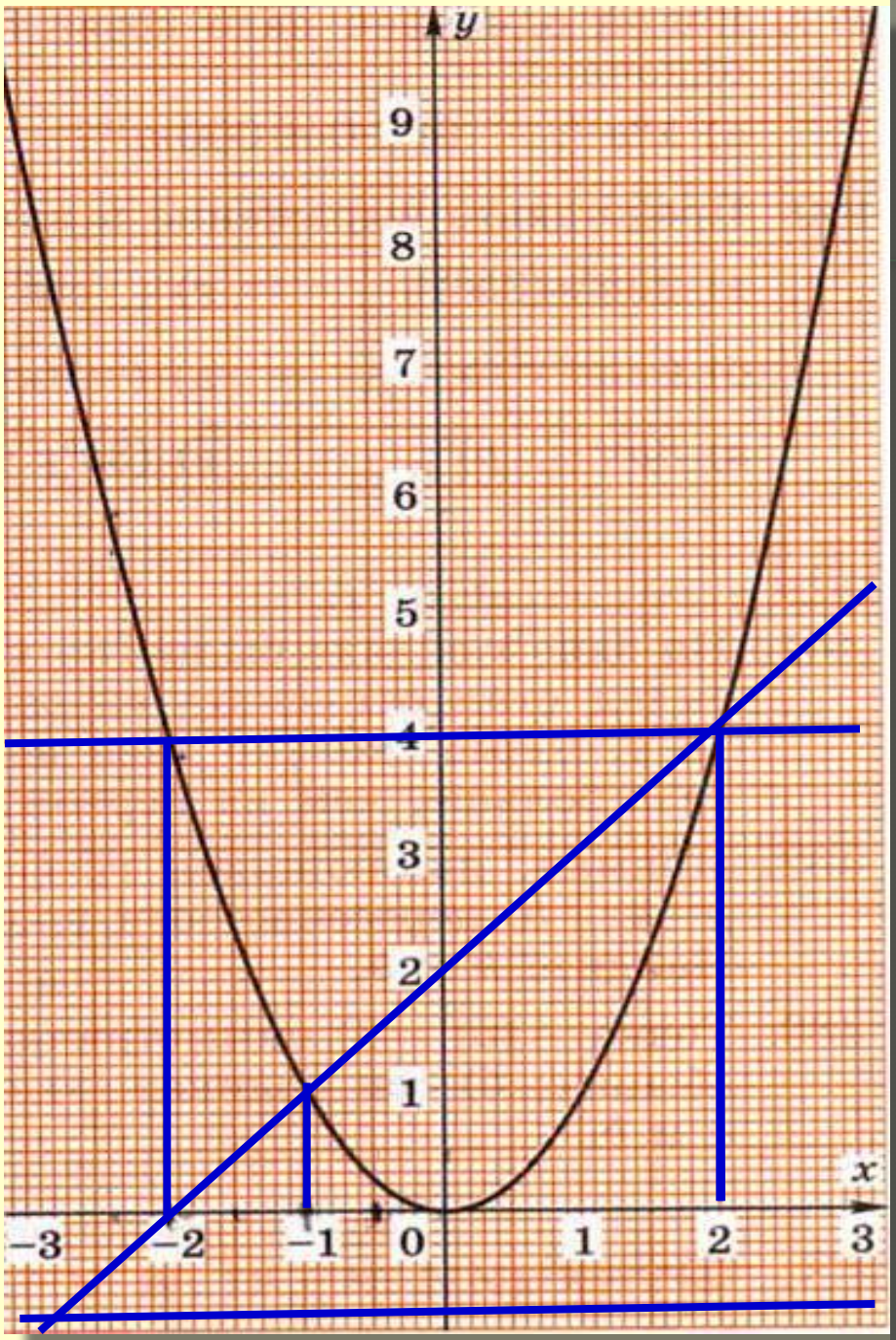

Решите графически уравнение:

$y = x^2$

$x^2 = 4$

$x = -2;\quad x = 2$ $\quad y = 4$

$x^2 = -1$

$y = -1$

нет корней

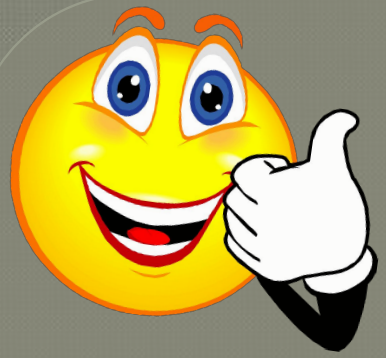

$x^2 = x + 2$

$y = x + 2$

$x = -1;\quad x = 2$

Домашнее задание:

п.2.2, п.2.3 (знать осноные понятия)

№ 88, №89, №99

видеоурок:
https://ok.ru/video/644306306362

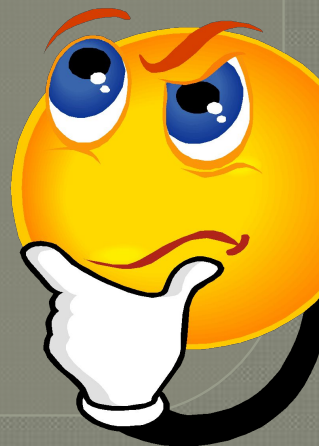