ФИЗИКА
В
КАРТИНКАХ

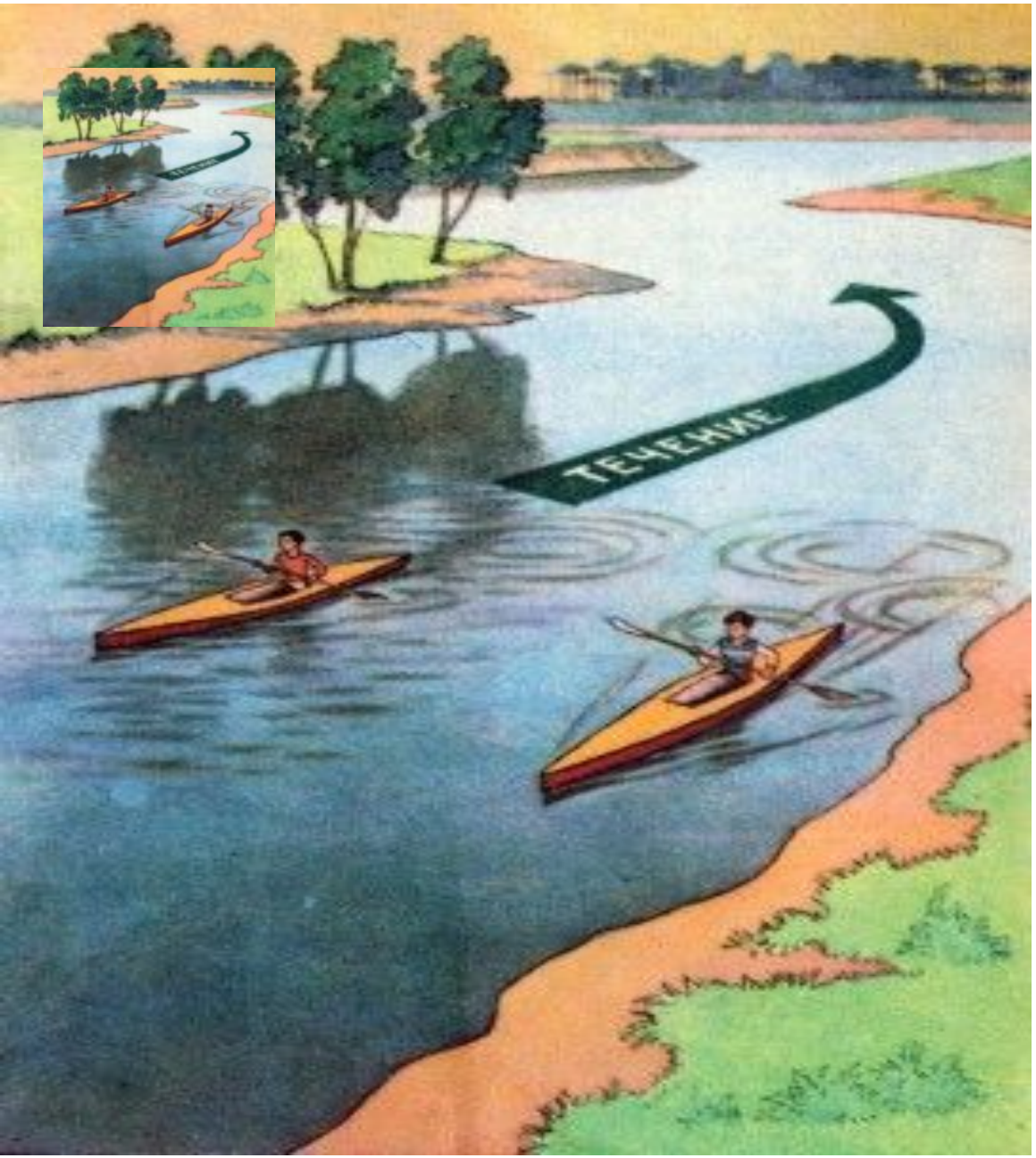

Который из спортсменов первым достигнет финиша при прочих равных условиях и почему?

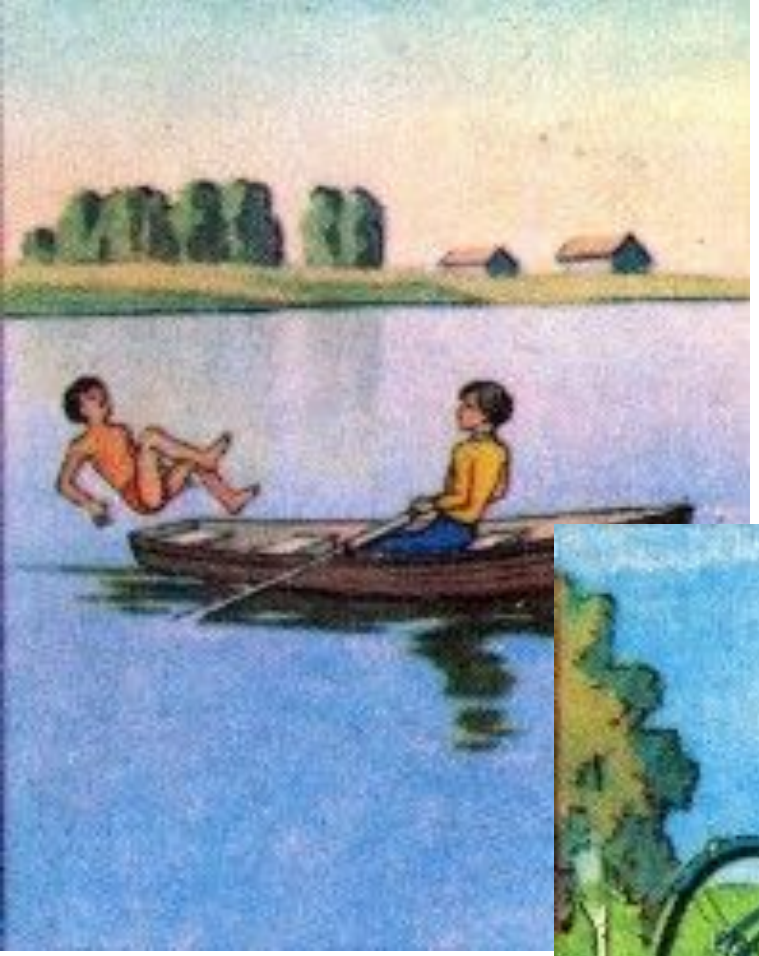

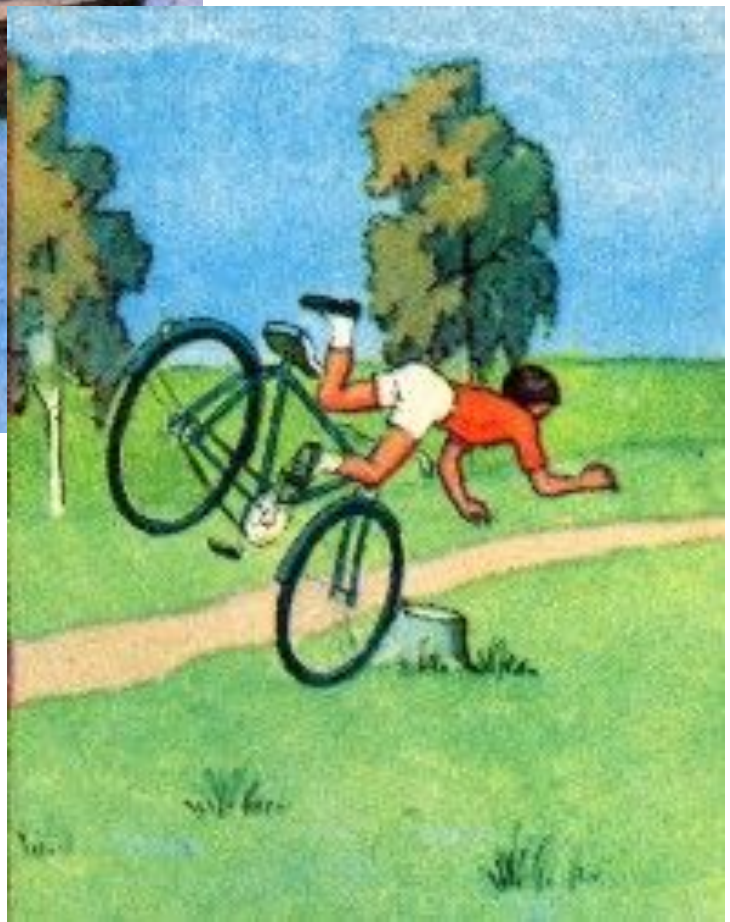

Какое физическое явление вы наблюдаете на изображенных рисунках? Объясните.

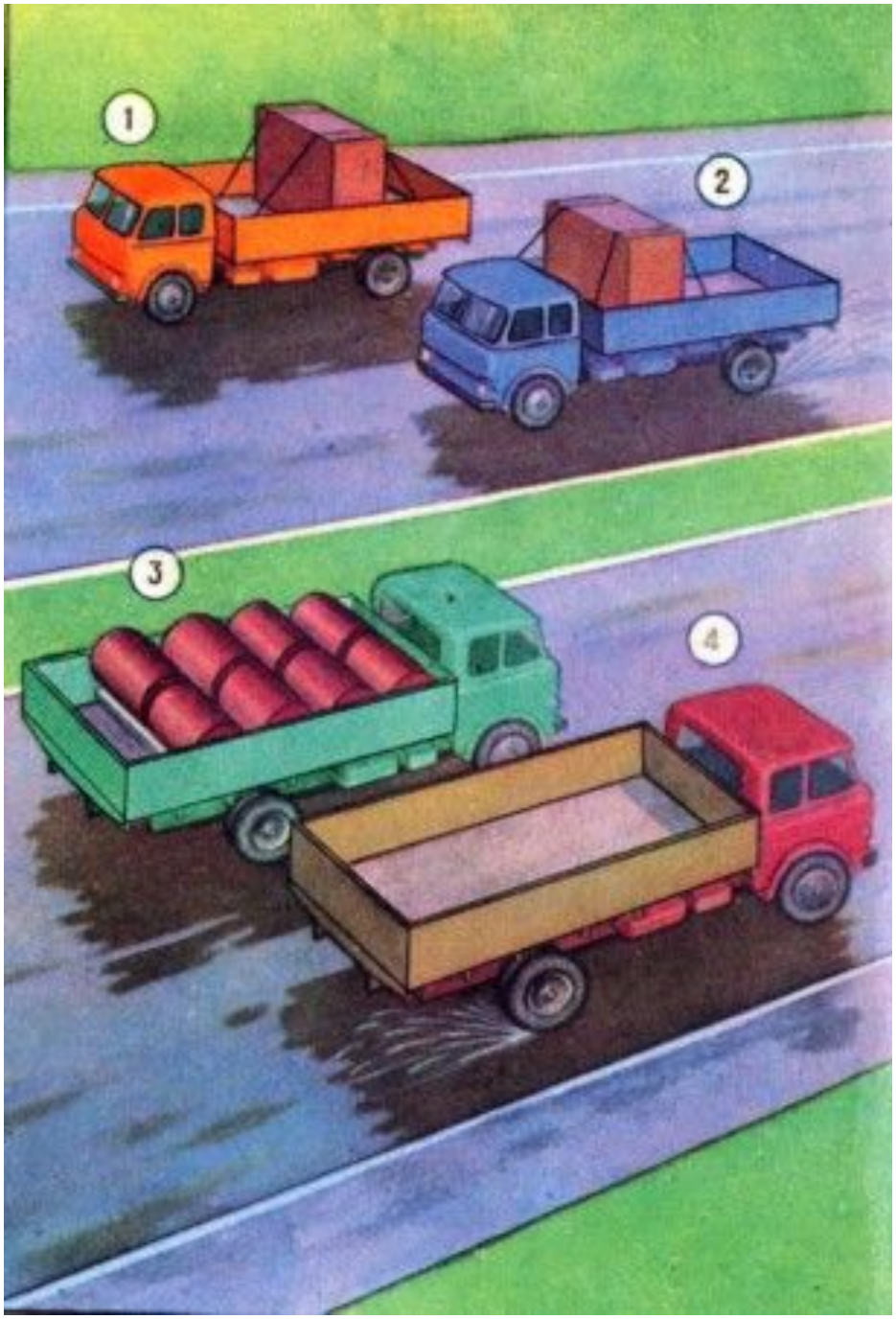

Почему на одной и той же дороге автомашины 1 и 3 не буксуют, а автомашины 2 и 4 могут буксовать?

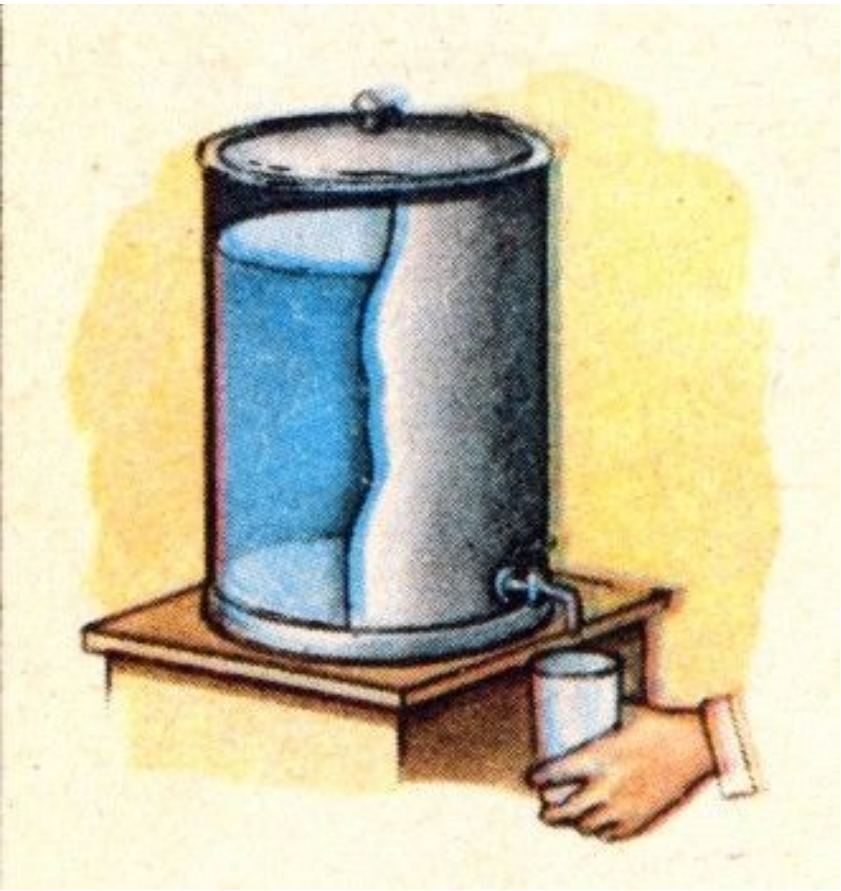

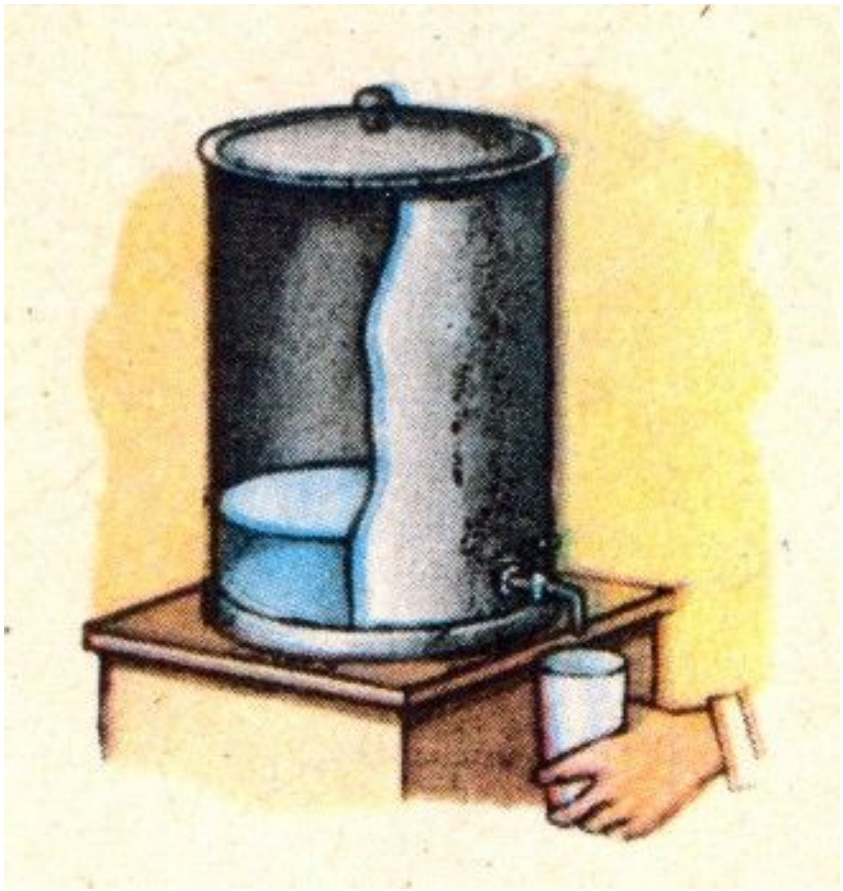

Какой из двух стаканов наполнится водой быстрее и почему?

Две одинаковые бочки наполнены водой до одного уровня. Какая из изображенных бочек тяжелее? В какой бочке давление воды на дно больше?

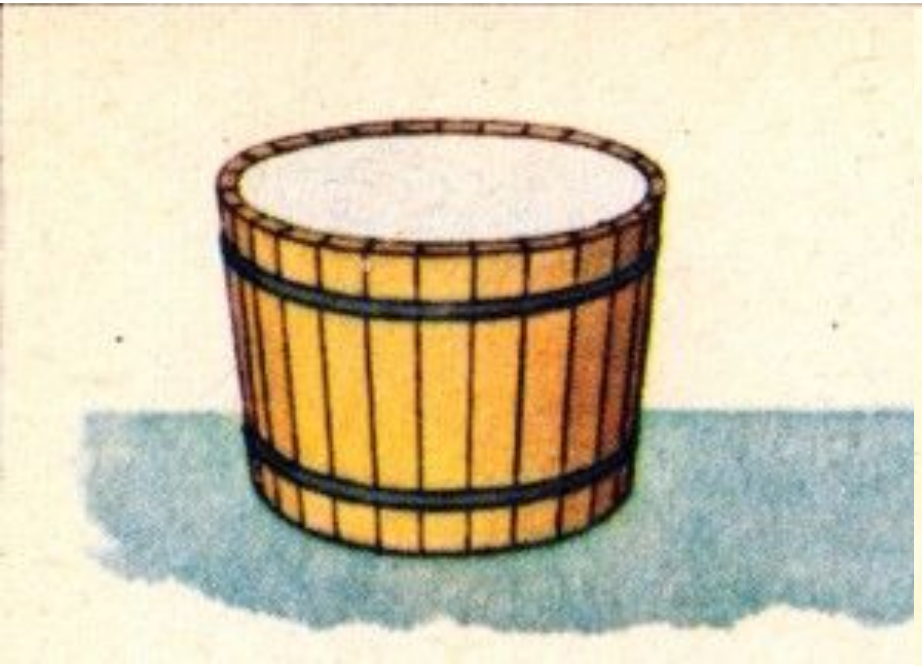

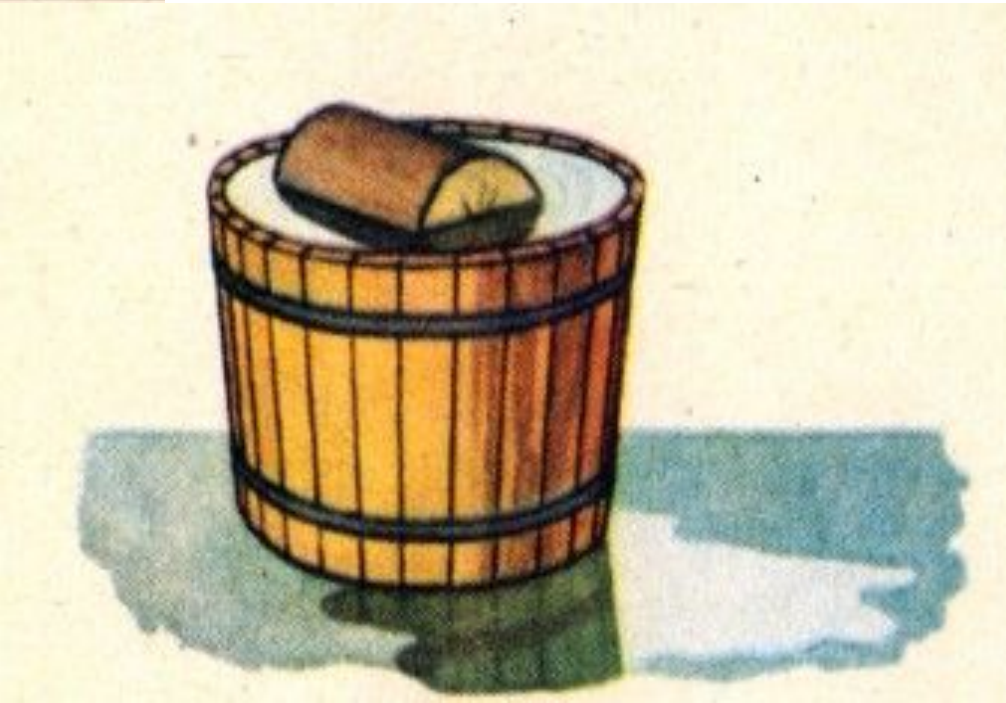

Чем физически различаются состояния космонавтов в случаях, изображенных на рисунках?

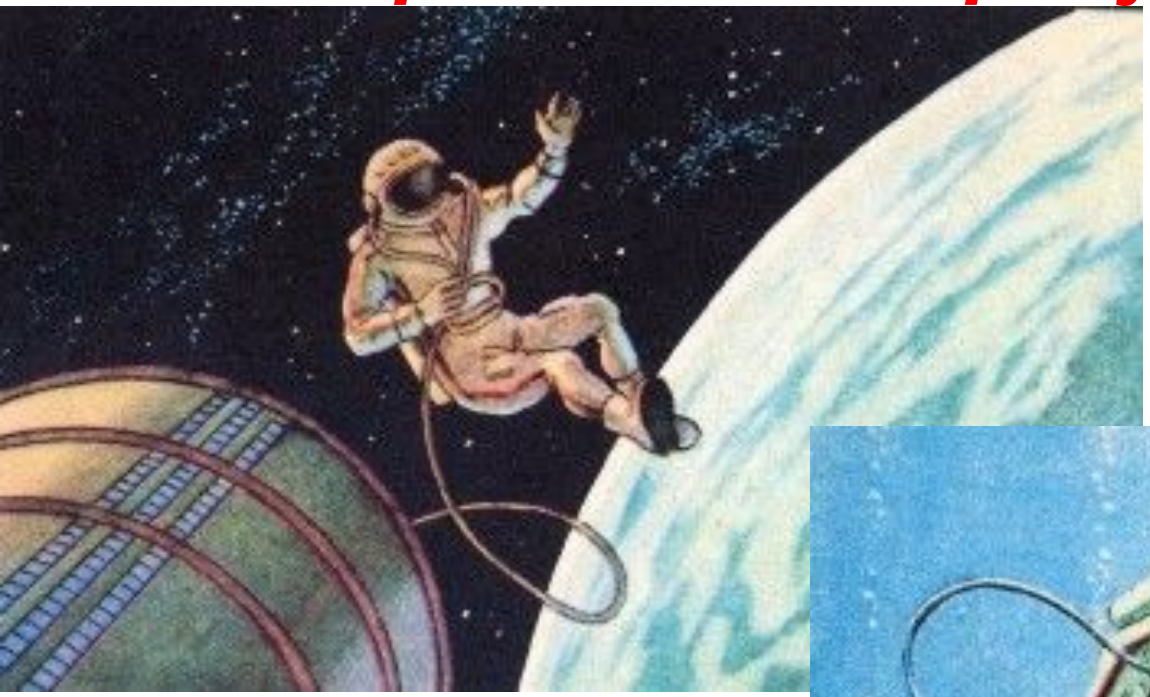

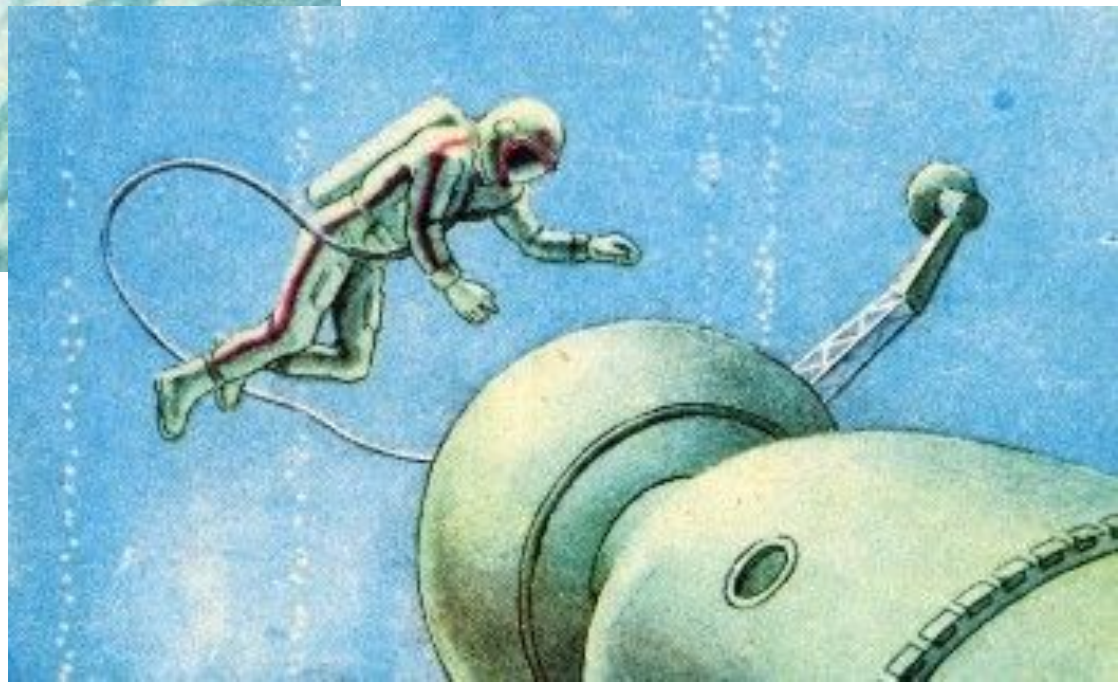

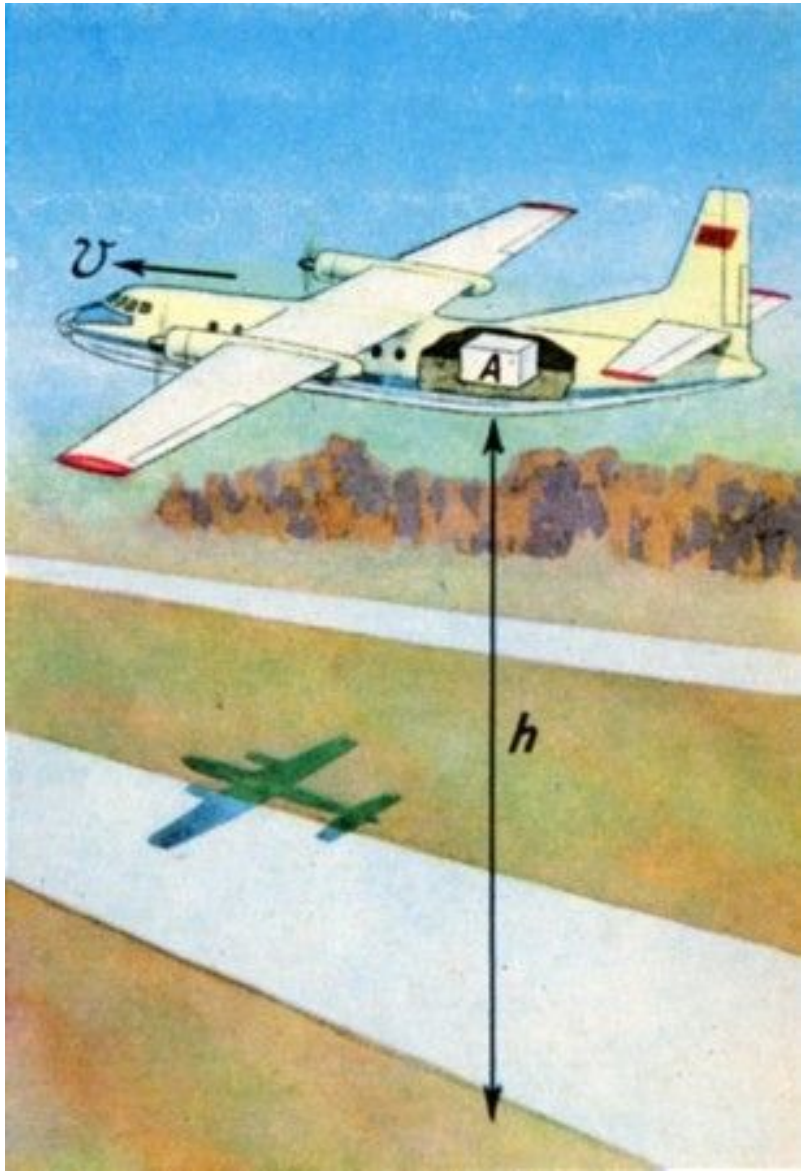

Какую энергию имеет груз А относительно пола самолета и относительно поверхности Земли?

Какие превращения механической энергии происходят при движении качелей?

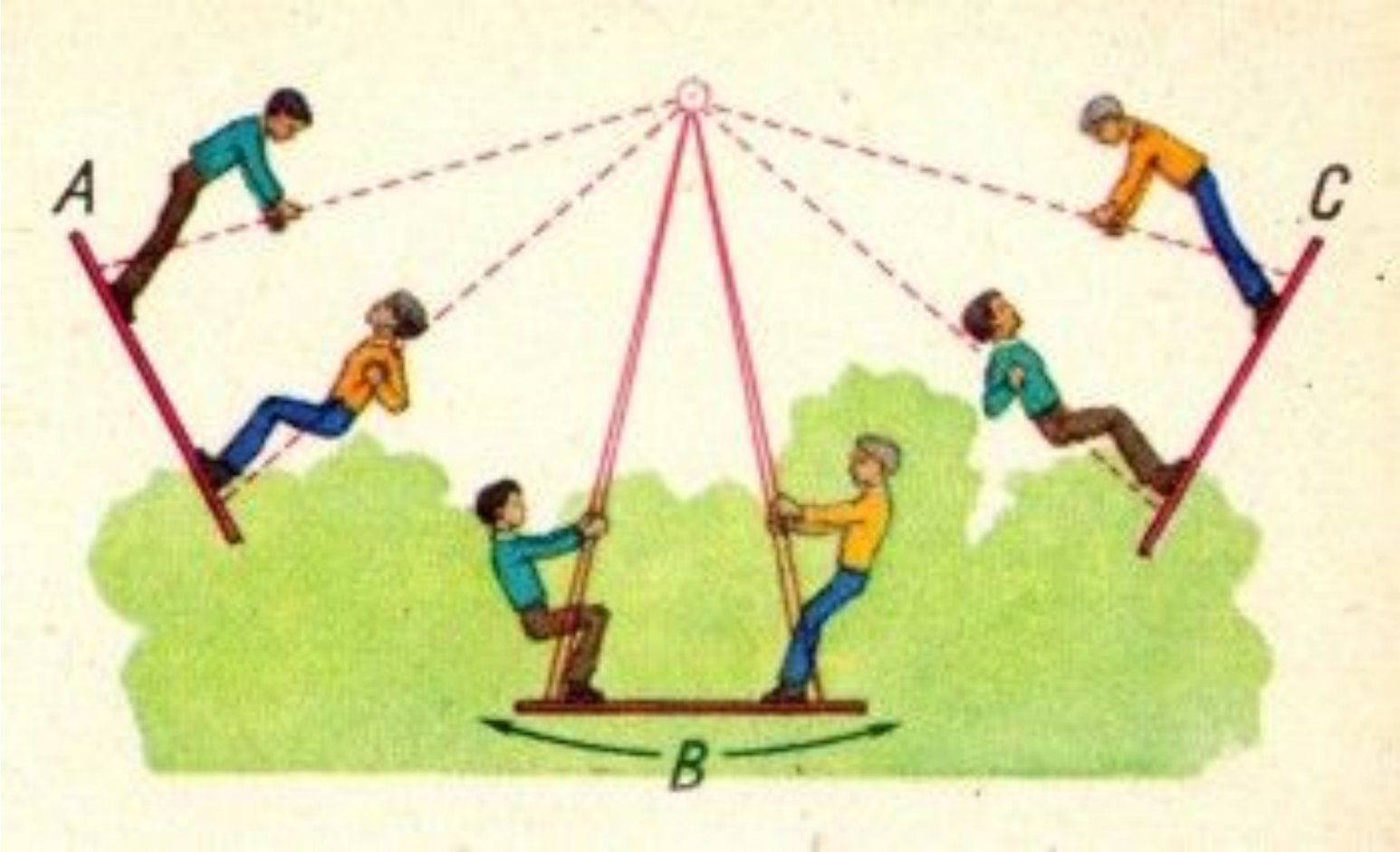

В каком из этих вагонов перевозят скоропортящиеся продукты? Почему?

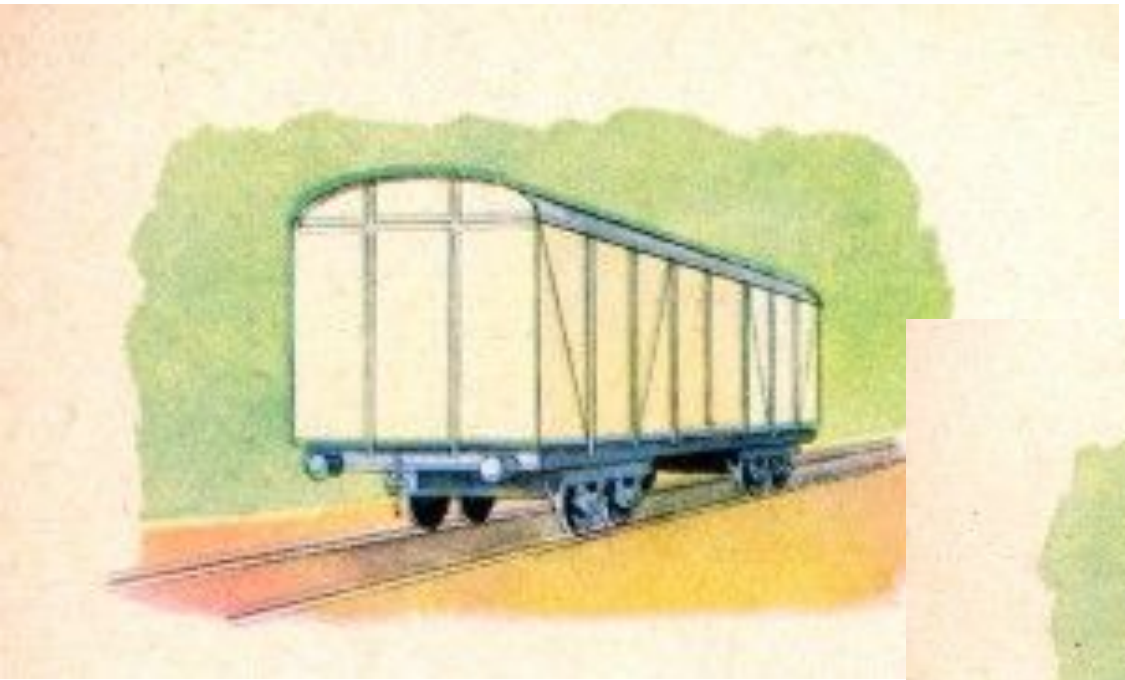

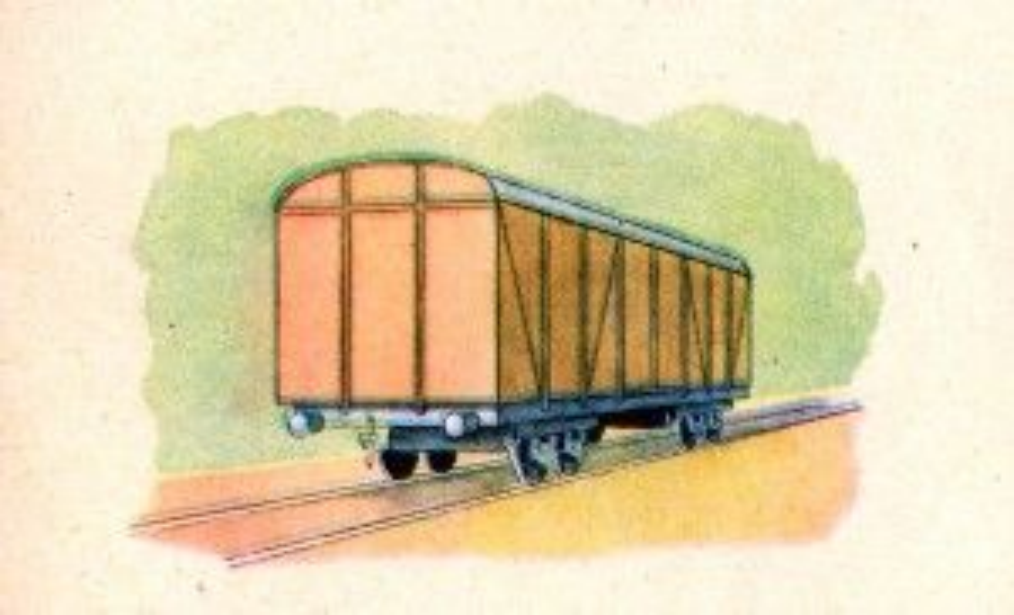

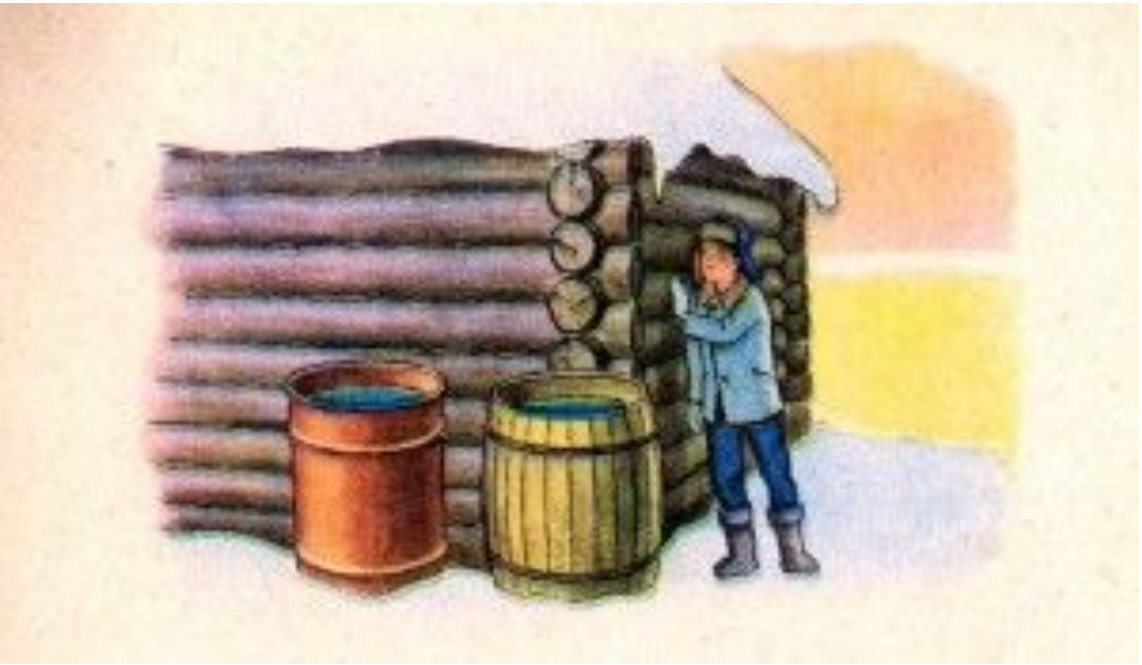

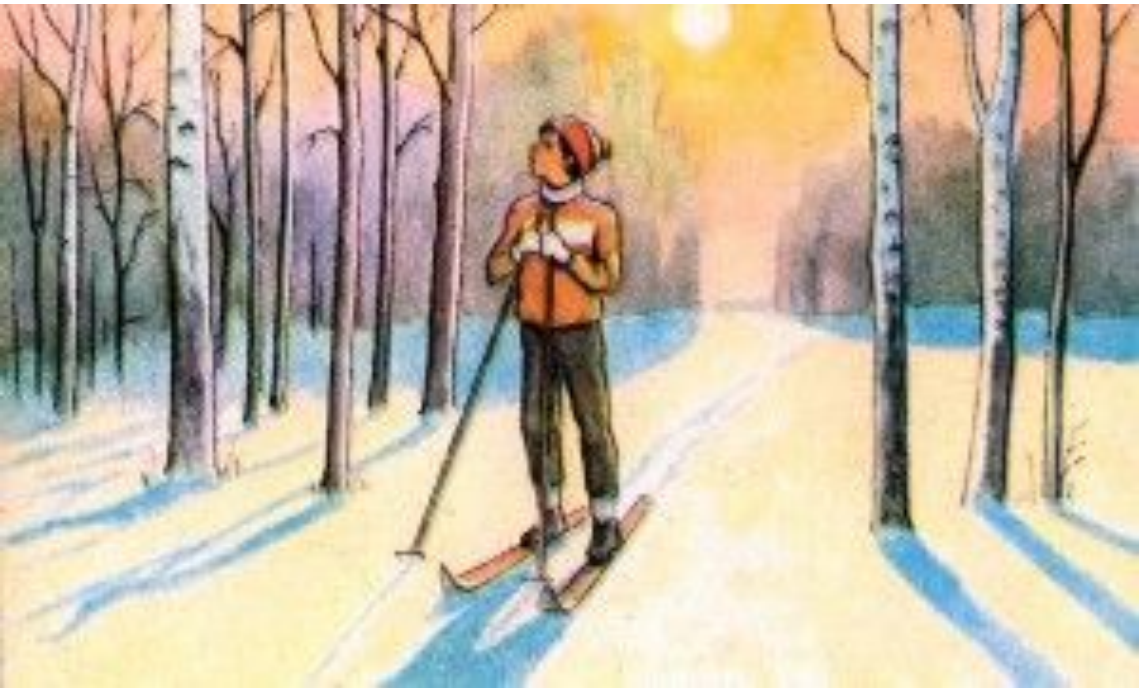

Объясните, почему эти мальчики слышат потрескивани е ствола дерева и бревен сарая. В какой из двух бочек вода скорее замерзнет, если емкость бочек одинакова?

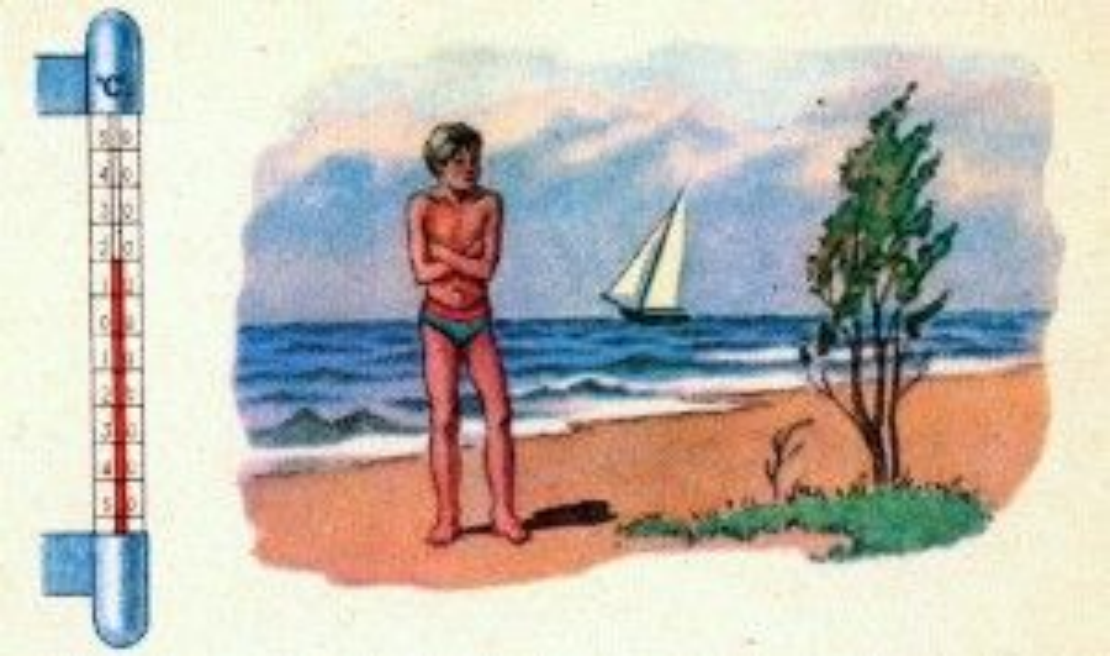

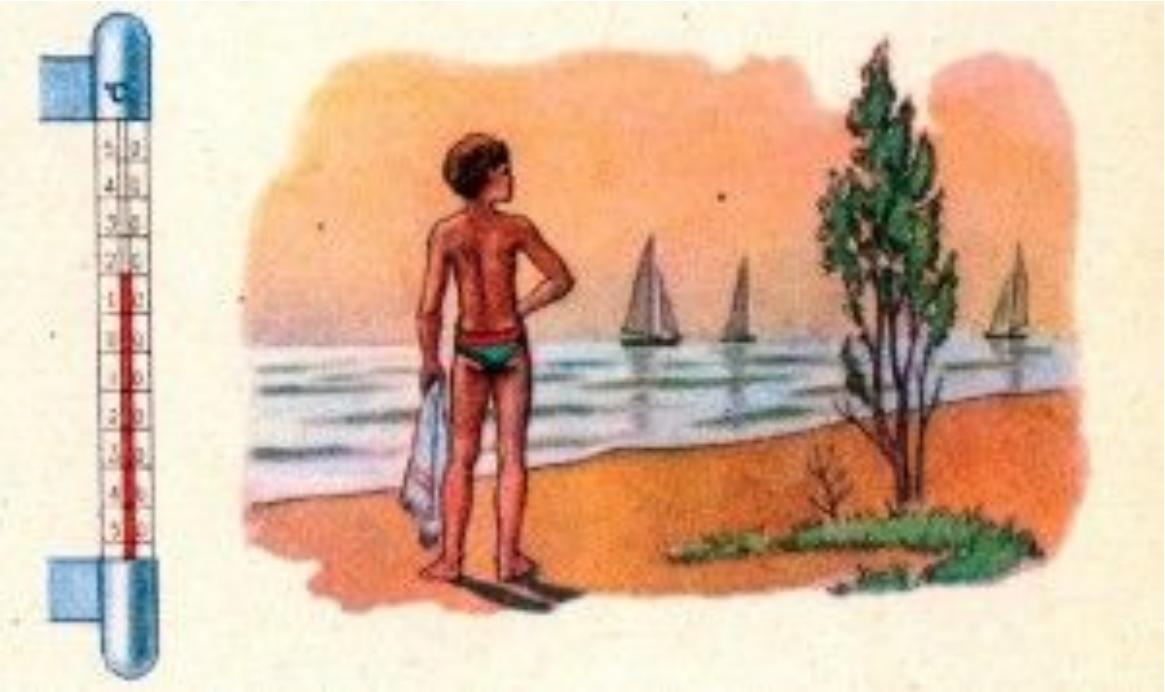

Какому из мальчиков после купания холоднее и почему?

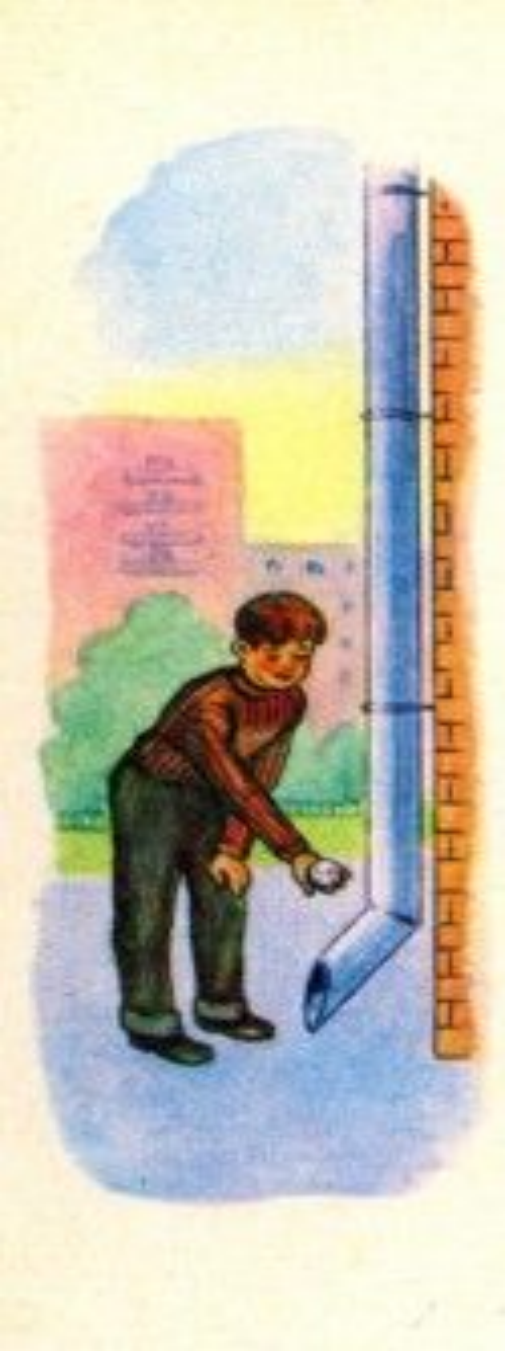

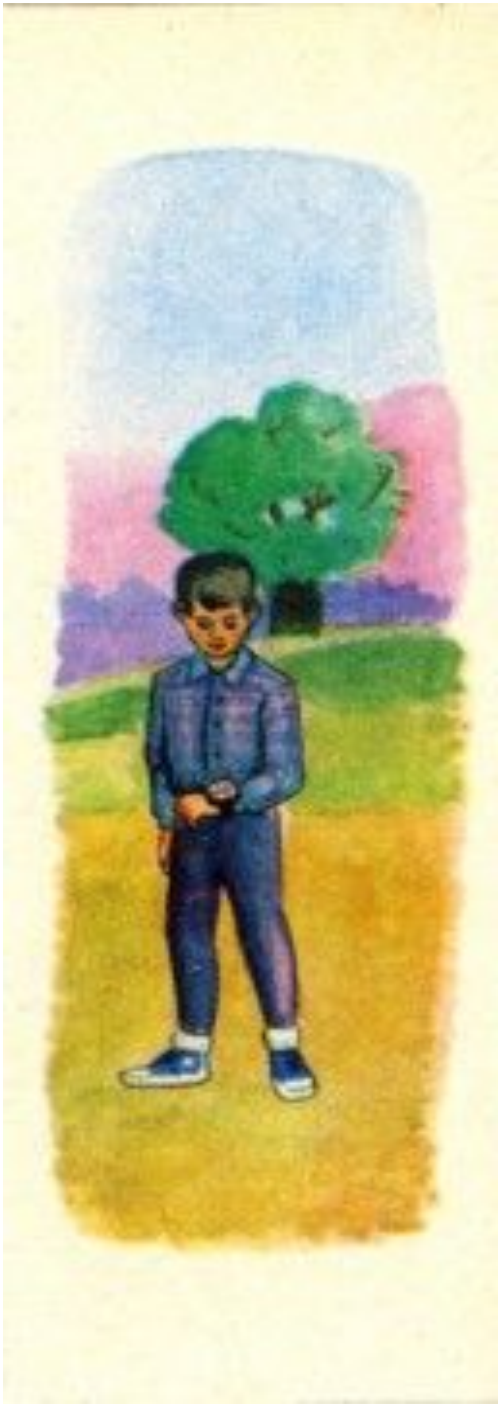

У которого из двух мальчиков компас покажет более точно? Почему?