Карточка задания

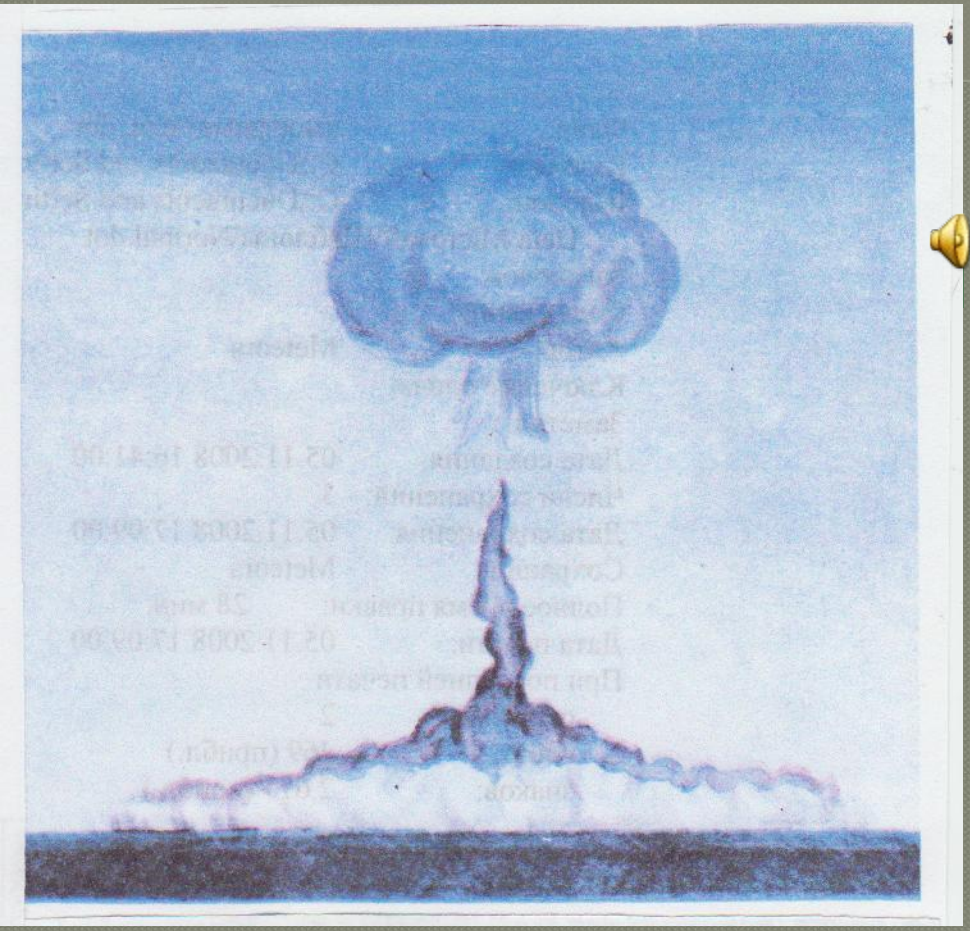

Какой вид ядерного взрыва изображен на рисунке?

А) подземный

Б) воздушный

В) подводный

Карточка задания

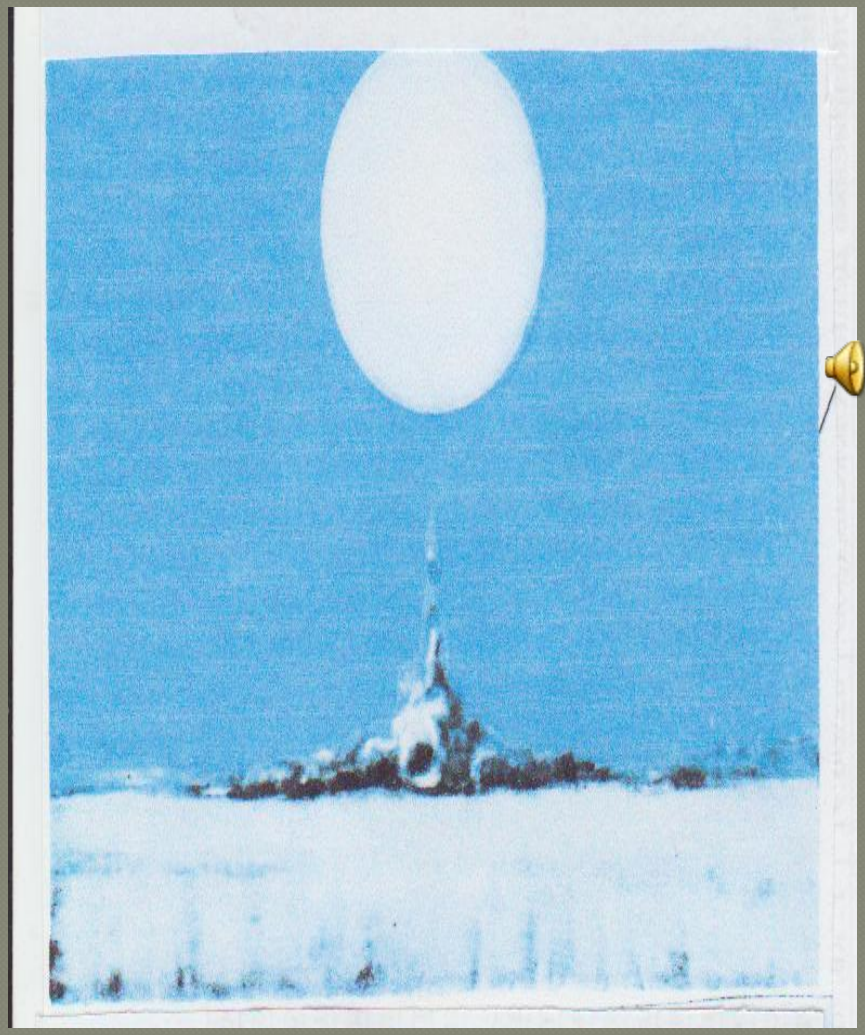

Какой вид ядерного взрыва изображен на рисунке?

А)воздушный;

Б) подводный;

В) подземный;

Карточка задания

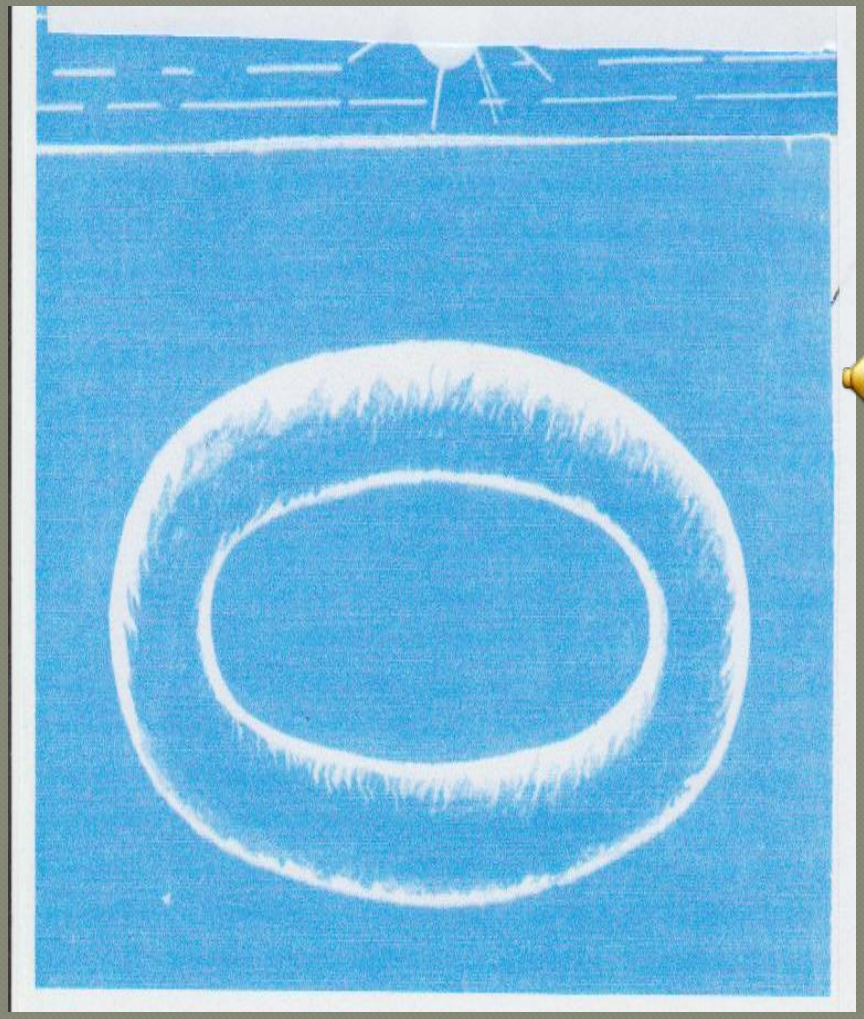

Какой вид ядерного взрыва изображен на рисунке?

А)воздушный(высотный);

Б) космический;

В) подземный;

Карточка задания

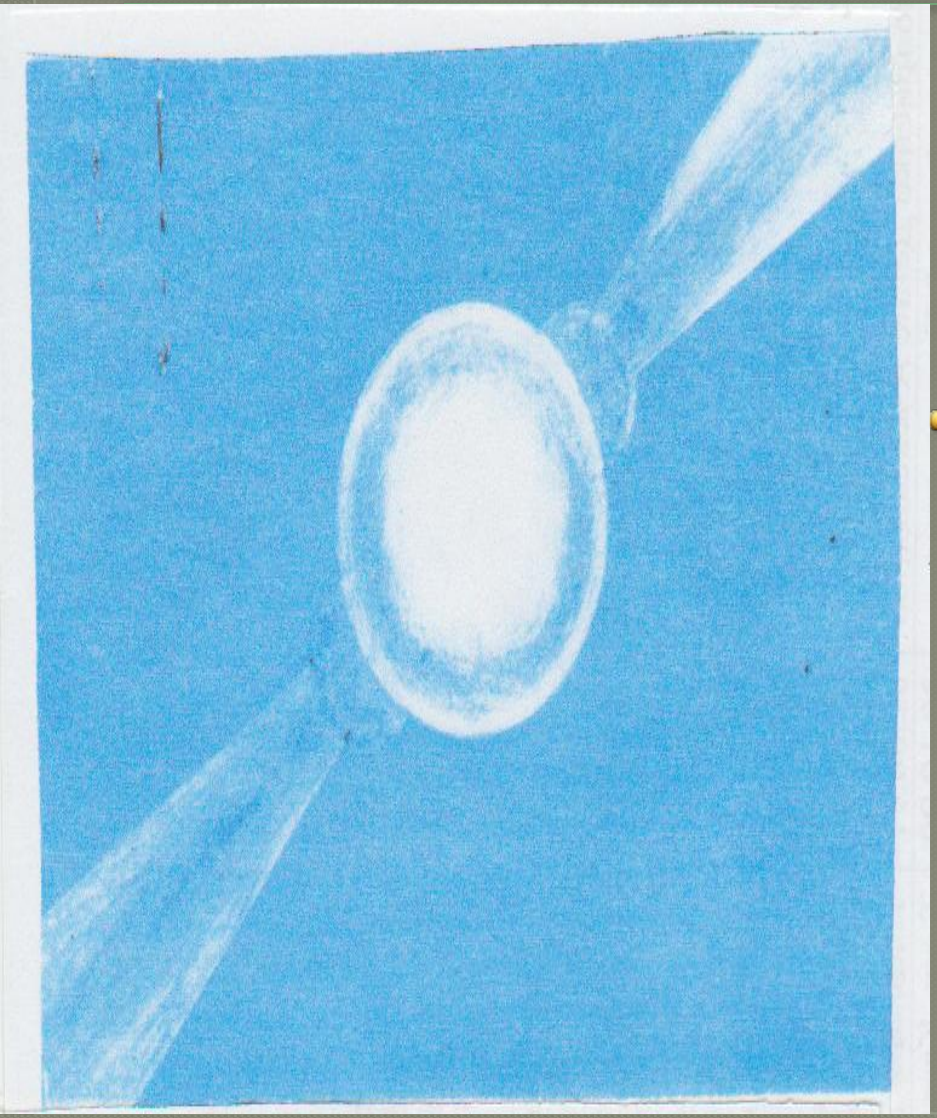

Какой вид ядерного взрыва изображен на рисунке?

А)воздушный;

Б) подводный;

В) космический;

Карточка задания

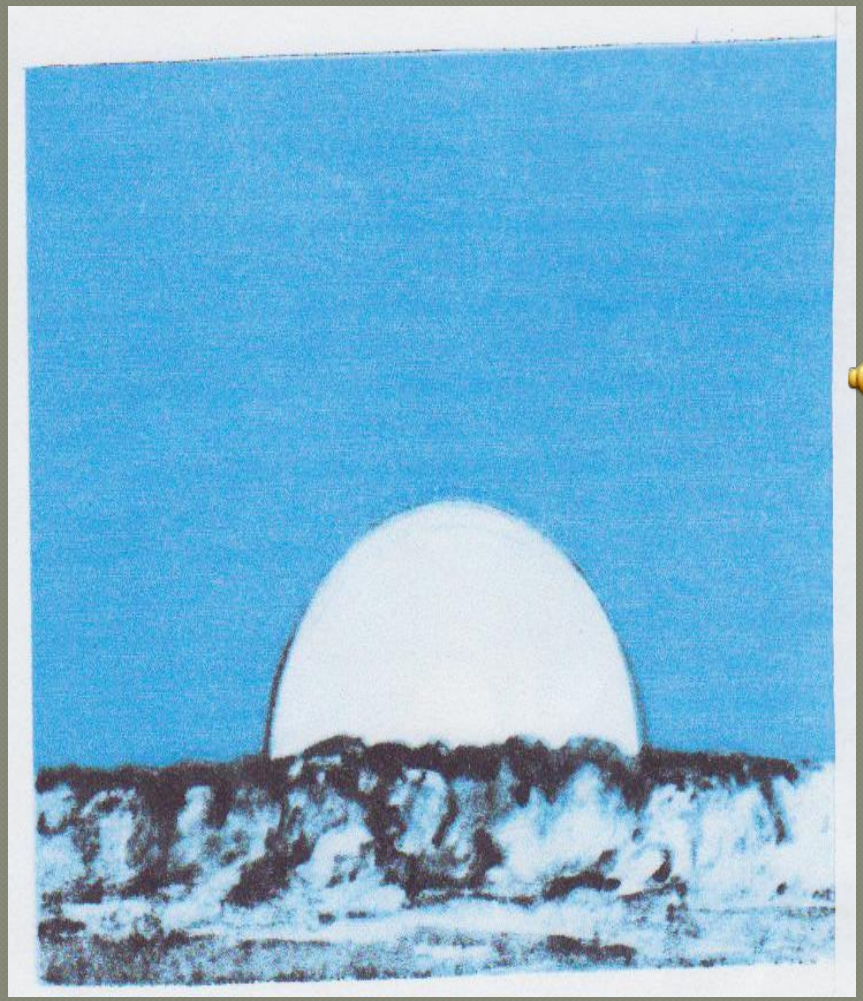

Какой вид ядерного взрыва изображен на рисунке?

А)воздушный;

Б) подводный;

В) наземный;

Картки завдання

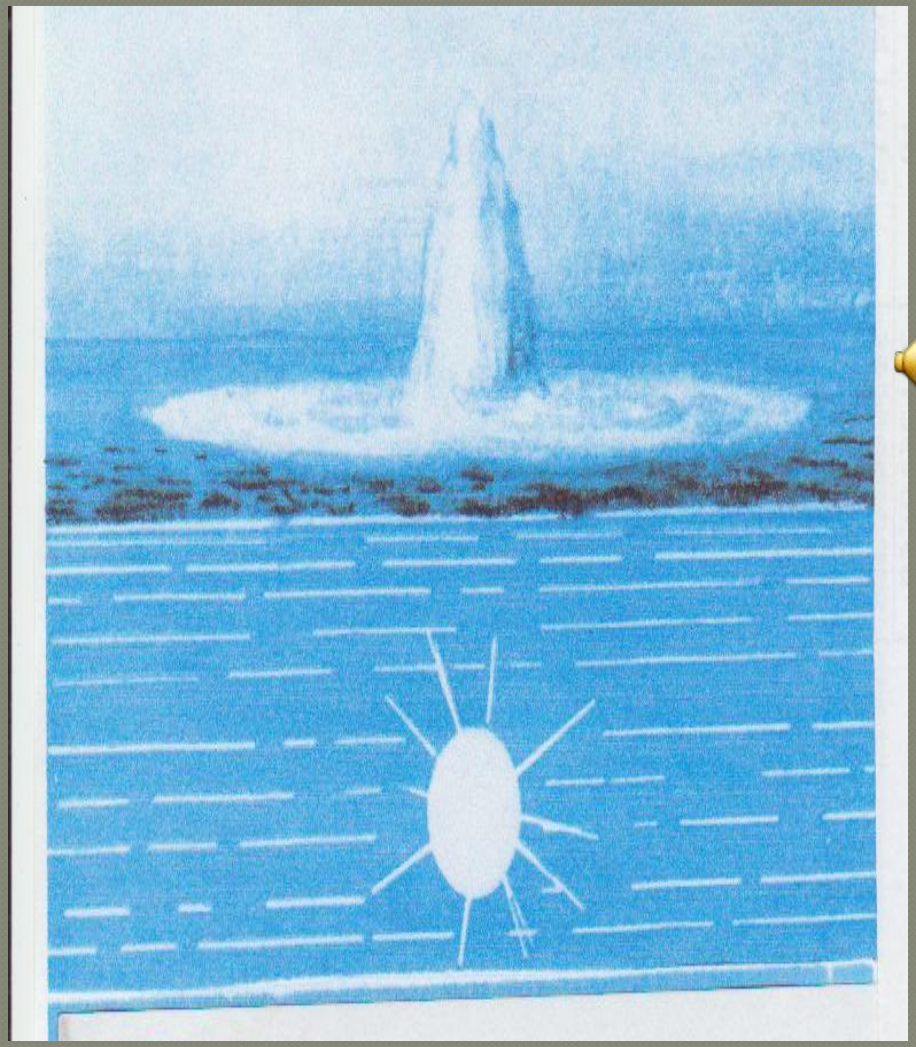

Який вид ядерного вибуху зображен на малюнкі?

а)надводний;

Б) підводний;

В) підземний;