Разбор теории прошедшей недели

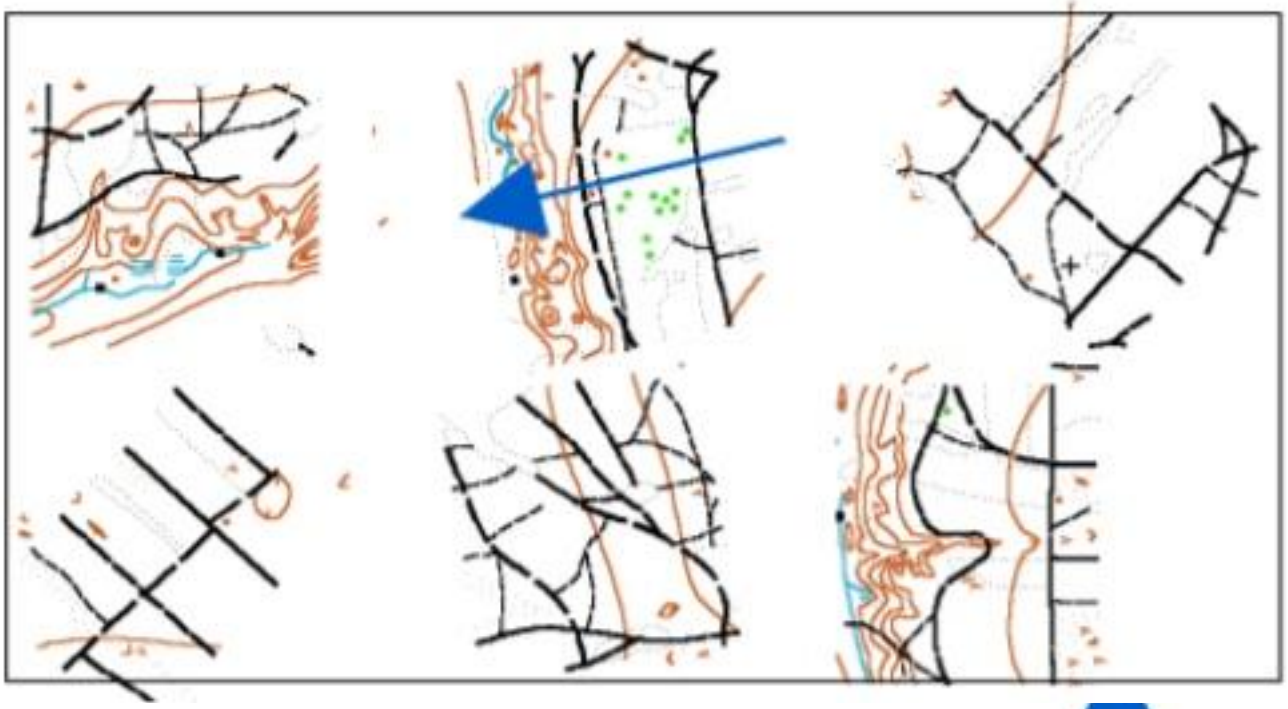

Собери карту

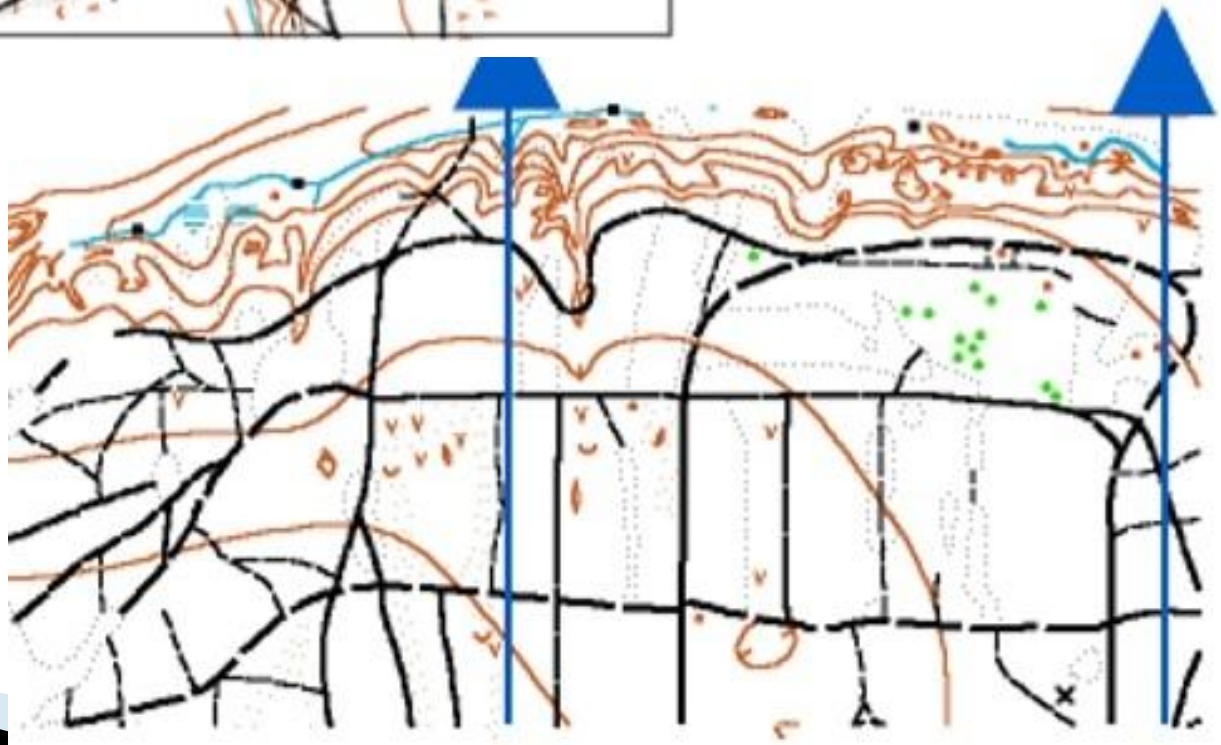

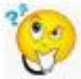

Как обозначается объект на фотографии? Обведи кружком правильный вариант.

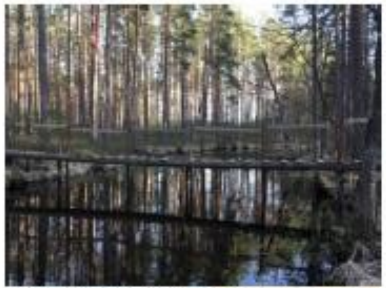

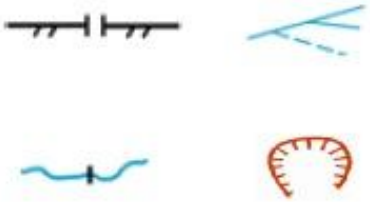

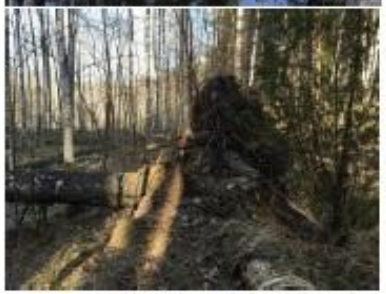

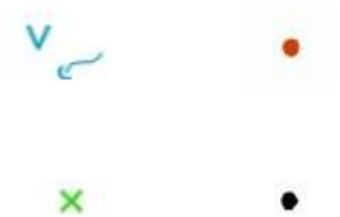

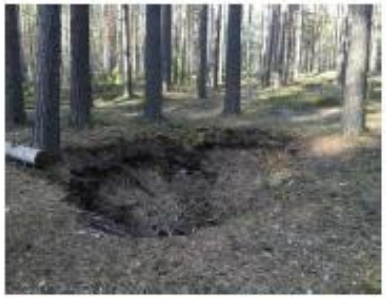

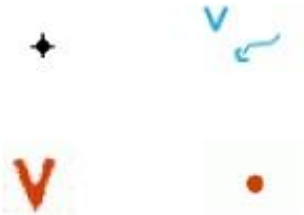

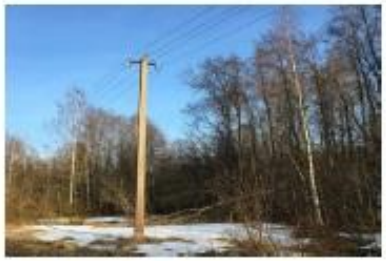

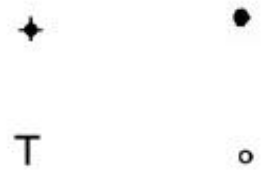

Ориентирование карты

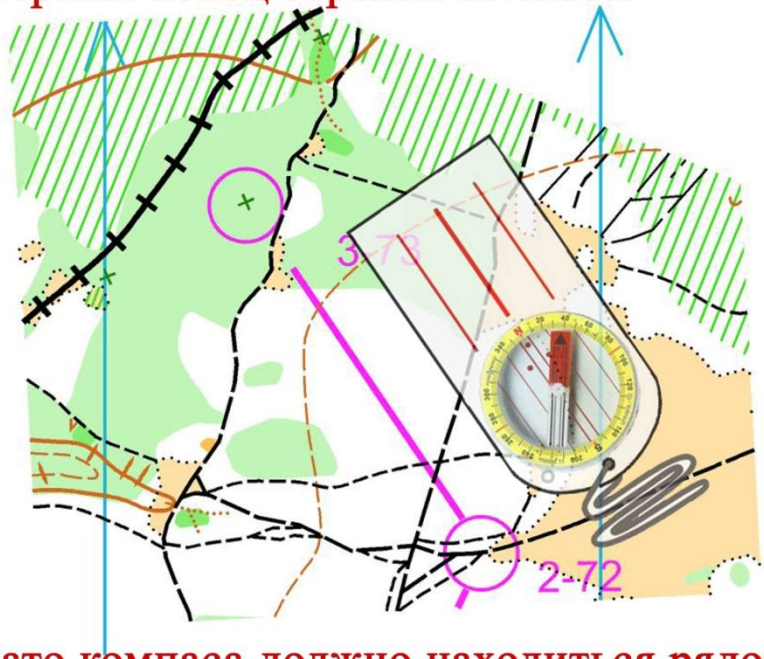

Карту разворачивают так, чтобы линии север-юг на карте имели одинаковое направление со стрелкой компаса. Верх карты должен находиться в том же направлении, куда указывает северный конец стрелки компаса.

Плато компаса должно находиться рядом и параллельно линии, соединяющей КП.

Если нет стрелок на линии севера то цифры, текст, воронки, вышки на карте всегда сориентированы на север

Ориентируй карту

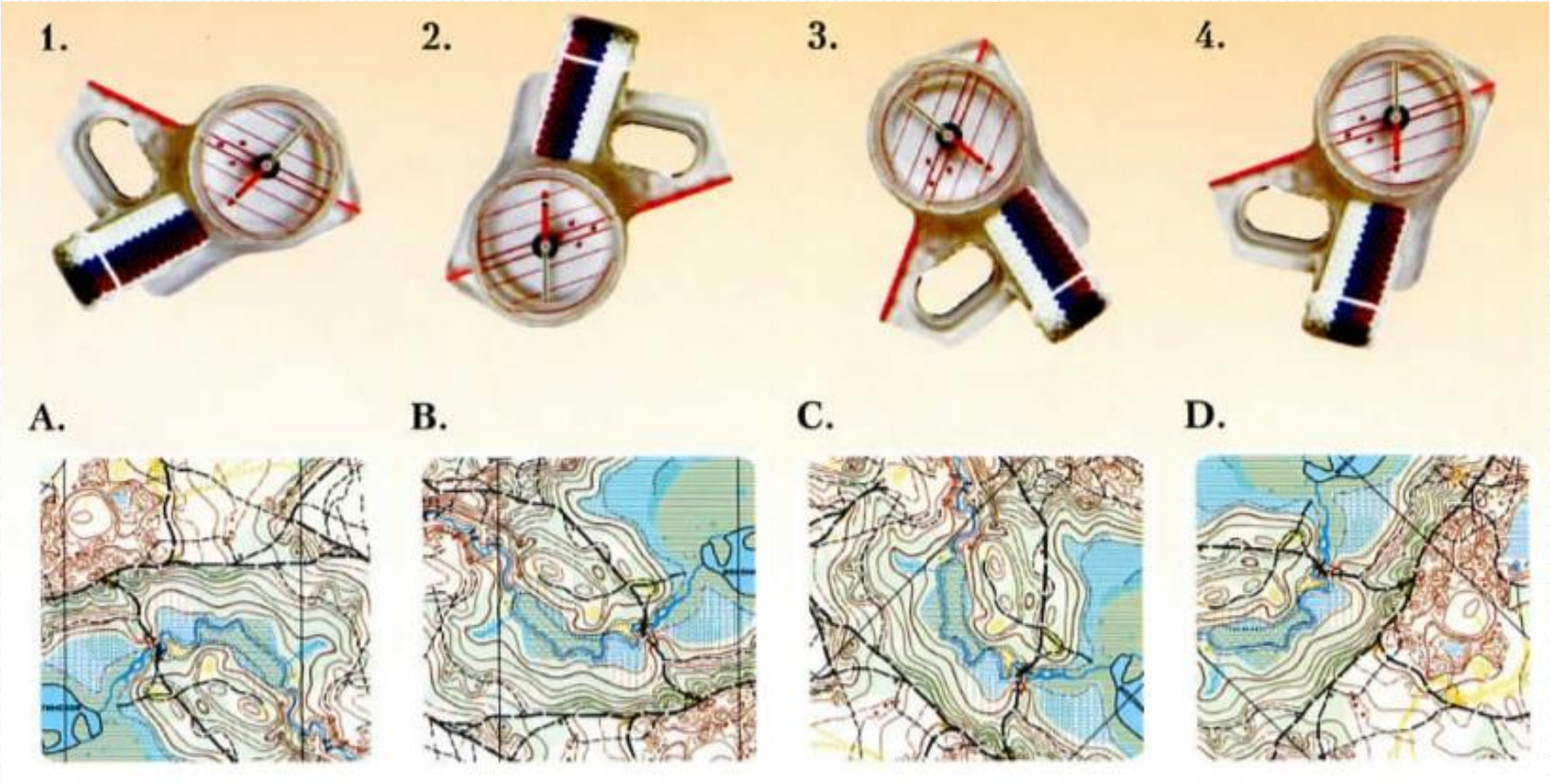

Нарисуй по клеточкам

№	Стороны горизонта	Ко-во клеток
1	Восток	4
2	Юг-Запад	3
3	Юг	2
4	Восток	2
5	Север	3

Тест 44

Определите ситуацию.

1
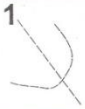
а)пересечение узкой просеки с дорогой
б)пересечение широкой просеки с дорогой
в)пересечение дороги с тропой

2
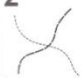
а)пересечение дорог
б)пересечение троп
в)пересечение дороги с тропой

3
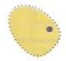
а)горка на поляне
б)камень на поляне
в)поляна

4
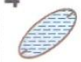
а)болото
б)яма
в)заболоченная яма

5
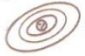
а)яма
б)каппонир на горке
в)каппонир в яме

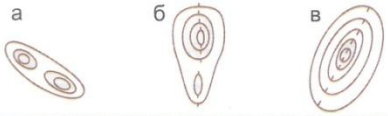

6 Какая гора выше?

а б в

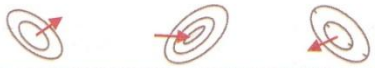

7 Какая стрелка обозначает “спуск”?

а б в

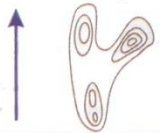

8 Какая вершина выше?

а)северная
б)северо-восточная
в)южная

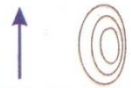

9 Какой склон круче?

а)северный
б)западный
в)восточный

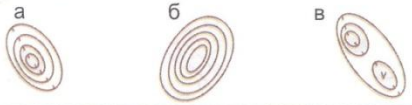

10 Какая яма глубже?

а б в

На какой КП нельзя бежать напрямик?

11 а б в

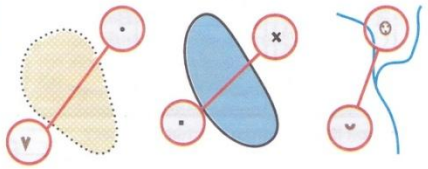

12 а б в

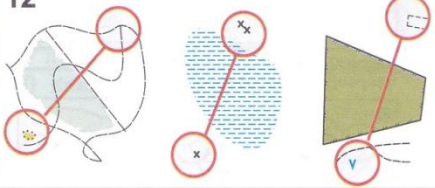

13 а б в

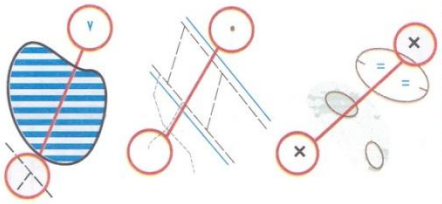

14 а б в

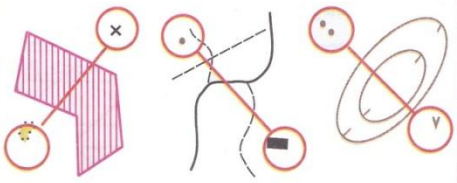

15 а б в

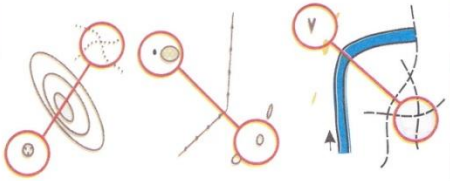

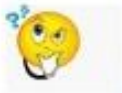

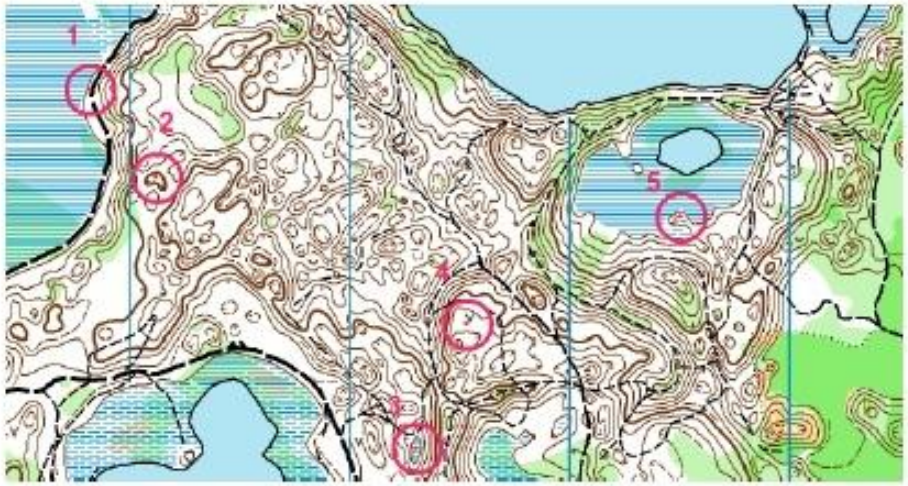

Где стоят пункты?

Подпиши на каком объекте стоит каждый КП. И соедини написанное слово с соответствующим условным знаком.

1. Дорожка
2.
3.
4.
5.

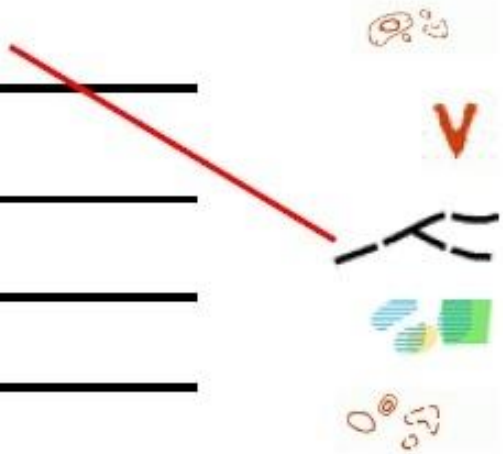

Соотнести фрагмент карты и картинку

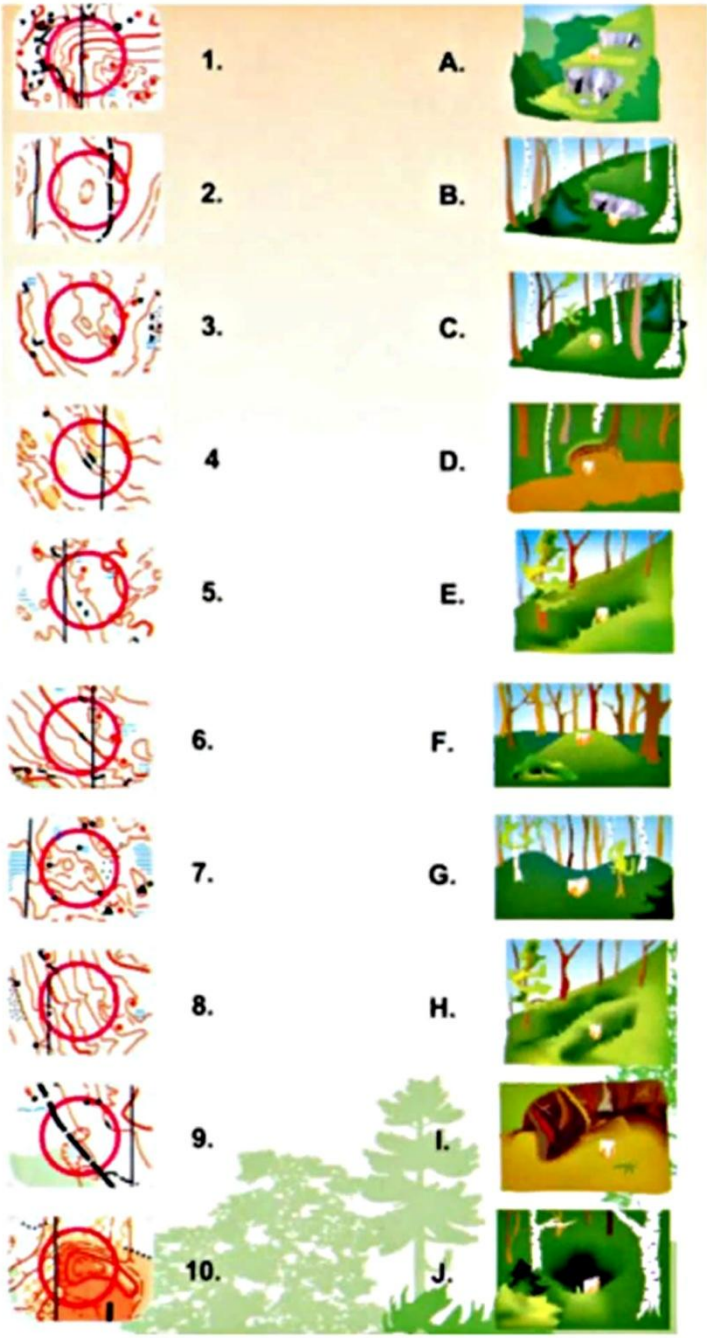