ПРЯМОЙ СЧЁТ

10,11, 12 ,13,14,15, 16 ,17,18, 19 ,20.

ОБРАТНЫЙ СЧЁТ

20,19, 18 ,17,16,15,14,13,12,11,10.

http://alda.ucoz.ru

Где чьё?

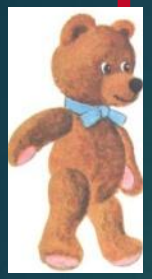

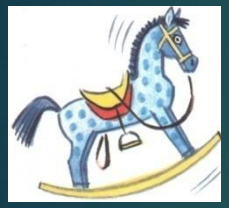

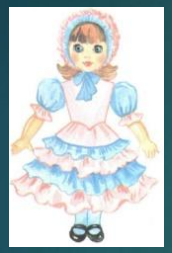

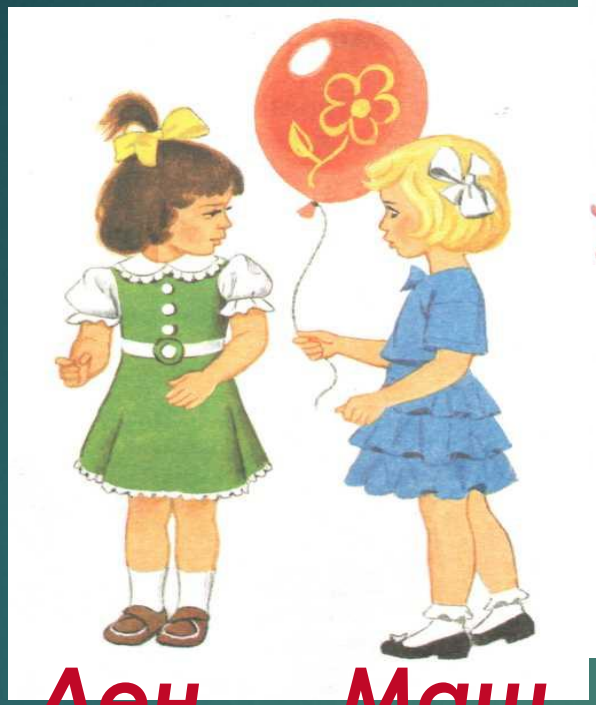

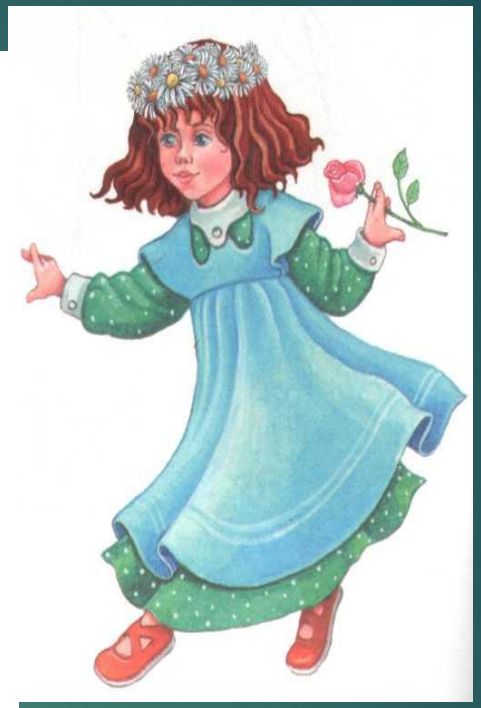

Лена Маша Катя

У девочек Маши, Лены и Кати есть игрушки: лошадка, кукла и медвежонок. Какая вещь кому принадлежит, если у Маши не кукла и не медвежонок, а у Лены нет куклы?

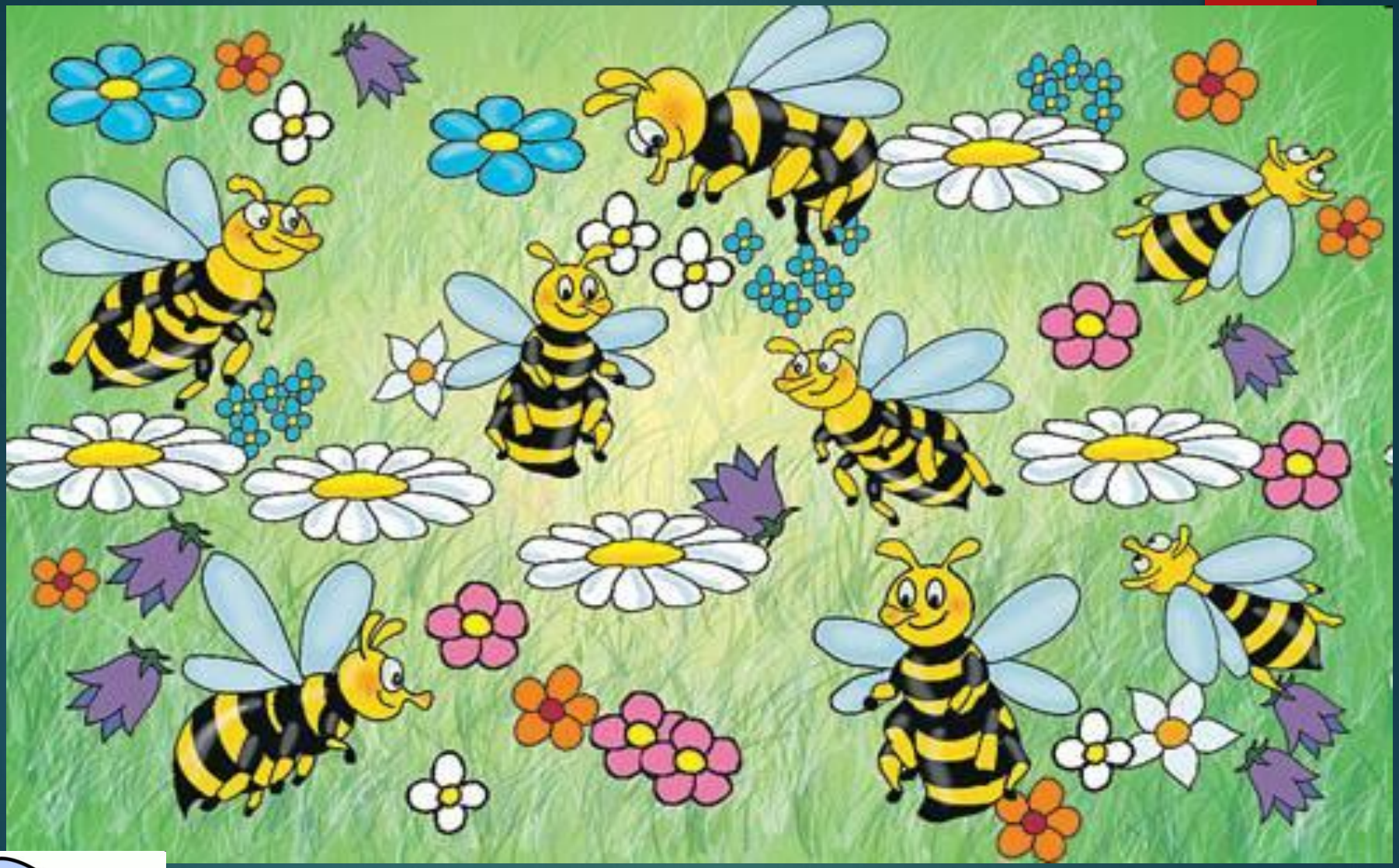

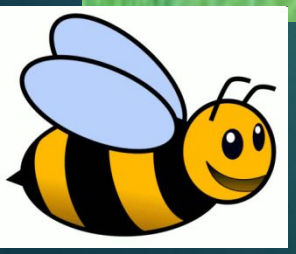

8

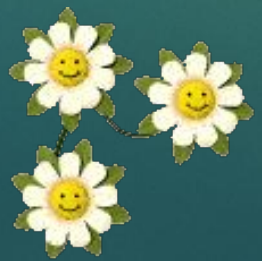

5

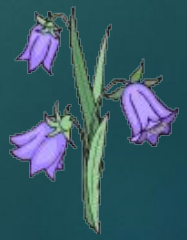

7

Назови число, которое:

- Следует за числом 10;
- Предшествует числу 15;
- Следует за числом 17;
- На 1 больше числа 13;
- На 1 меньше числа 18.

Игра «Назови соседа»

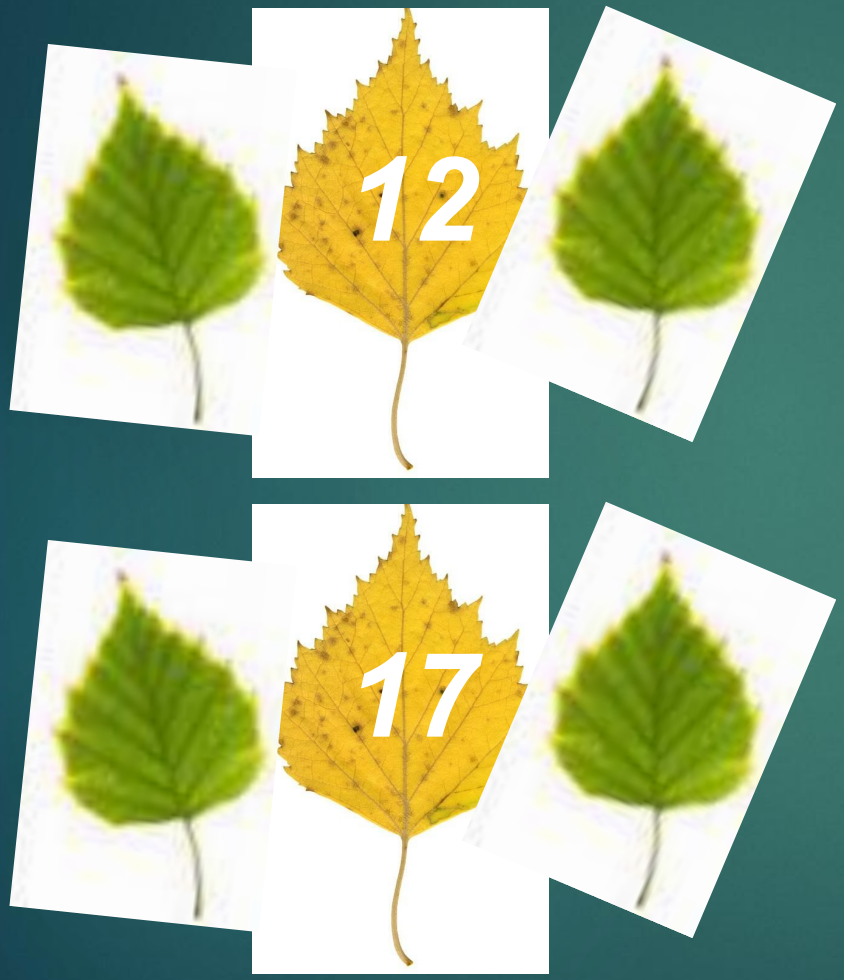

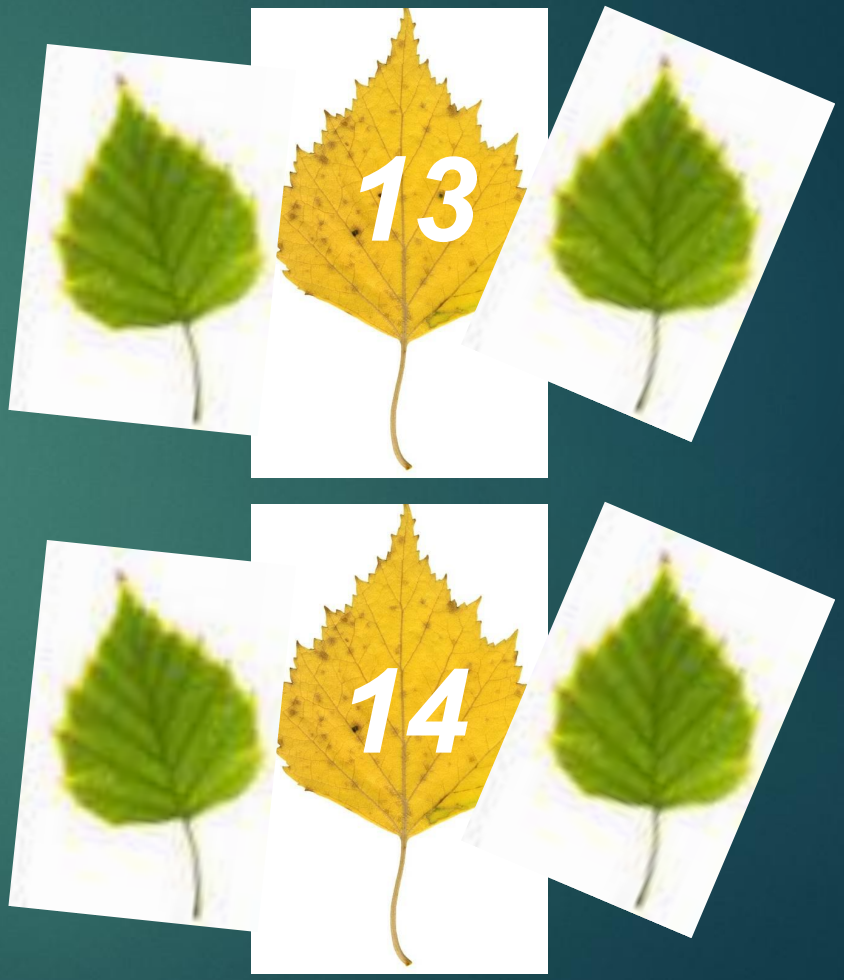

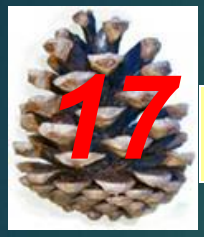
17

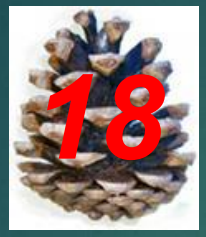
18

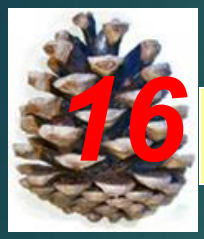
16

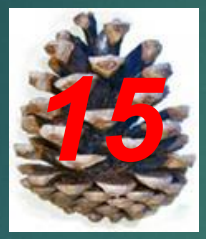
15

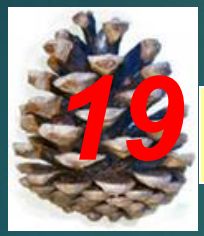
19

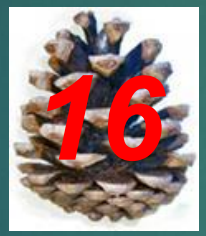
16

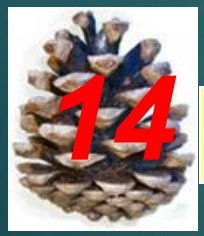
14

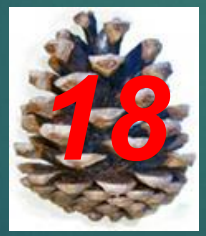
18

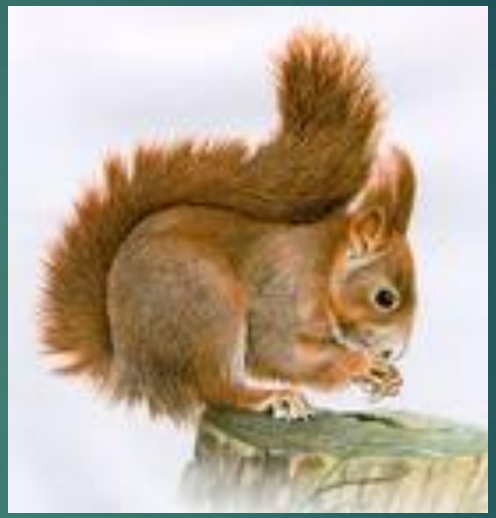

Какие грибочки перевернуты? Назови числа.

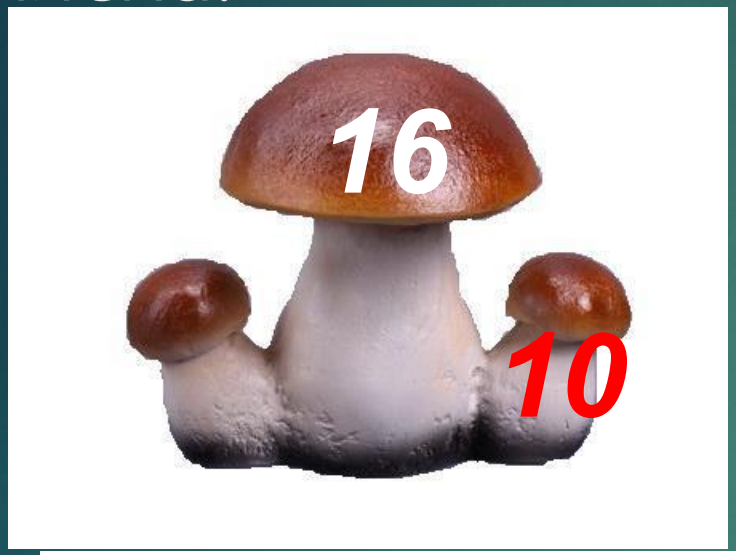

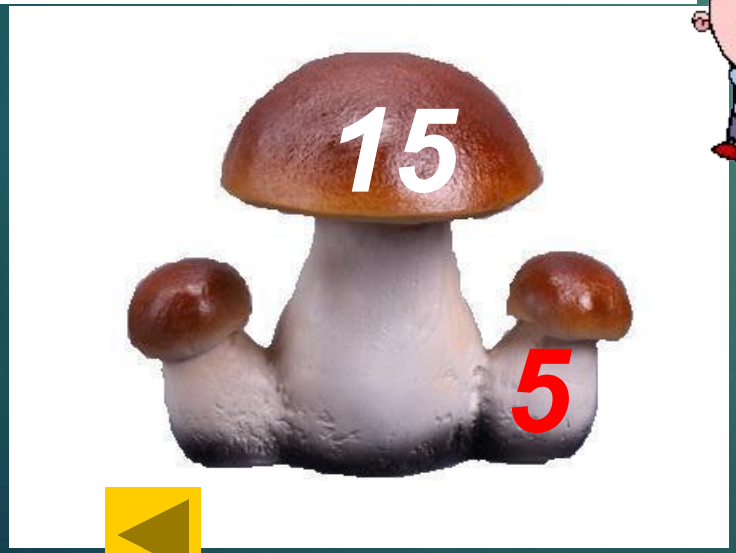

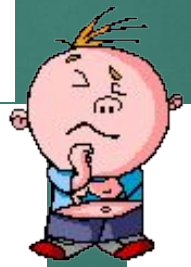

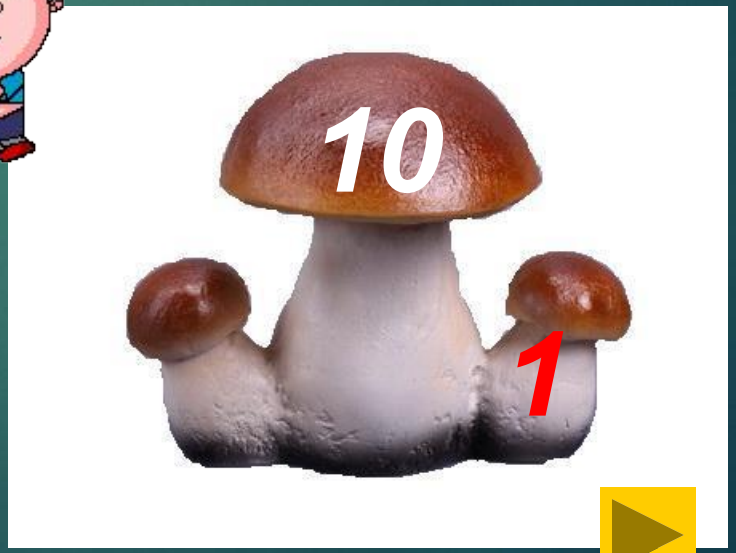

$10 + 6 = 16$

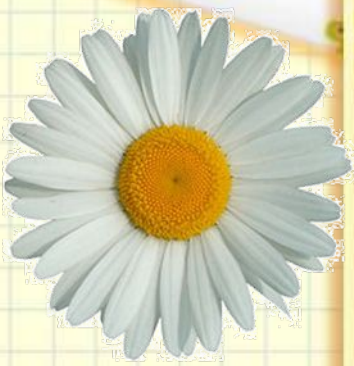

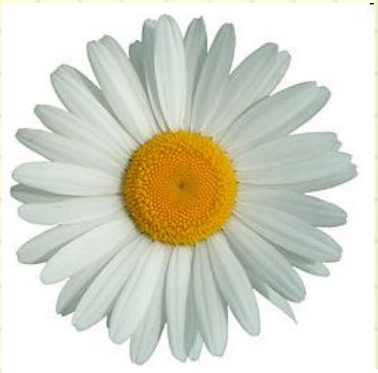

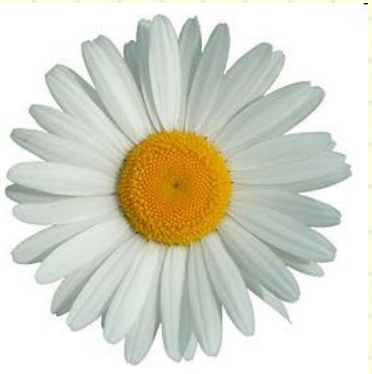

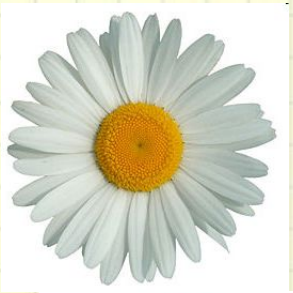

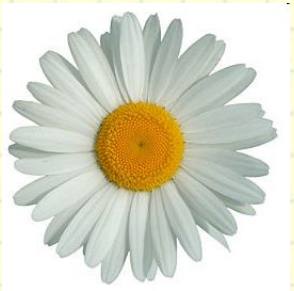

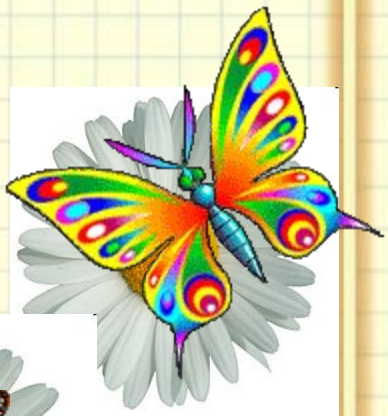

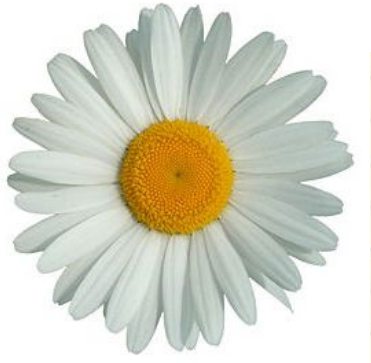

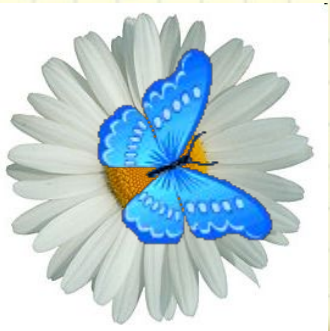

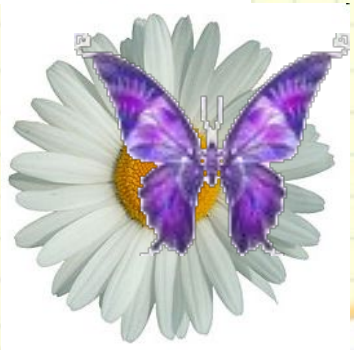

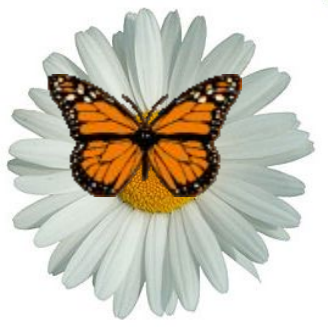

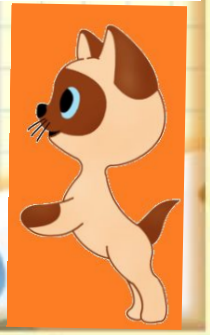

http://aida.ucoz.ru