Данная игра проводится по типу телевизионной передачи…

СВОЯ игра

СВОЯ ИГРА

РАУНД I

Найди лишнее			
Отгадай-ка			
Шуточные задачи			

СВОЯ ИГРА

РАУНД 1

Найди лишнее

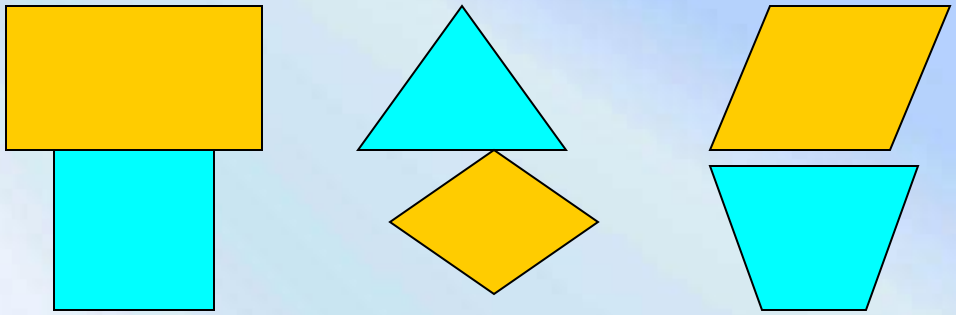

Внимание! Вопрос

Какая фигура лишняя?

Треугольник

РАУНД 1 СВОЯ ИГРА

Найди лишнее

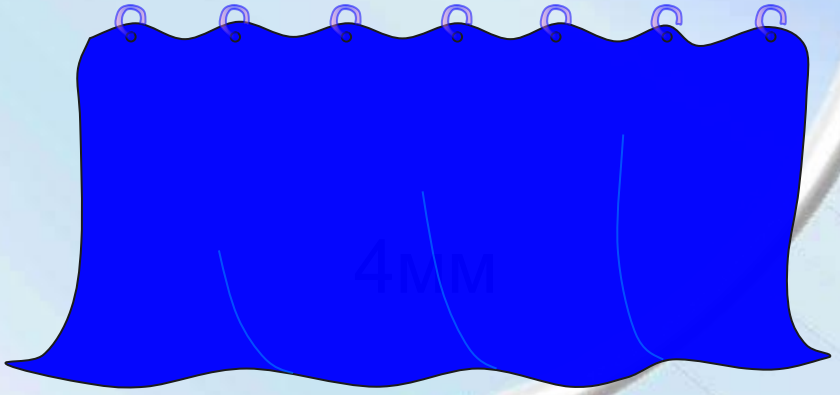

Внимание! Вопрос

- **Какая из данных величин лишняя?**

4час; 3мин; 4мм; 4с

СВОЯ ИГРА

РАУНД 1

Найди лишнее

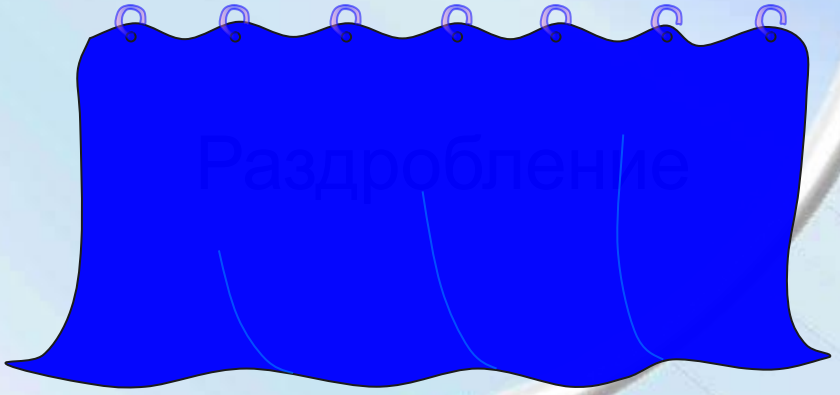

Внимание! Вопрос

Какое из данных слов лишнее?

Сложение, вычитание, умножение, раздробление, деление

СВОЯ ИГРА

РАУНД 1

Отгадай-ка

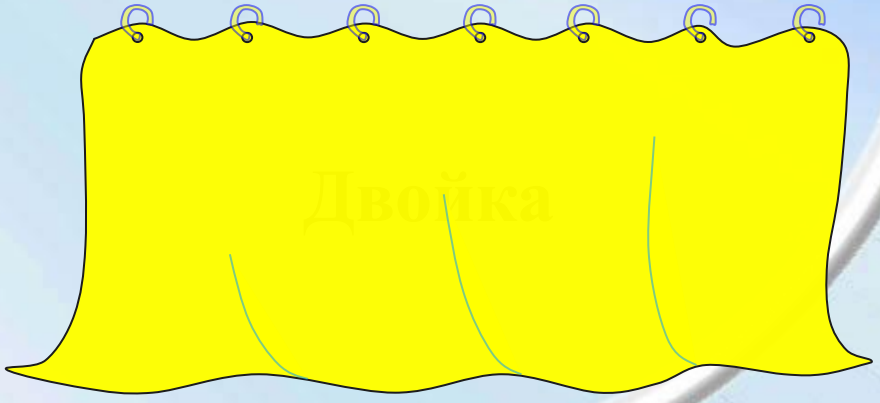

Внимание! Вопрос

В школе есть такая птица:
Если сядет на страницу,
То с поникшей головой
Возвращаюсь я домой

СВОЯ ИГРА

РАУНД 1

Отгадай-ка

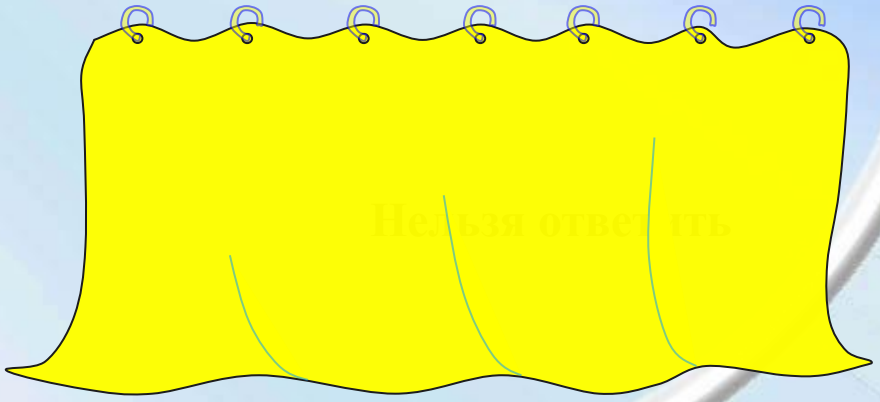

Внимание! Вопрос

Мой приятель шел,
Пятак нашел.
Двое пойдем,
Сколько найдем?

СВОЯ ИГРА

РАУНД 1

Отгадай-ка

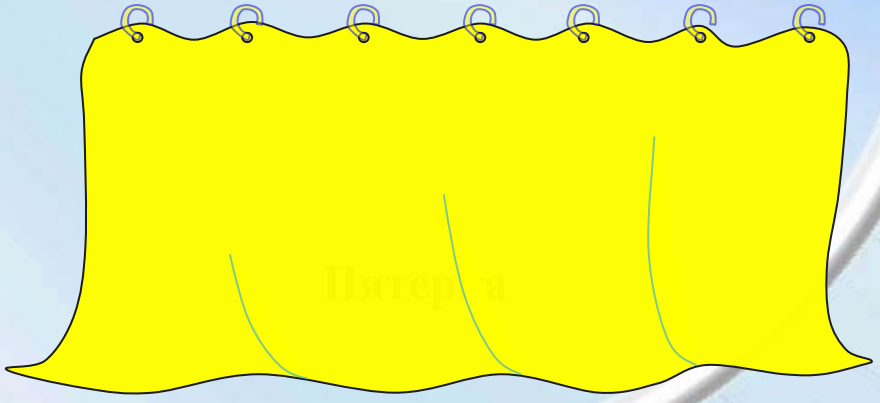

Внимание! Вопрос

Есть, друзья, такая птица:
Если сядет на страницу,
Очень рад бываю я ,
А со мною вся семья.

СВОЯ ИГРА

РАУНД 1

Шуточные задачи

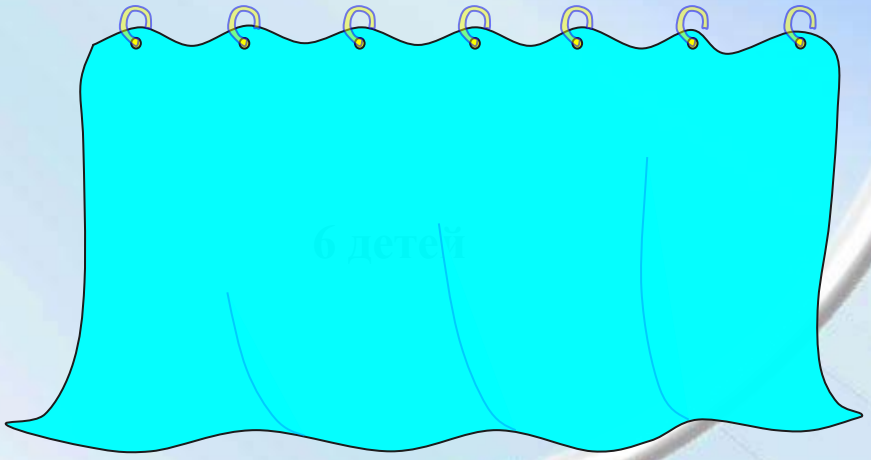

Внимание! Вопрос

В семье 5 сыновей и у каждого есть сестра. Сколько всего детей в этой семье?

СВОЯ ИГРА

РАУНД 1

Шуточные задачи

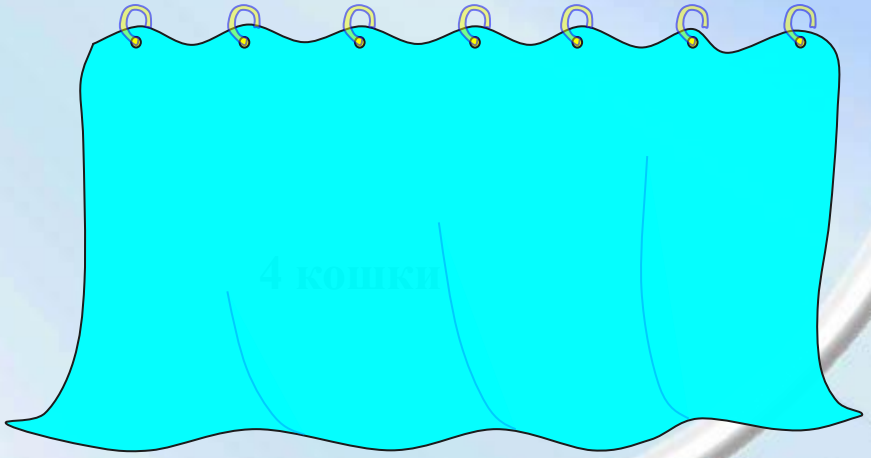

Внимание! Вопрос

В каждом из четырёх углов комнаты сидит кошка. Напротив каждой из этих кошек сидит кошка. Сколько всего кошек в этой комнате?

СВОЯ ИГРА

РАУНД 1

Шуточные задачи

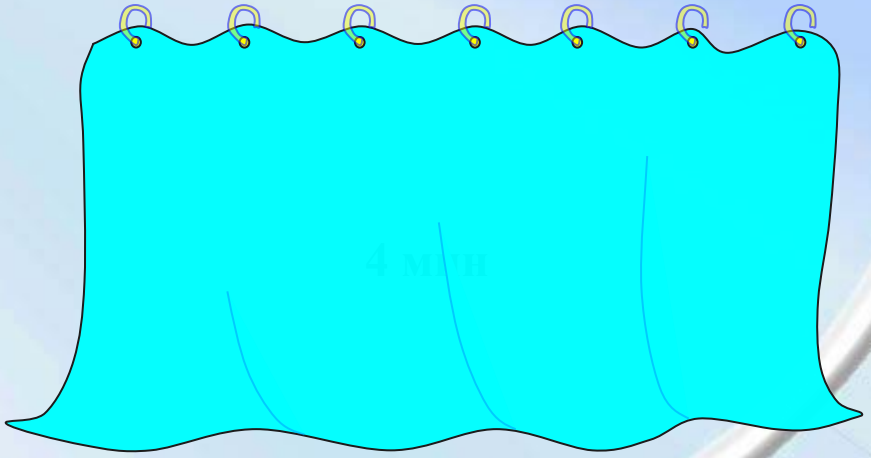

Внимание! Вопрос

Одно яйцо варят 4 минуты. Сколько нужно времени чтобы сварить 5 яиц?

СВОЯ ИГРА

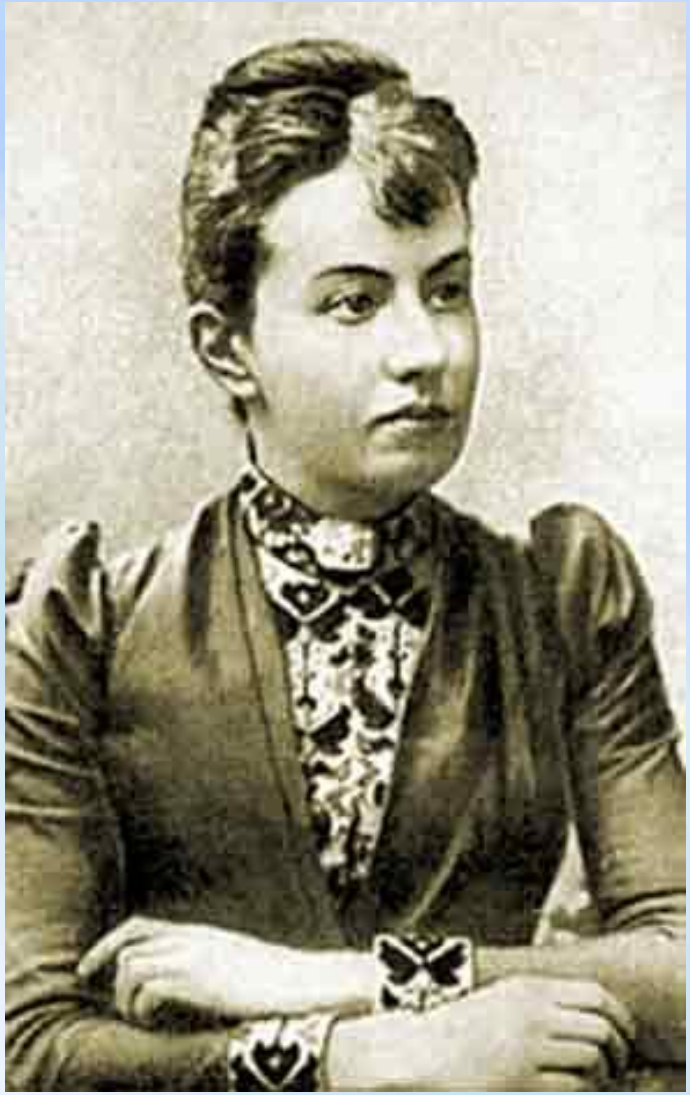

СВОЯ ИГРА

РАУНД II

Экономика

Пословицы

Черный ящик

СВОЯ ИГРА

РАУНД 2

ЭКОНОМИКА

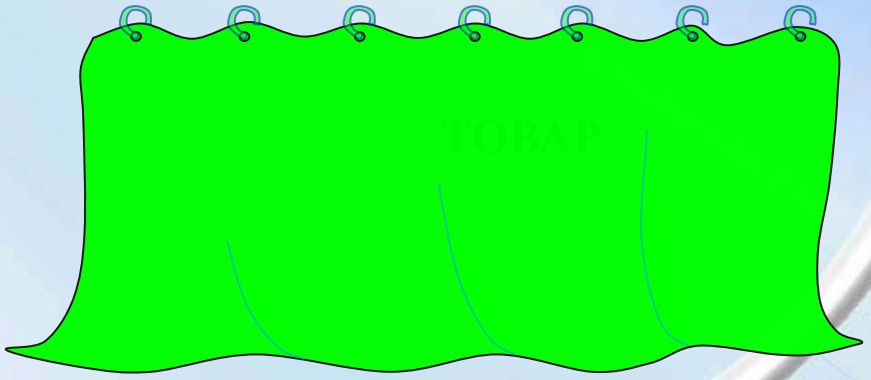

Внимание! Вопрос

Угадай, что так зовется,
Что за деньги продается,
Это не чудесный дар,
А просто напросто …

СВОЯ ИГРА

РАУНД 2

ЭКОНОМИКА

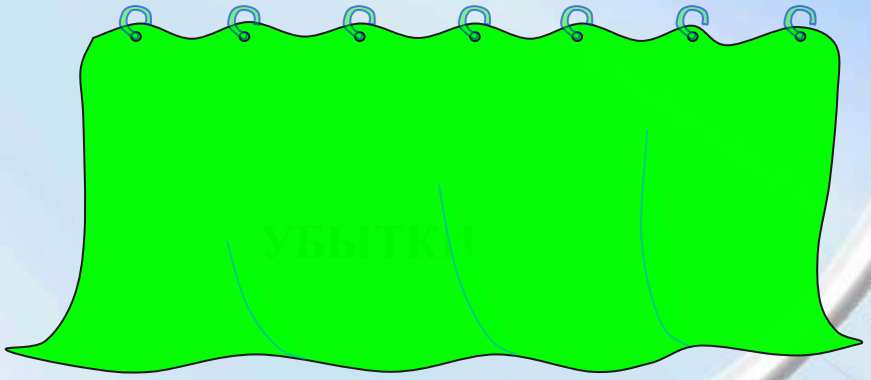

Внимание! Вопрос

Тимофей носки связал
И на рынке их продал.
Дешевле, чем стоили нитки.
Получил одни …

СВОЯ ИГРА

РАУНД 1

ЭКОНОМИКА

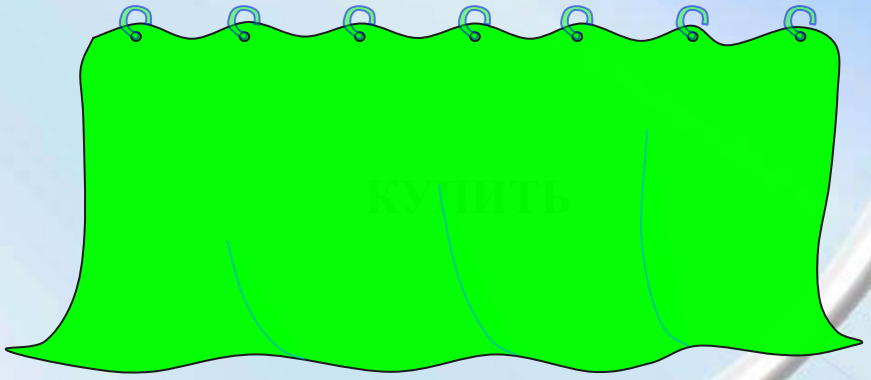

Внимание! Вопрос

Чтобы продукты потреблять,
В платьях ярких щеголять,
Чтобы вкусно есть и пить,
Надо все это…

СВОЯ ИГРА

РАУНД 2 Пословицы

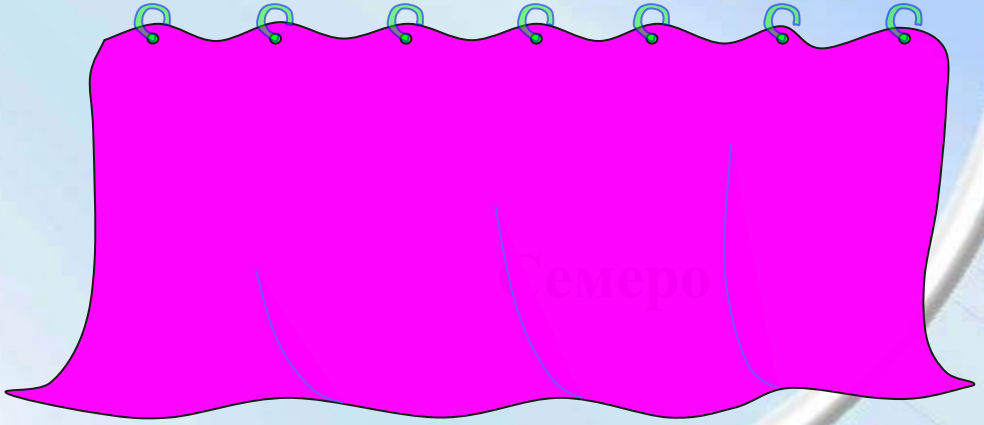

Внимание! Вопрос

Вставь пропущенное слово, чтобы получилась известная пословица

… одного не ждут.

СВОЯ ИГРА

РАУНД 2 Пословицы

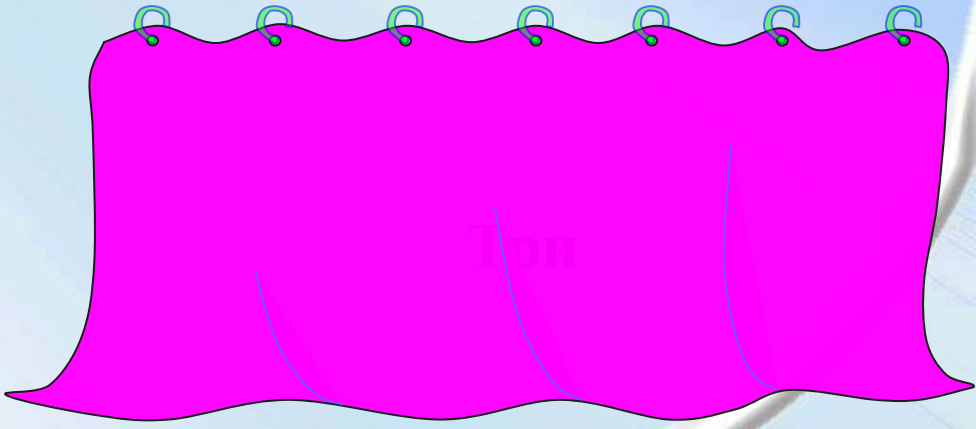

Внимание! Вопрос

Вставь пропущенное слово, чтобы получилась известная пословица

Обещанного … года ждут.

СВОЯ ИГРА

РАУНД 2 Пословицы

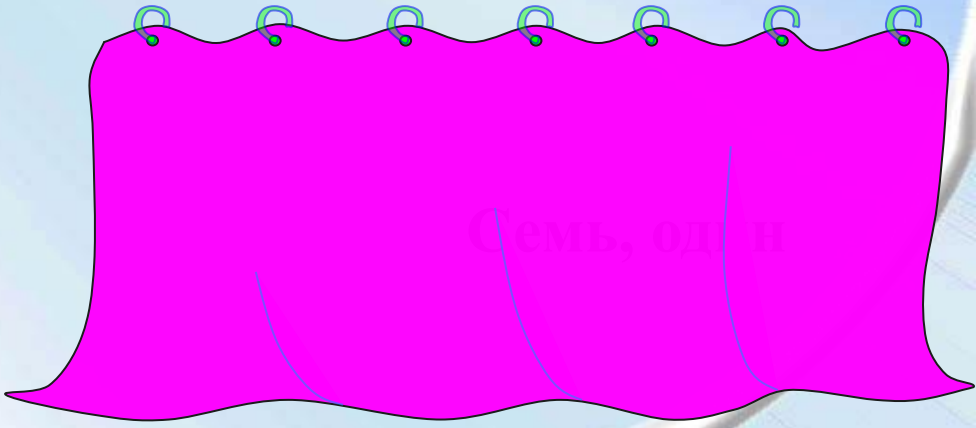

Внимание! Вопрос

Вставь пропущенное слово, чтобы получилась известная пословица

…раз отмерь, … раз отрежь.

СВОЯ ИГРА

РАУНД 2

ЧЕРНЫЙ ЯЩИК

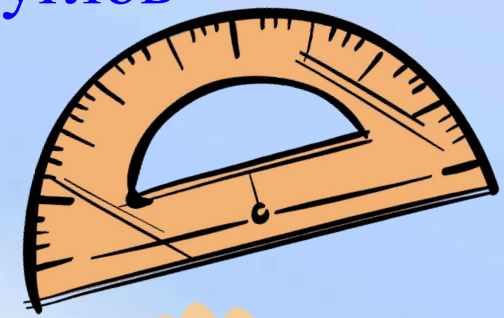

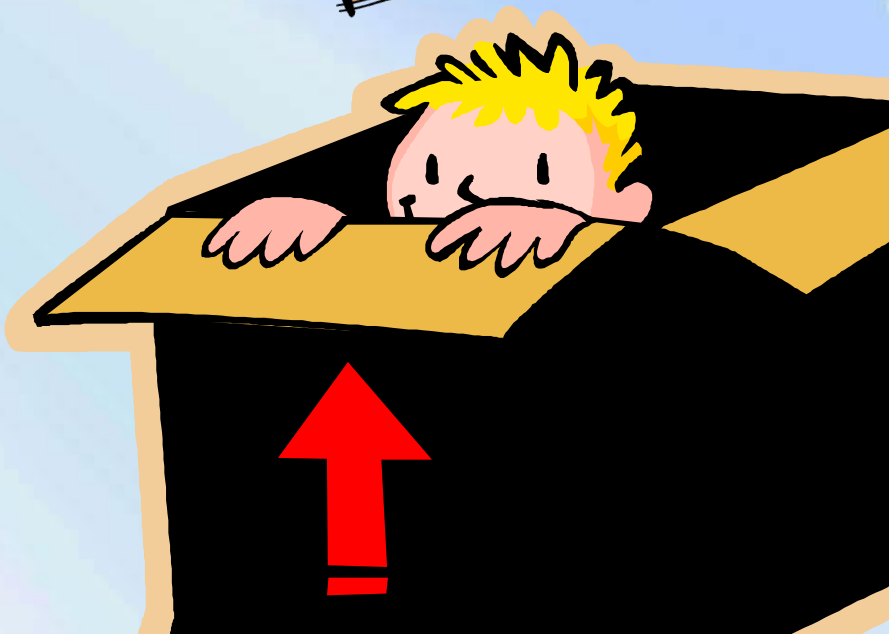

Внимание! Вопрос

Прибор для измерения градусной меры углов

СВОЯ ИГРА

РАУНД 2

ЧЕРНЫЙ ЯЩИК

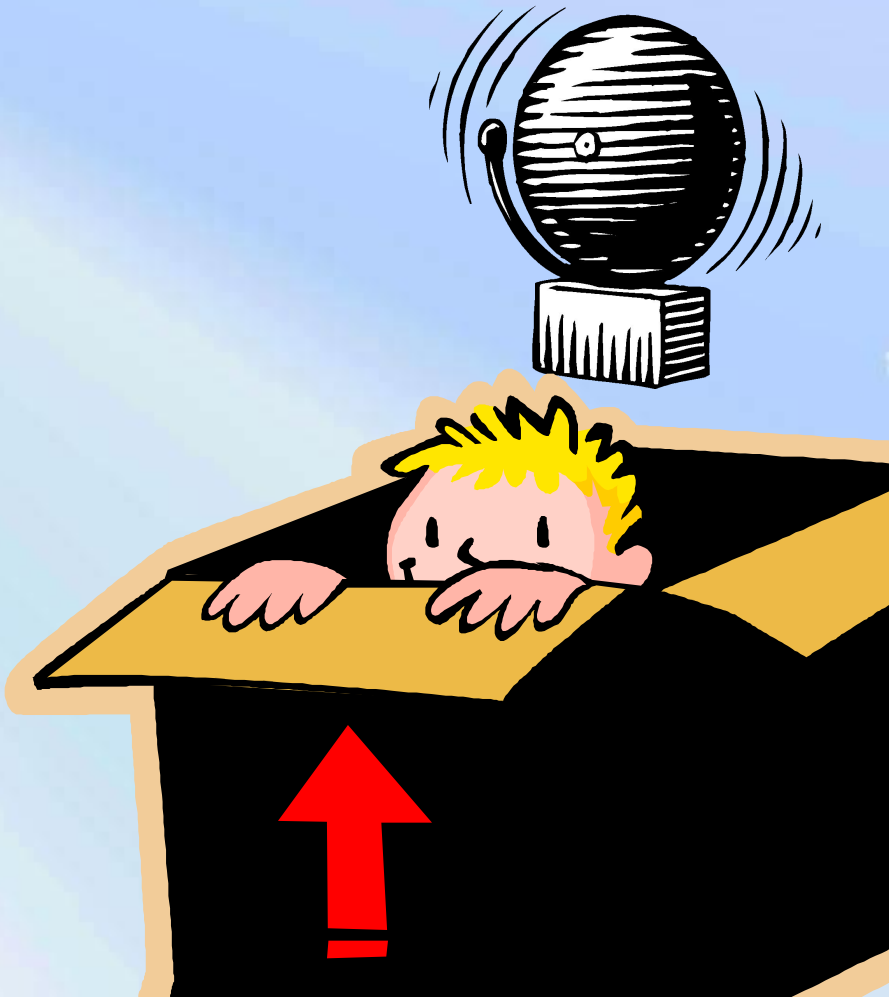

Внимание! Вопрос

Кулек невелик

Целой сотне велит:

То сядь да учись

То встань, разойдись!

СВОЯ ИГРА

РАУНД 2

ЧЕРНЫЙ ЯЩИК

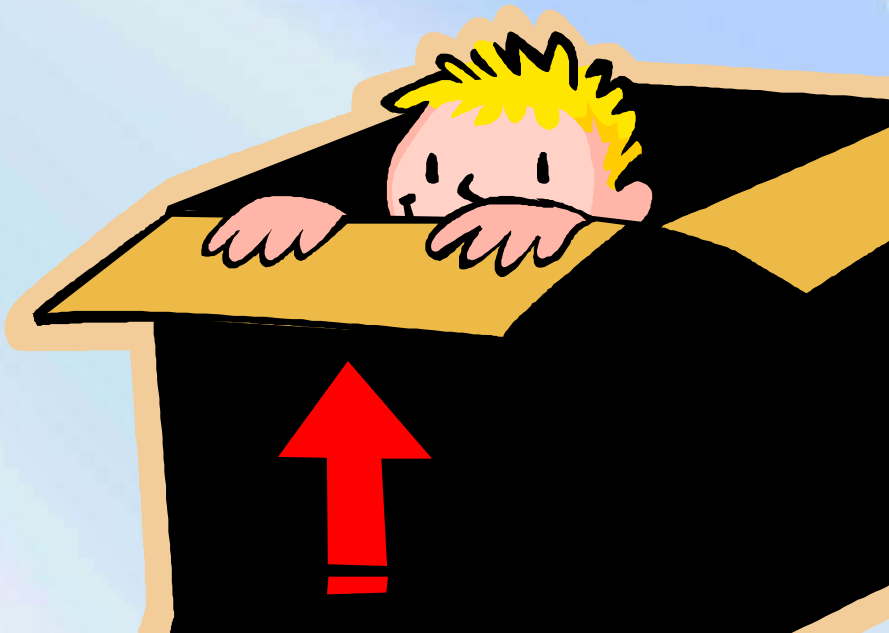

Внимание! Вопрос

В черном ящике находится четырехугольник, у которого все стороны равны и все углы прямые. Что это?

СВОЯ ИГРА

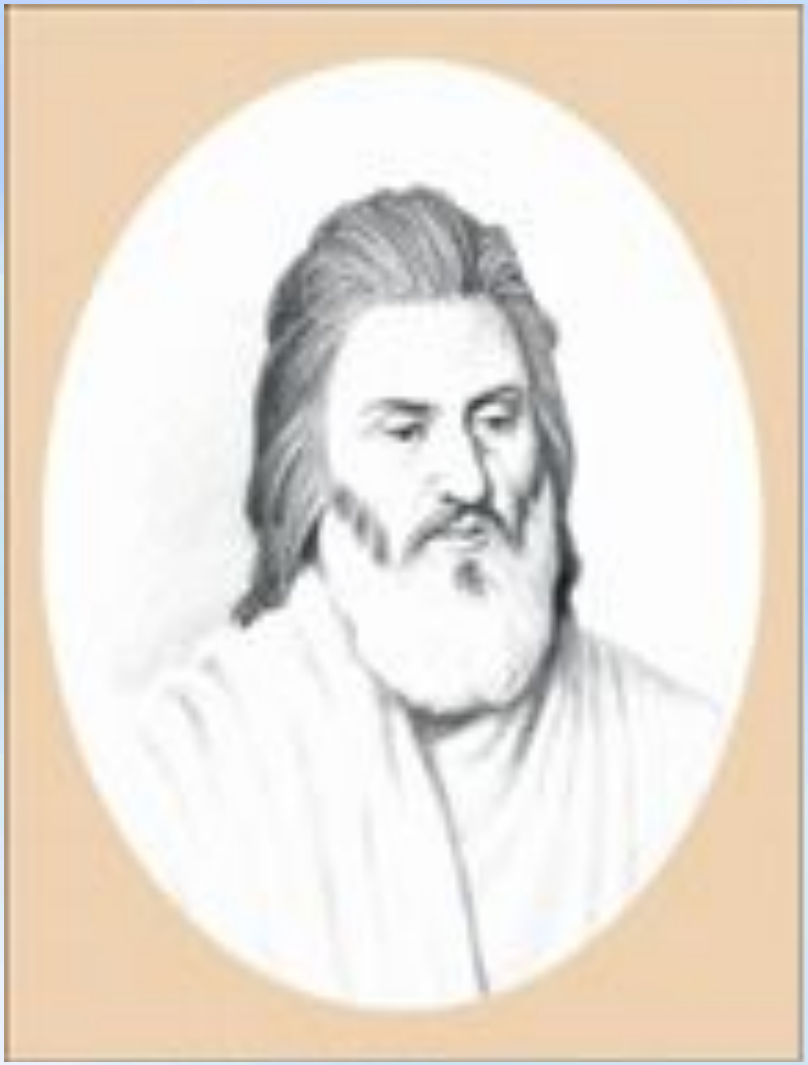

СВОЯ ИГРА

РАУНД III

Загадки с хитринкой

Анаграммы

Вы мне верите иль нет?

СВОЯ ИГРА

РАУНД 3

Загадки с хитринкой

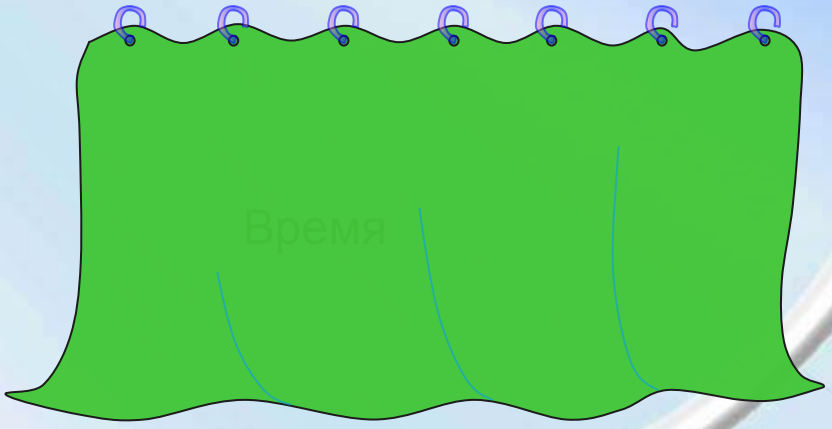

Внимание! Вопрос

Что идет, не двигаясь с места?

СВОЯ ИГРА

РАУНД 3

Загадки с хитринкой

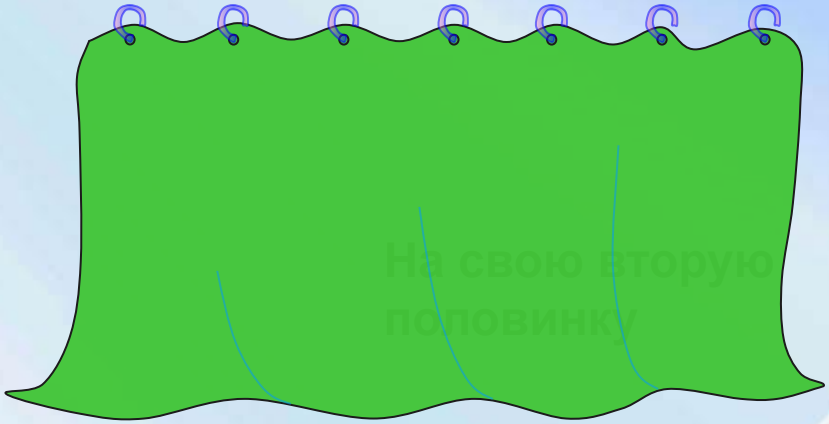

Внимание! Вопрос

На что похожа половинка яблока?

СВОЯ ИГРА

РАУНД 3

Загадки с хитринкой

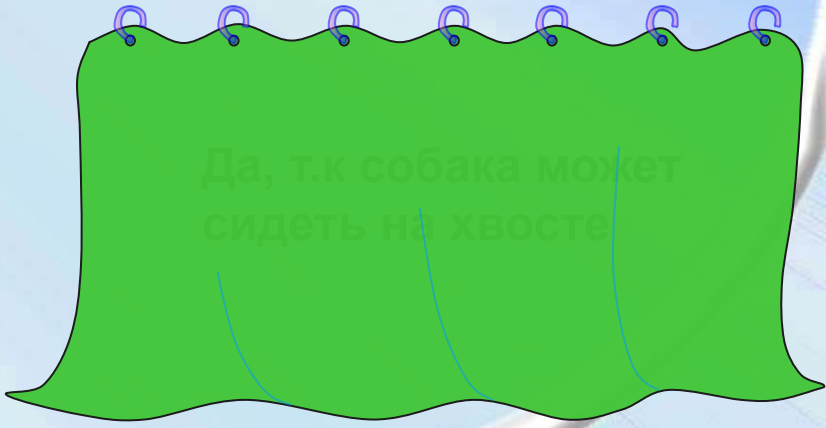

Внимание! Вопрос

Ворона летит, а собака на хвосте сидит. Может ли такое быть?

СВОЯ ИГРА

РАУНД 3

Анаграммы

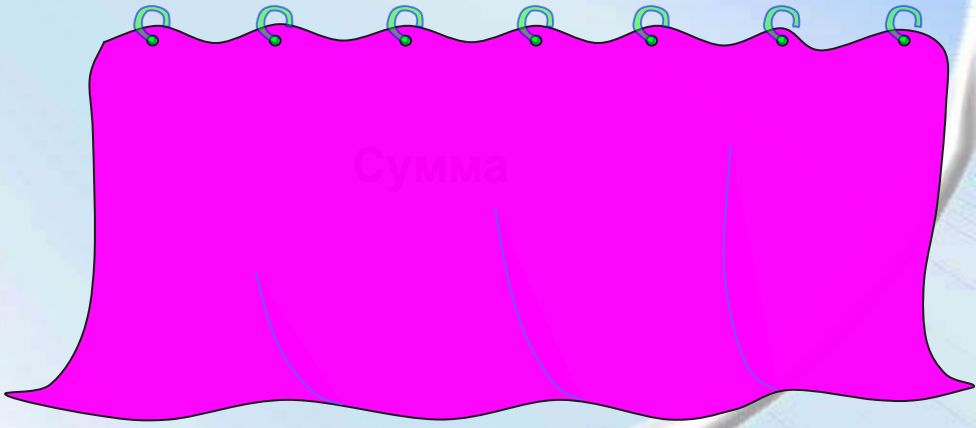

Внимание! Вопрос

М У М С А

СВОЯ ИГРА

РАУНД 3

Анаграммы

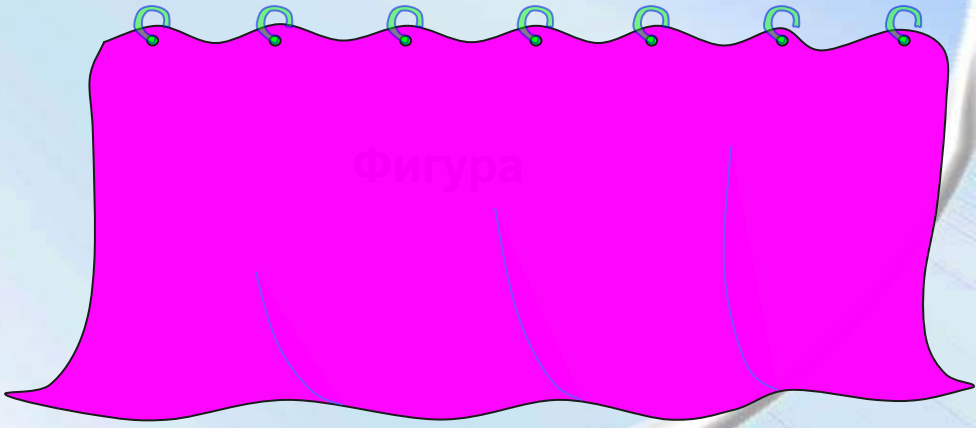

Внимание! Вопрос

РИГУФА

СВОЯ ИГРА

РАУНД 3

Анаграммы

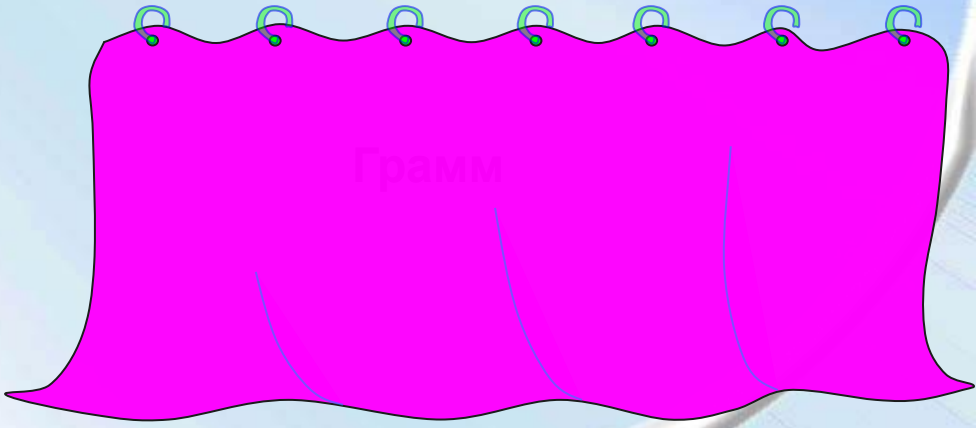

Внимание! Вопрос

МГАРМ

СВОЯ ИГРА

РАУНД 3

Вы мне верите иль нет?

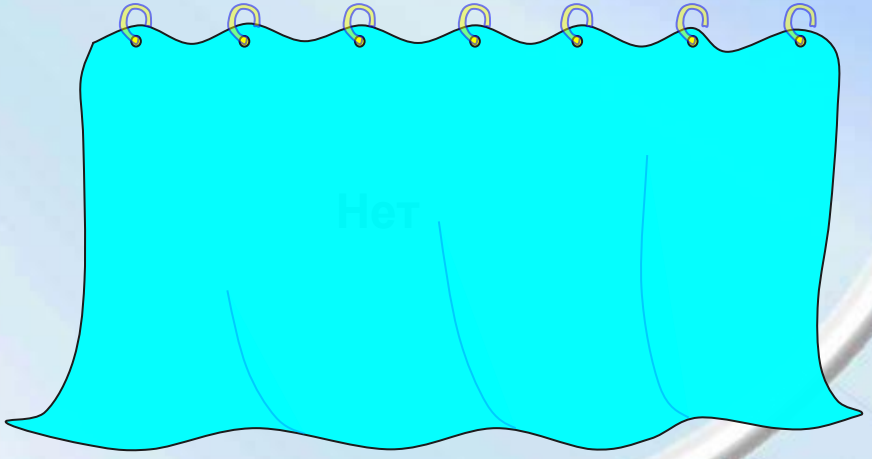

Внимание! Вопрос

Один килограмм железа тяжелее одного килограмма бумаги?

СВОЯ ИГРА

РАУНД 3

Вы мне верите иль нет?

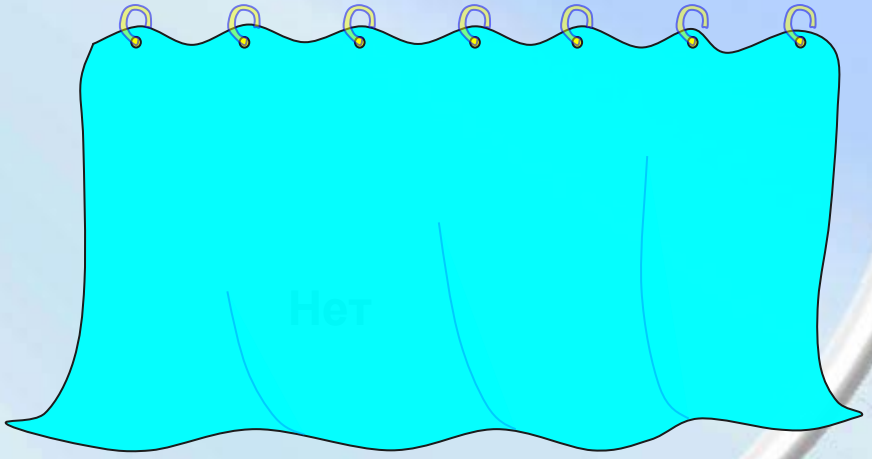

Внимание! Вопрос

Гусь весит на двух лапах 6кг. А на одной – 3кг.

СВОЯ ИГРА

РАУНД 3

Вы мне верите иль нет?

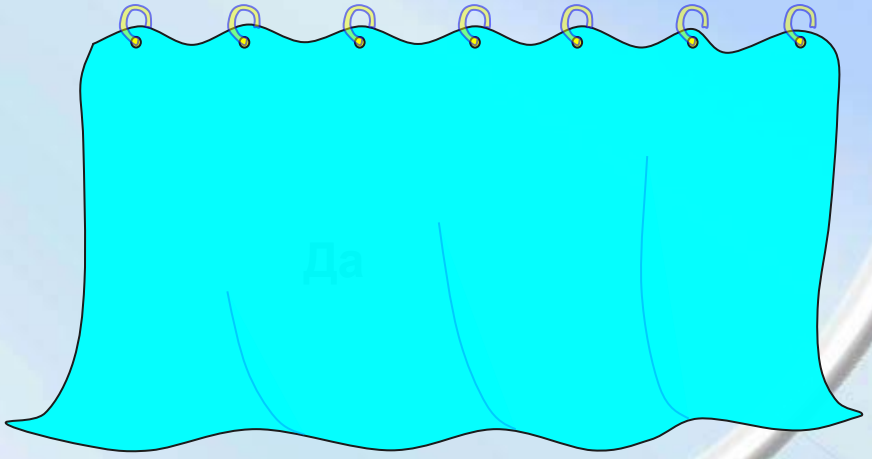

Внимание! Вопрос

6 умножить на 3 будет 18

СВОЯ ИГРА

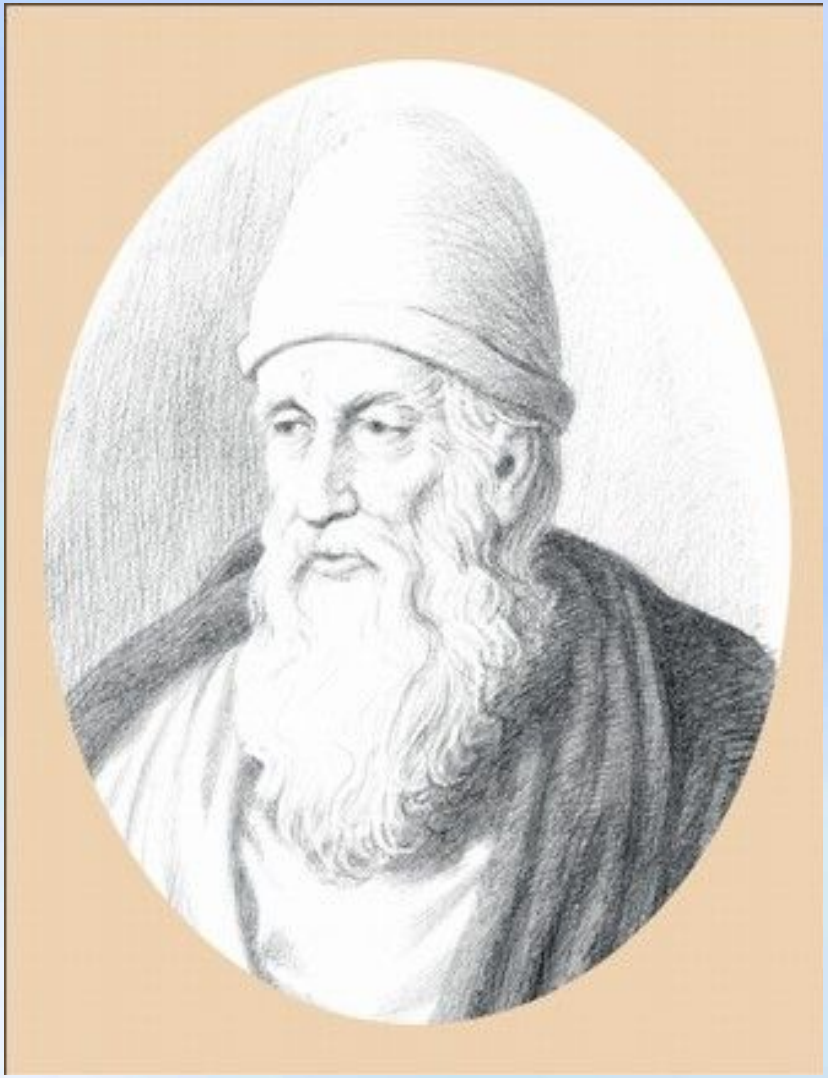

СВОЯ ИГРА

ФИНАЛ

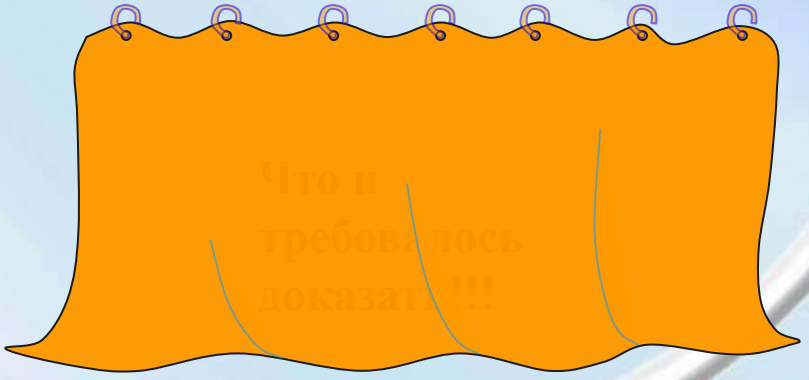

Назовите любимую фразу Евклида, которую Вы часто произносите на уроках геометрии?

Спасибо Вам за участие в игре!

Надеюсь, что Вам понравилось!

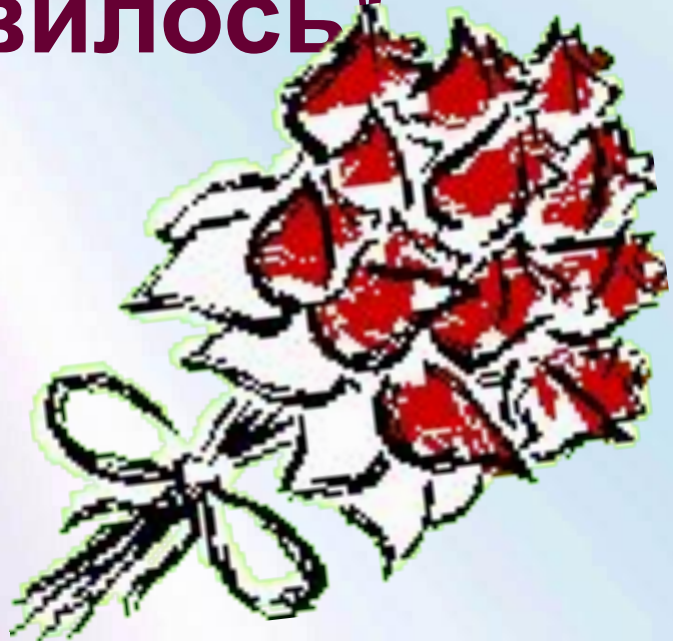