Параллельные прямые

6 класс
МС(К)ОУ С(К)ОШ № 15 г. Магнитогорска
VIII вид
Подготовила и провела Вилкул Елена Анатольевна
Учитель математики, высшая категория

Вспомним: пересекающиеся и непересекающиеся прямые, перпендикулярные прямые

Узнаем: какие прямые называются параллельными

Будем учиться: распознавать параллельные прямые на чертежах

Назовите линии.
Выделите прямые

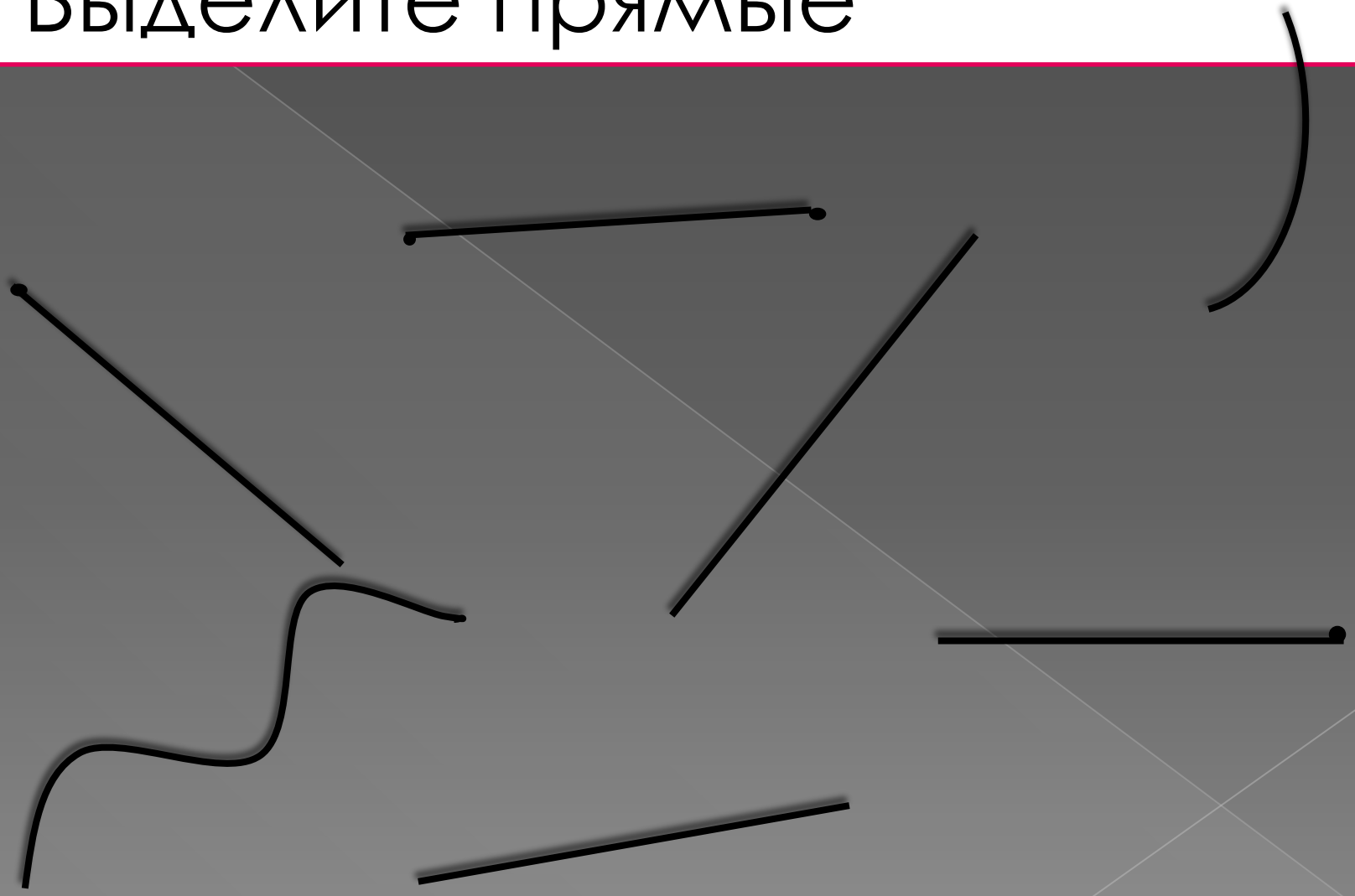

Определите, какие линии являются пересекающимися, а какие непересекающимися.

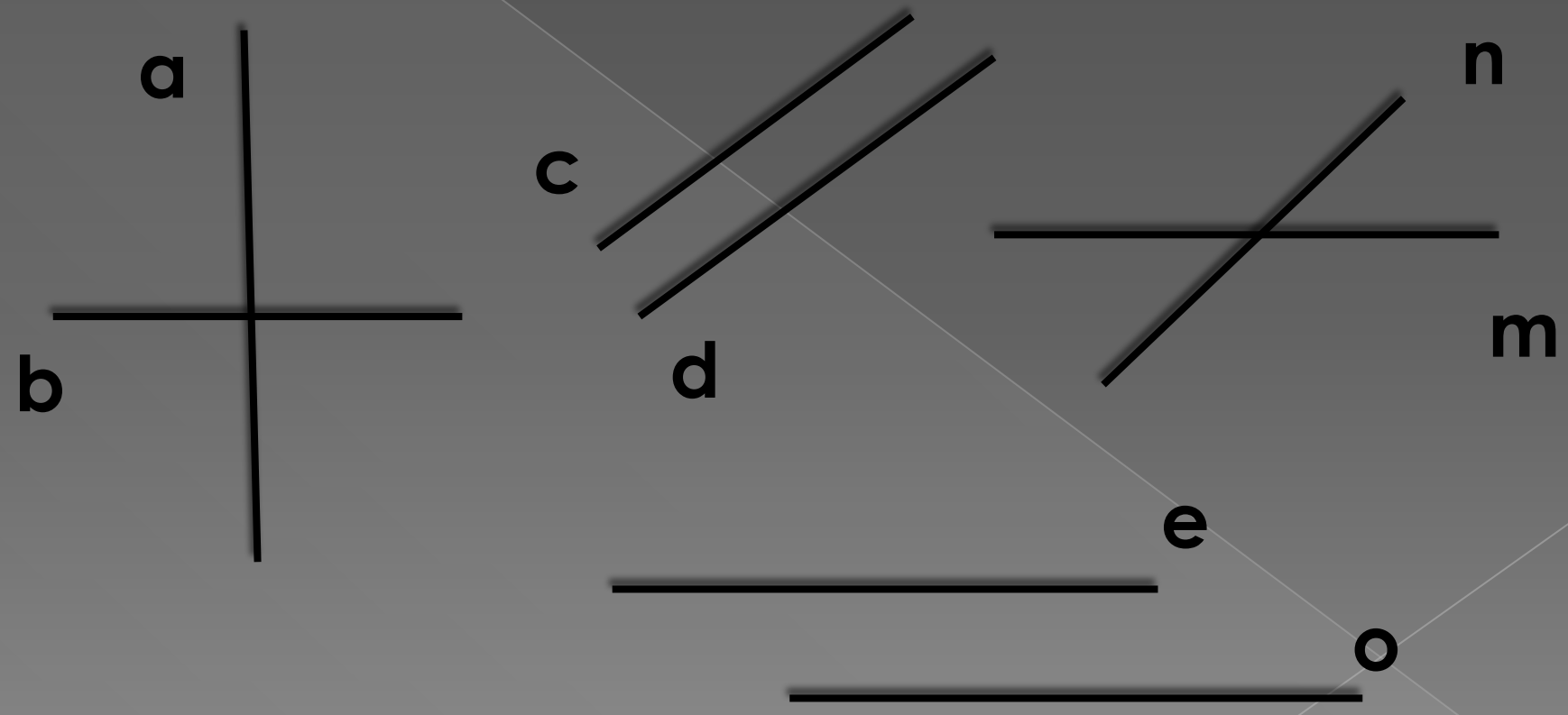

Как называются линии a и b?

Линии a и b называются перпендикулярные

перпендикулярными прямыми

Две линии называются … …,

прямым углом

если пересекаются под … … .

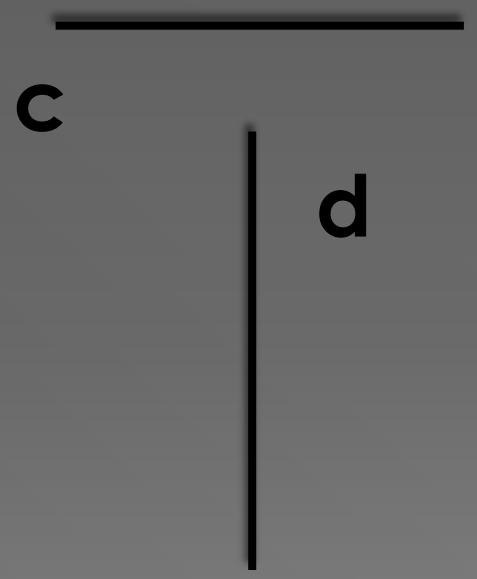

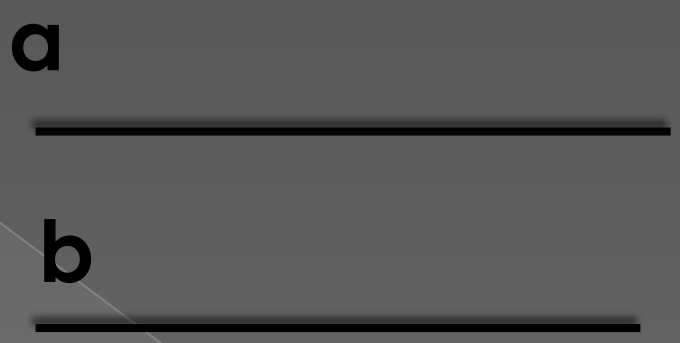

Постройте у себя в тетради такие же линии. Установите, пересекутся ли линии a и b; c и d, если их продолжить

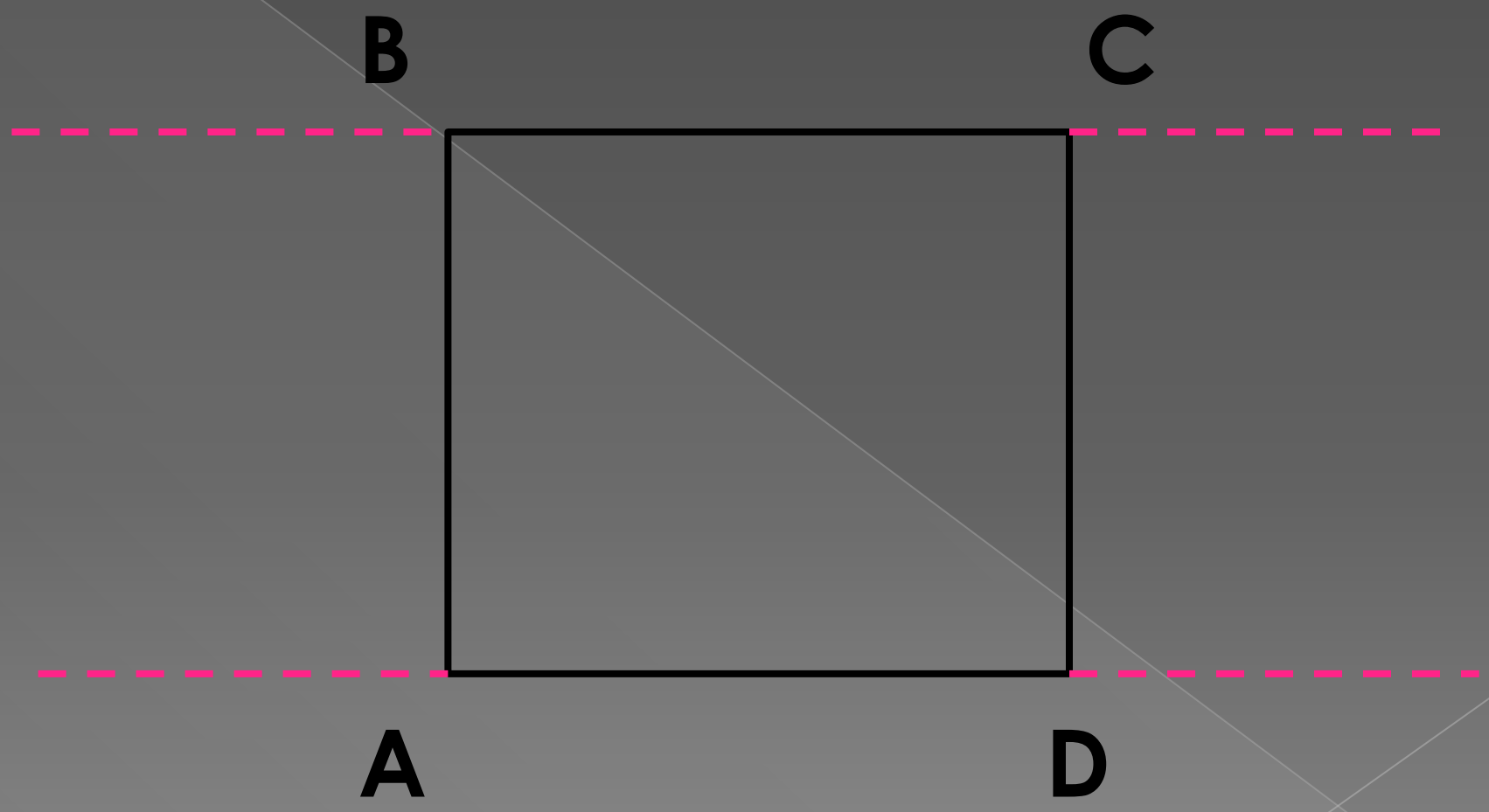

Какие прямые получились?

Вывод: Две прямые называются **параллельными**, если они не пересекаются.

Параллельность прямых обозначается знаком ||

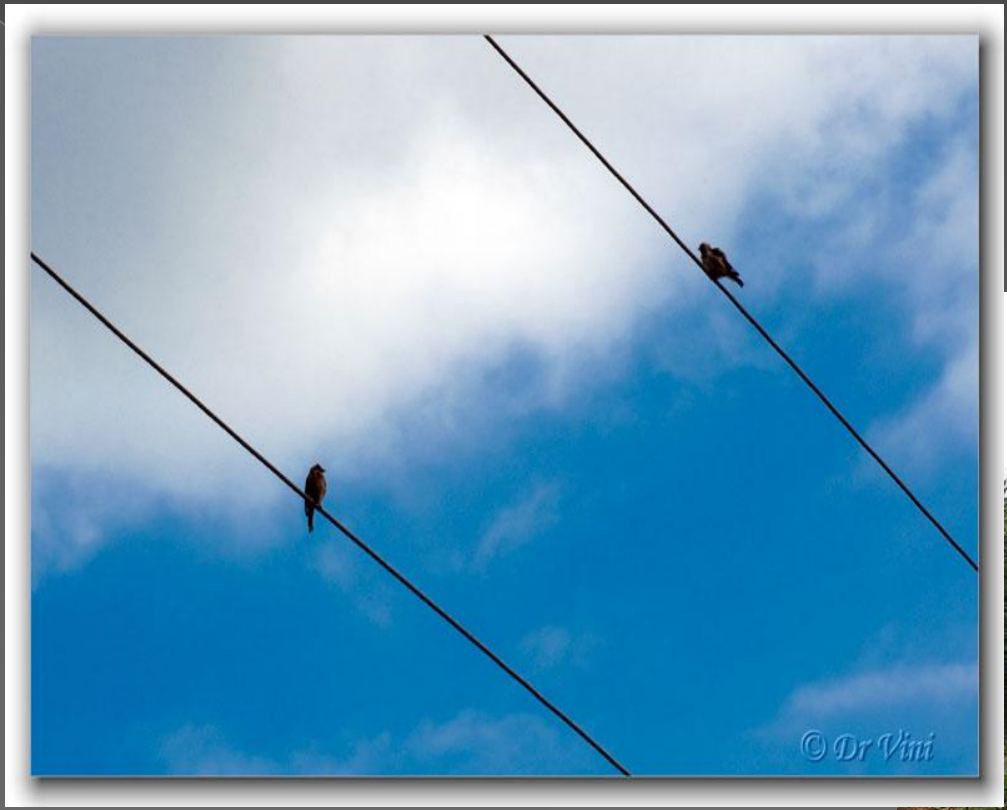
© Dr Vini

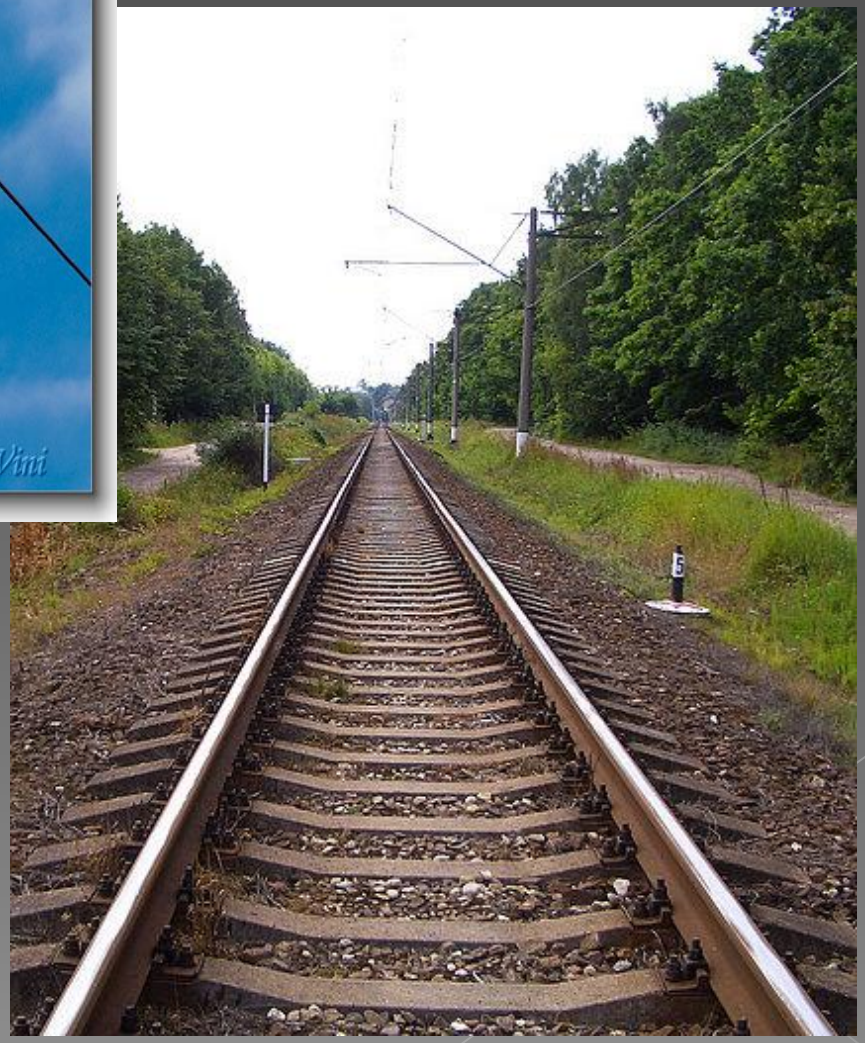

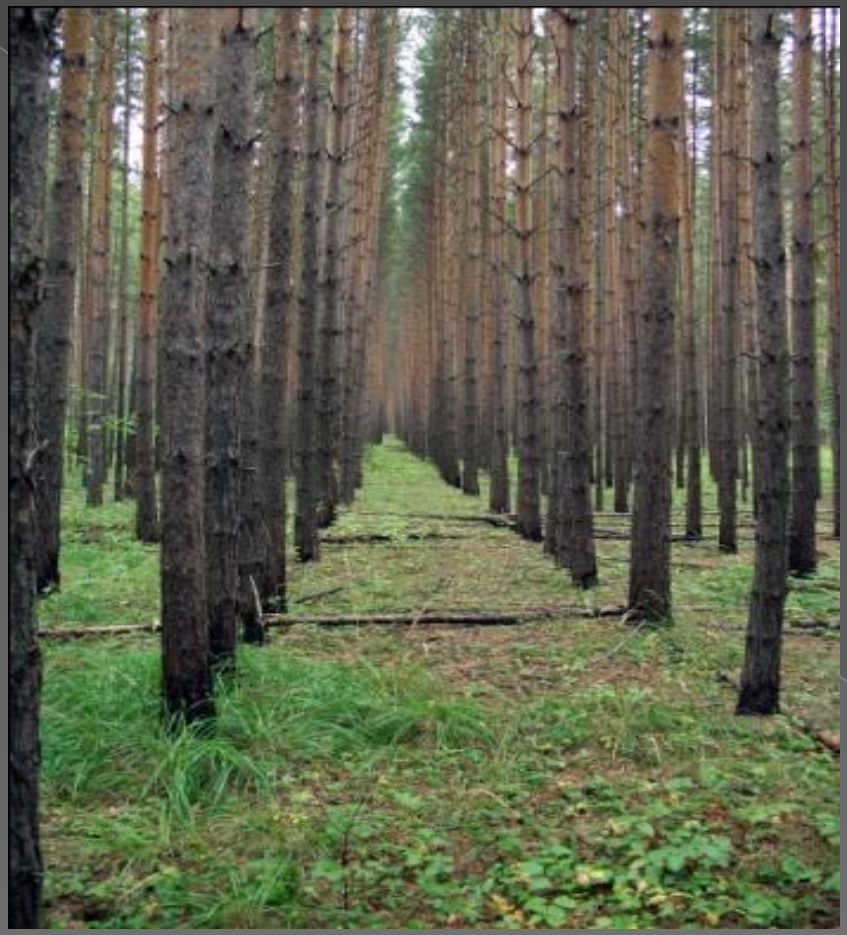

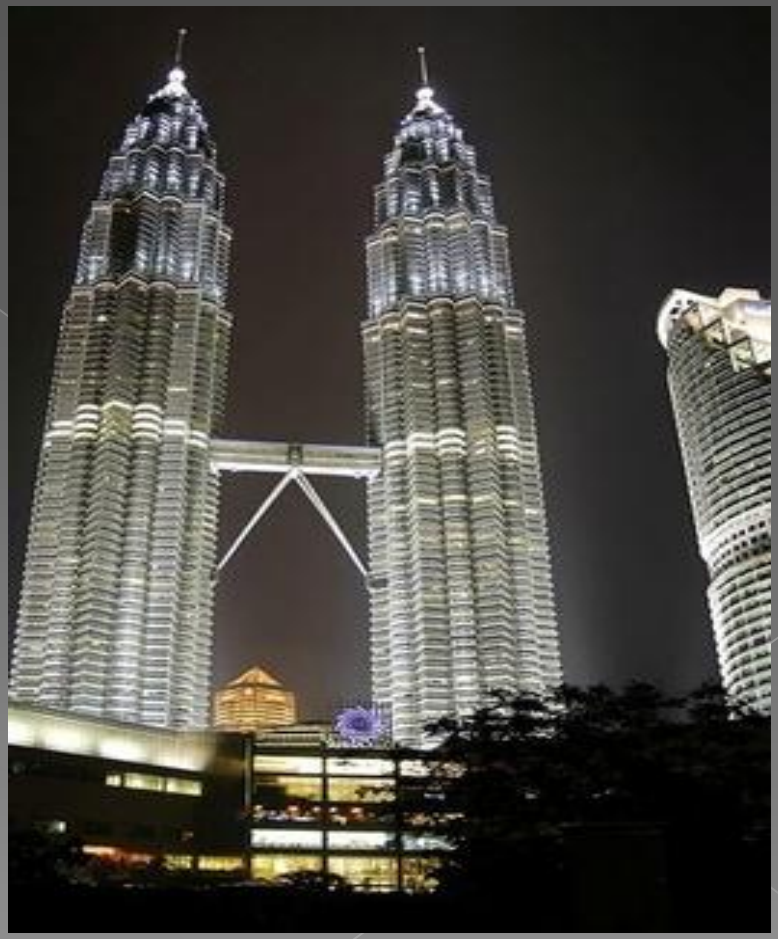

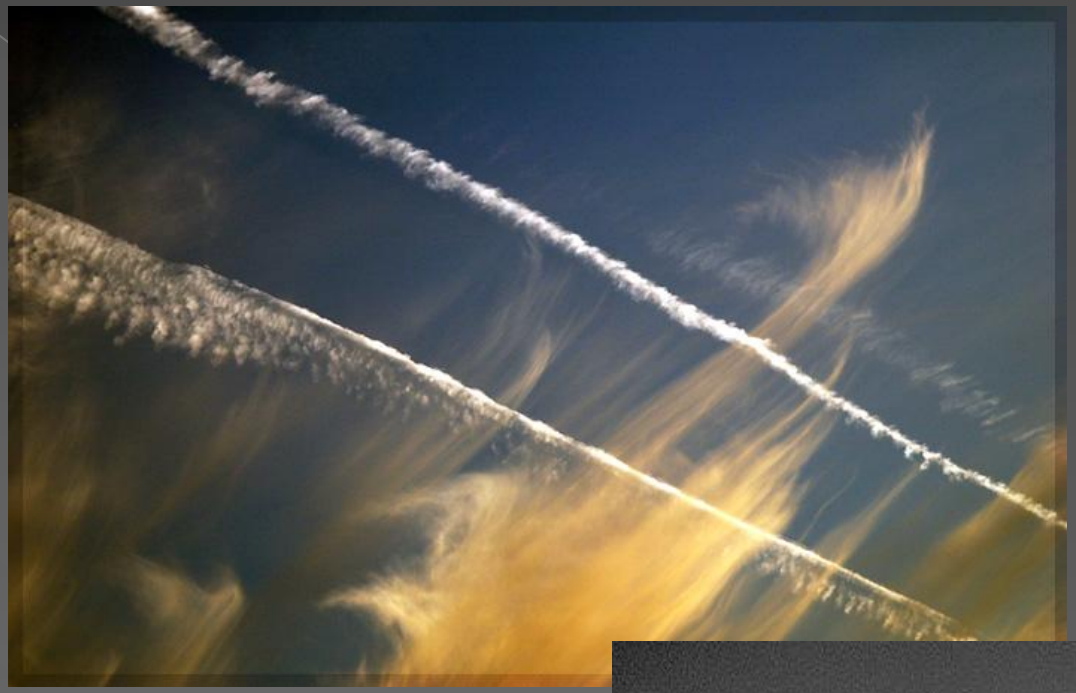

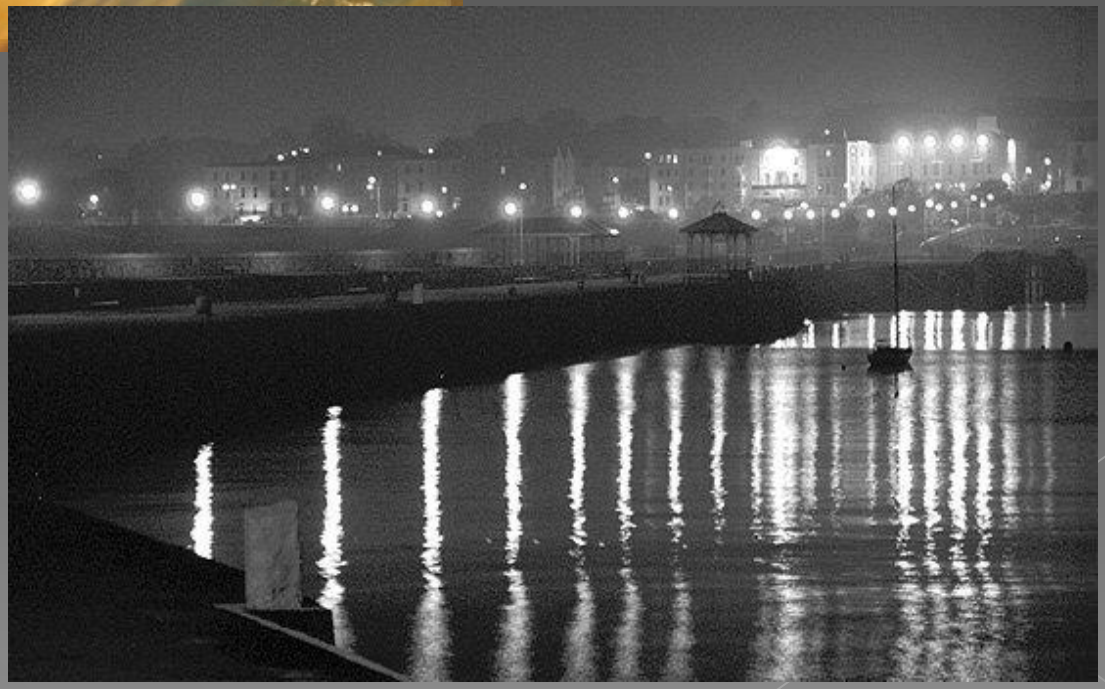

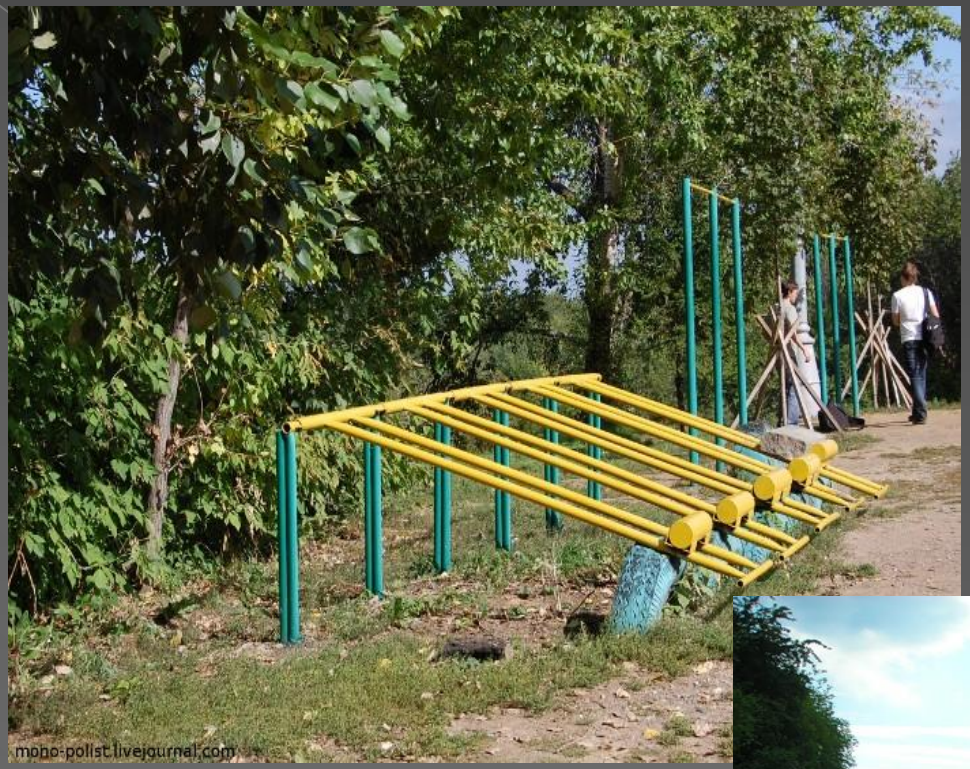
mono-polist.livejournal.com

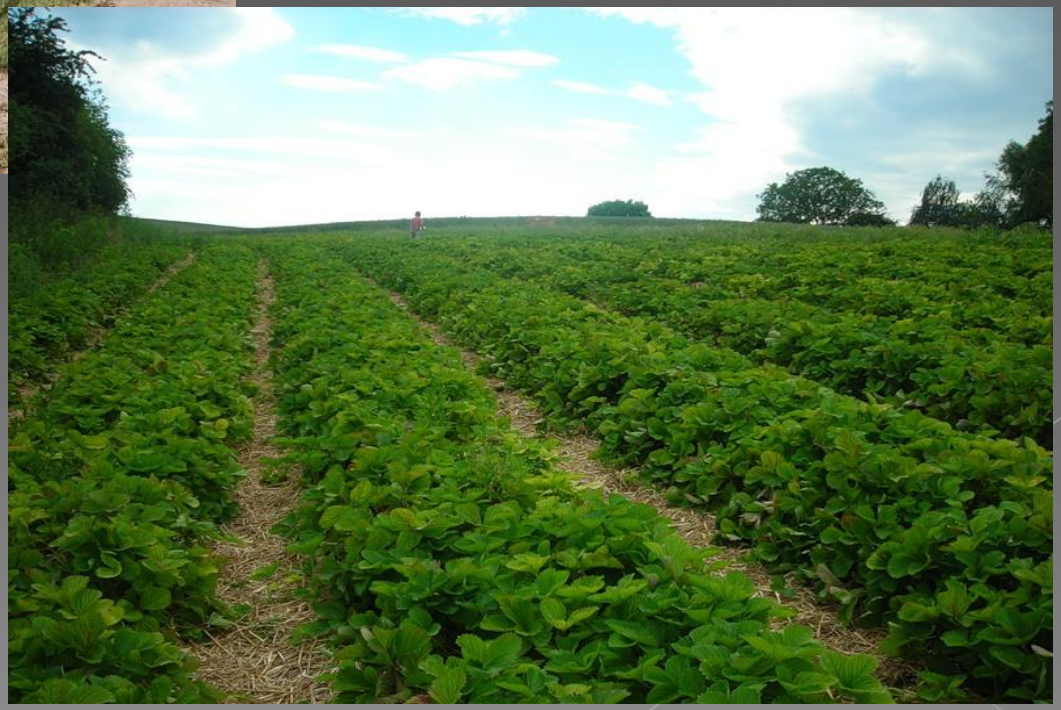

Определите, какие линии являются параллельными. Запишите, что они параллельны. Например, c ‖ d.

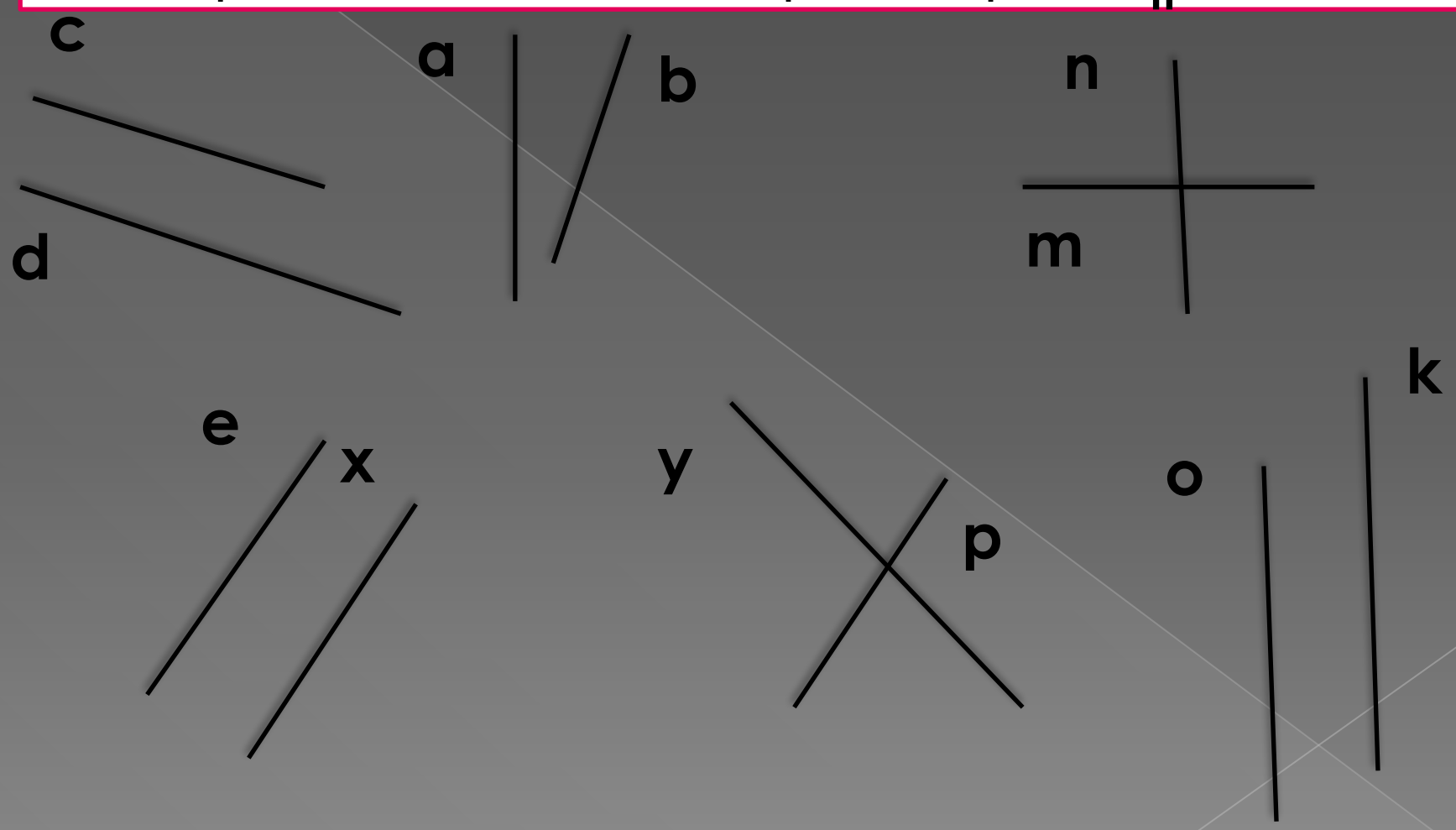

Две прямые называются …, **параллельными** если они … … . **не пересекаются**

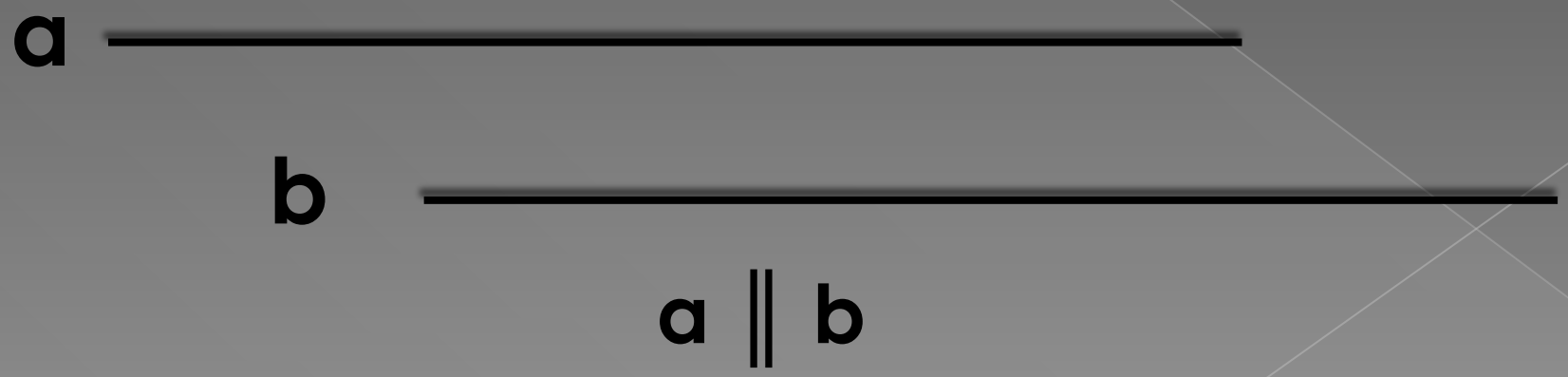

Домашнее задание:

I группа – постройте прямоугольник со сторонами 3 см3 мм и 6 см5мм. Обозначьте его. Какие стороны прямоугольника являются параллельными отрезками? Используя знак ||, выпишите параллельные отрезки.

II группа – выделите на рисунке параллельные отрезки. Постройте такой же чертёж. Используя знак ||, выпишите параллельные отрезки.

III группа - Лист бумаги перегните так, чтобы получилось несколько параллельных прямых. Разверните и выделите линии сгиба карандашом.