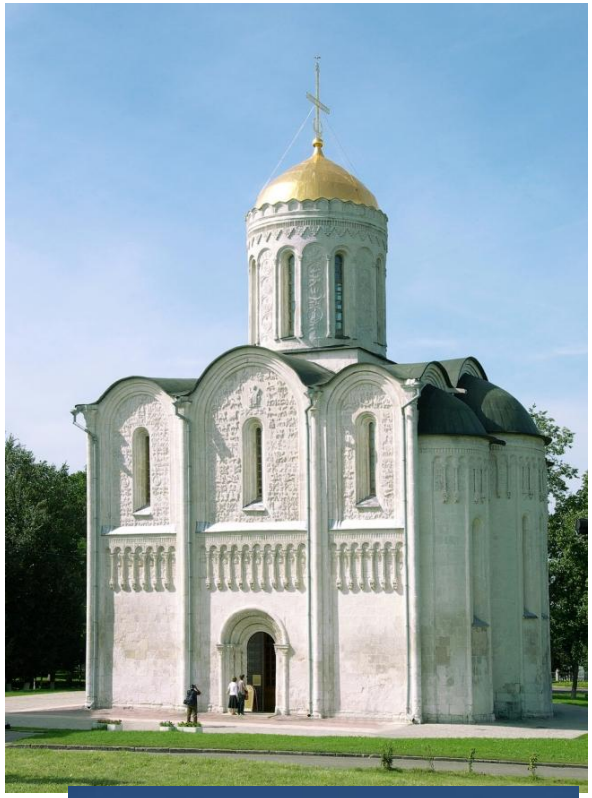

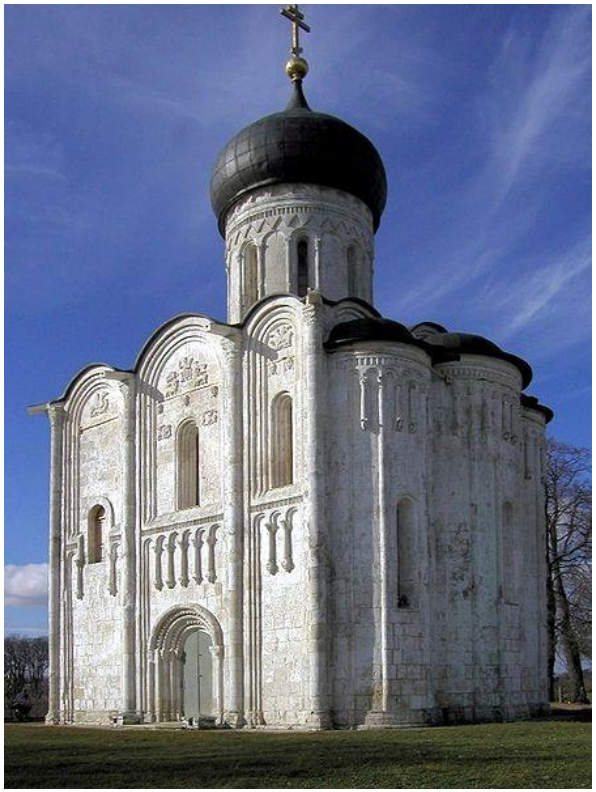

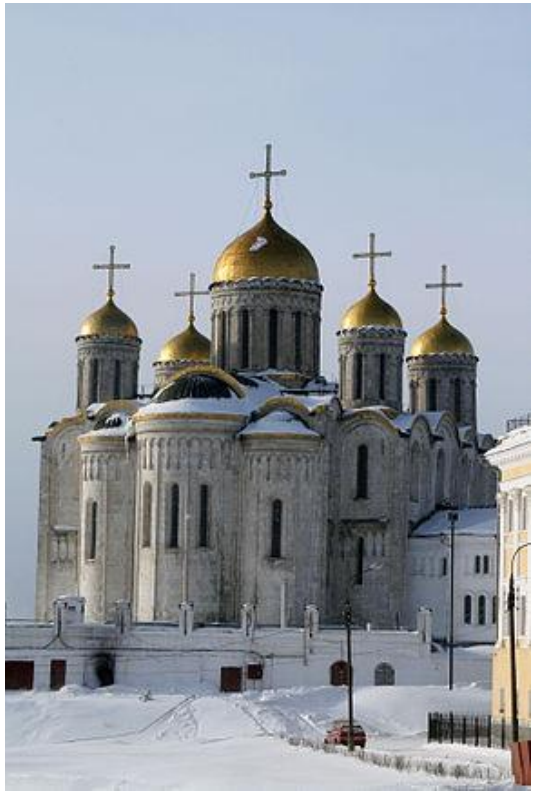

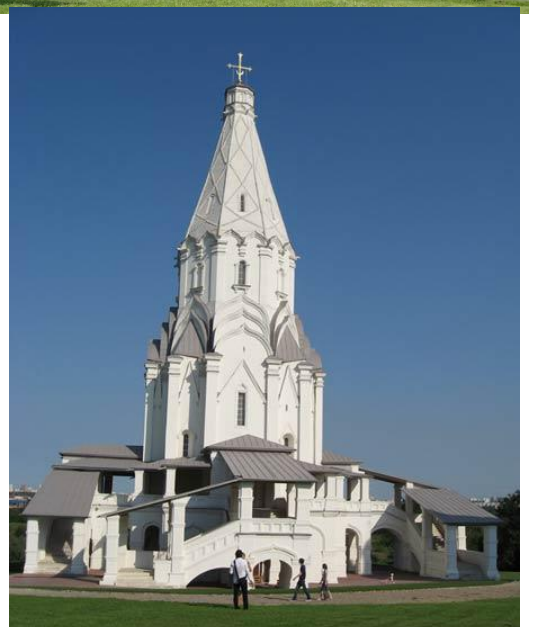

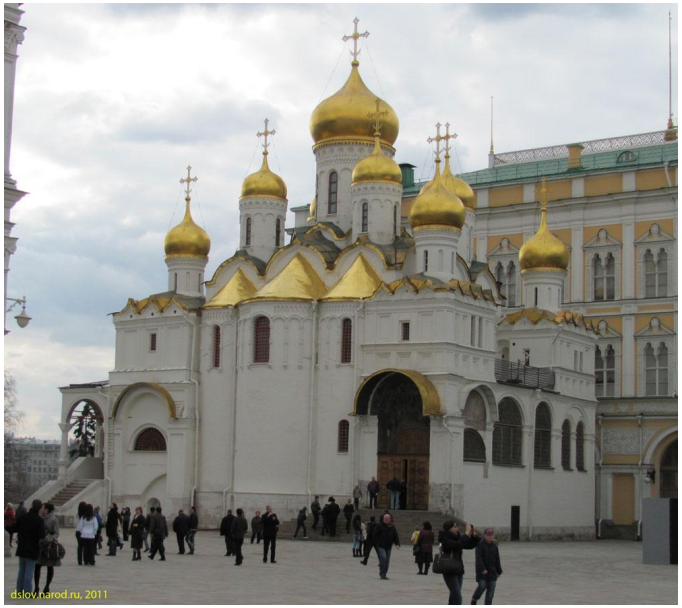

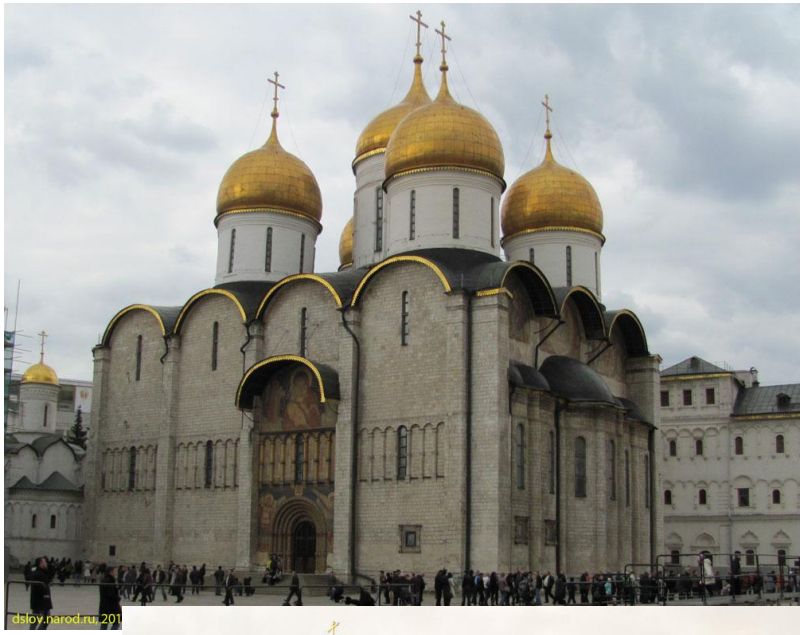

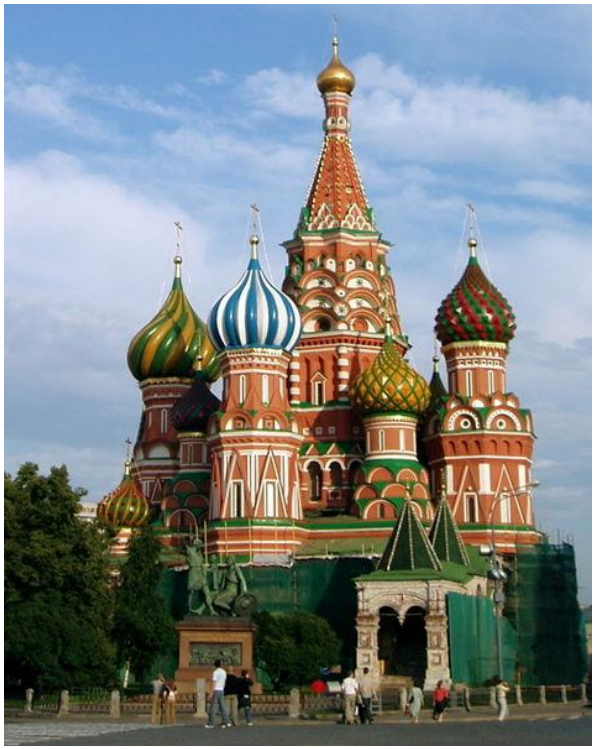

Какая иллюстрация лишняя и почему?

1.Объясните по какому принципу подобрана логическая цепочка.

2.Какая иллюстрация выпадает из данного
логического ряда?

3.Объясните почему.

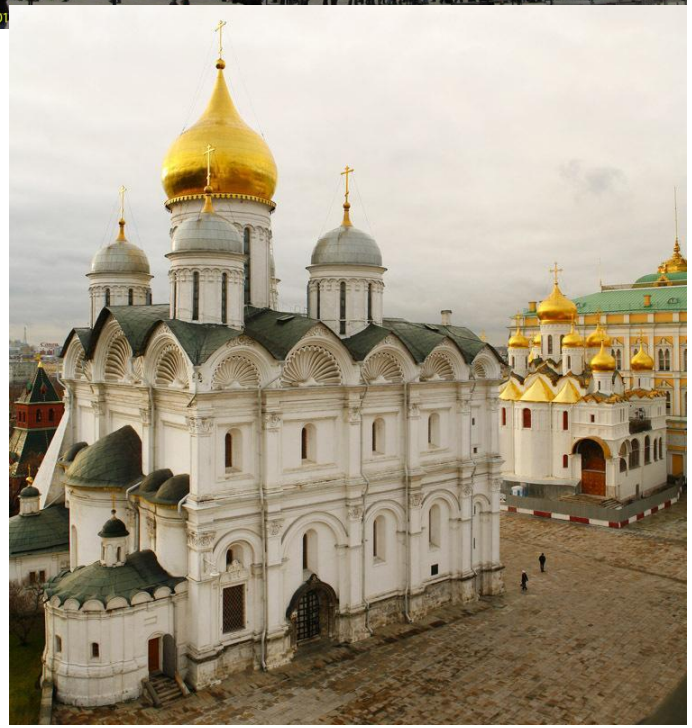

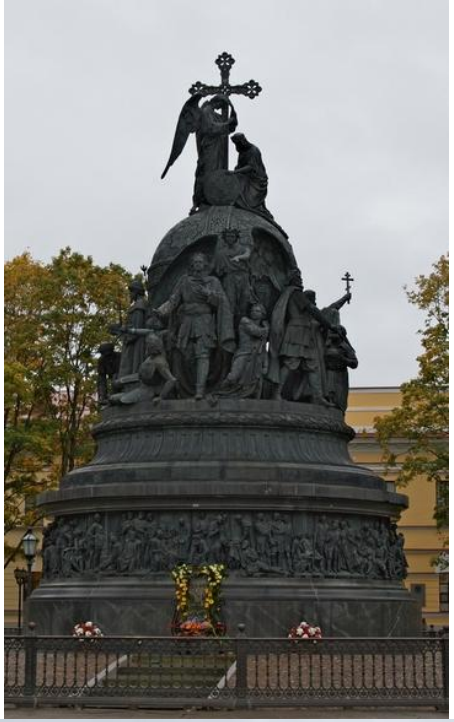

Какая иллюстрация лишняя и почему?

1.Объясните по какому принципу подобрана логическая цепочка.

2.Какая иллюстрация выпадает из данного

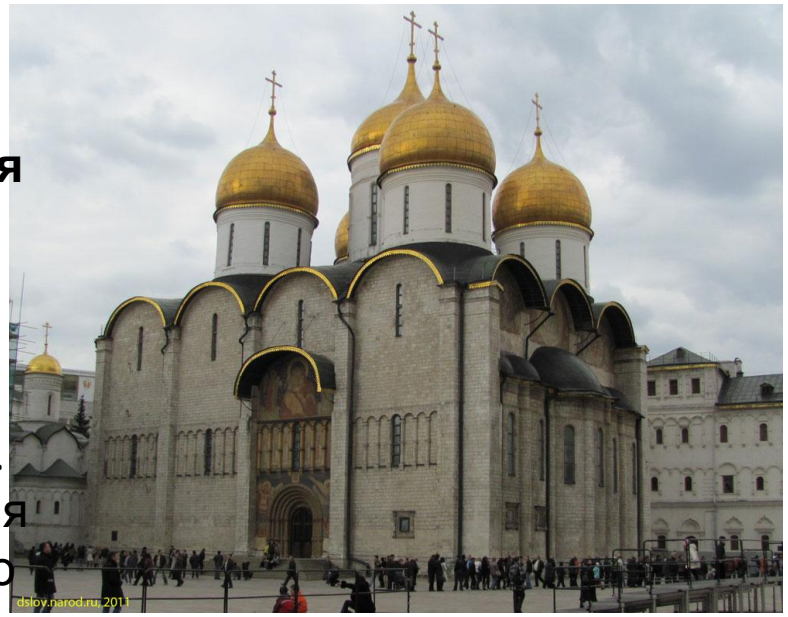

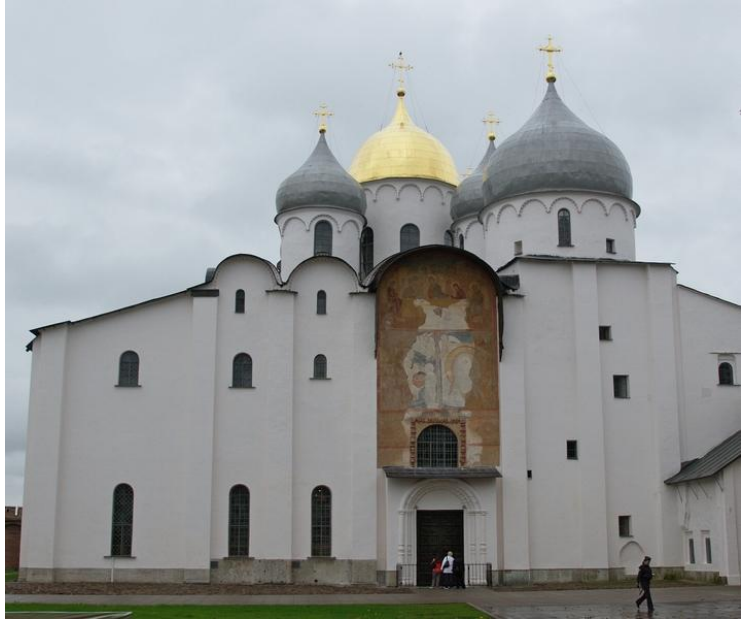

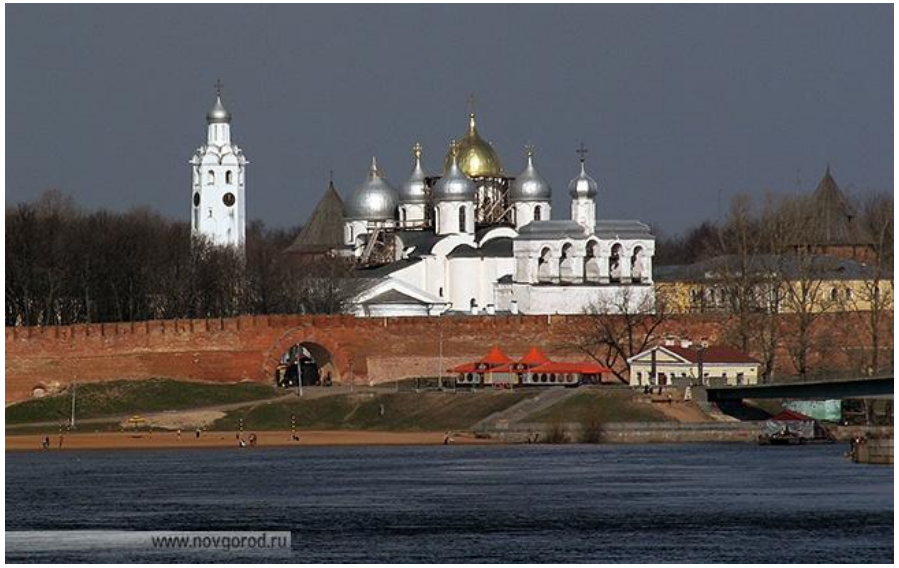

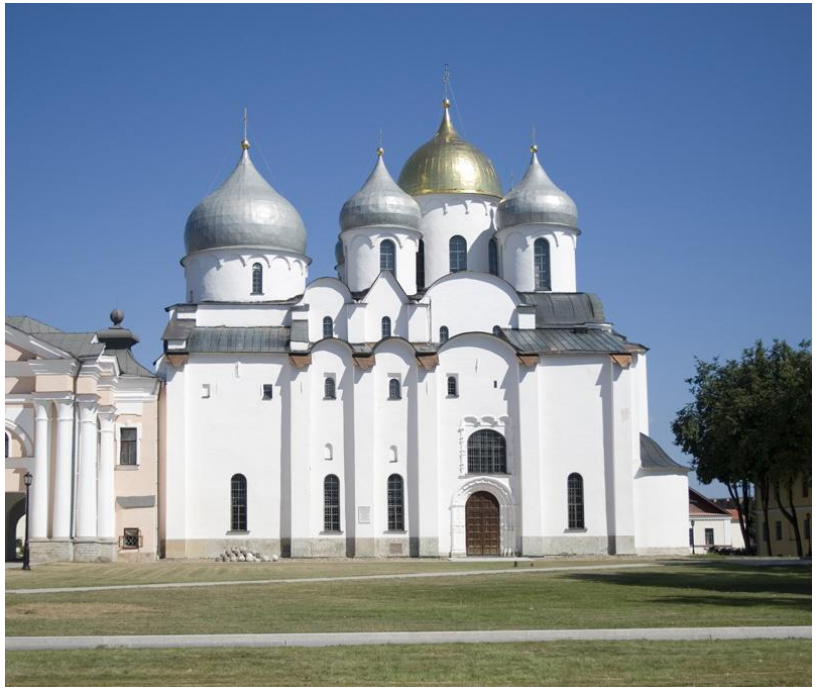

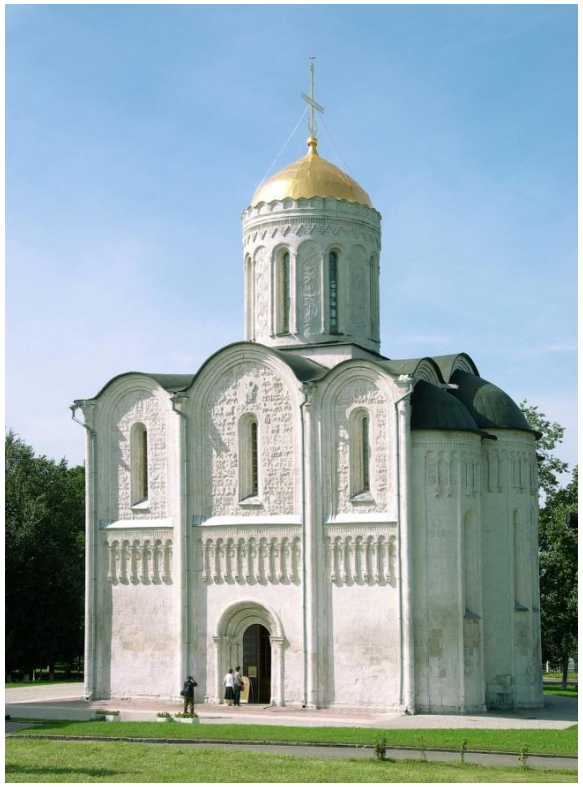

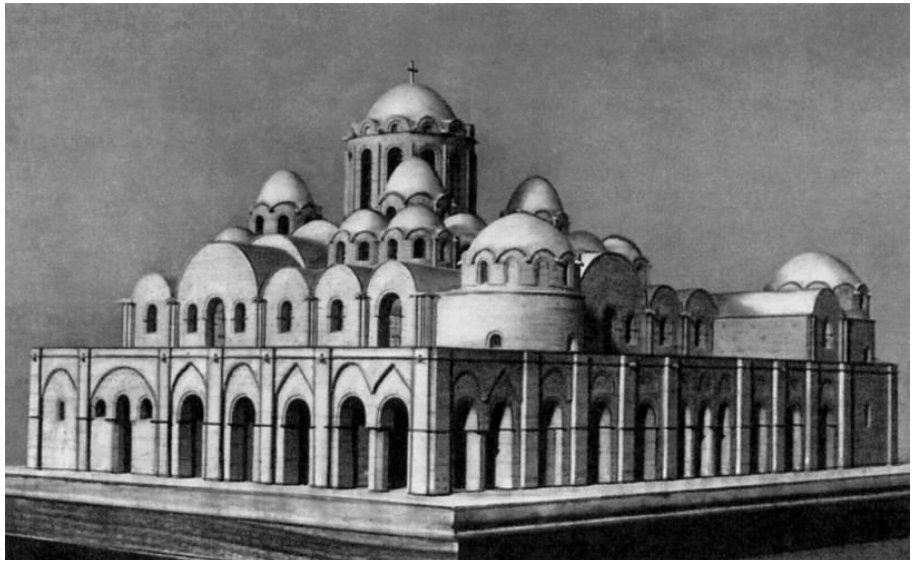

Какая иллюстрация лишняя и почему?

1.Объясните по какому принципу подобрана логическая цепочка.

2.Какая иллюстрация выпадает из данного логического ряда?

3.Объясните почему.

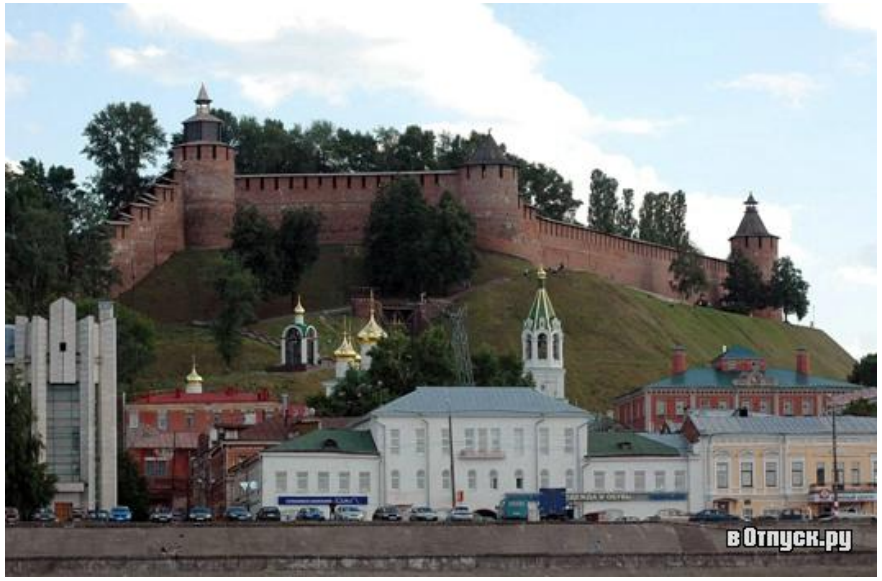

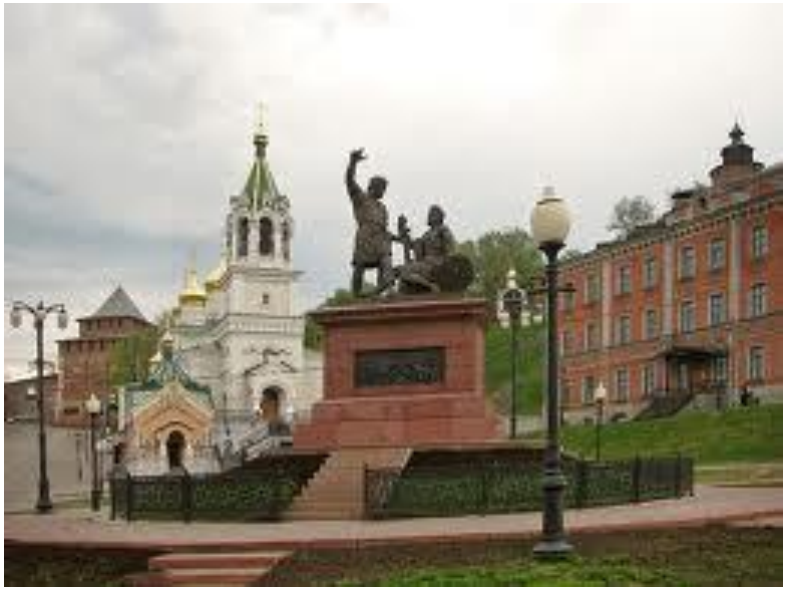

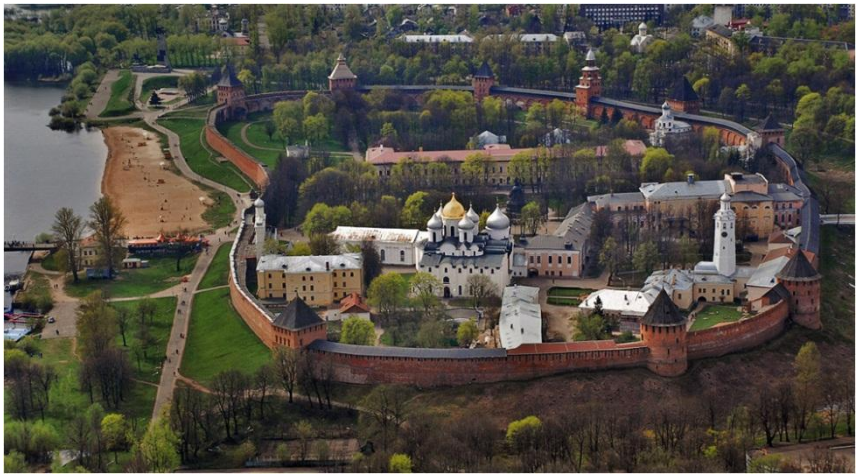

Какая иллюстрация лишняя и почему?

1.Объясните по какому принципу
подобрана логическая цепочка.

2.Какая иллюстрация выпадает из данного
логического ряда?

3.Объясните почему.

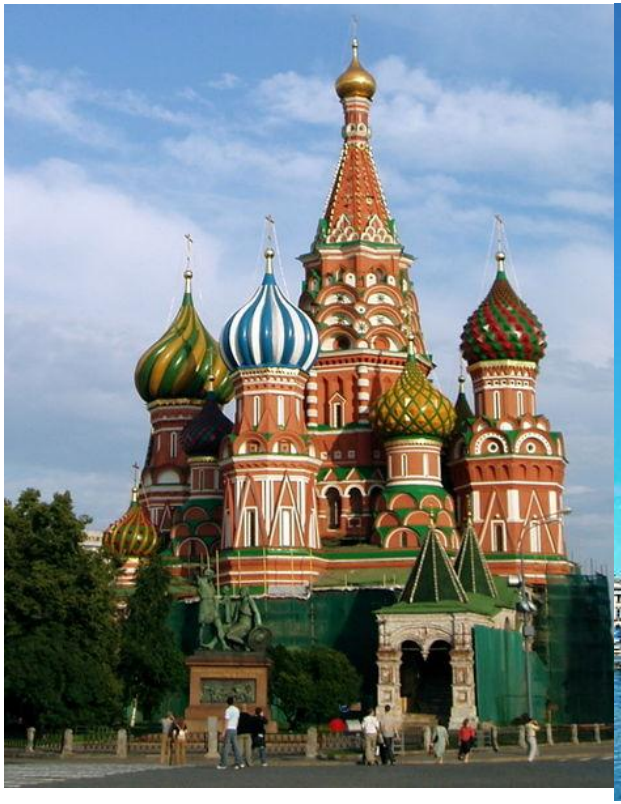

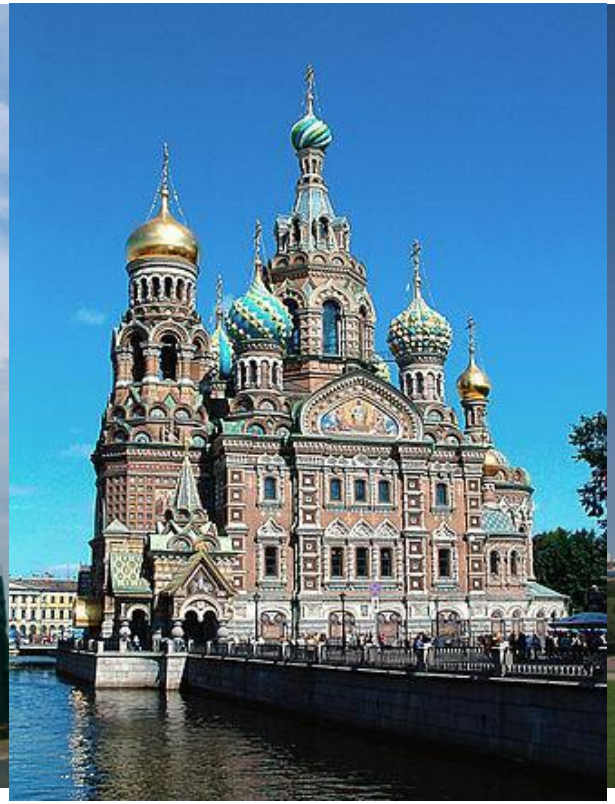

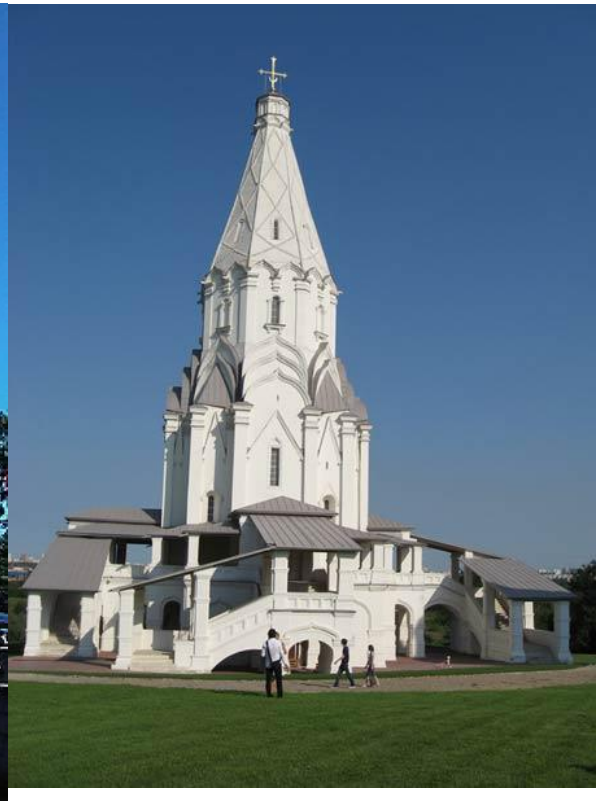

Какая иллюстрация лишняя и почему?

1.Объясните по какому принципу подобрана логическая цепочка.

2.Какая иллюстрация выпадает из данного
логического ряда?

3.Объясните почему.

Какая иллюстрация лишняя и почему?

1.

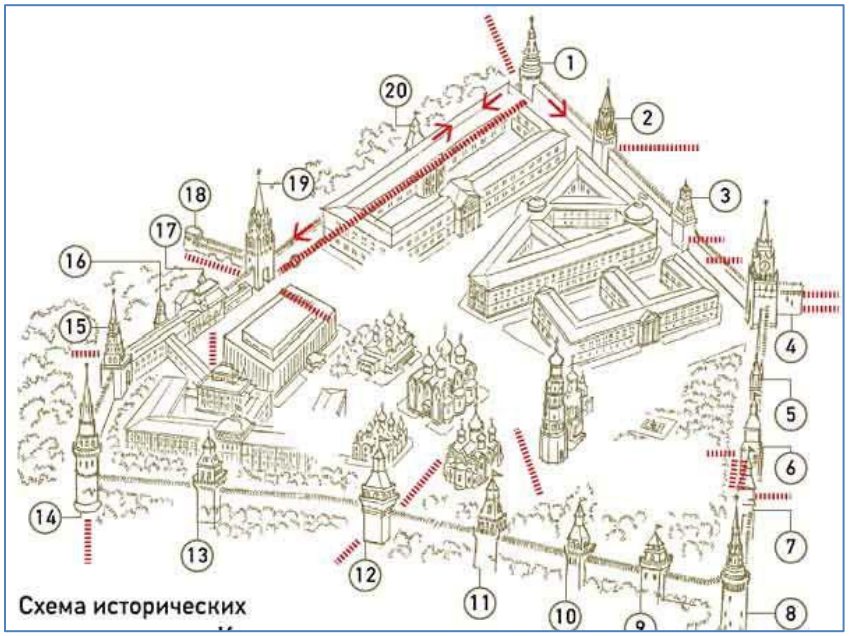

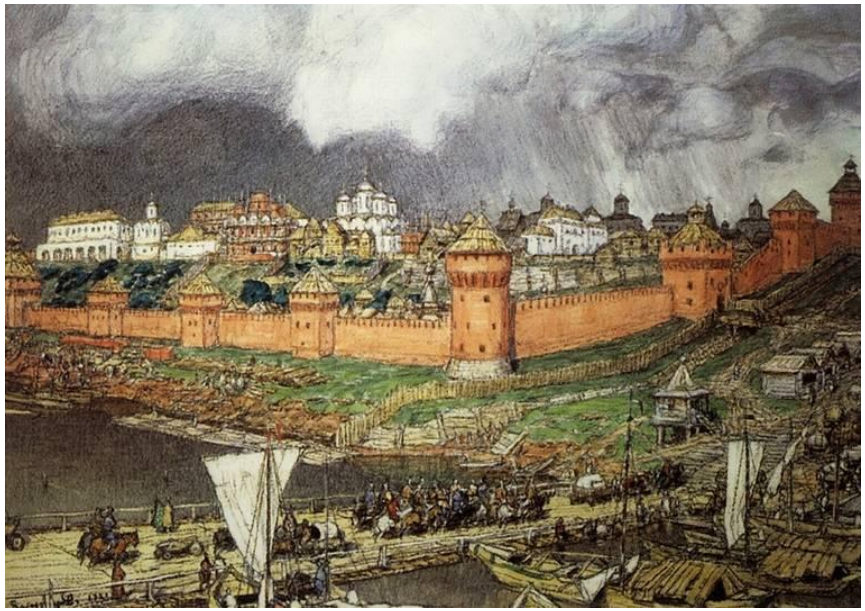

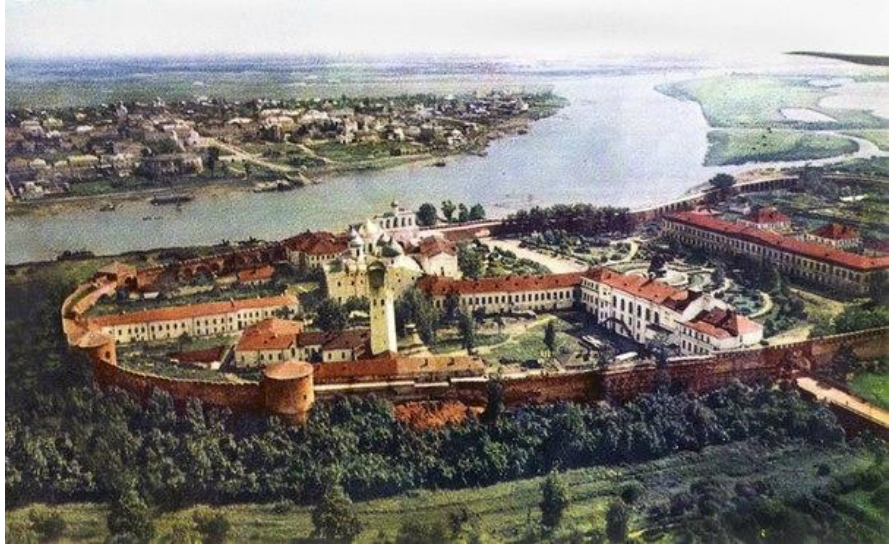

Объясните по какому принципу подобрана логическая цепочка.

2.Какая иллюстрация выпадает из данного
логического ряда?

3.Объясните почему.

Какая иллюстрация лишняя и почему?

1.

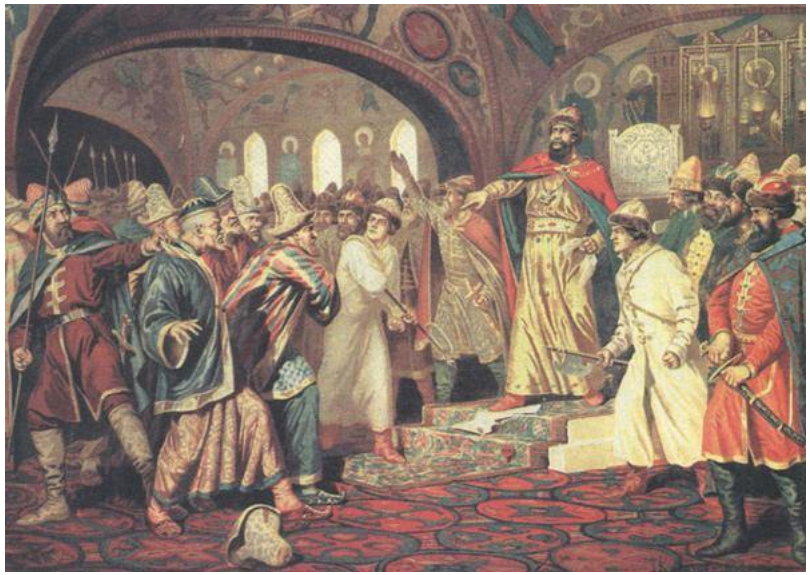

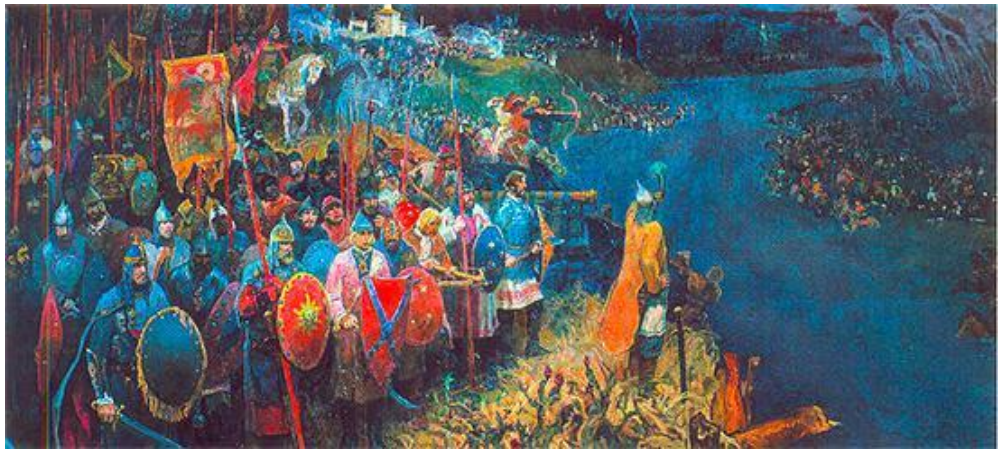

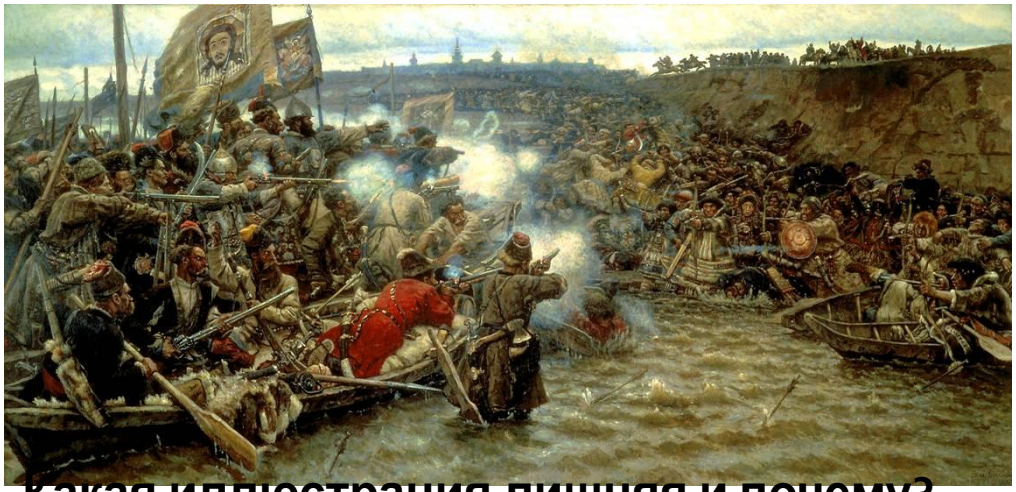

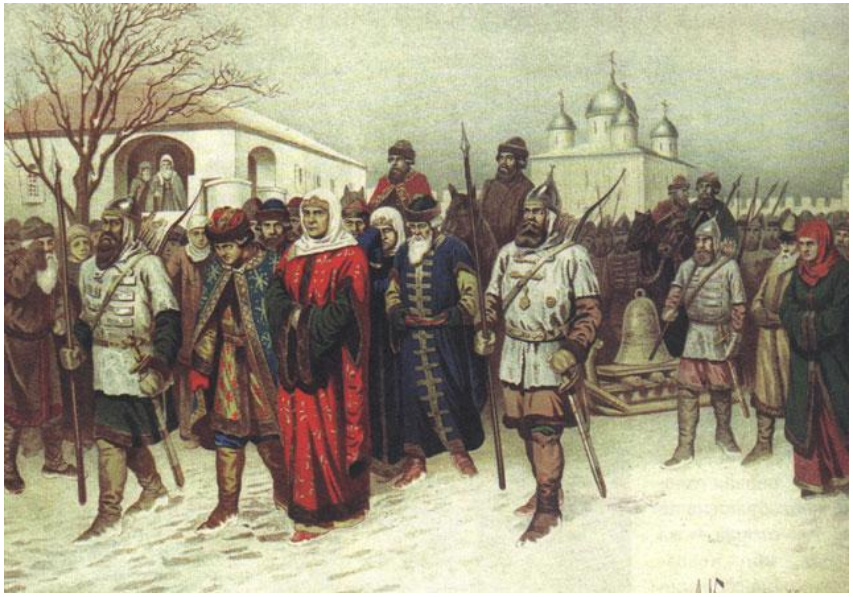

Объясните по какому принципу подобрана логическая цепочка.

2.Какая иллюстрация выпадает из данного
логического ряда?

3.Объясните почему.

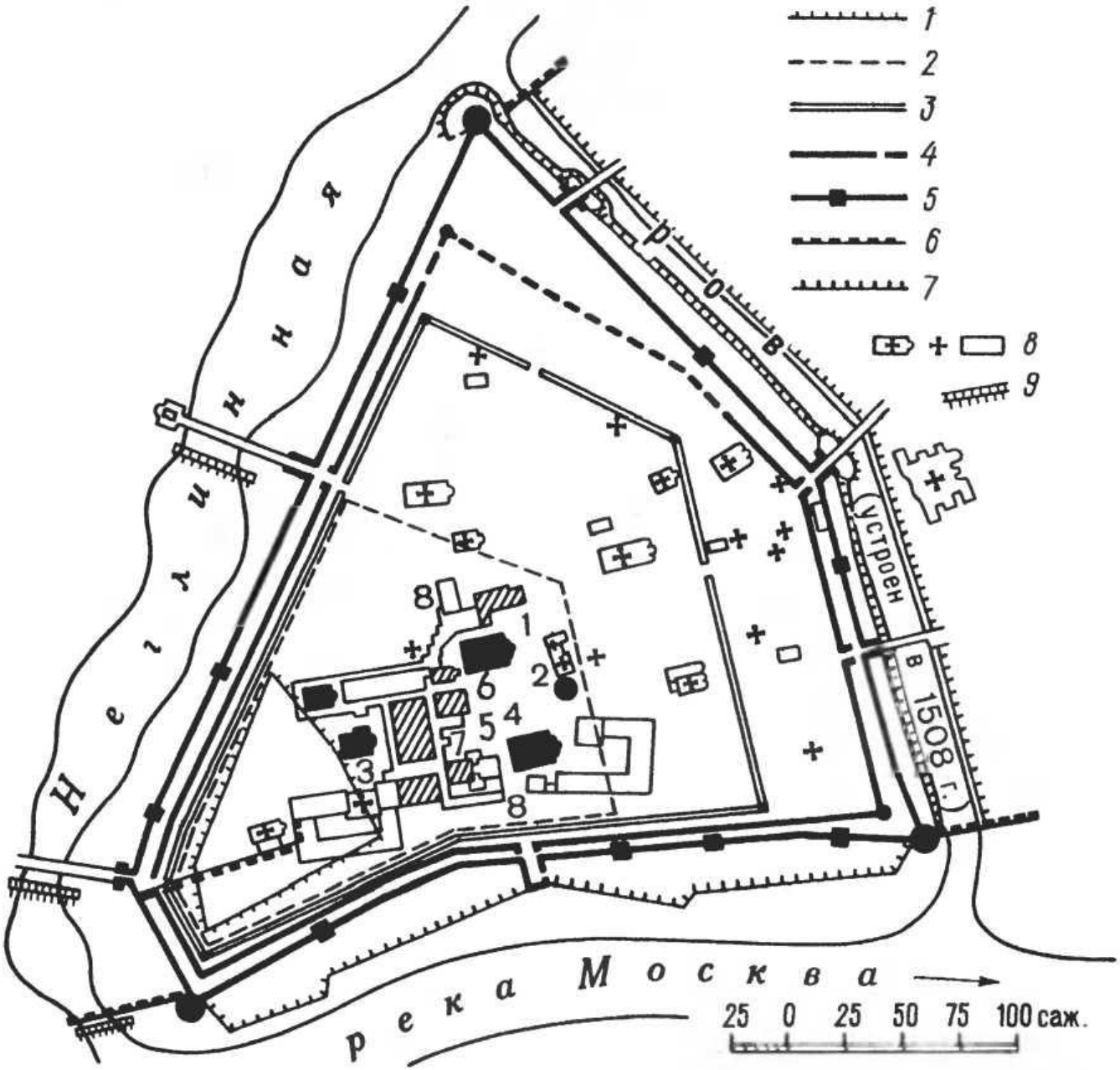

Какая иллюстрация лишняя и почему?

1.Объясните по какому принципу подобрана логическая цепочка.

2.Какая иллюстрация выпадает из данного
логического ряда?

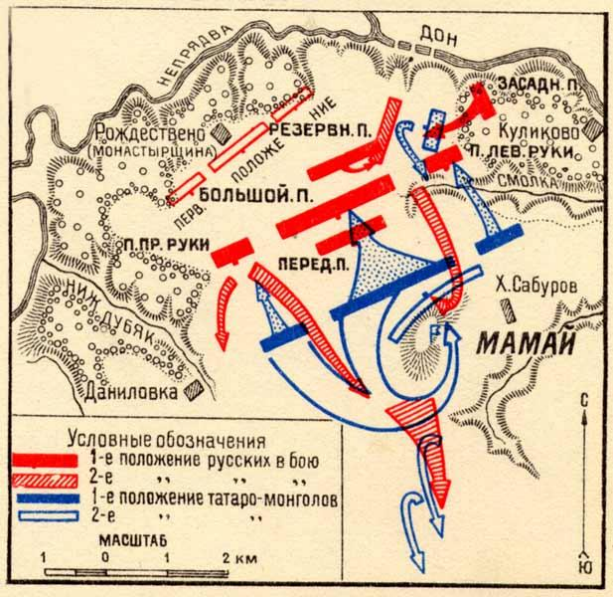

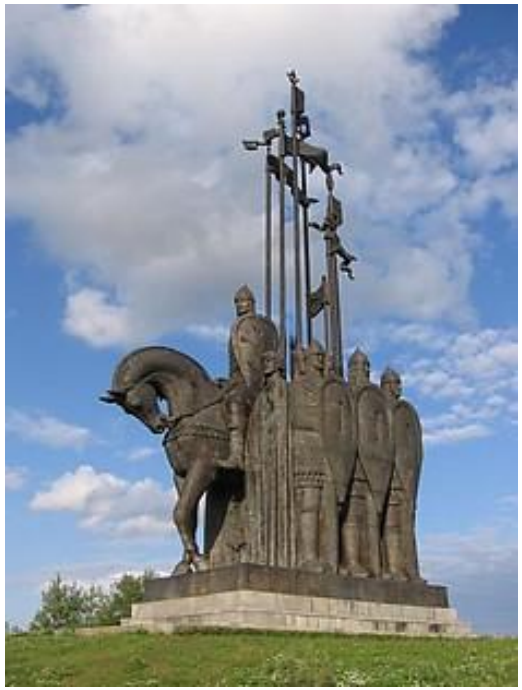

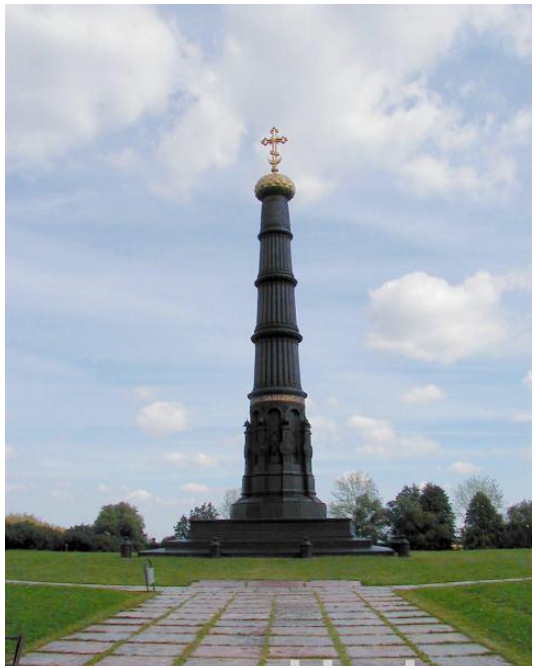

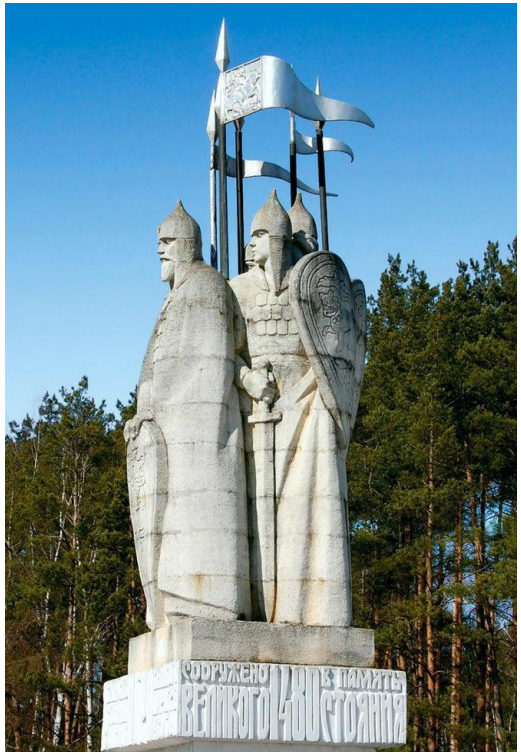

1
2
3
4
5
6
7
8
9
Неглинная
Боровицкая
(устроен в 1508 г.)
1
2
3
4
5
6
7
8
8
река Москва
25 0 25 50 75 100 саж.

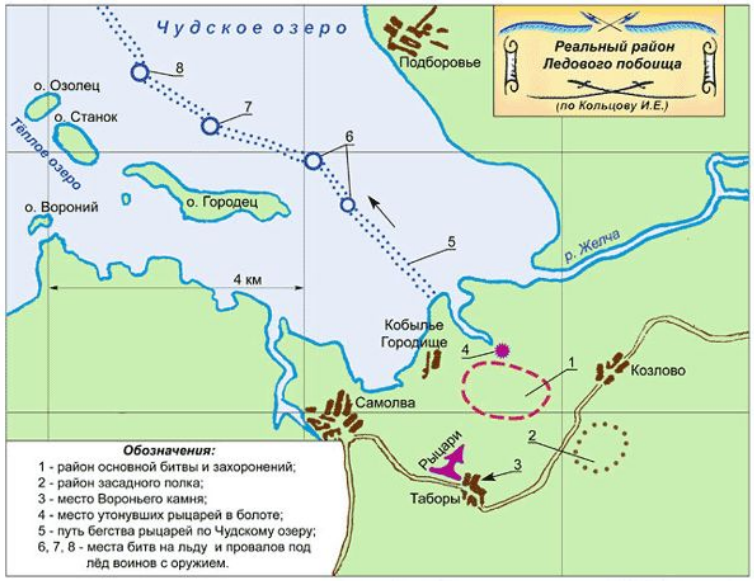

Какая иллюстрация лишняя и почему?

1.Объясните по какому принципу подобрана логическая цепочка.

2.Какая иллюстрация выпадает из данного логического ряда?

3.Объясните почему.

Какая иллюстрация лишняя и почему?

1.Объясните по какому принципу подобрана логическая цепочка.

2.Какая иллюстрация выпадает из данного логического ряда?

3.Объясните почему.

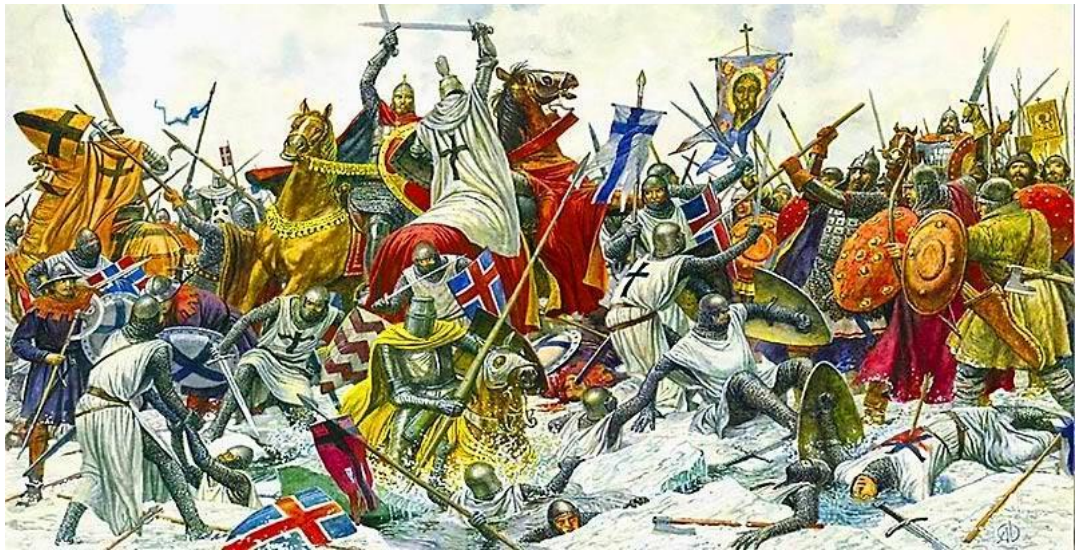

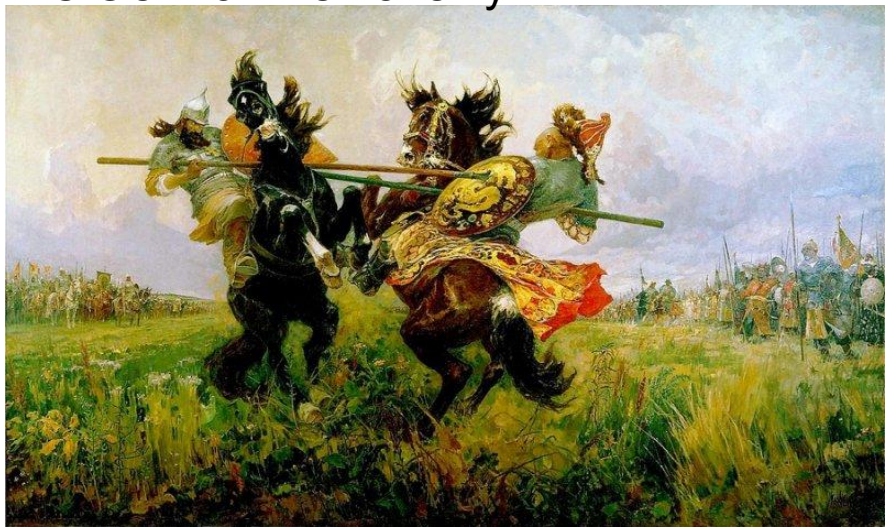

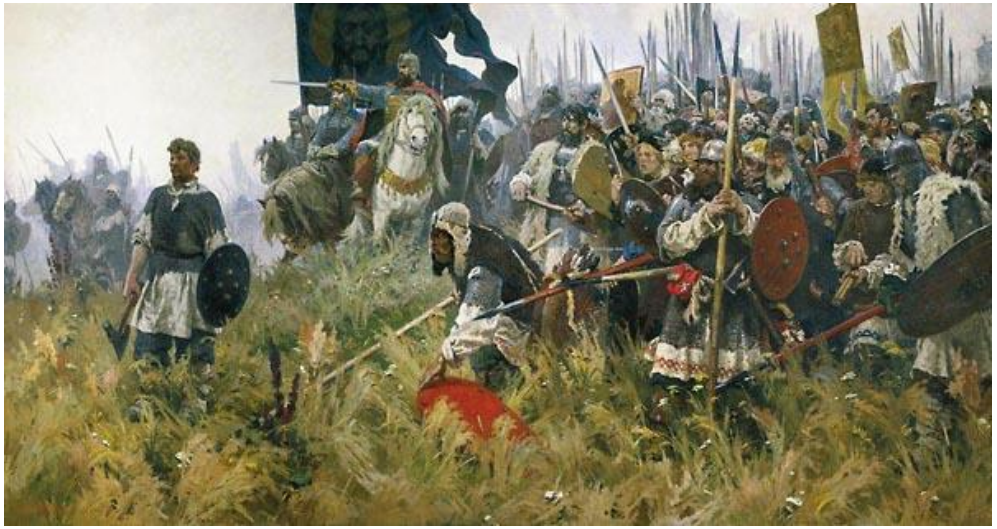

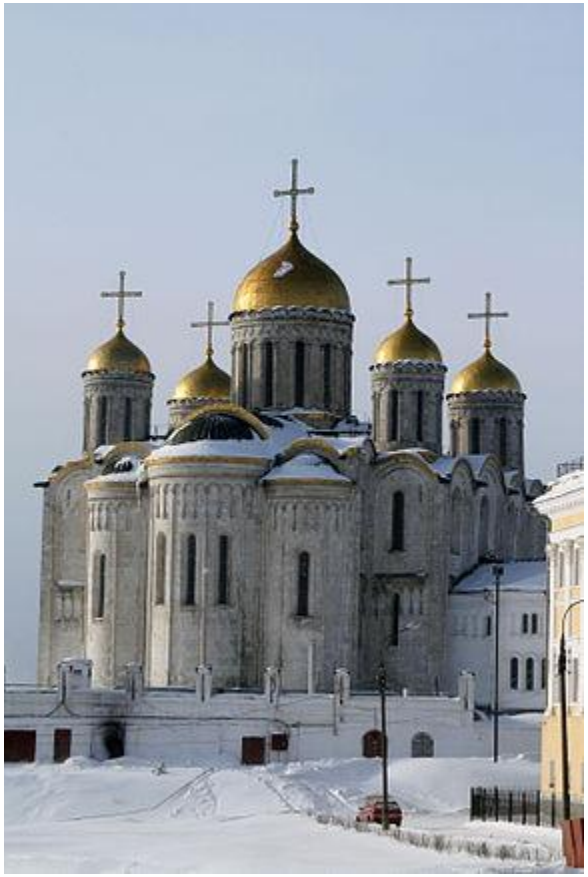

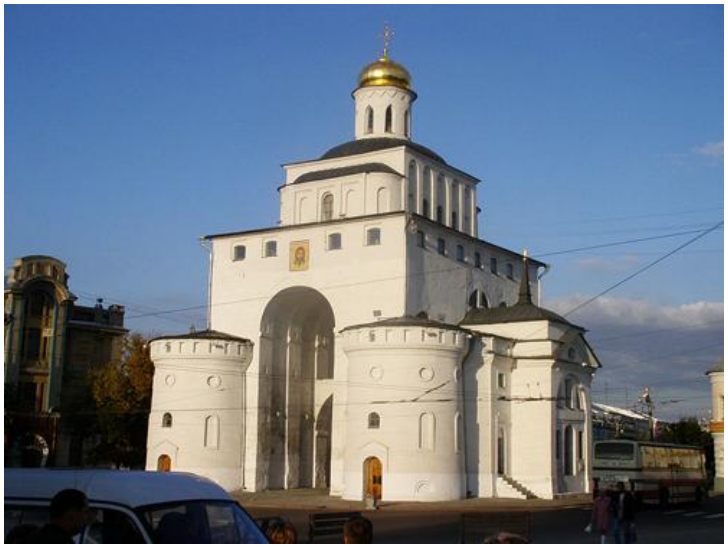

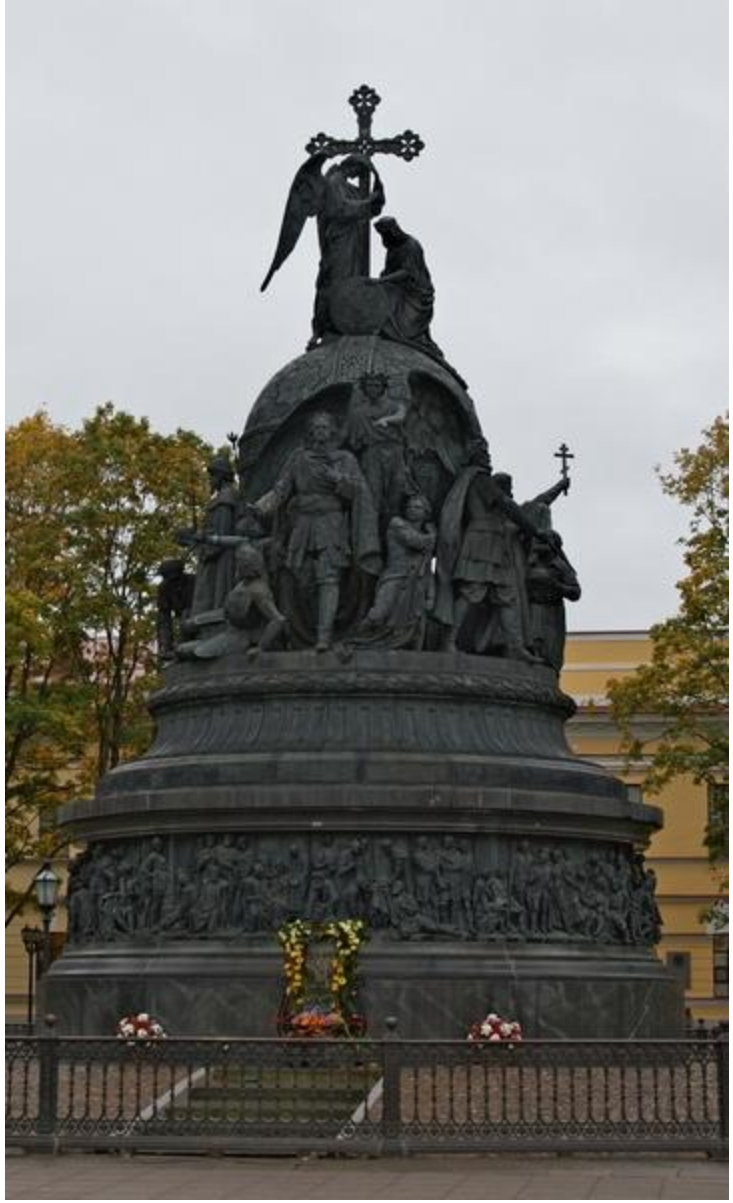

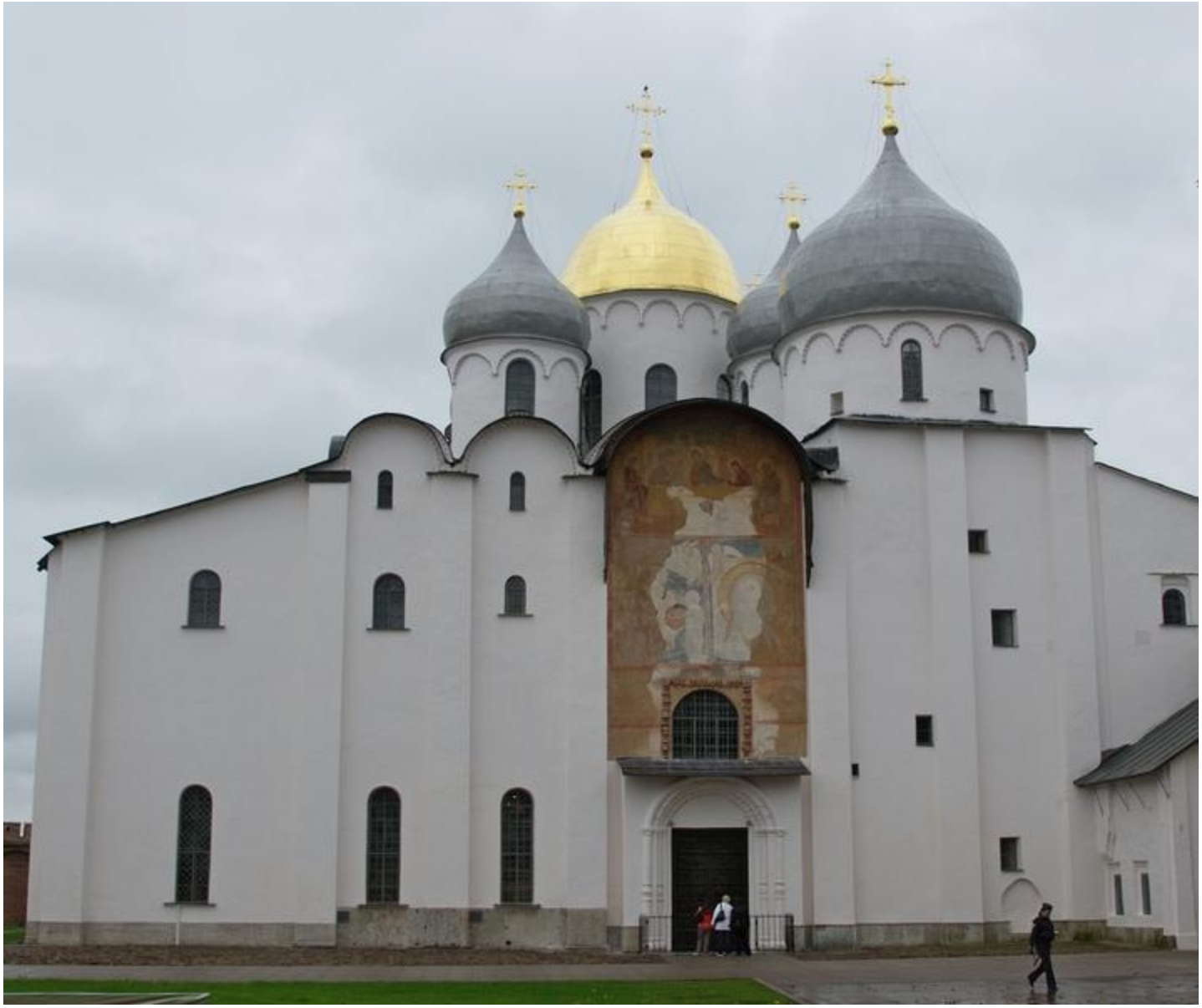

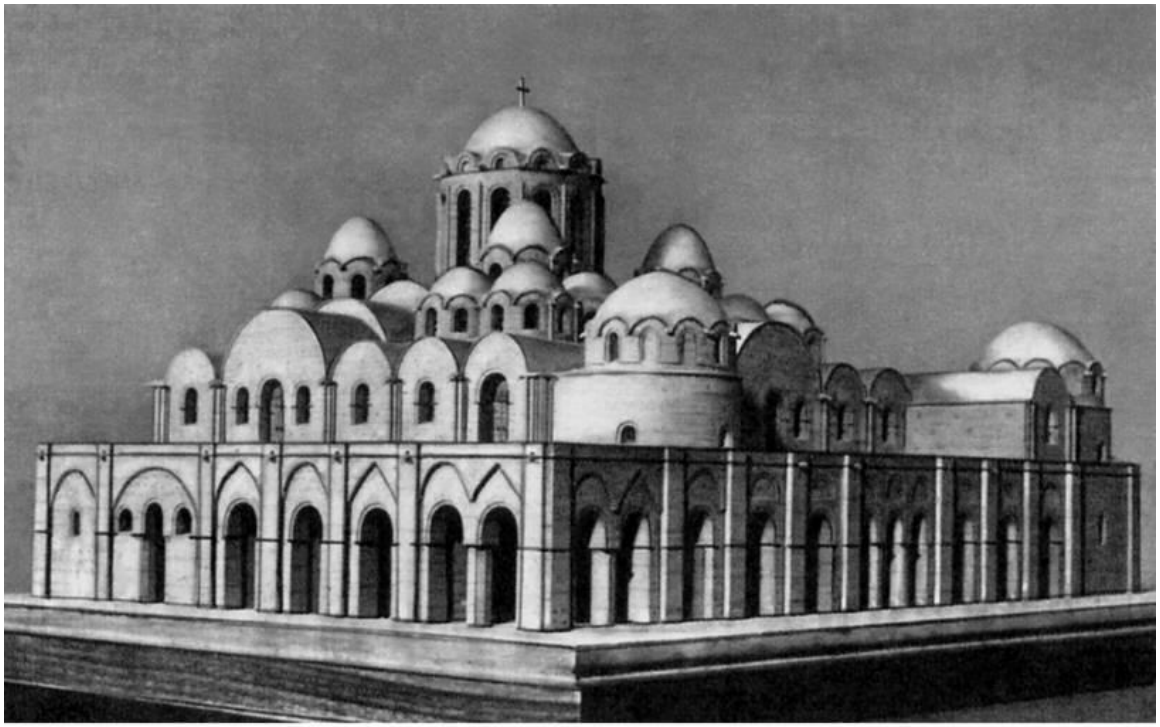

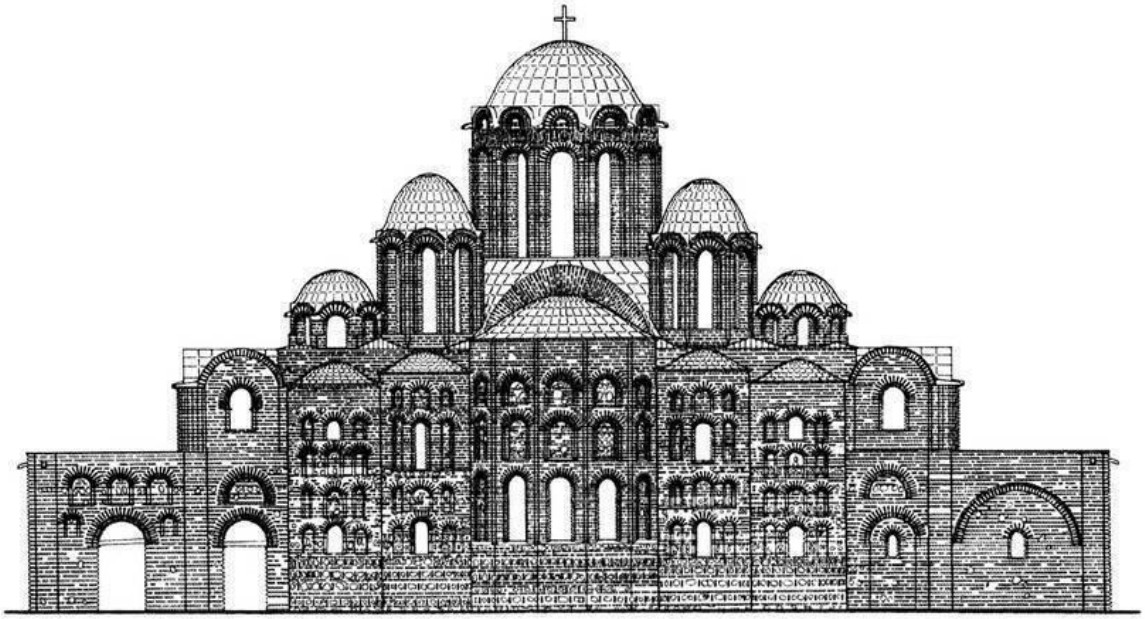

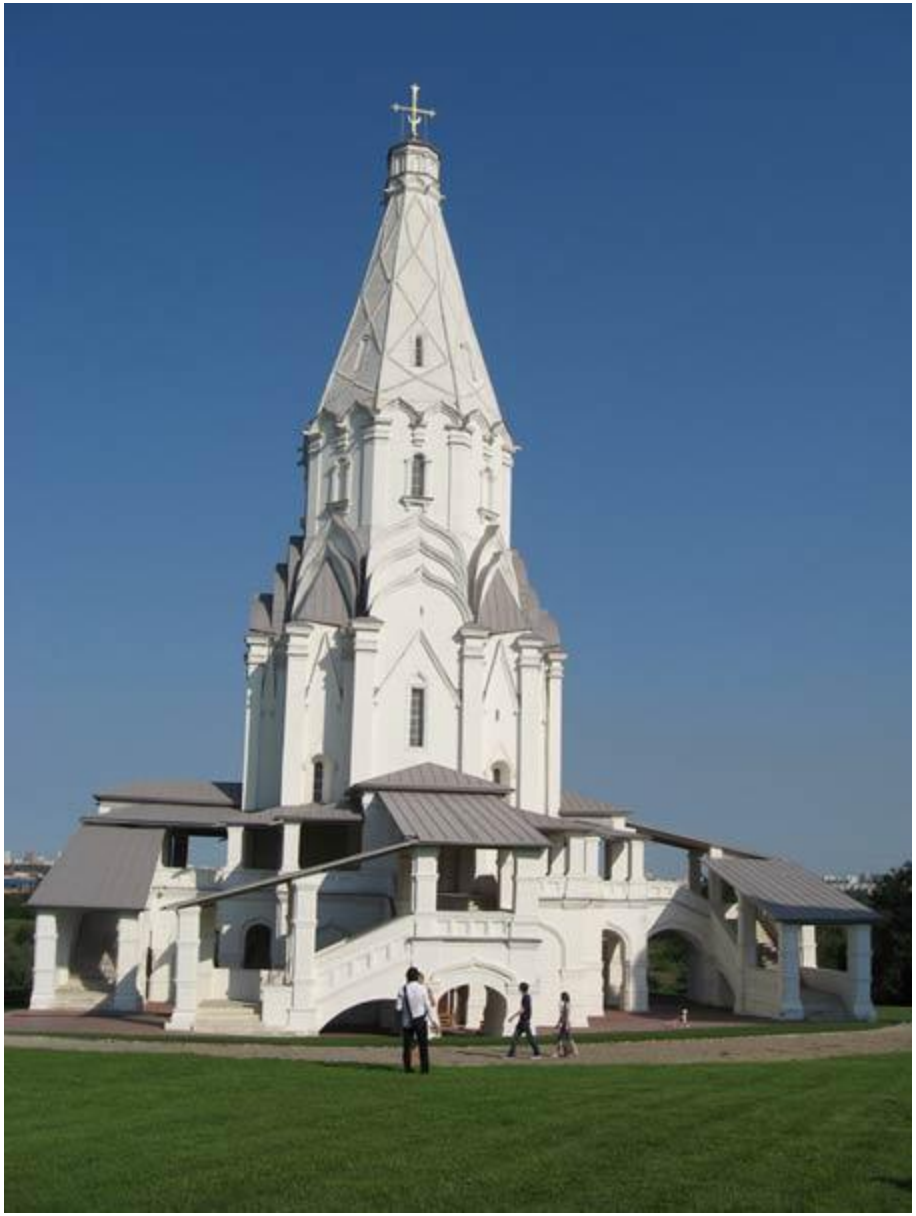

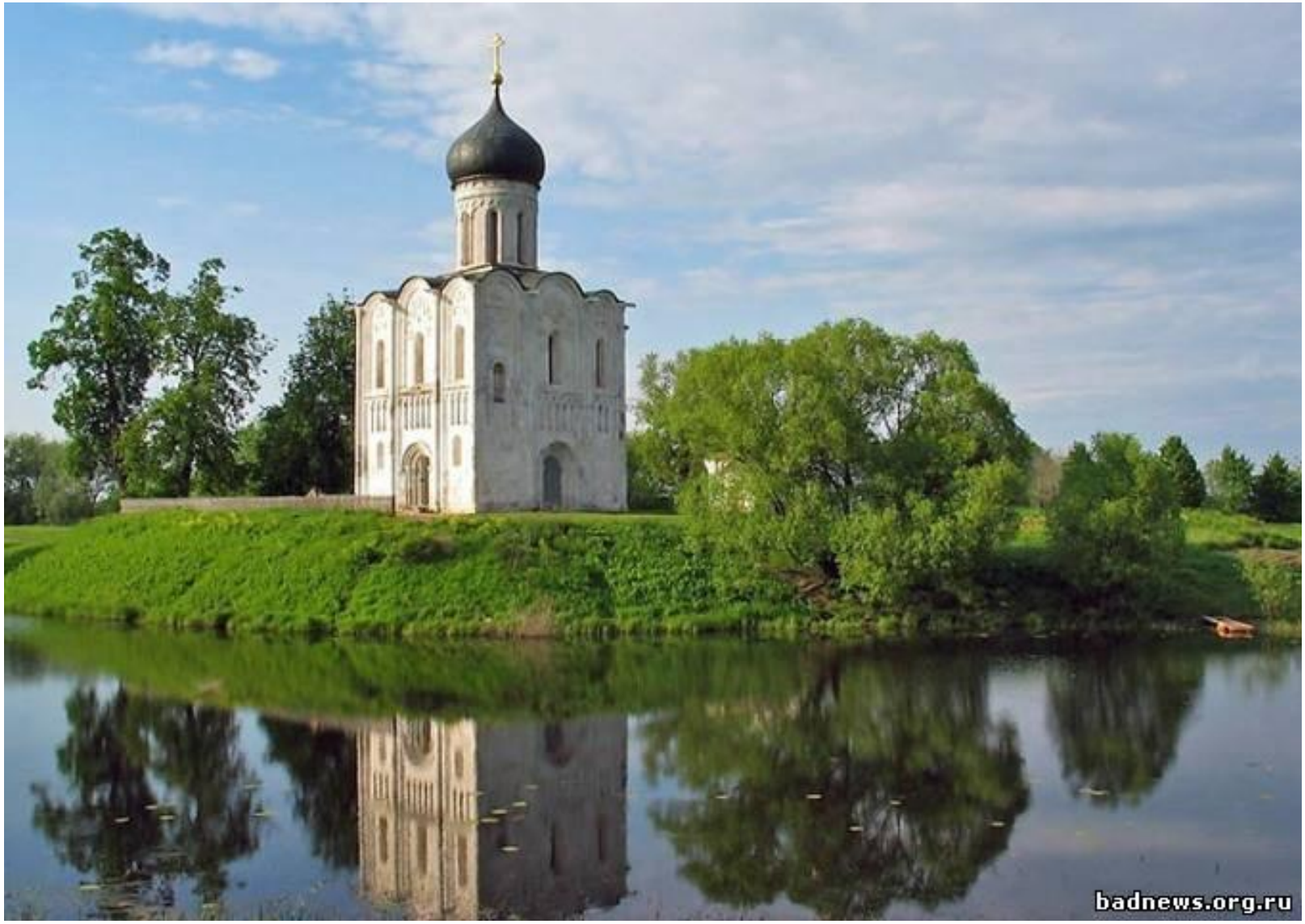
badnews.org.ru

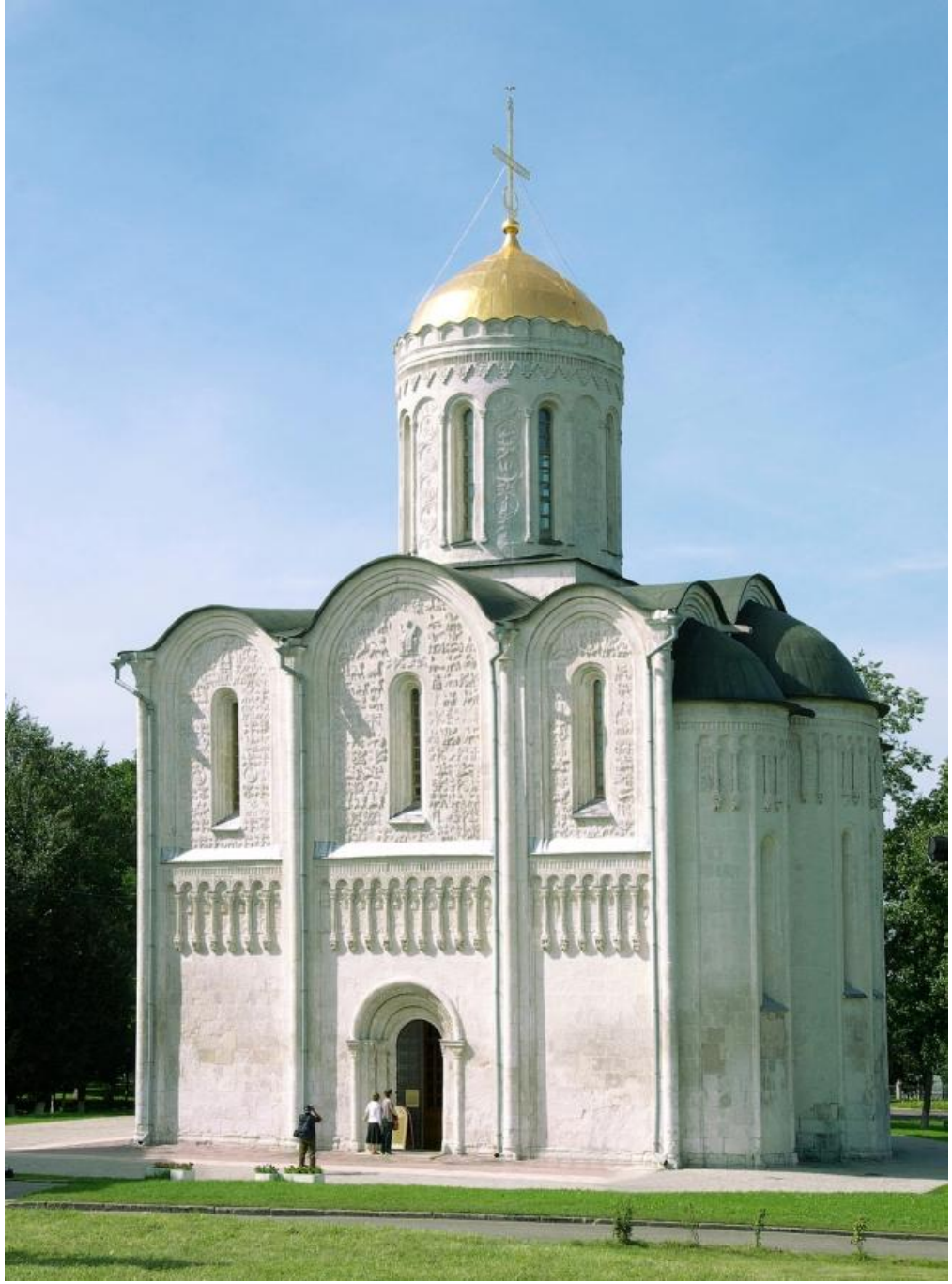

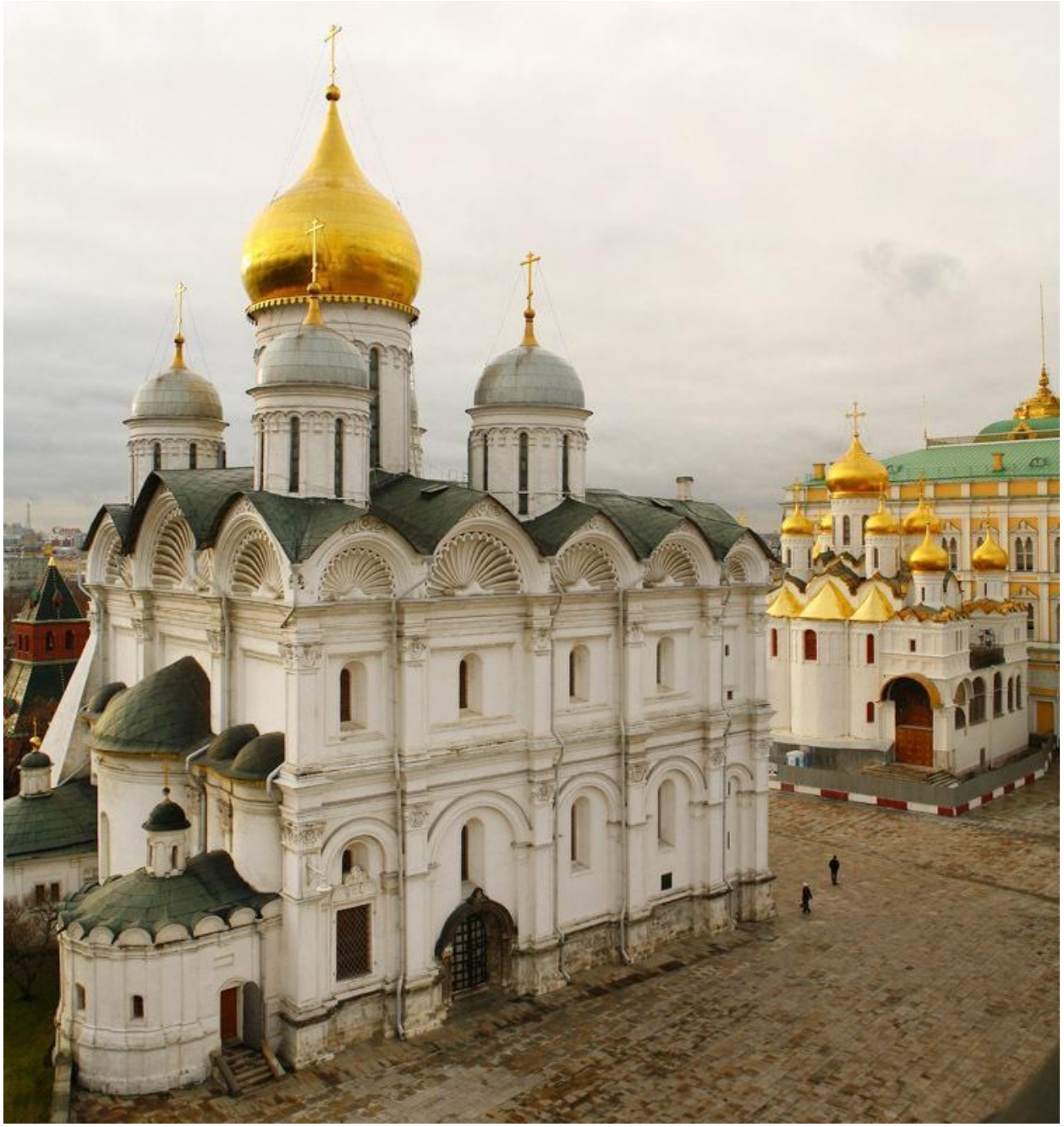

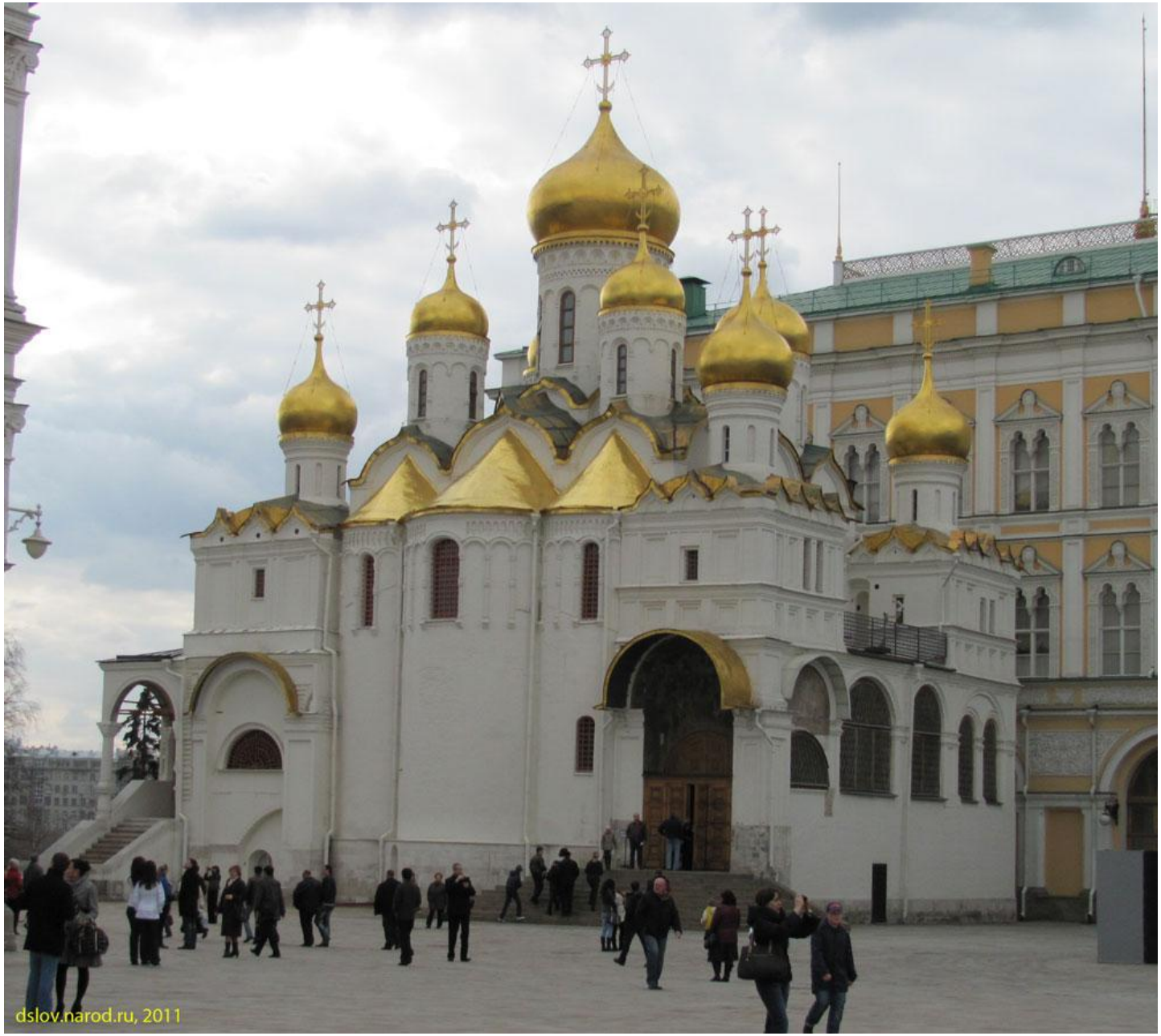
dslov.narod.ru, 2011

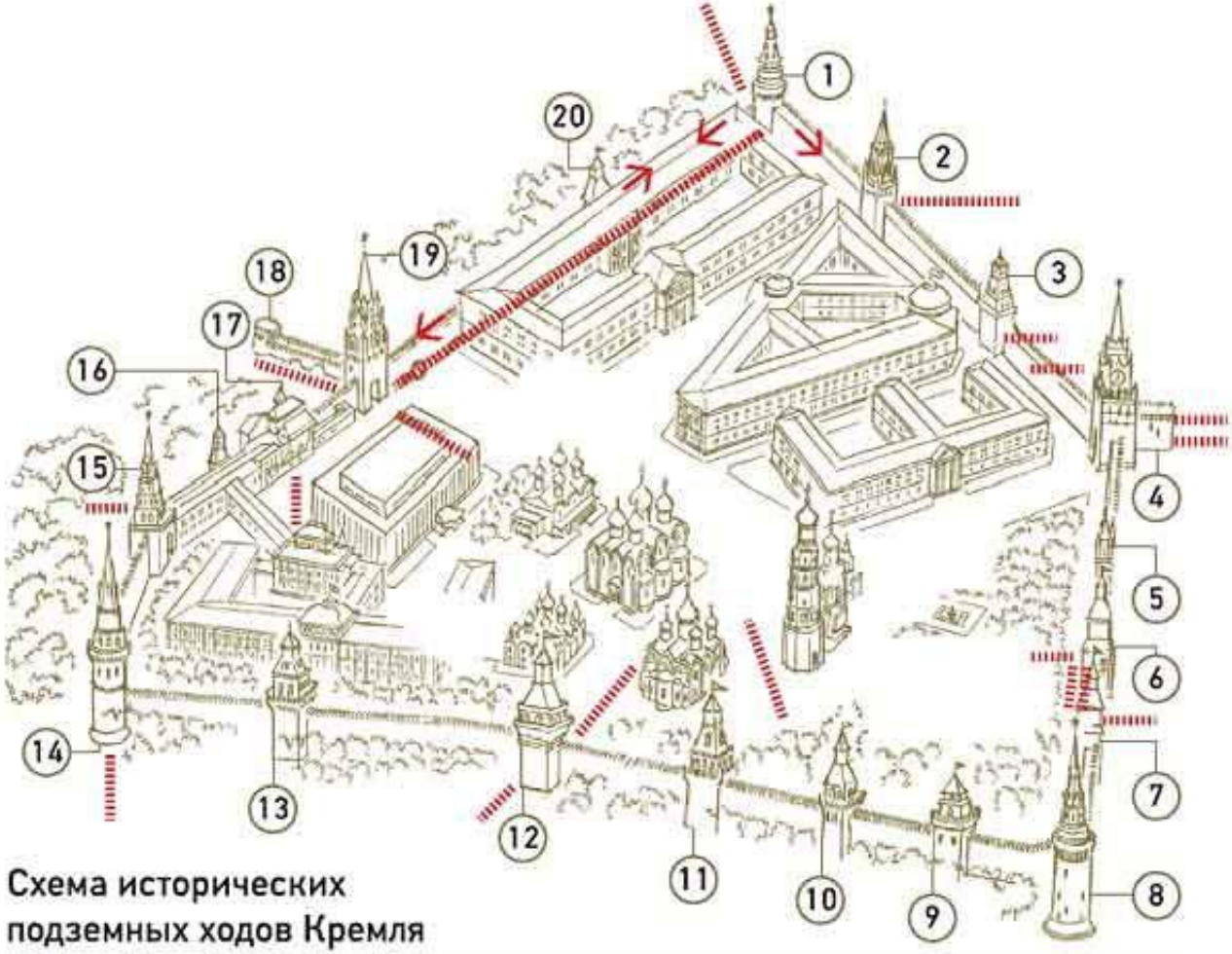

Схема исторических подземных ходов Кремля

Внутристенные проходы

Подземные ходы

1. Арсенальная (Собакина) башня
2. Никольская башня
3. Сенатская башня
4. Спасская башня
5. Царская башня
6. Набатная башня
7. Константино-Еленинская башня
8. Беклемишевская башня
9. Петровская башня
10. 2-я Безымянная башня
11. 1-я Безымянная башня
12. Тайницкая башня
13. Благовещенская башня
14. Водовзводная башня
15. Боровицкая башня
16. Оружейная башня
17. Комендантская башня
18. Кутафья башня
19. Троицкая башня
20. Средняя Арсенальная башня

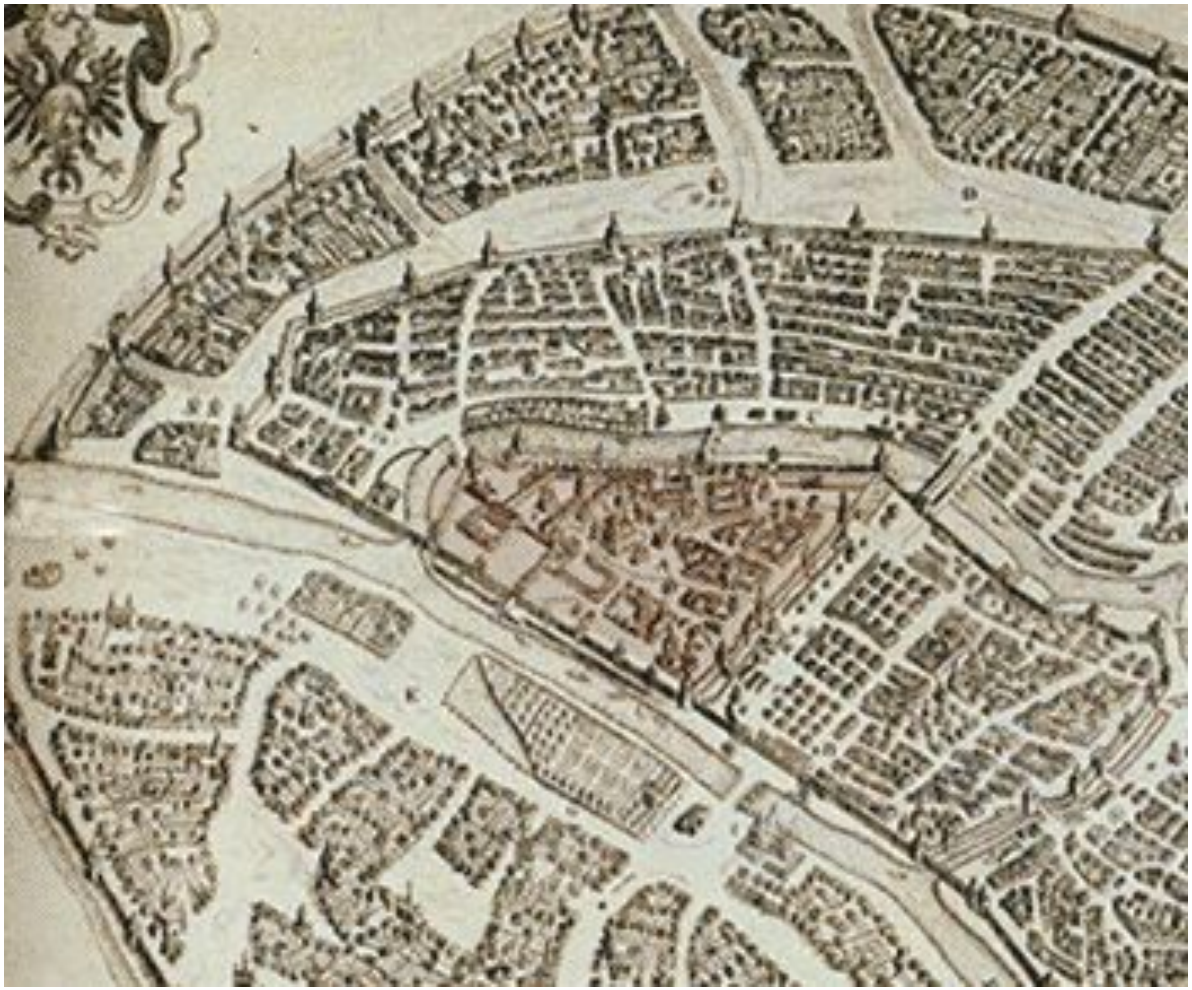

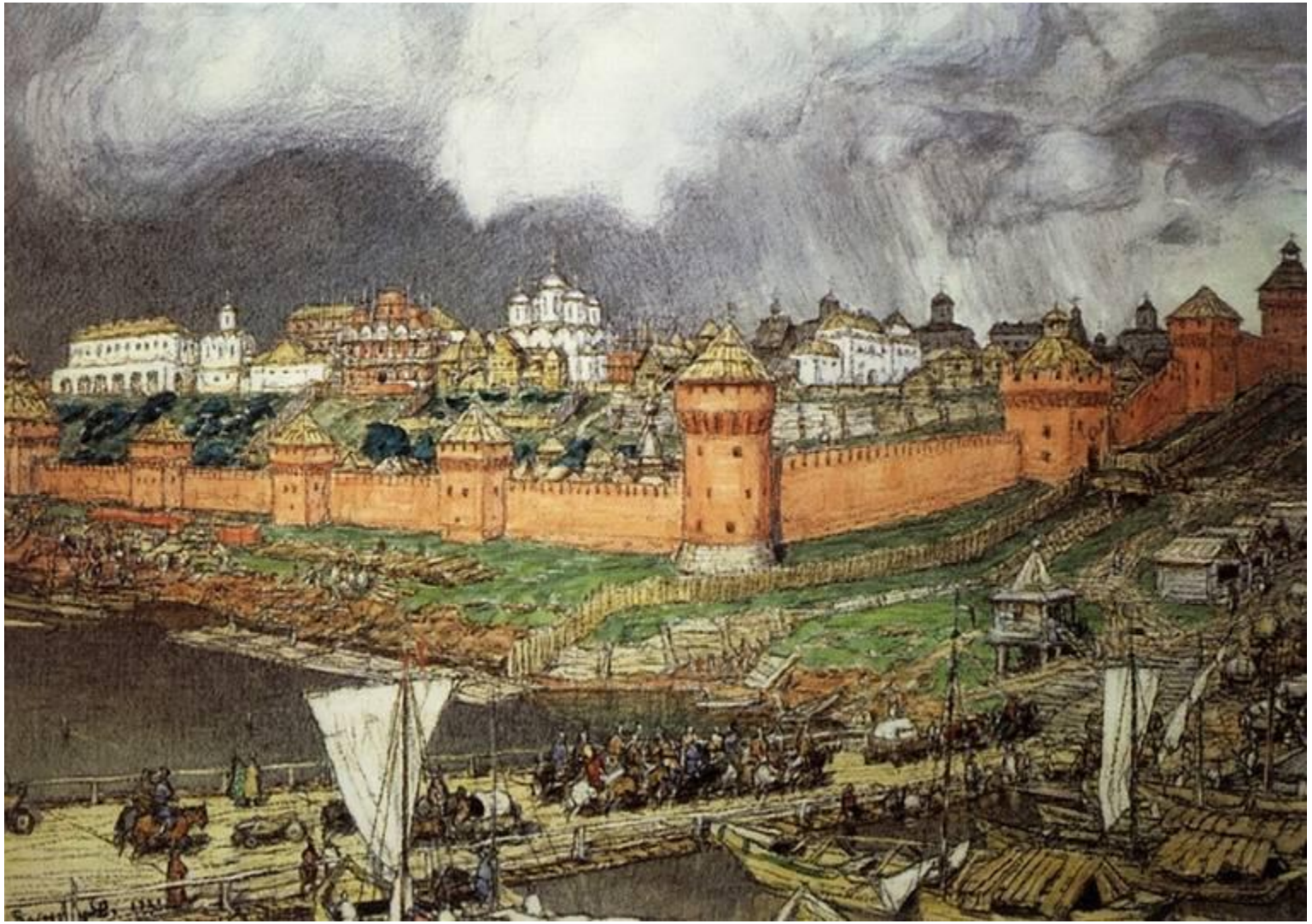

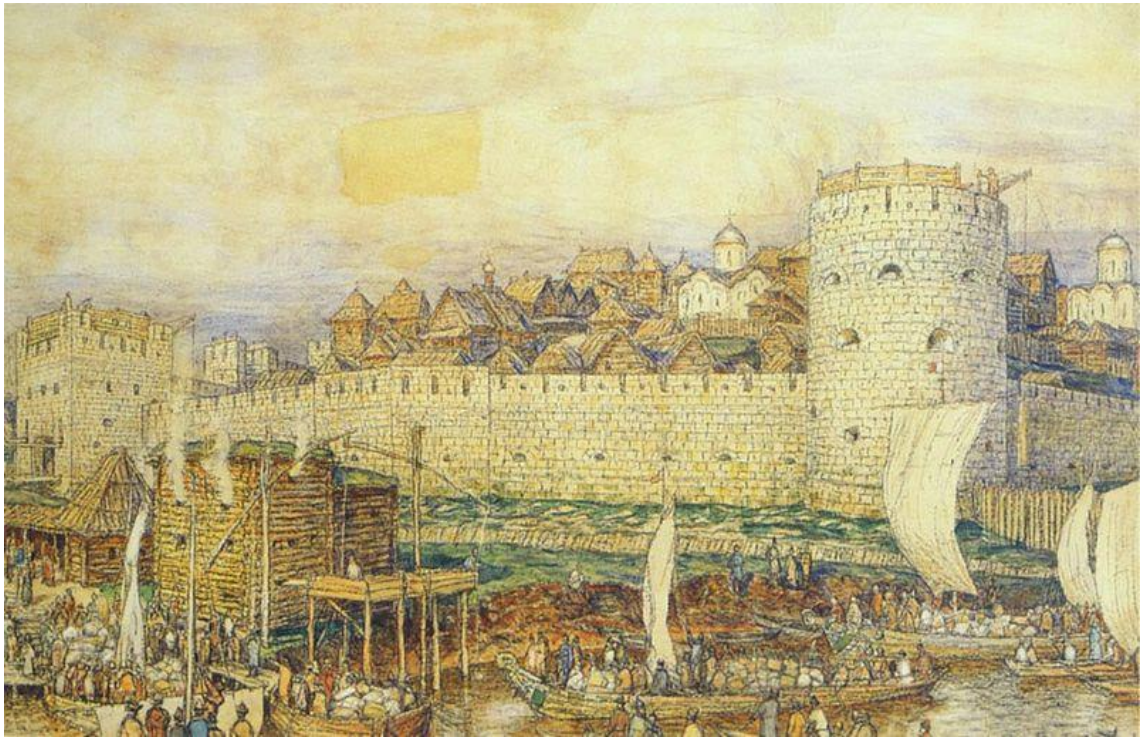

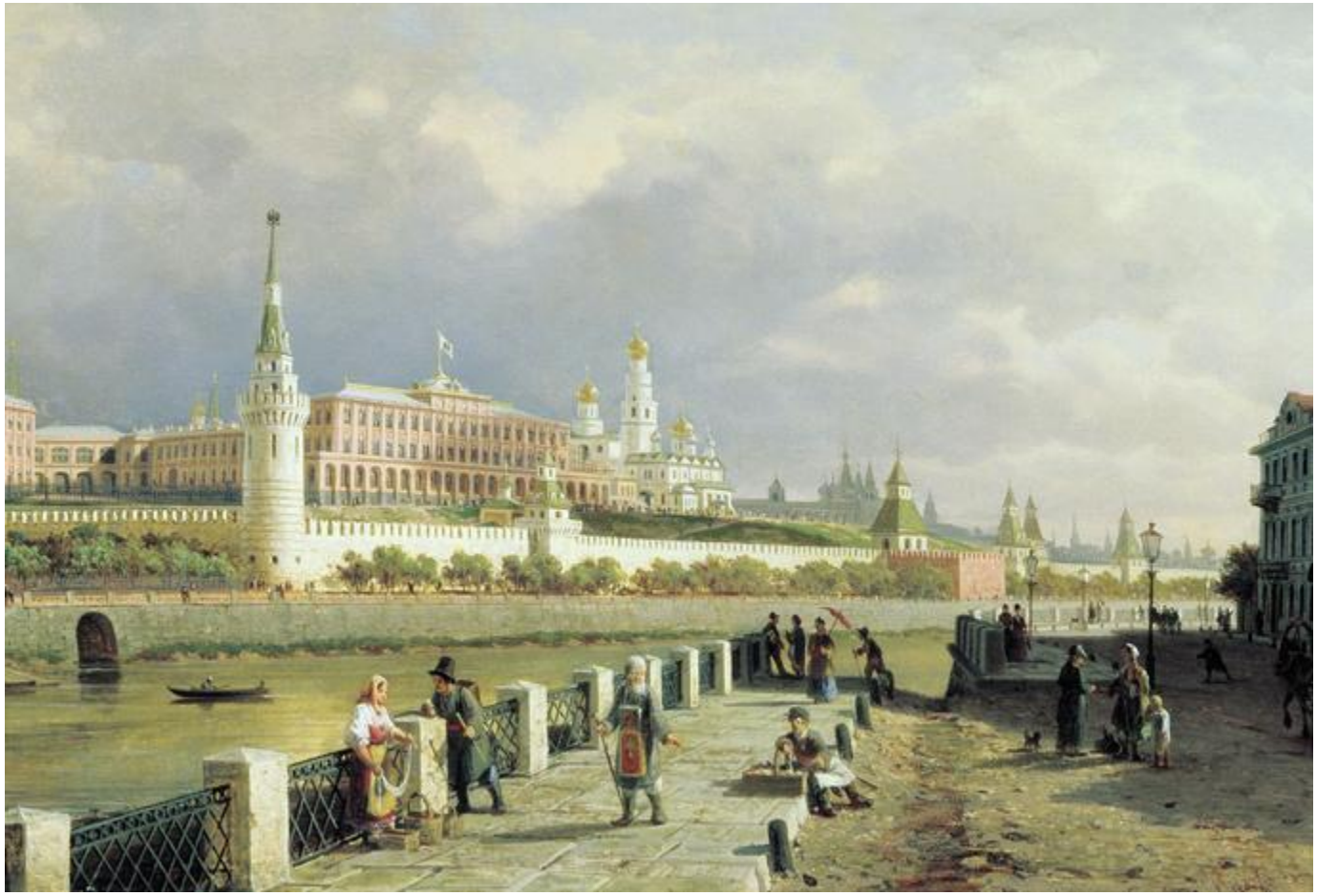

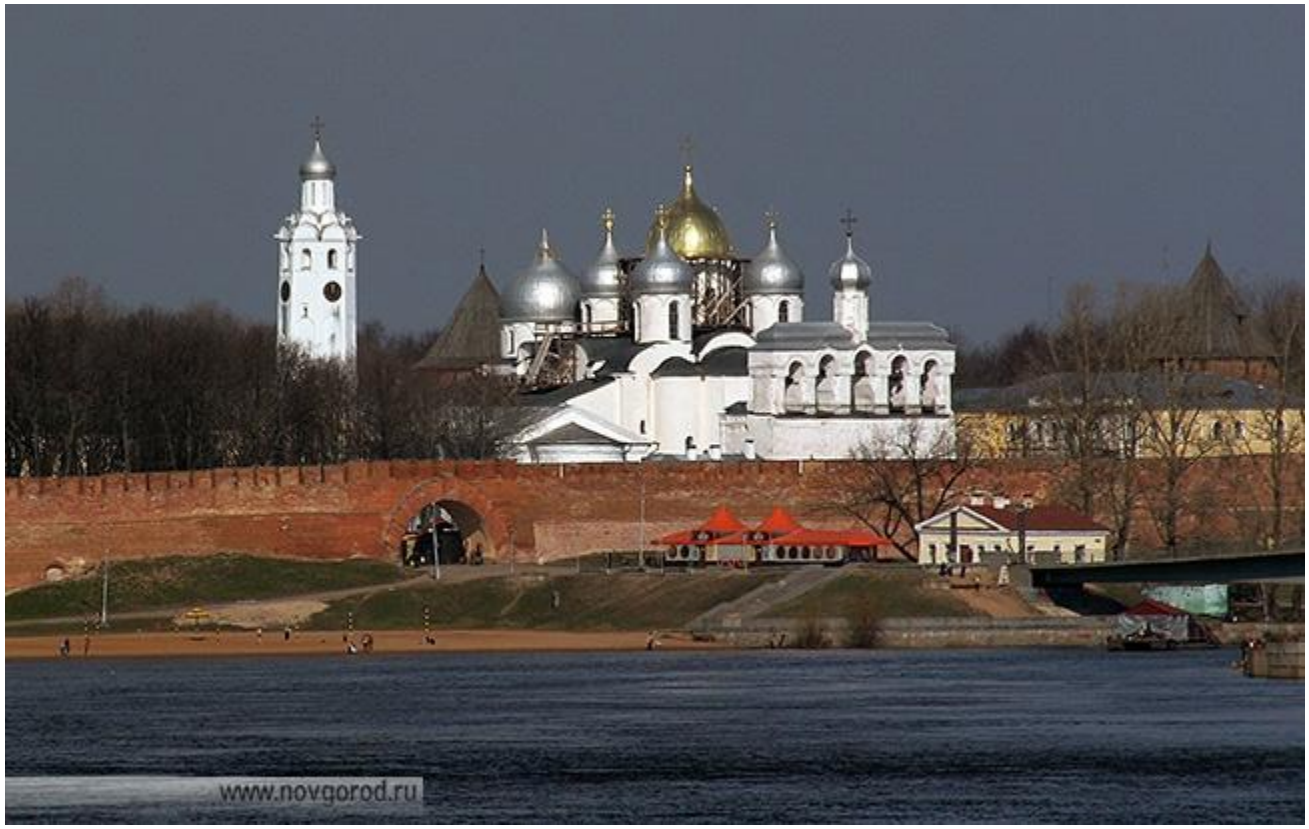
www.novgorod.ru

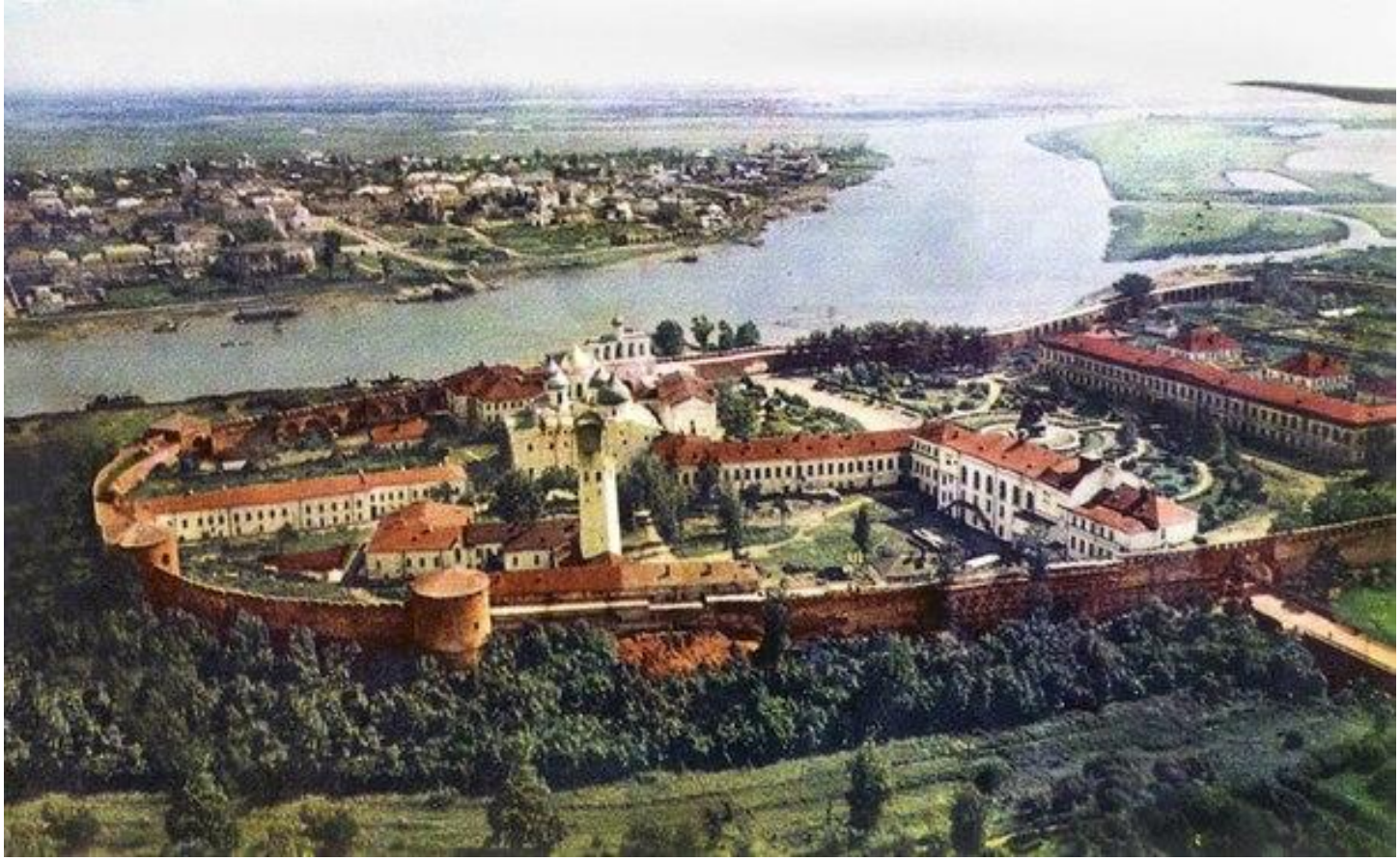

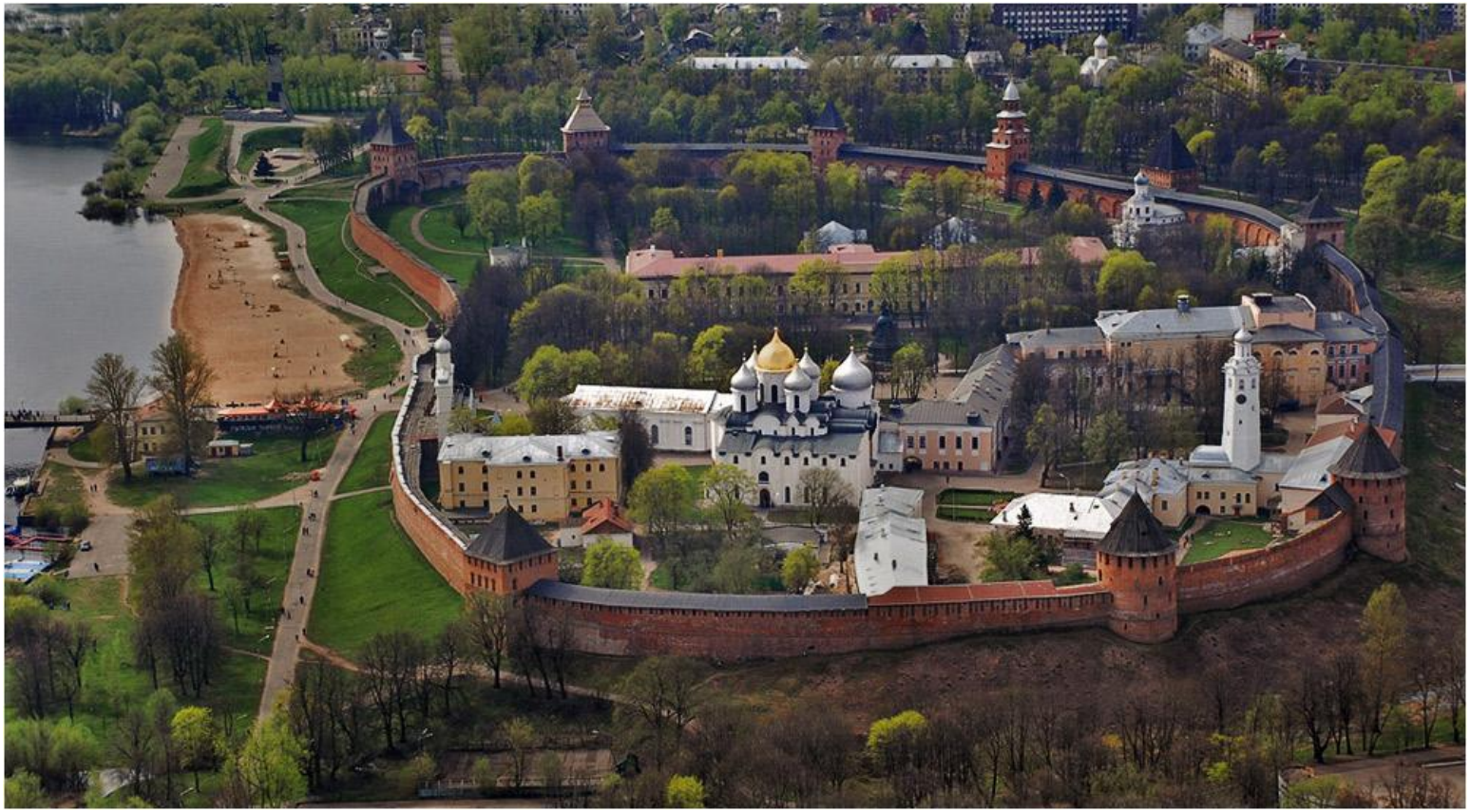

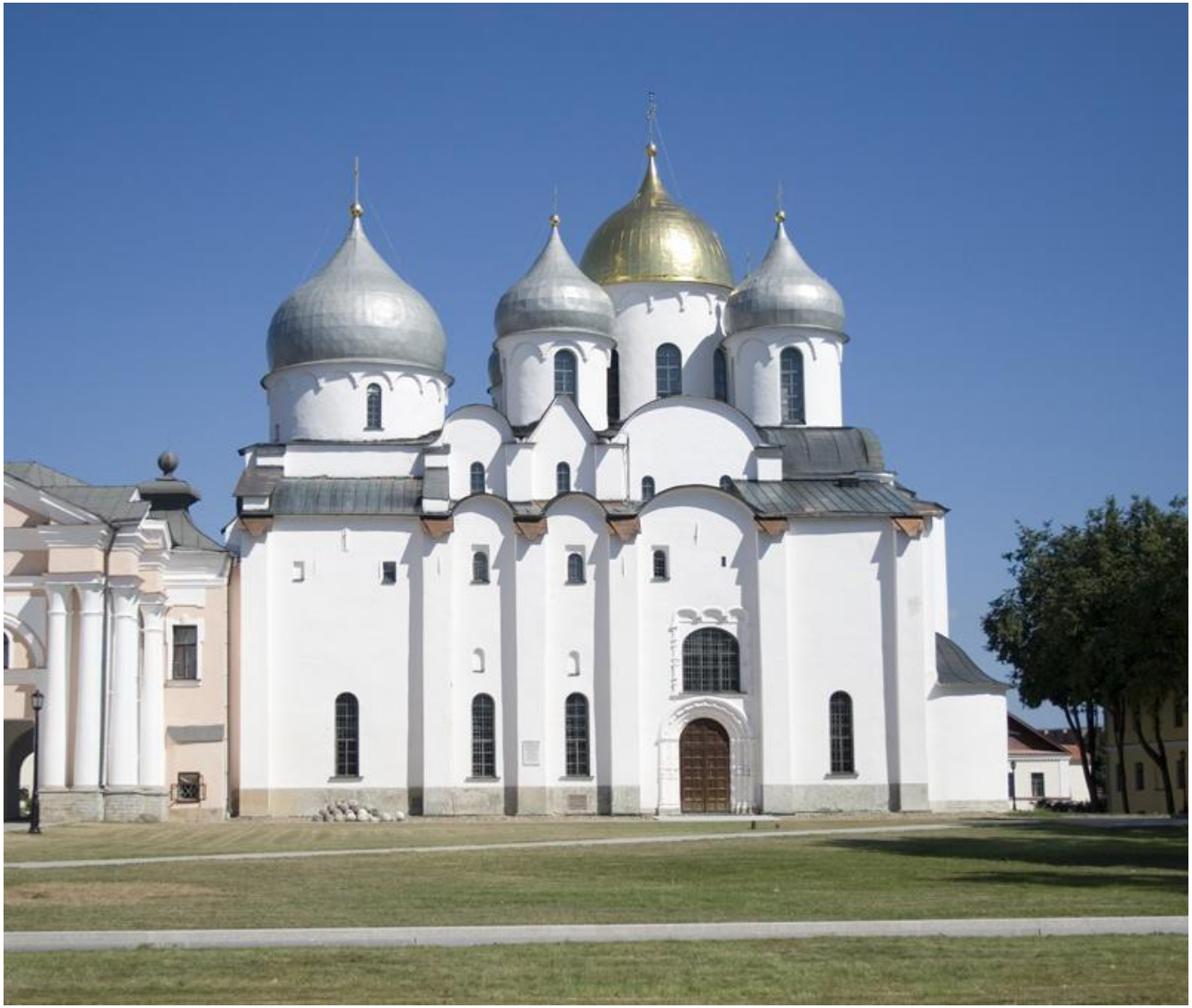

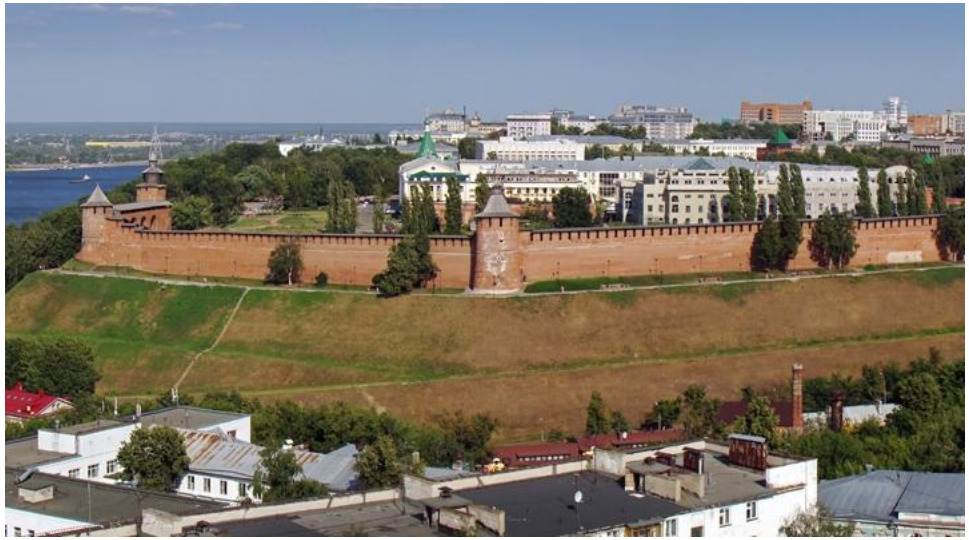

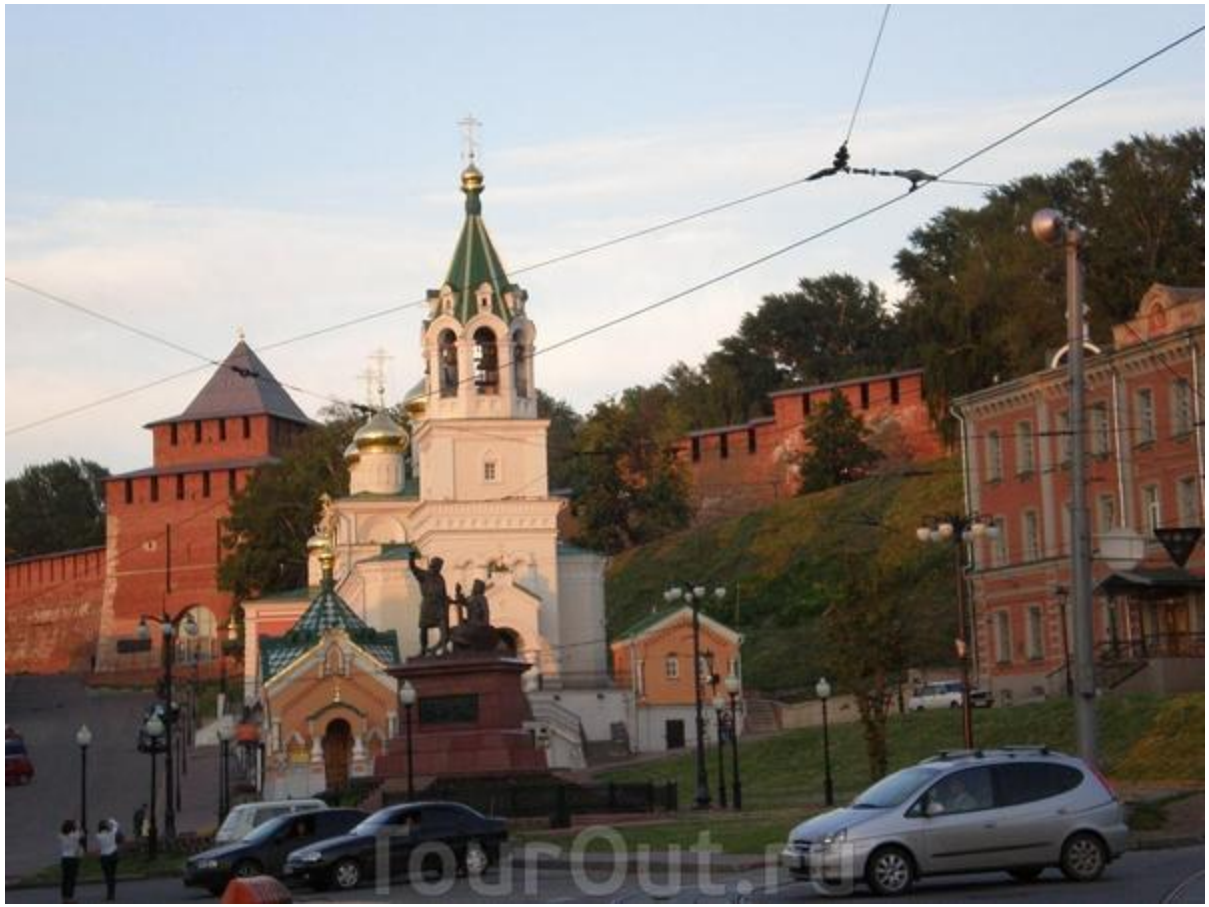
TourOut.ru

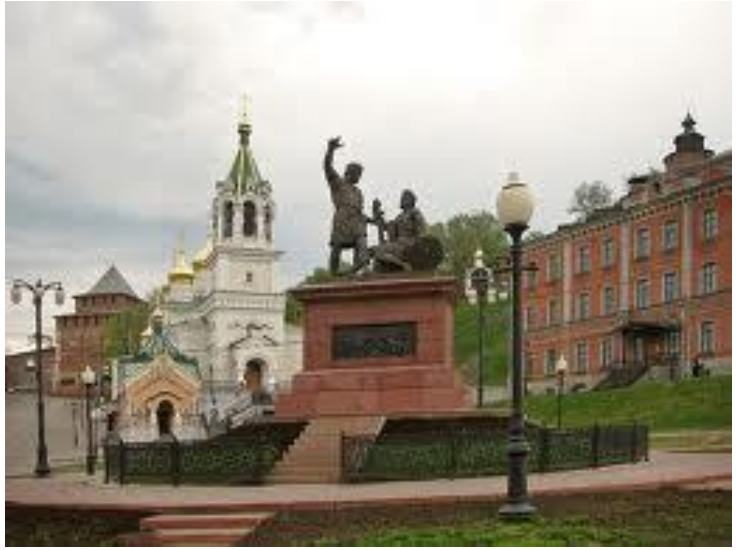

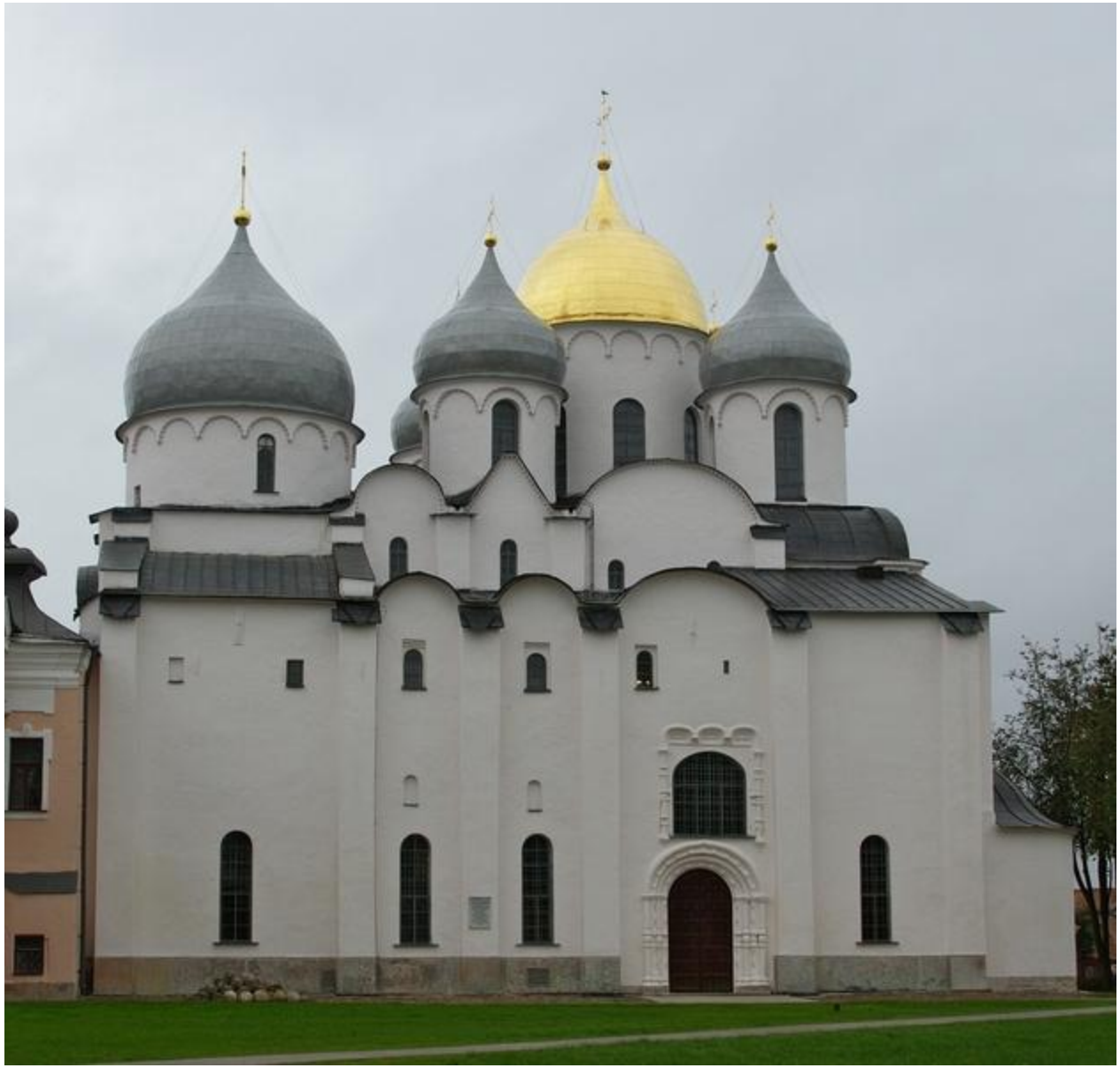

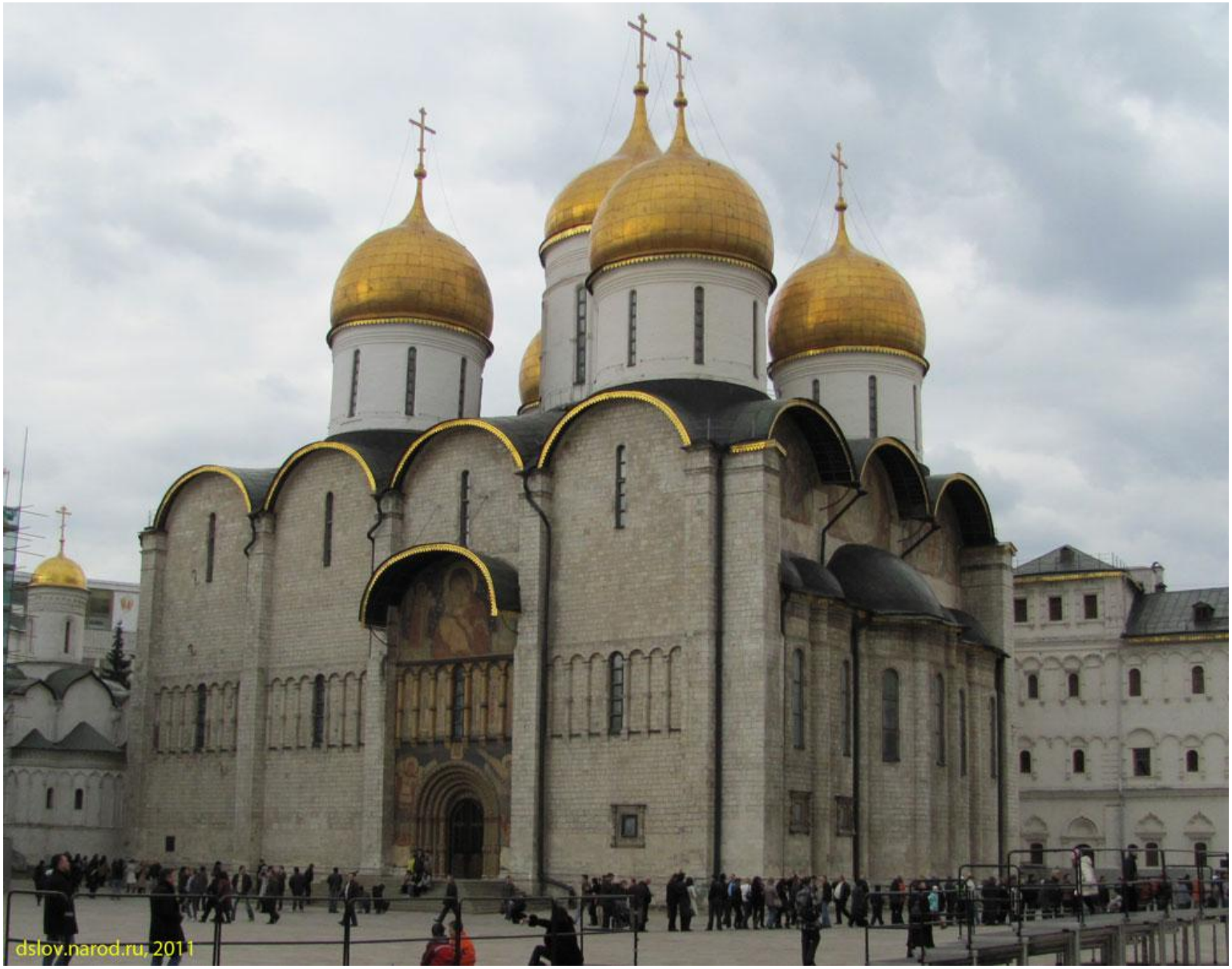
dslov.narod.ru, 2011