Обобщение и закрепление знаний по теме **«***Сложение и вычитание вида*

□ ± 1, □ ± 2, □ ± 3».

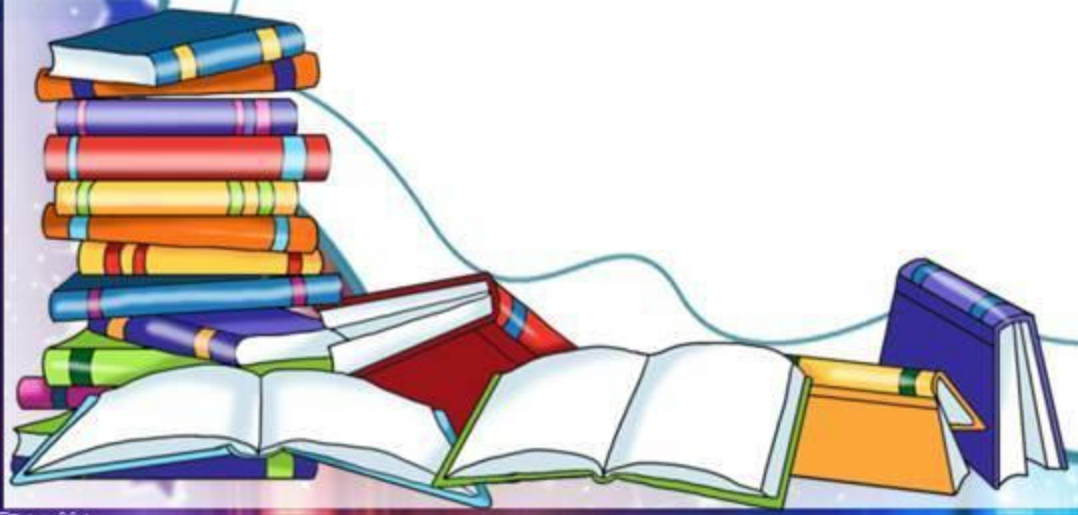

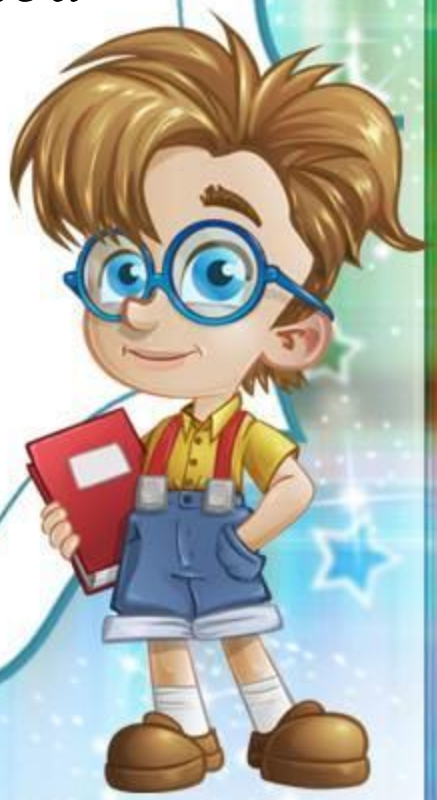

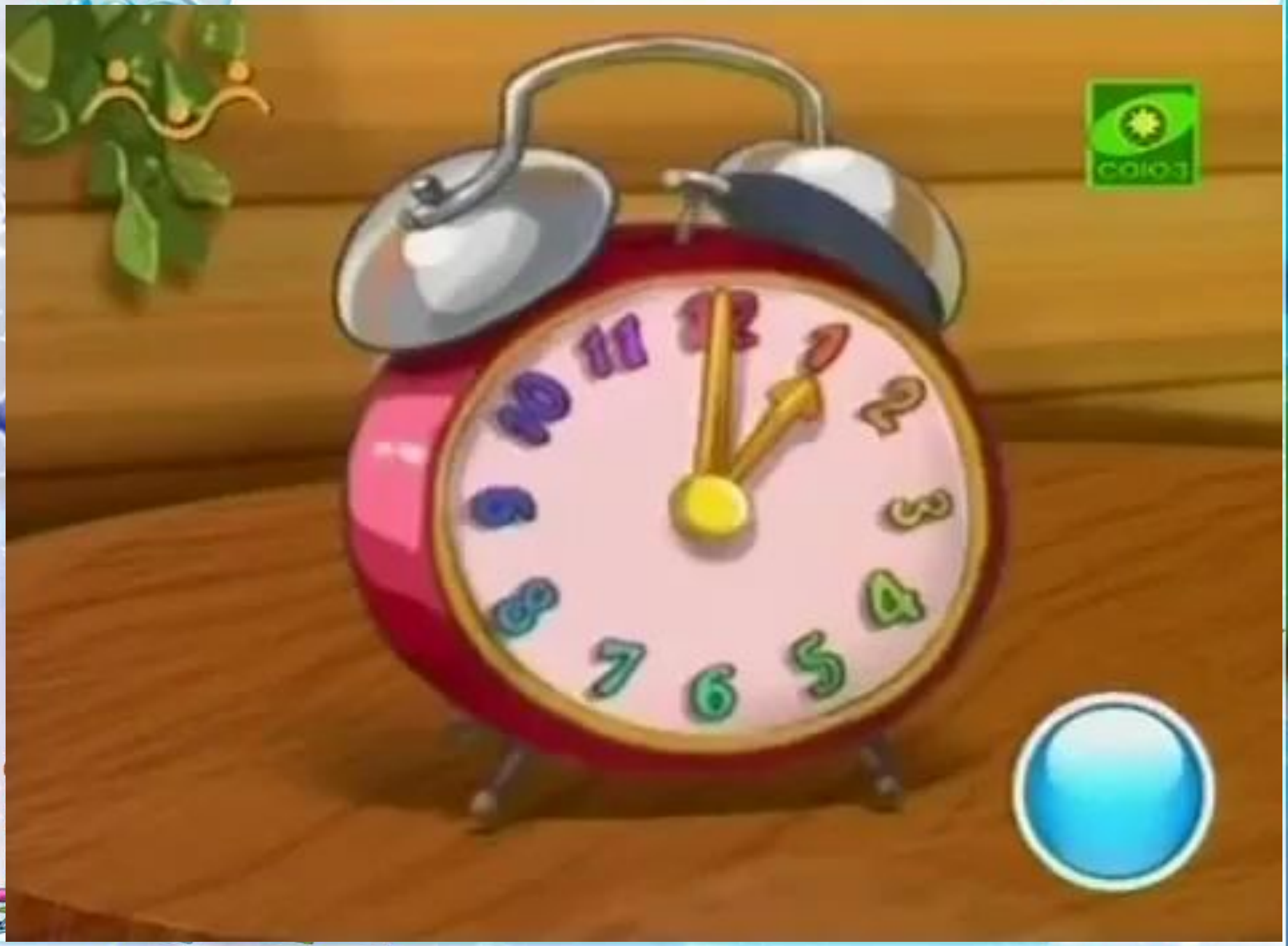
COIOJ

Педагогическая цель:

Создать условия для обобщения и закрепления знаний учащихся по теме: «Сложение и вычитание вида -+,1,2,3»; развития навыков счета;

совершенствования умений решать задачи и числовые выражения.

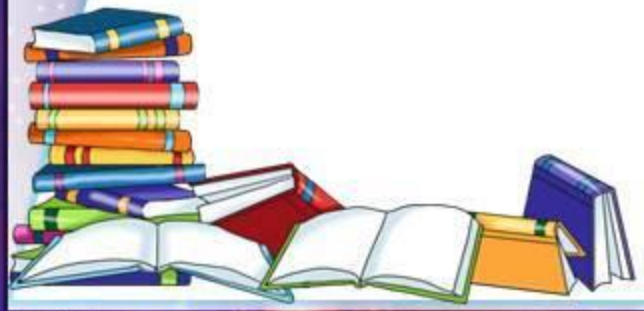

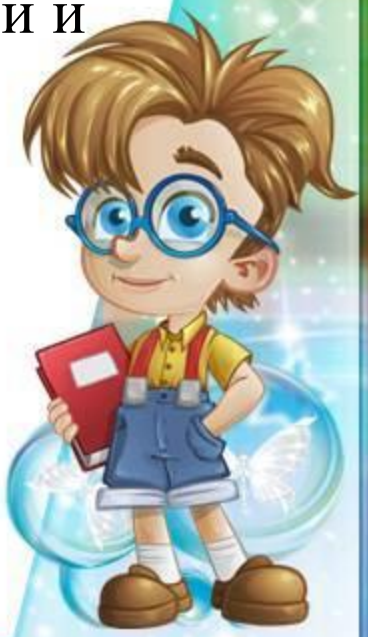

Математика сложна,
Но говорим с почтением,
Что математика нужна
Всем без исключения.

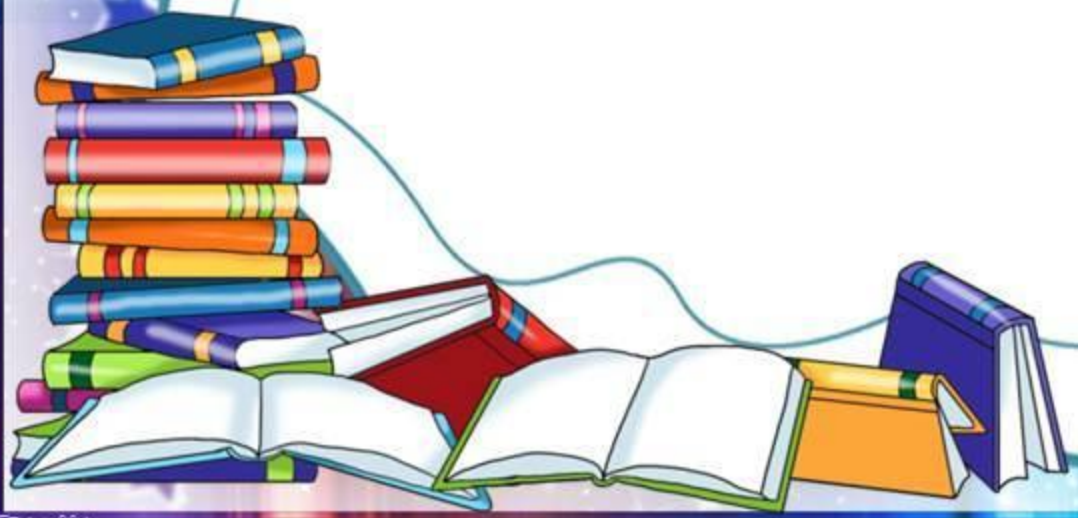

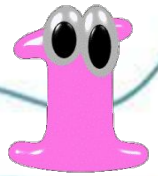

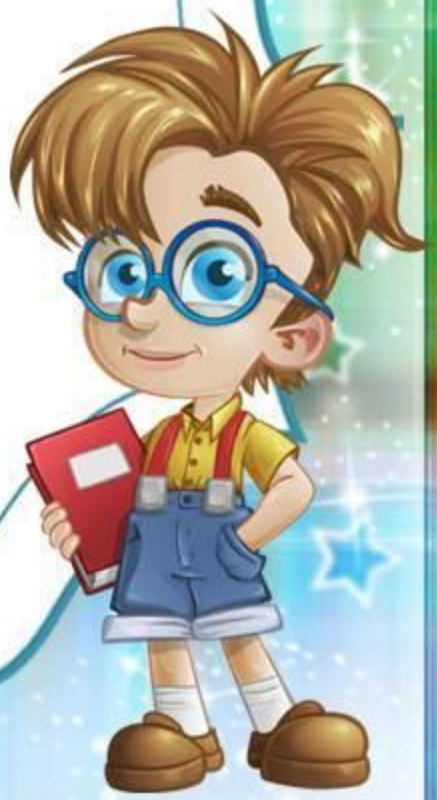

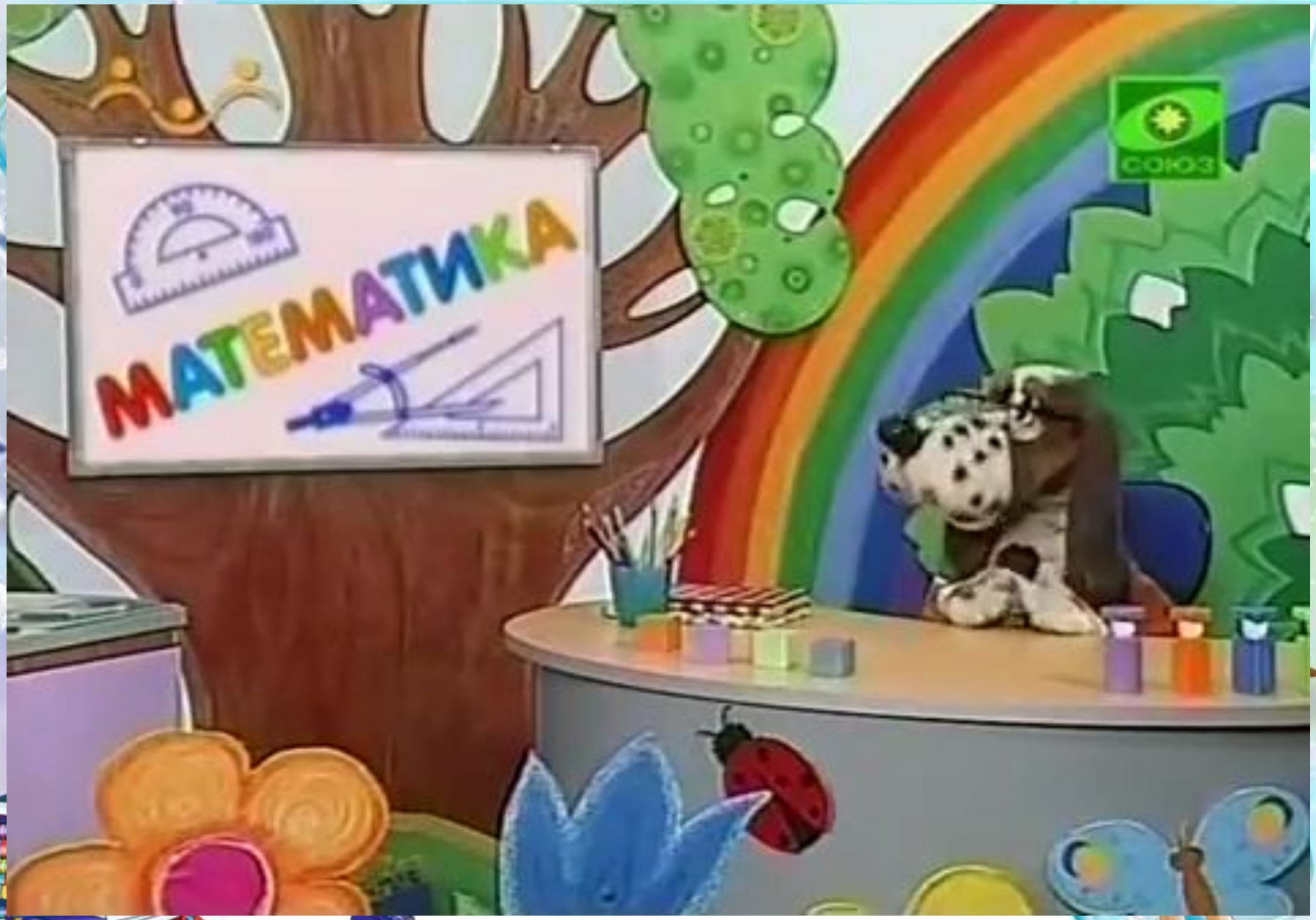
МАТЕМАТИКА
СОЮЗ

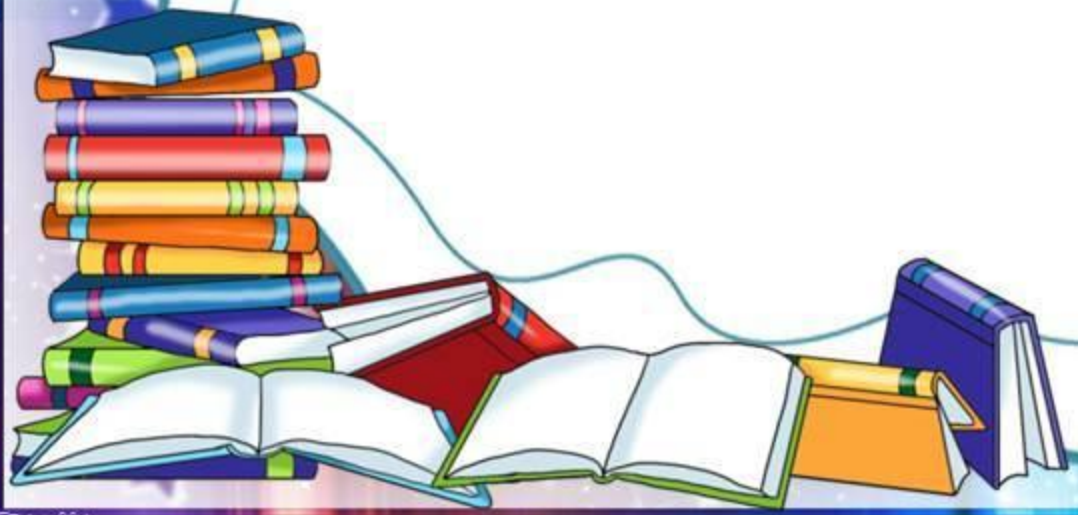

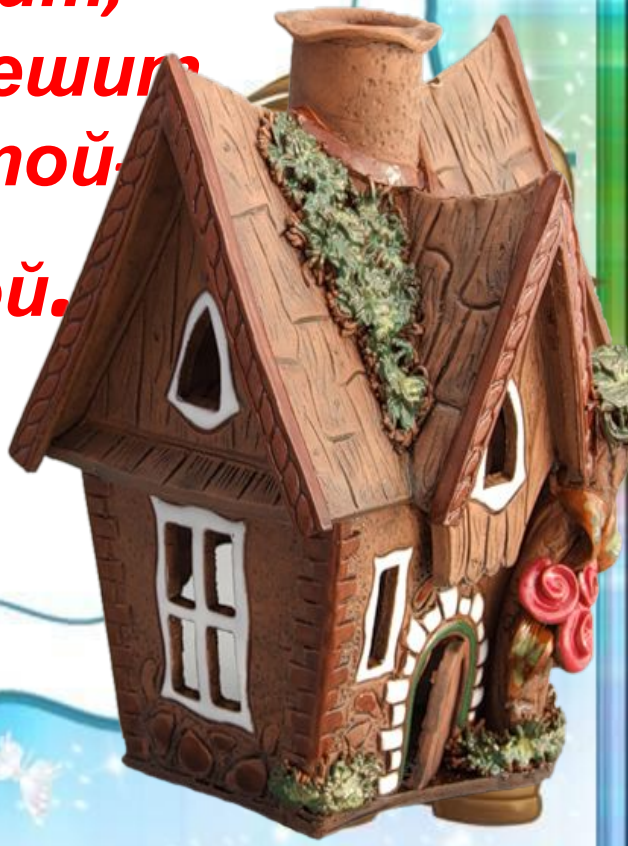

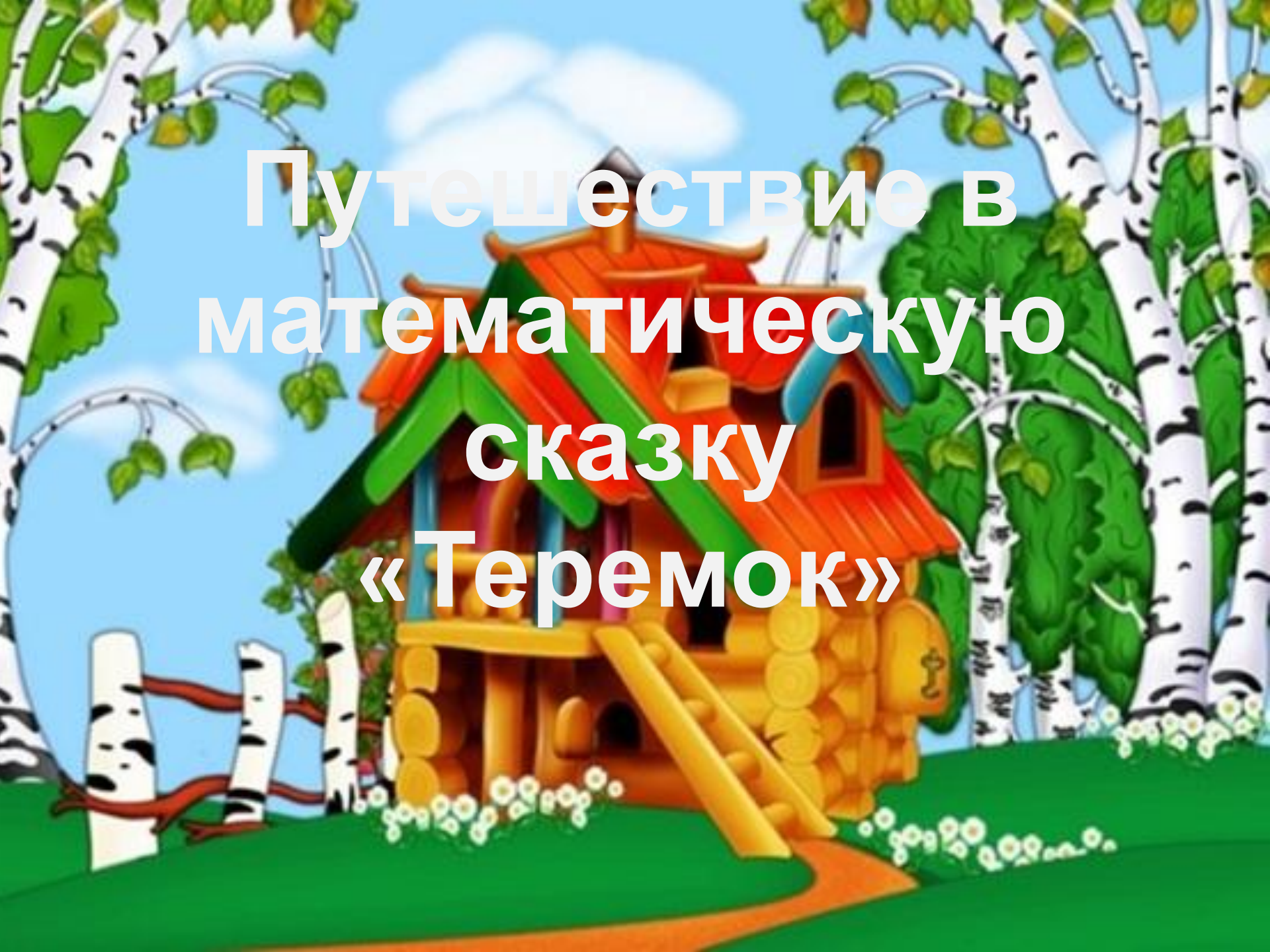

-Стоит в поле теремок,
Он не низок, не высок.
Теремок пустой стоит,
Но кто-то к терему спешит.
Теремок –то непростой-
Не пускает он домой.

Путешествие в математическую сказку «Теремок»

Нарисовать в тетради «Теремок»

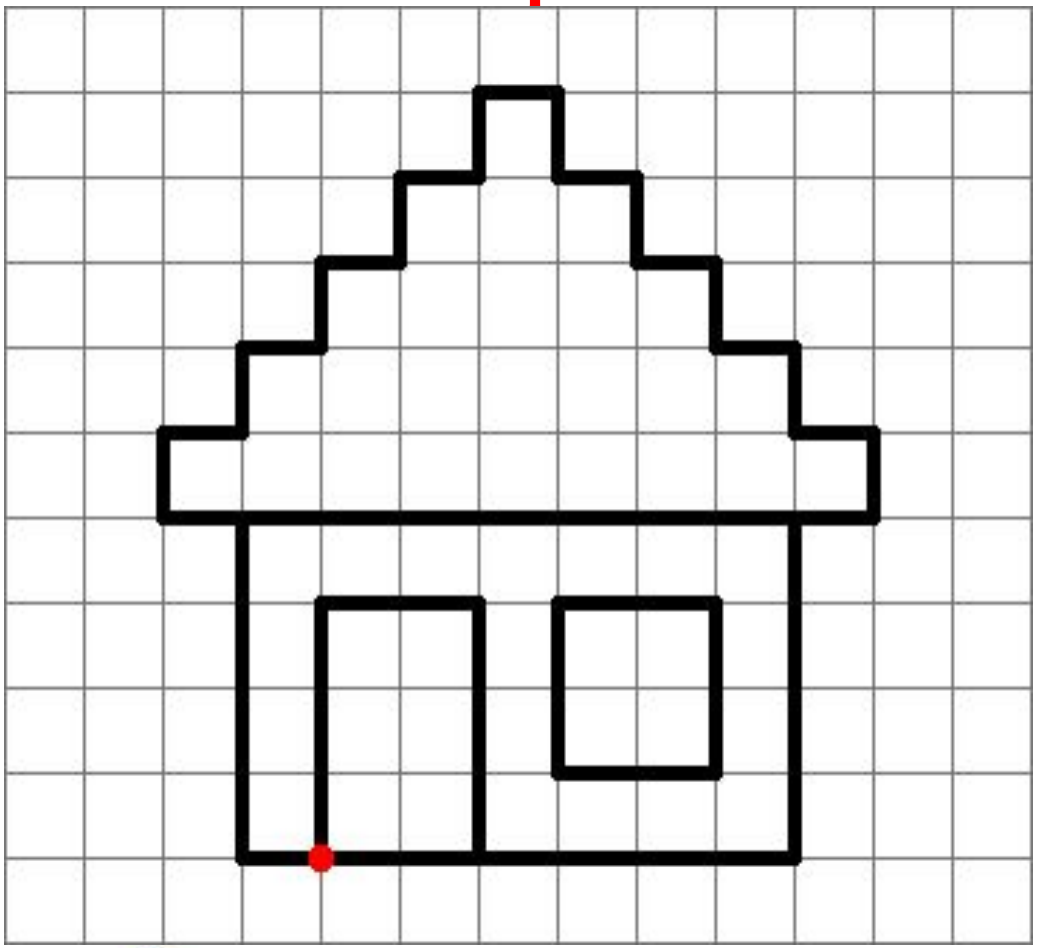

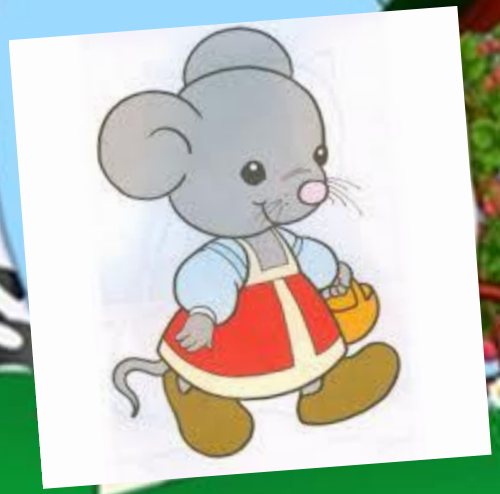

Это маленькая крошка

Рада даже хлебной крошке,

Потому что до темна,

В норке прячется она……

Игра “Лесенка”. (Решить в тетради в 3 столбика)

4 + 2 =

5 + 4 =

4 + 3 =

5 + 5 =

2 + 6 =

3 – 1 =

9 – 8 =

2 – 2 =

10 – 2 =

2 – 1 =

7 + 2 =

3 + 3=

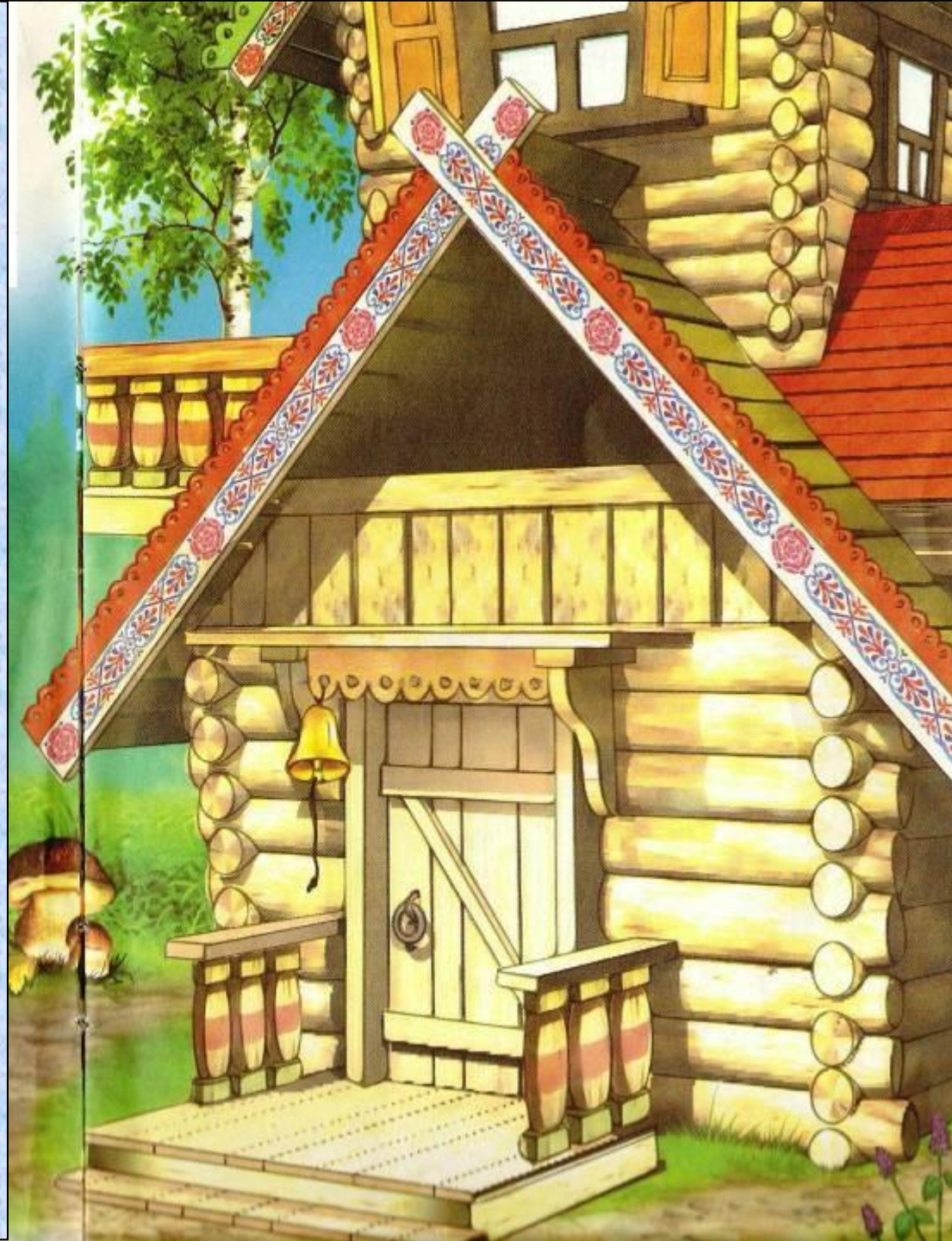

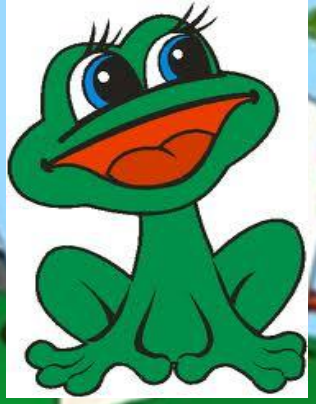

Под травинкой у пруда
Кто-то спрятался –да-да…
Шевелится там трава, слышишь громкое ква-ква.
Если подойду к пруду ,то кого я там найду?.....лягушка

Каллиграфическая минутка написать 2 строки 5 и 1

Напишите числа первого десятка в нужном порядке

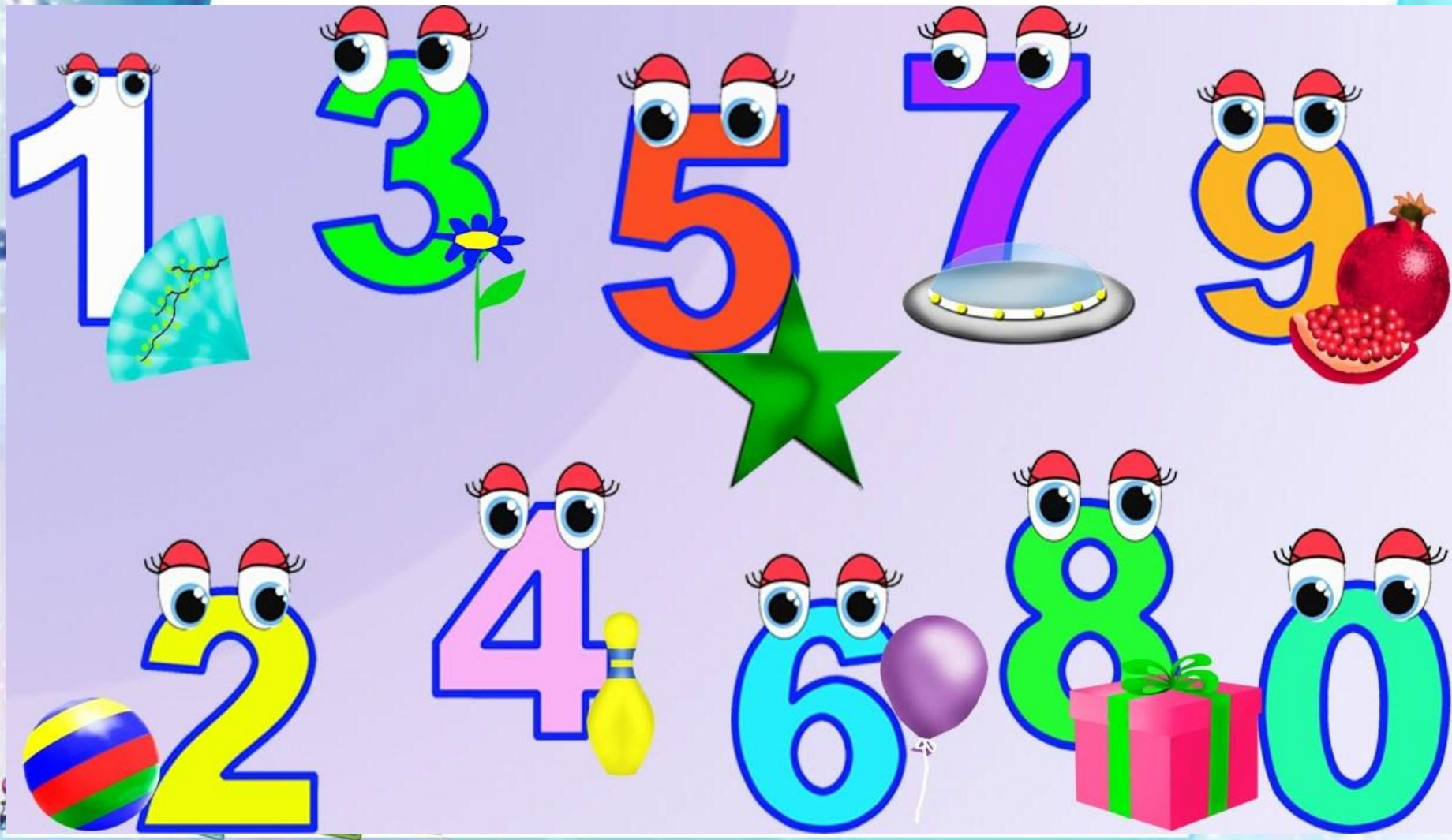

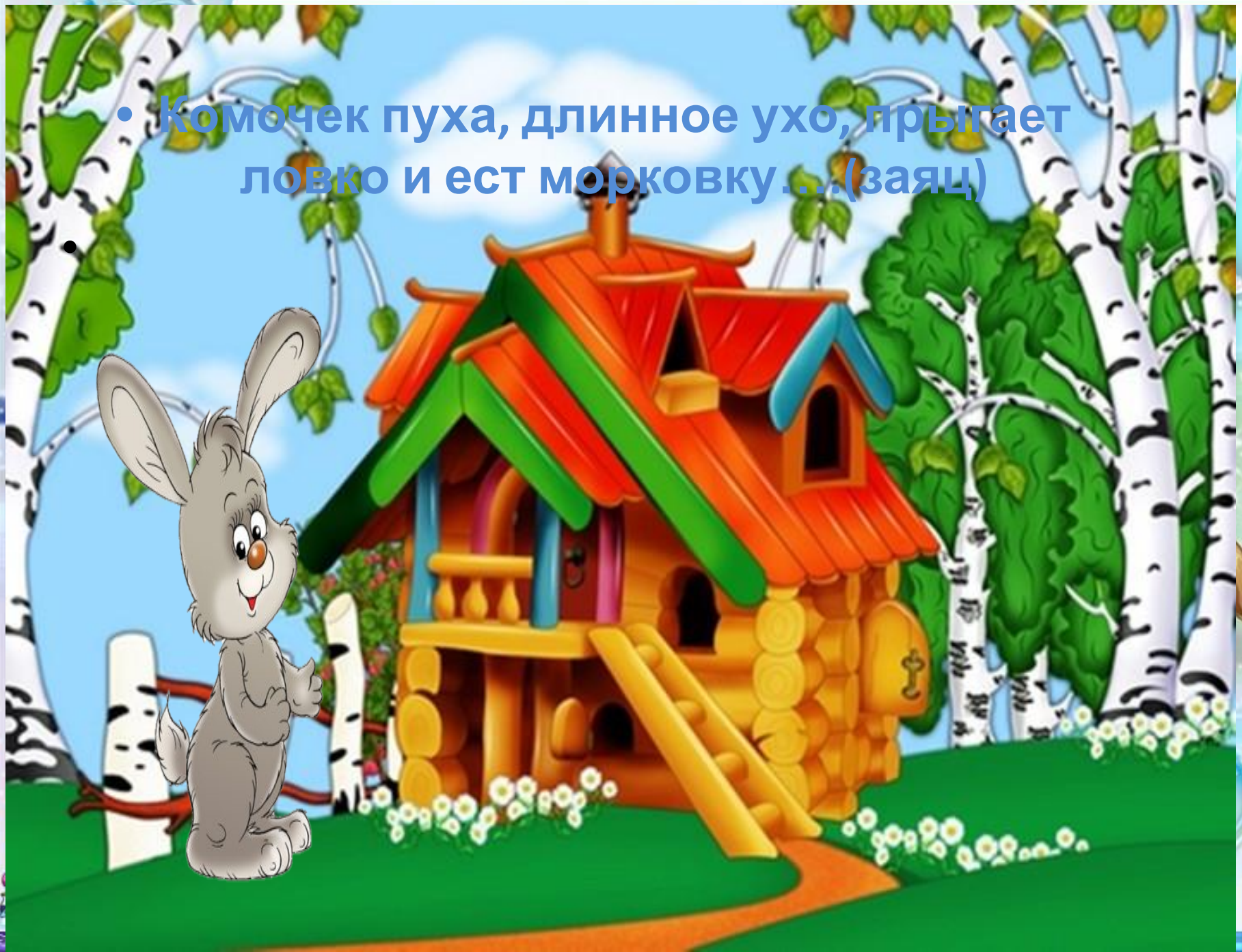

- Комочек пуха, длинное ухо, прыгает ловко и ест морковку…(заяц)
-

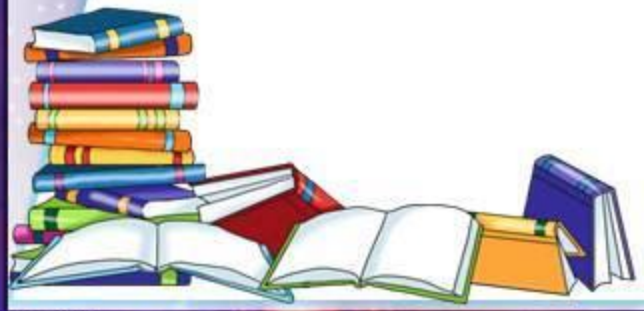

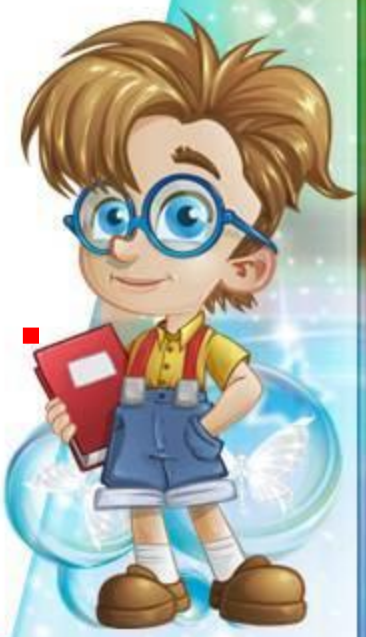

- ***Игра в ассоциации***
- - Что вы представляете, если я называю число…(записать один пример состав числа) **7…**

2…

1…

4… **5…**

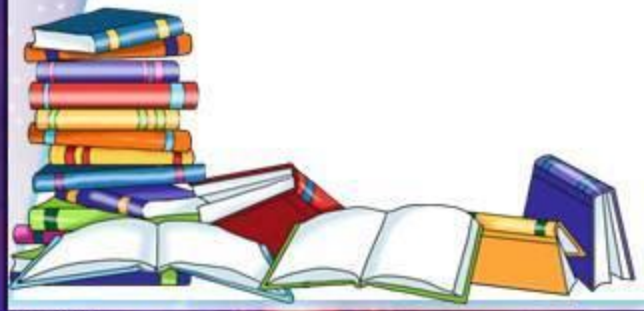

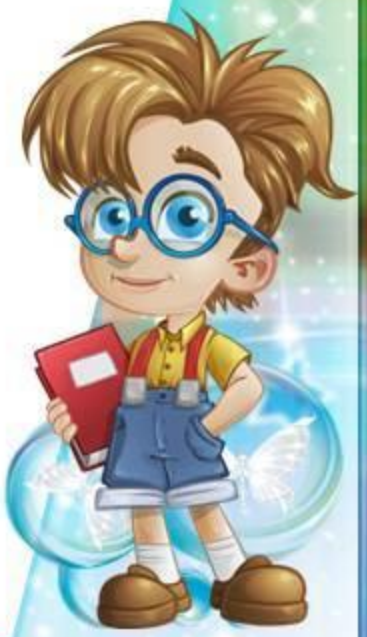

ФИЗМИНУТКА ДЛЯ ГЛАЗ

(следить за цветочком)

Цветик-семицветик

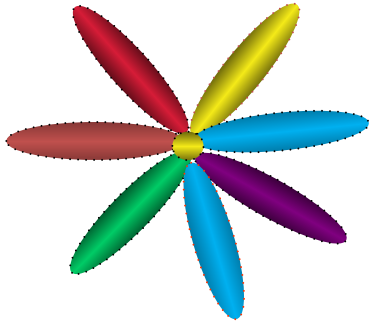

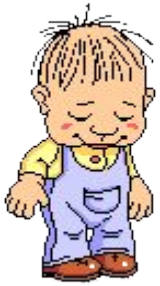

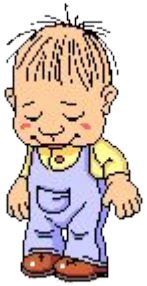

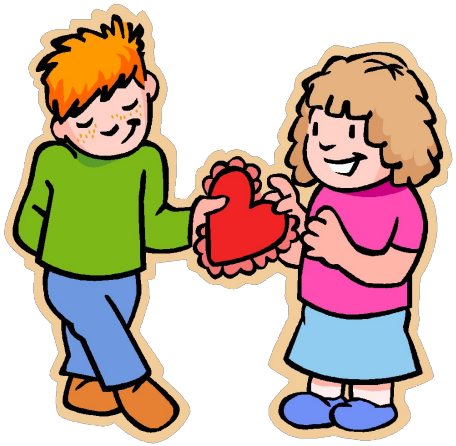

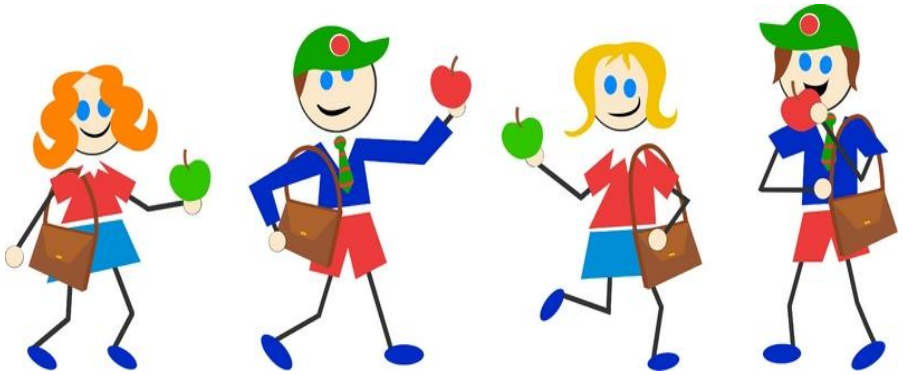

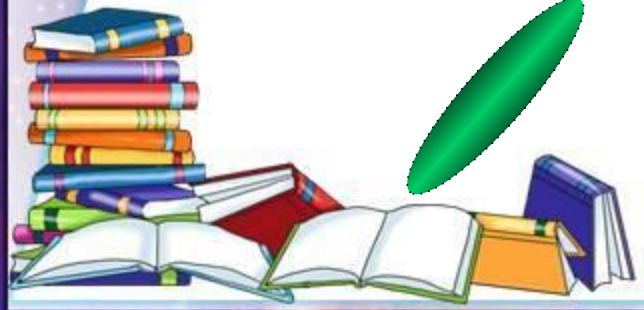

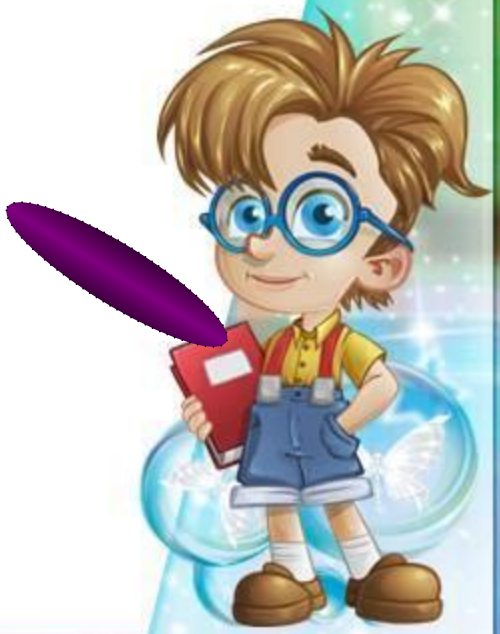

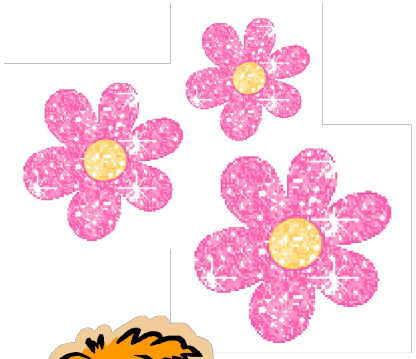

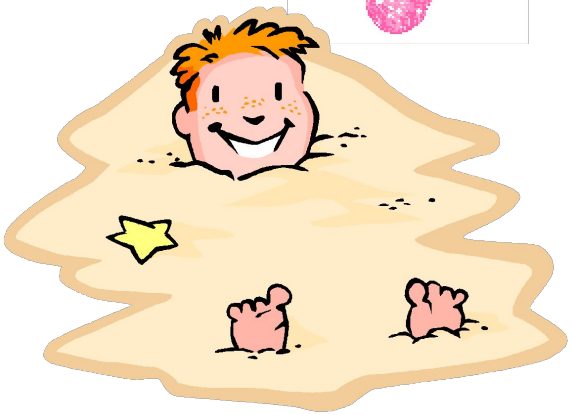

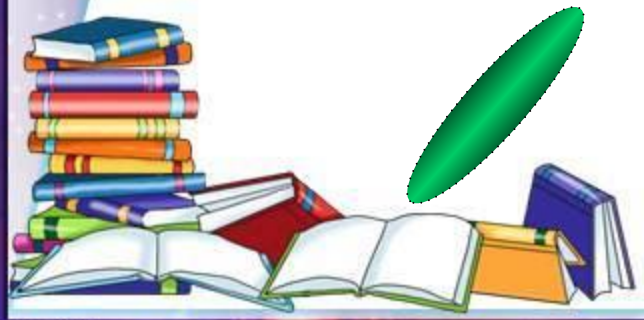

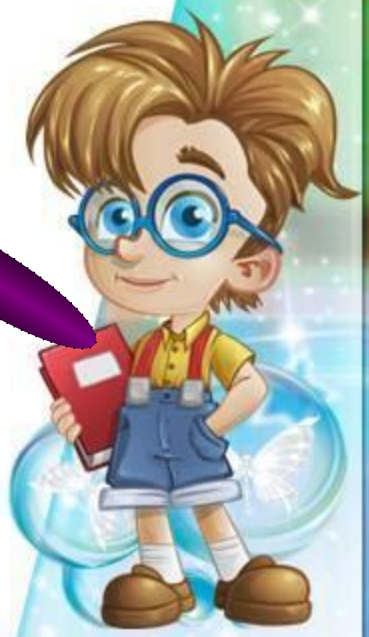

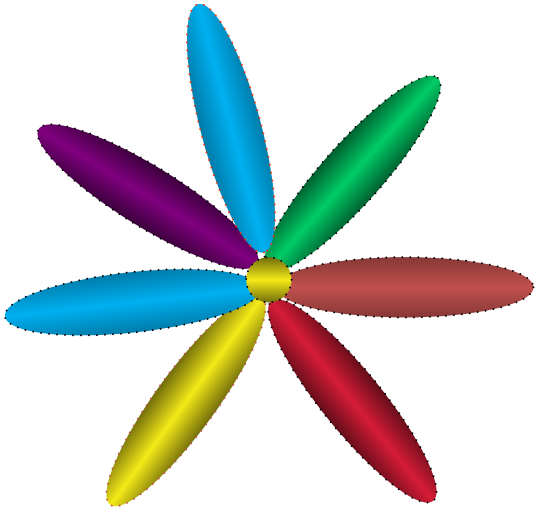

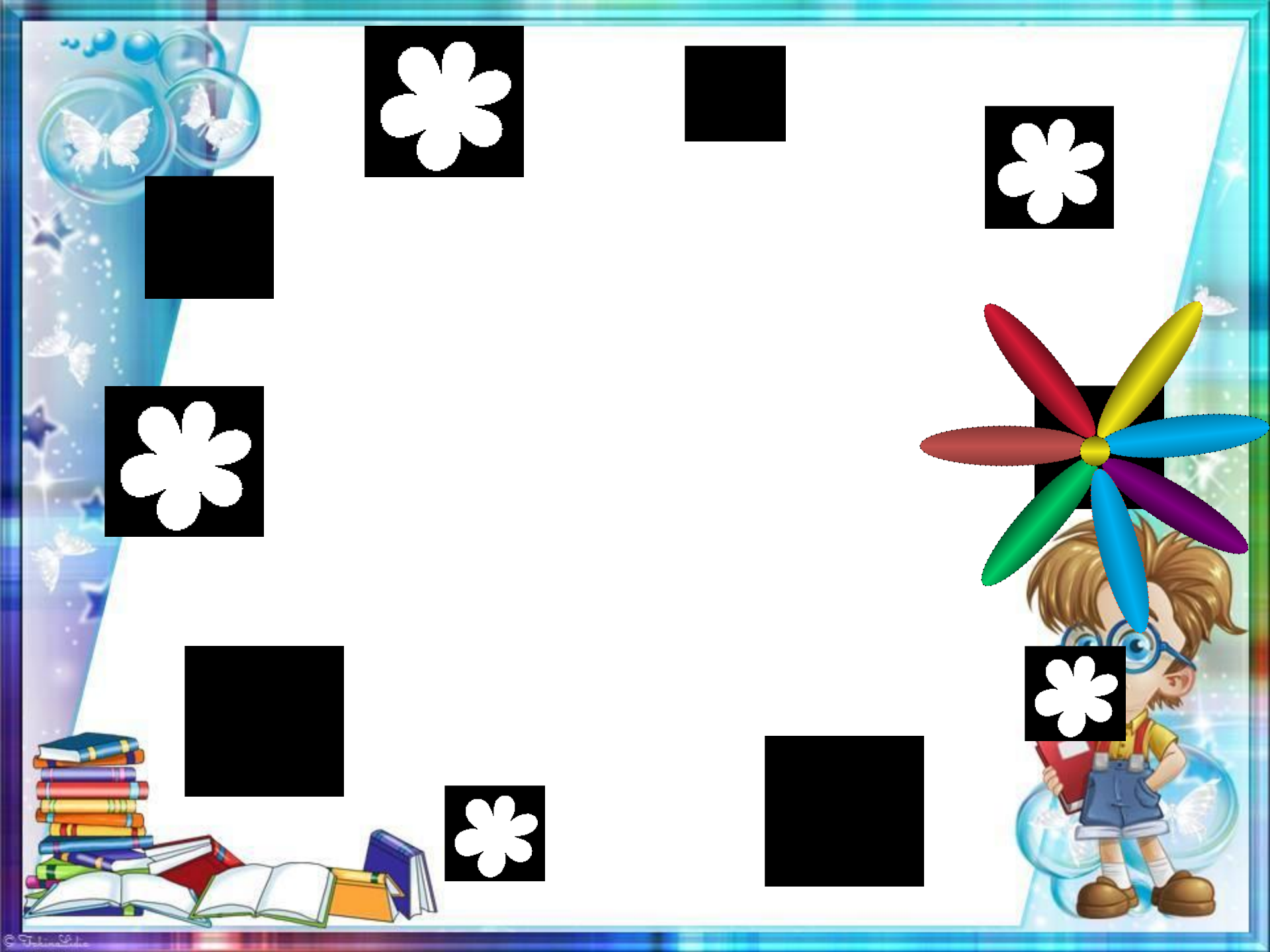

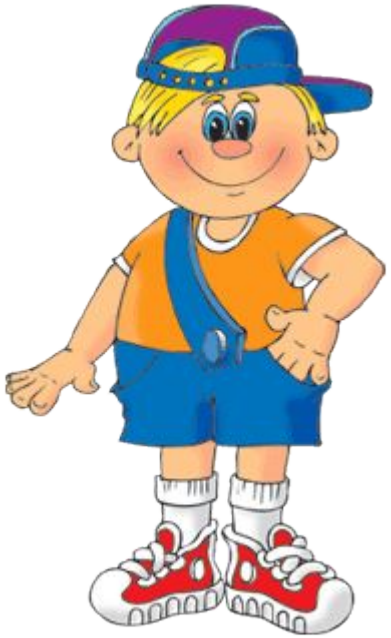

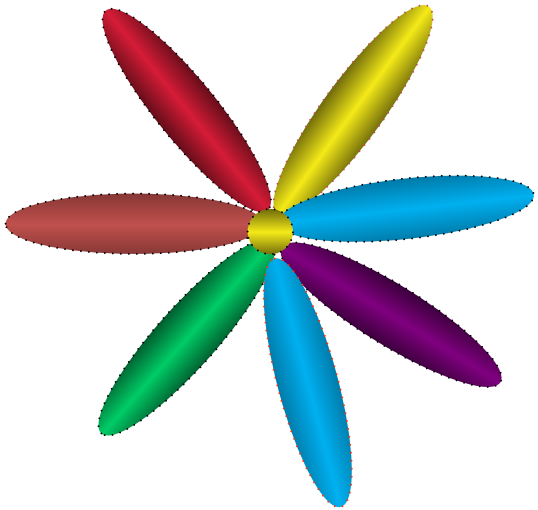

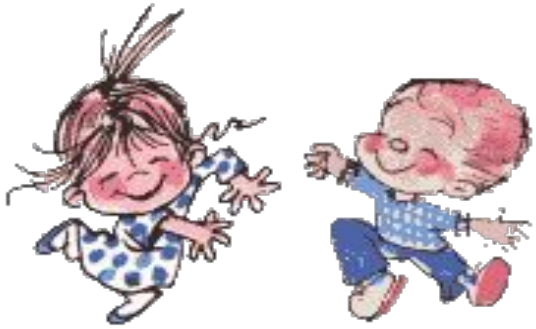

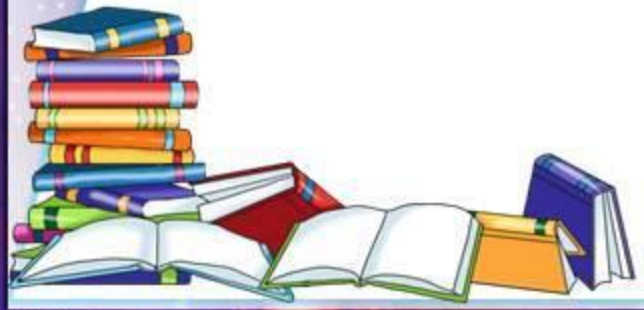

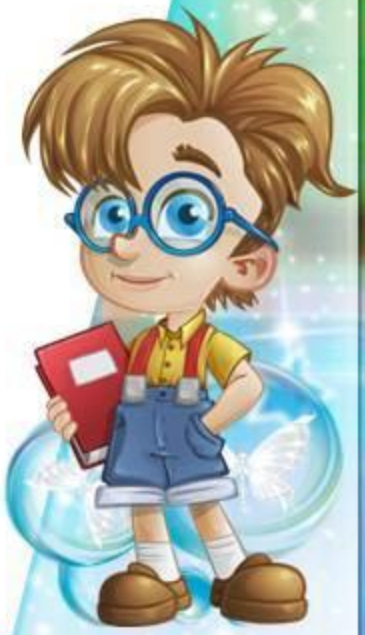

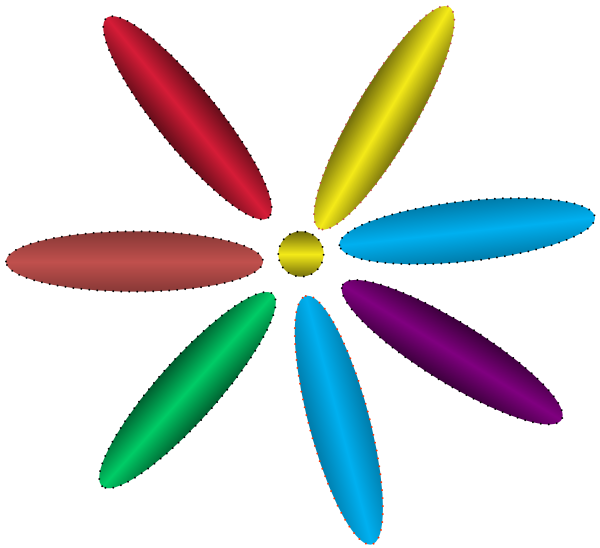

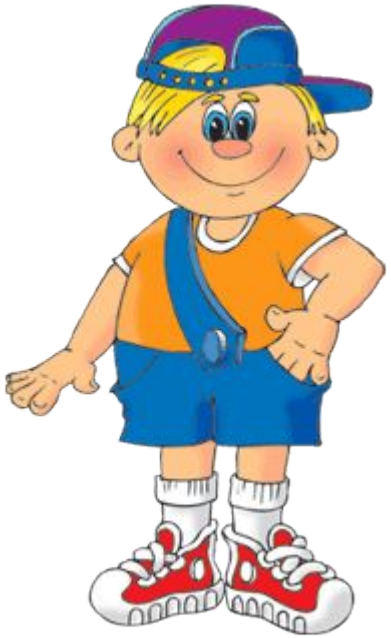

Цветик-семицветик желает:

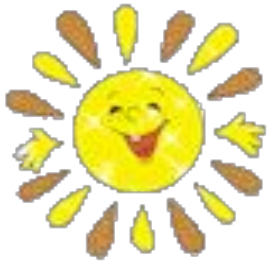

Здоровья

Успехов

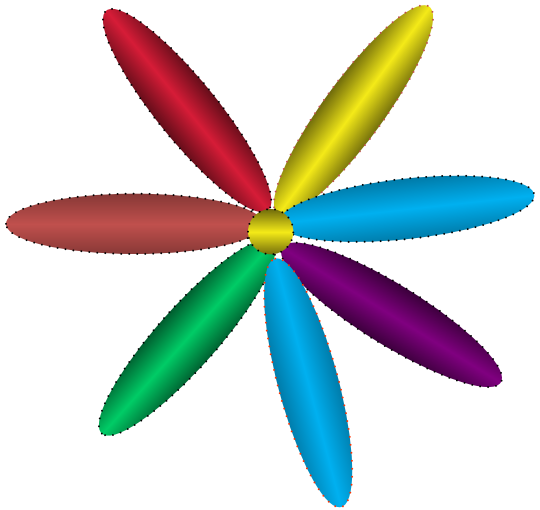

Красоты

Счастья

Друзей

Бодрости

Исполнения желаний

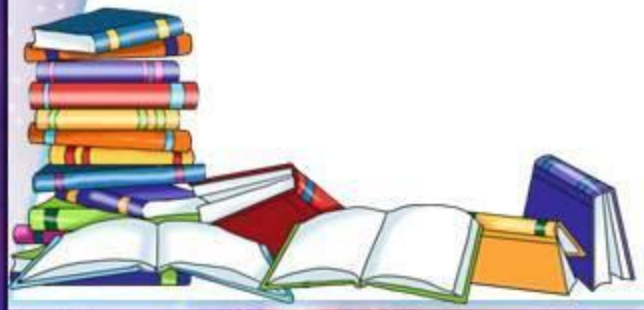

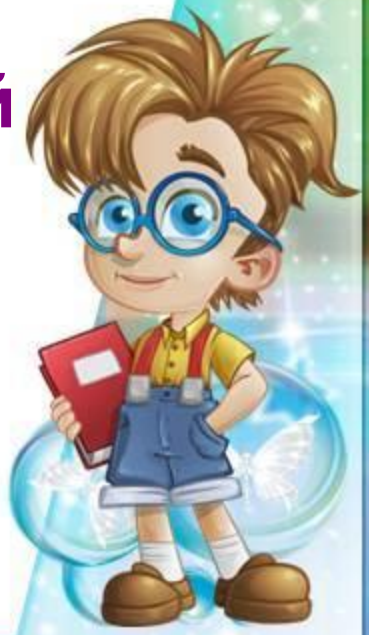

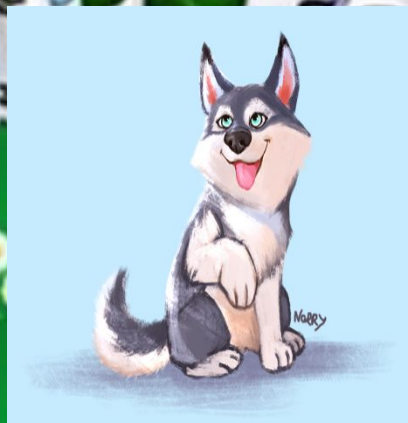

Серый , страшный и зубастый
Произвел переполох.
Все зверята разбежались
Напугал зверят тех …. (волк)

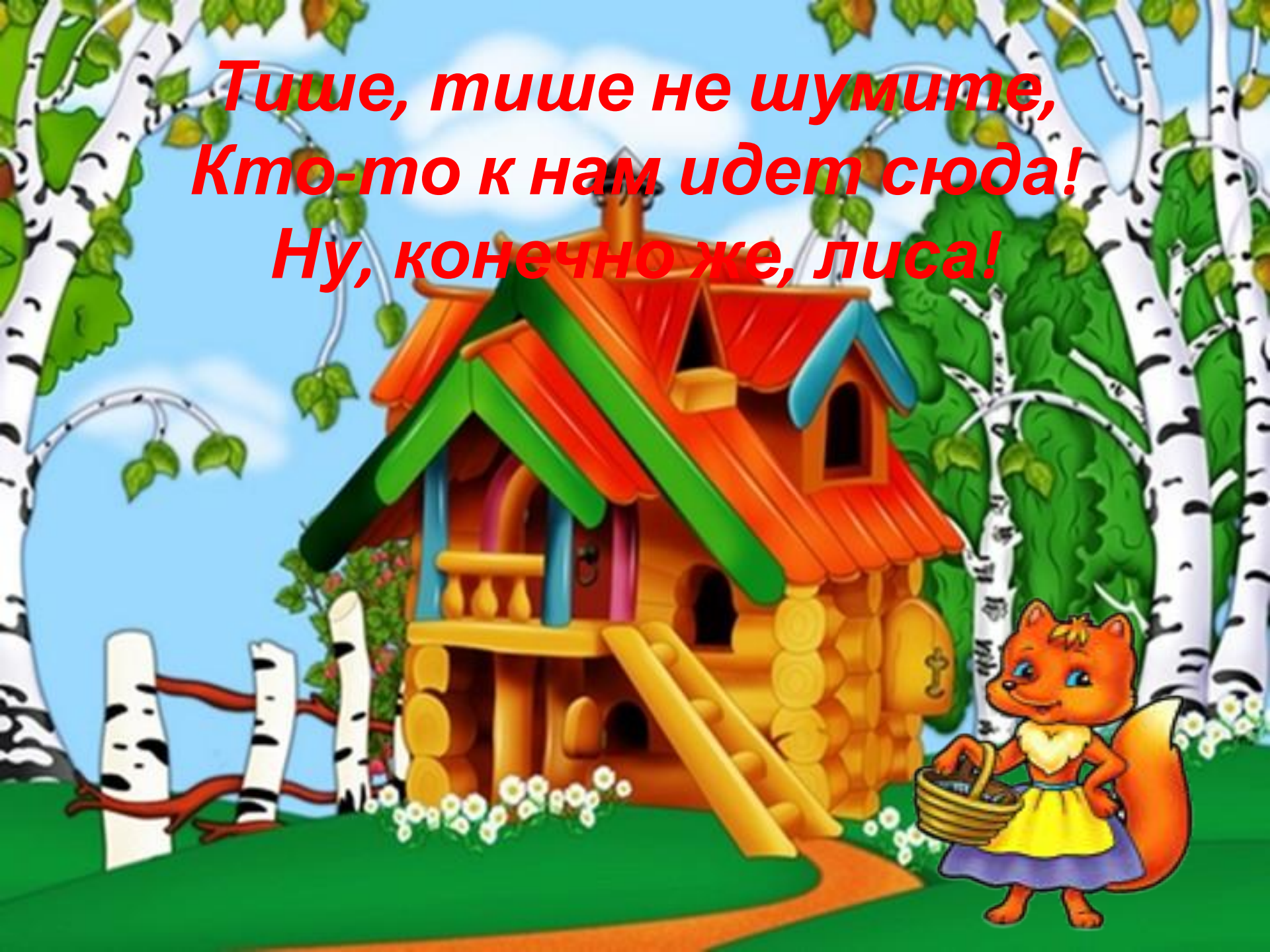

Составь верные равенства и неравенства , используя числа: 7, 2, 3, 4, 5.

Например:

7-4= 3 7-4>2 4+2< 7

5-3=2 5-2>3 3+ 2<7

Тише, тише не шумите,
Кто-то к нам идет сюда!
Ну, конечно же, лиса!

Реши задачу

записать в тетрадь: краткую запись, решение, ответ.

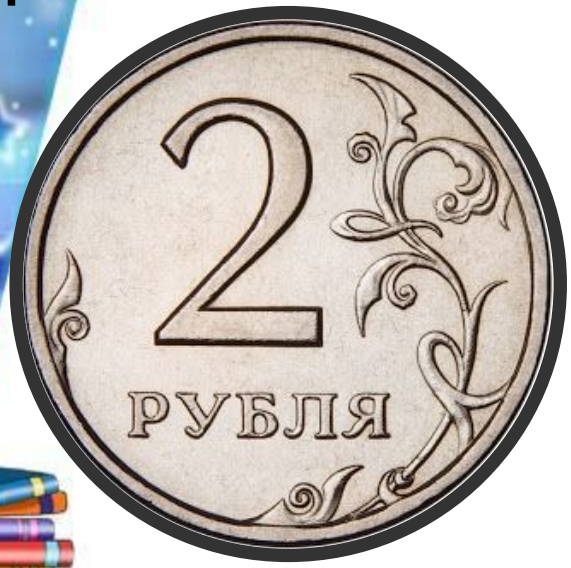

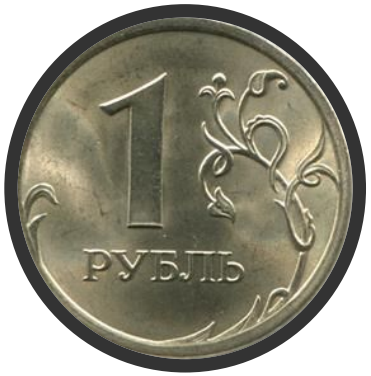

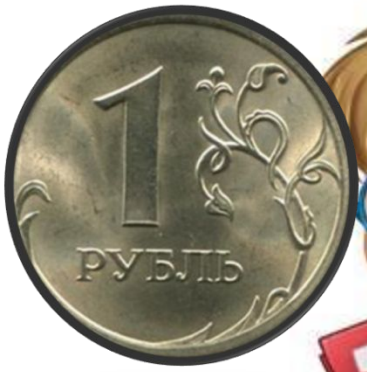

Володе было нужно купить карандаш. Он дал продавцу 10 рублей и получил сдачи три монеты:

Сколько стоил карандаш?

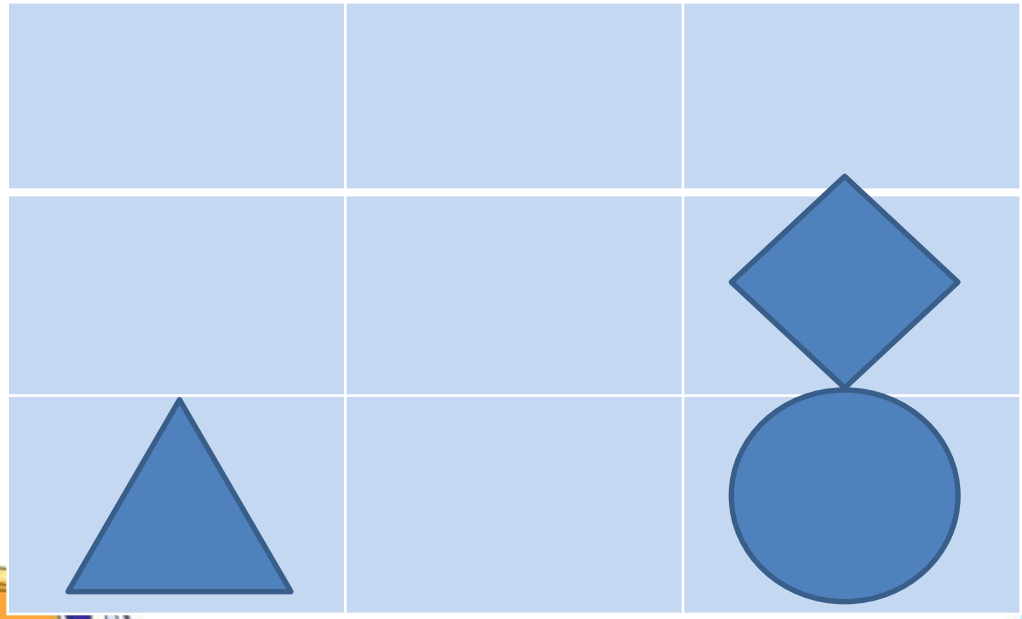

Нарисуй в клетках таблицы квадраты, треугольники и круги так, чтобы ни в одной строке и ни в одном столбце не было двух одинаковых фигур.

Дети самостоятельно выполняют в тетради.

8 +…=10

… - 3 = 2

7 - … =6

9 - …=7

… + 2 = 6

6 -… = 4

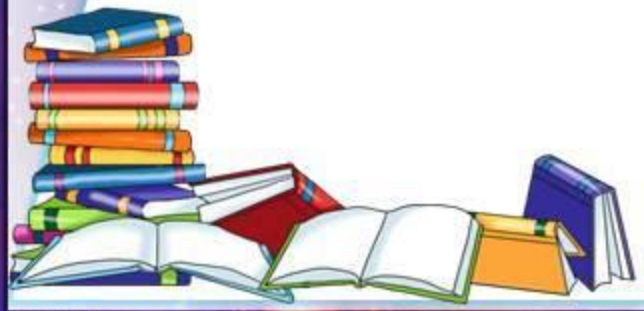

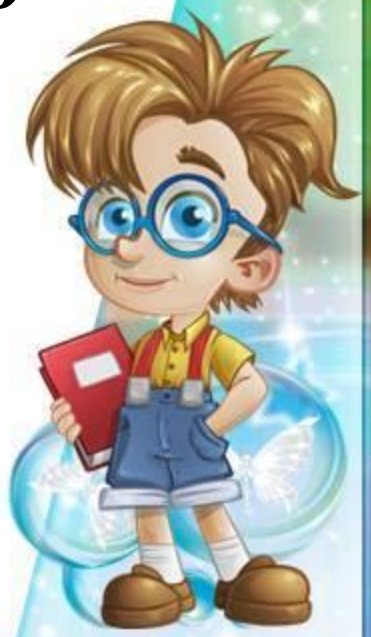

ФИЗМИНУТКА

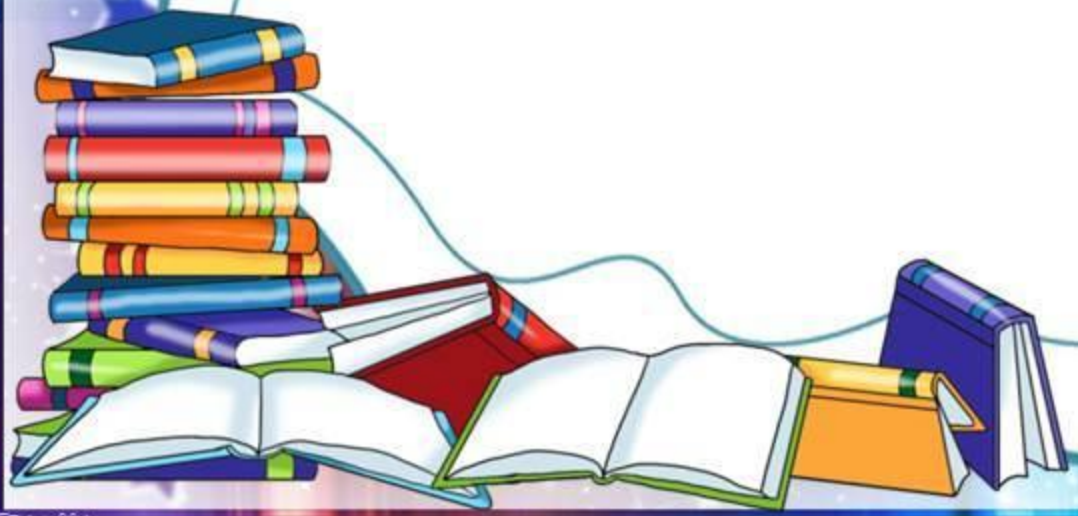

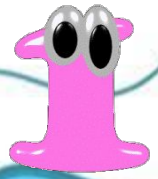

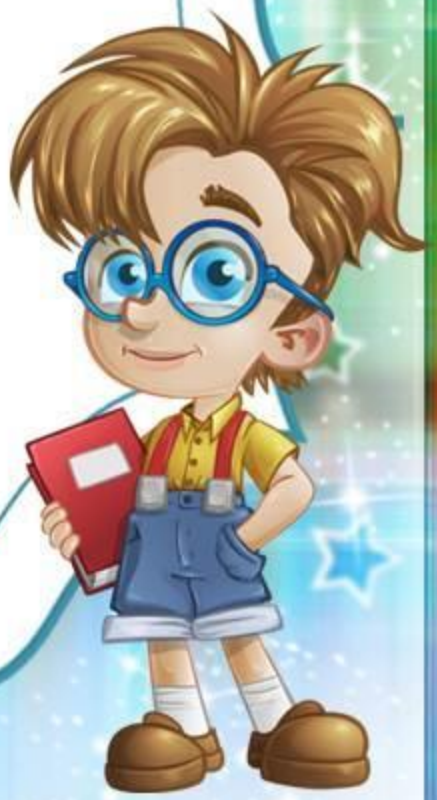

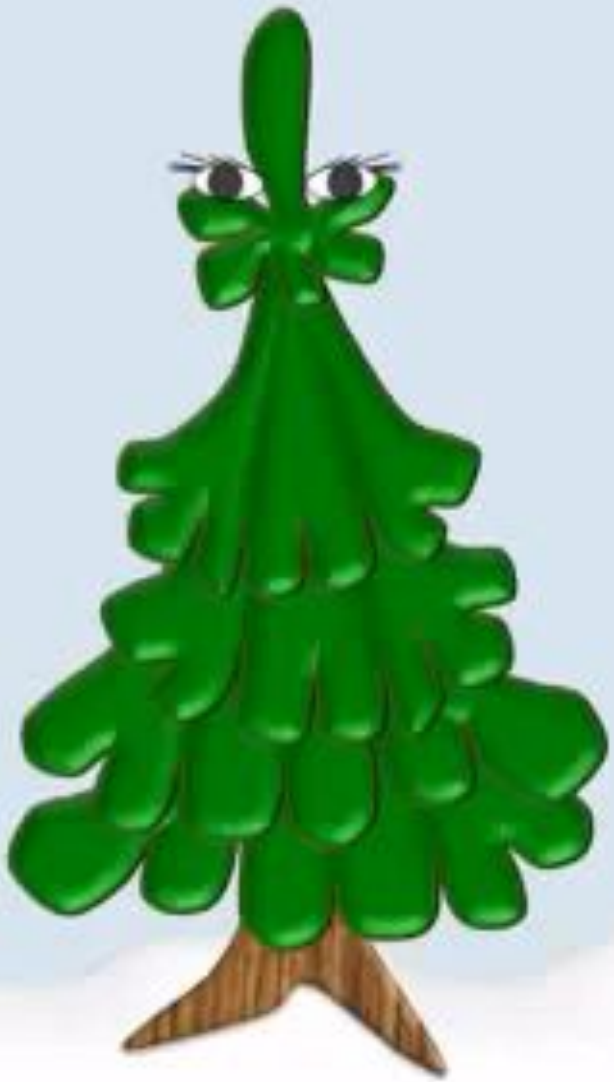

Повторяй движения за ёлочкой

- Кто же по лесу гулял, кто же шишки собирал?
- Это Мишенька устал, на пенёчке задремал.
- На пеньке не нужно спать, в теремочке есть кровать.
- Чтобы в теремок зайти, ты отрезки начерти.

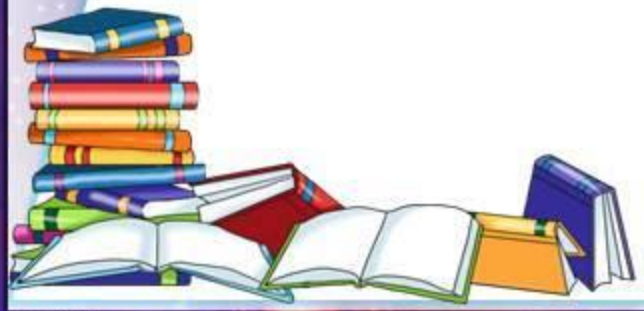

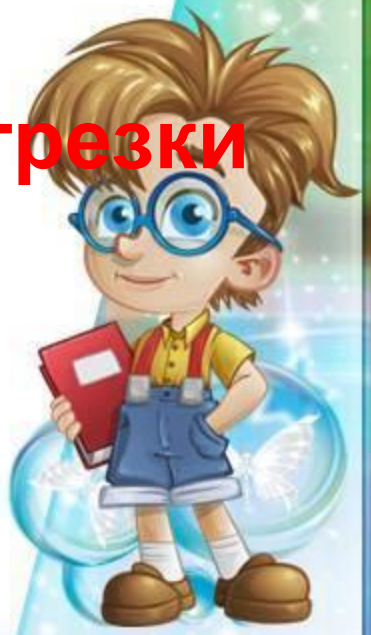

Начерти 2 отрезка:

один длиной 8 см, а другой на 3 см короче.

Сравни их длины, запиши неравенства в тетрадь.

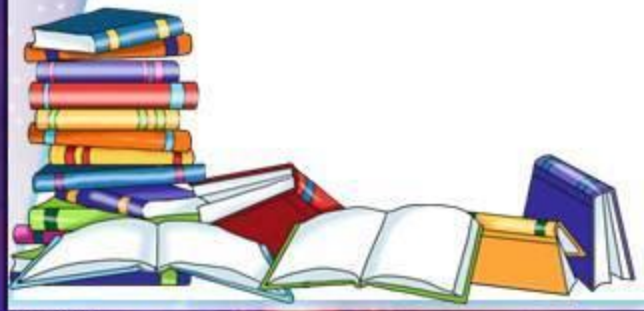

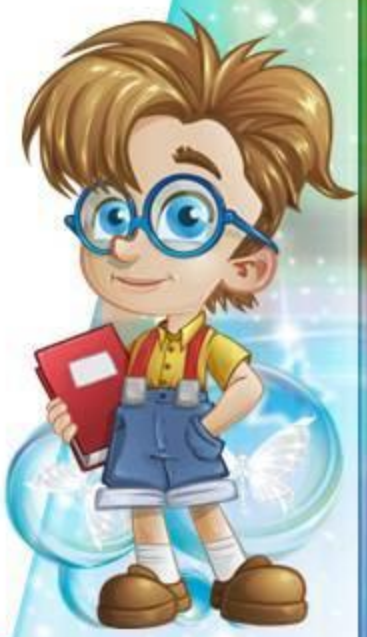

- МОЛОДЦЫ!!!!!!!

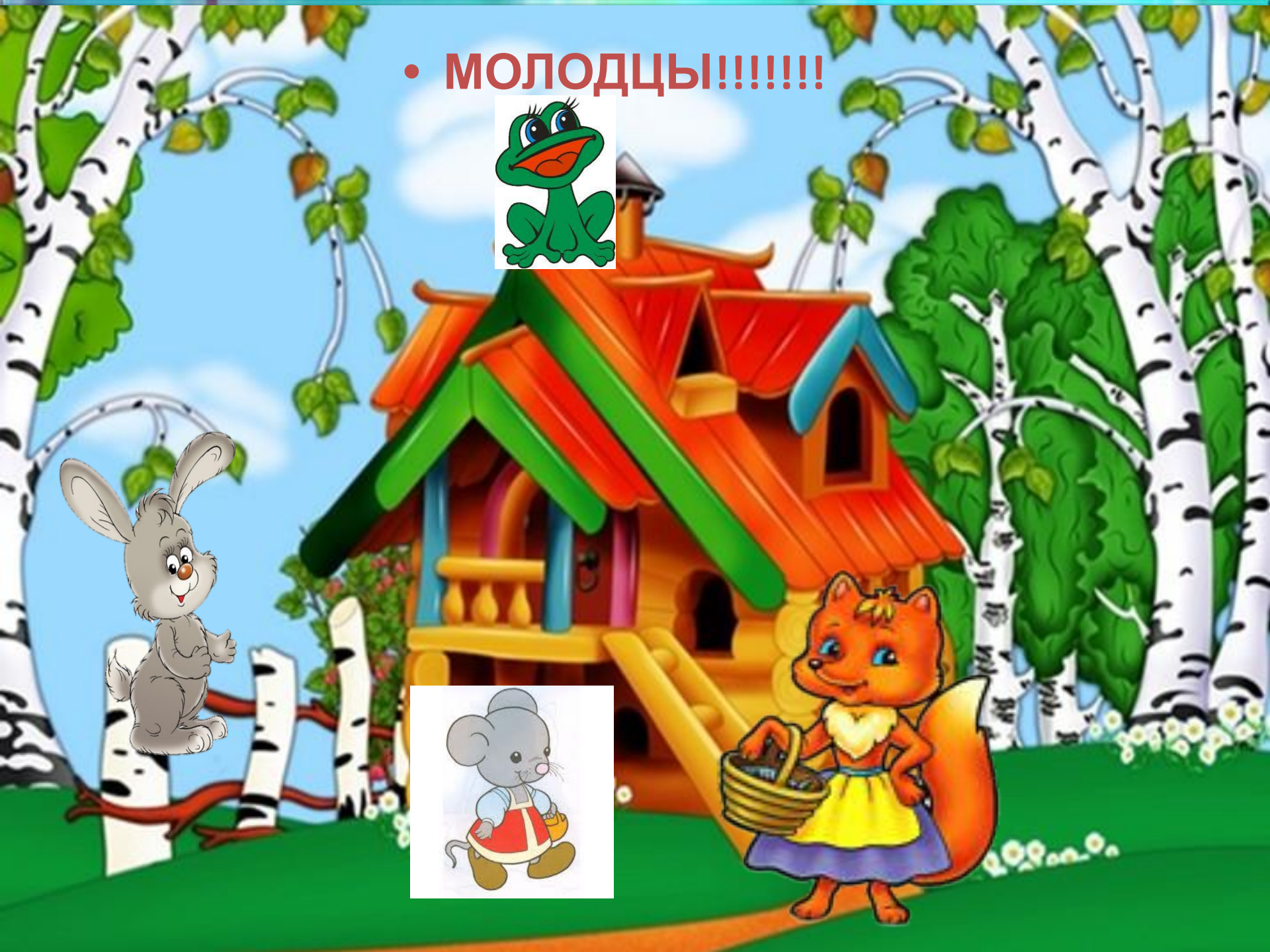