Параллелограмм

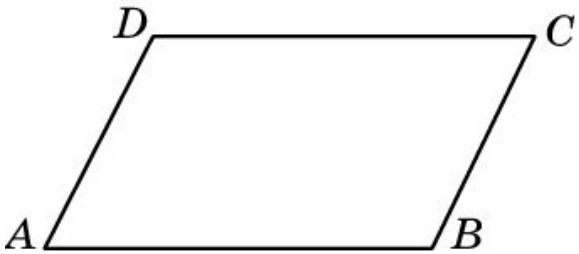

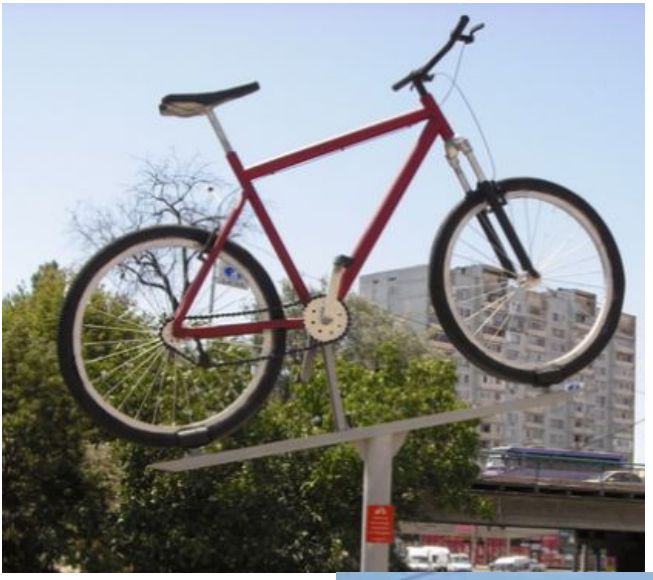

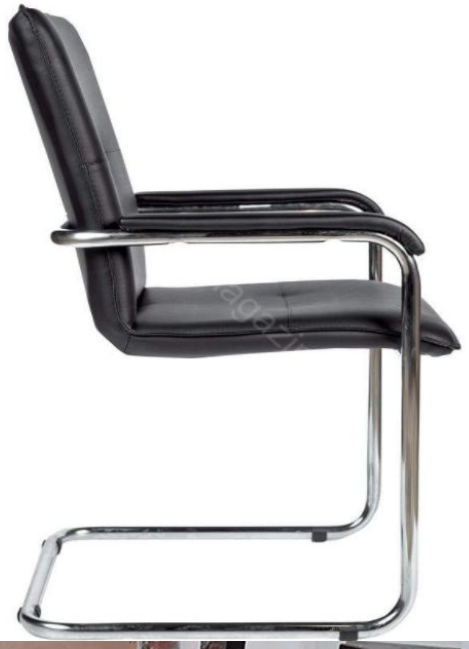

Параллелограммом называется четырехугольник, у которого противоположные стороны попарно параллельны.

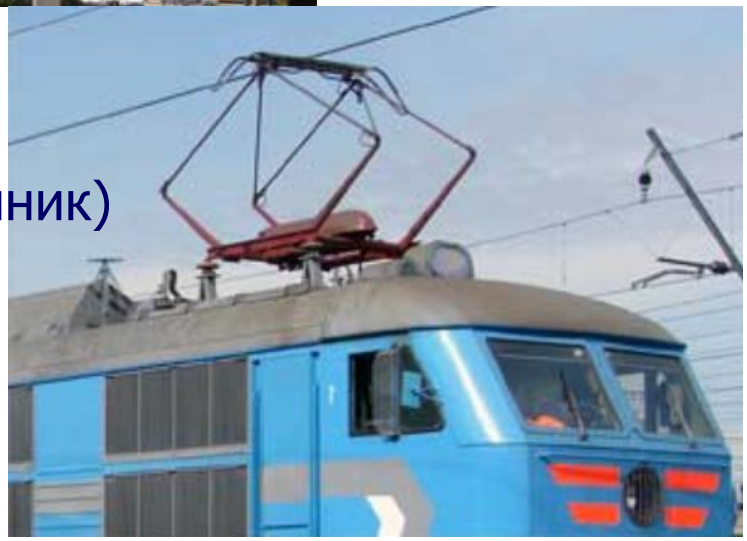

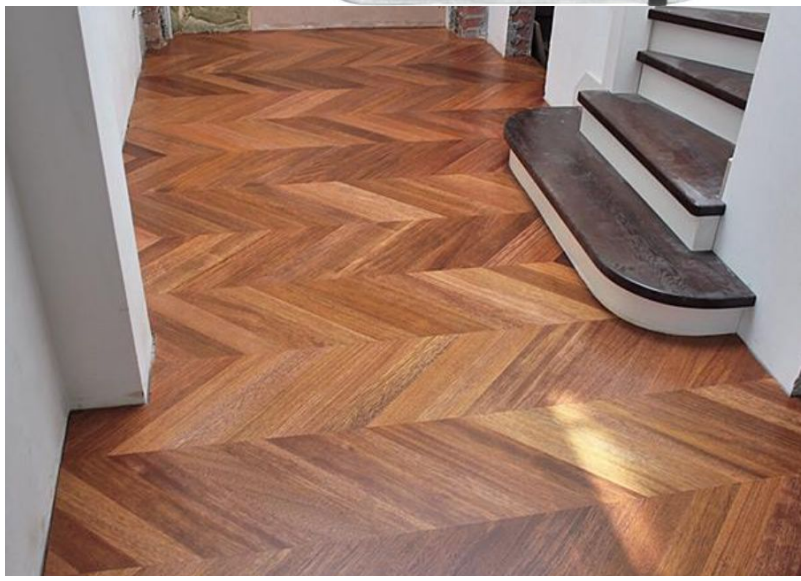

пантограф
(токоприёмник)

Кальцит

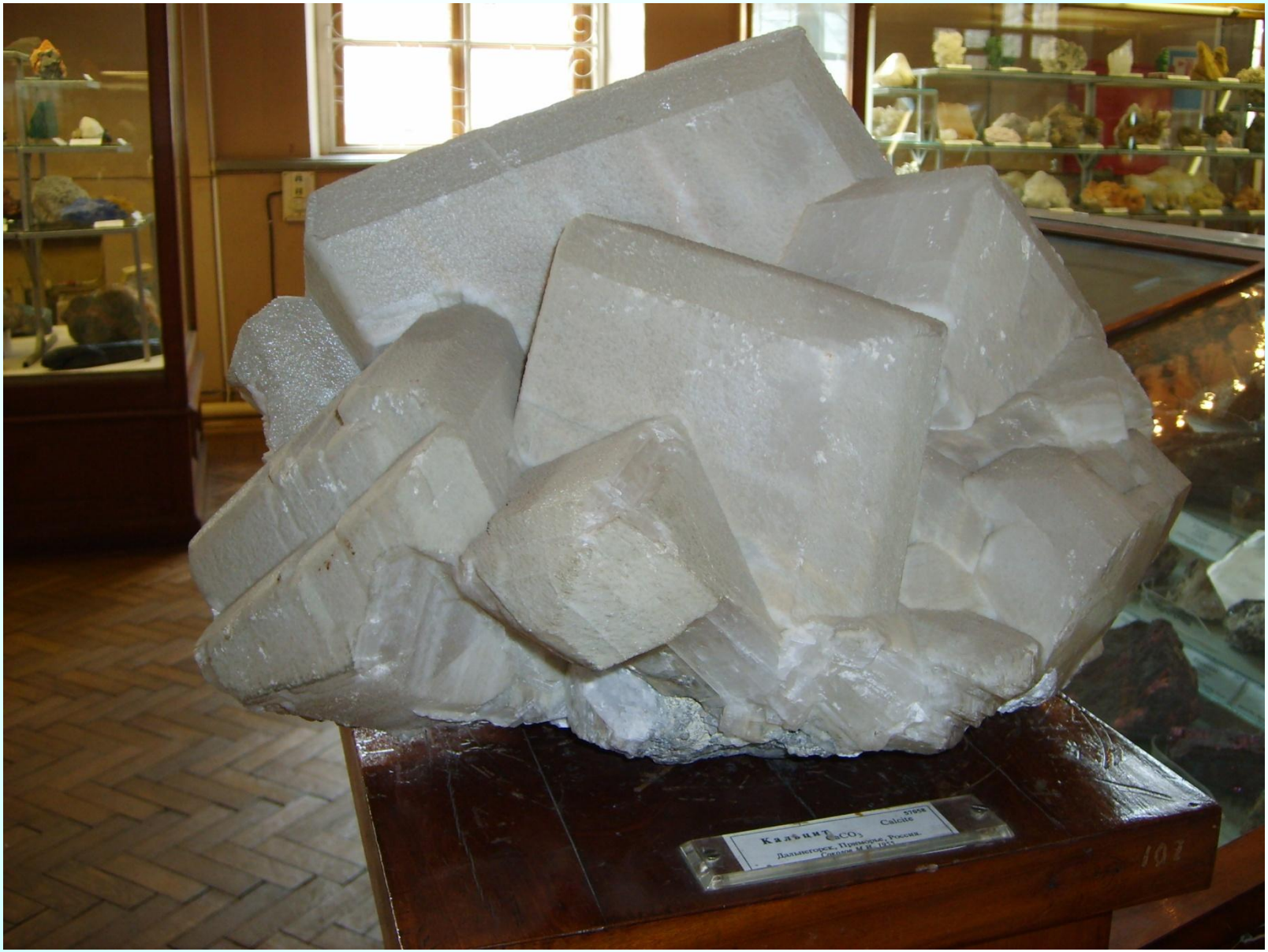

Упражнение 1

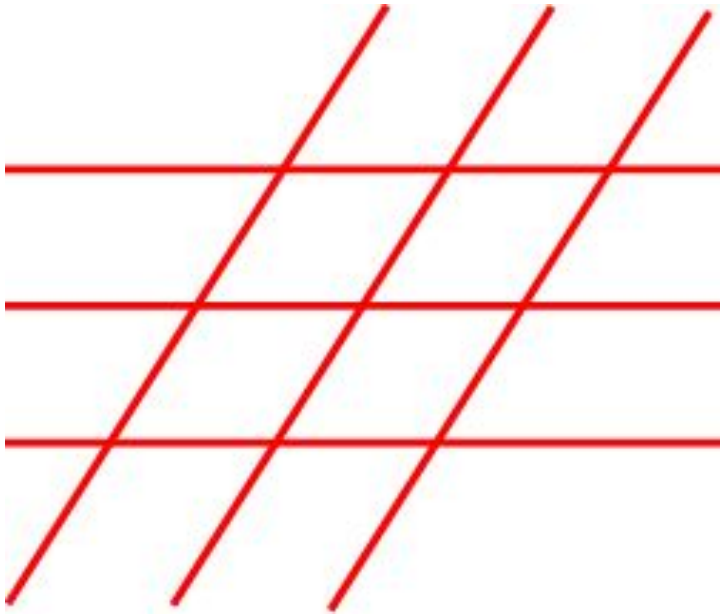

Три параллельные прямые пересечены тремя параллельными прямыми. Сколько при этом получилось параллелограммов?

Ответ: 9.

Упражнение 2

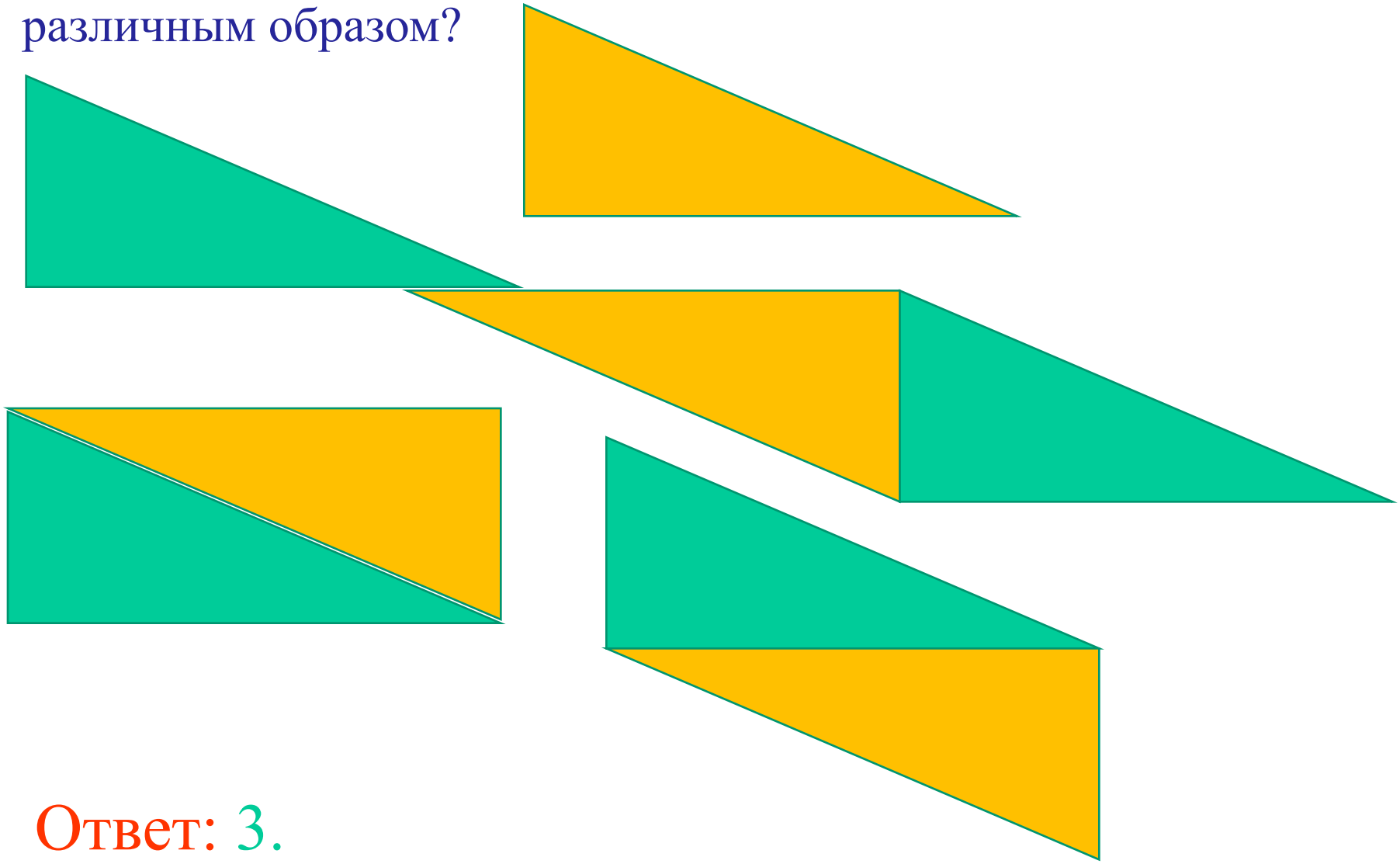

Сколько различных параллелограммов можно получить из двух равных треугольников, прикладывая их друг к другу различным образом?

Ответ: 3.

Упражнение 3

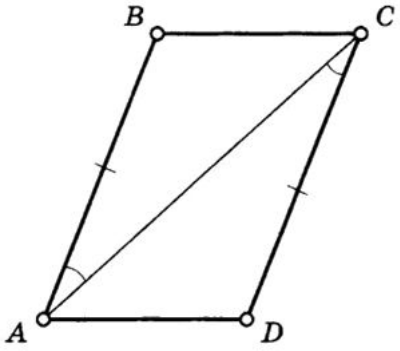

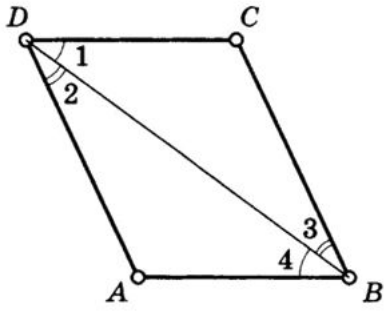

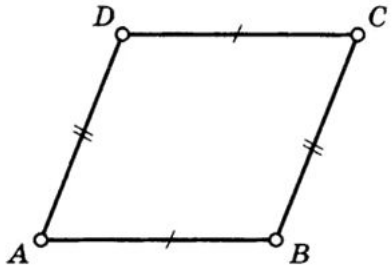

Докажите, что $ABCD$ — параллелограмм.