«Школа России»
1 класс

Урок 19

Ломаная линия.

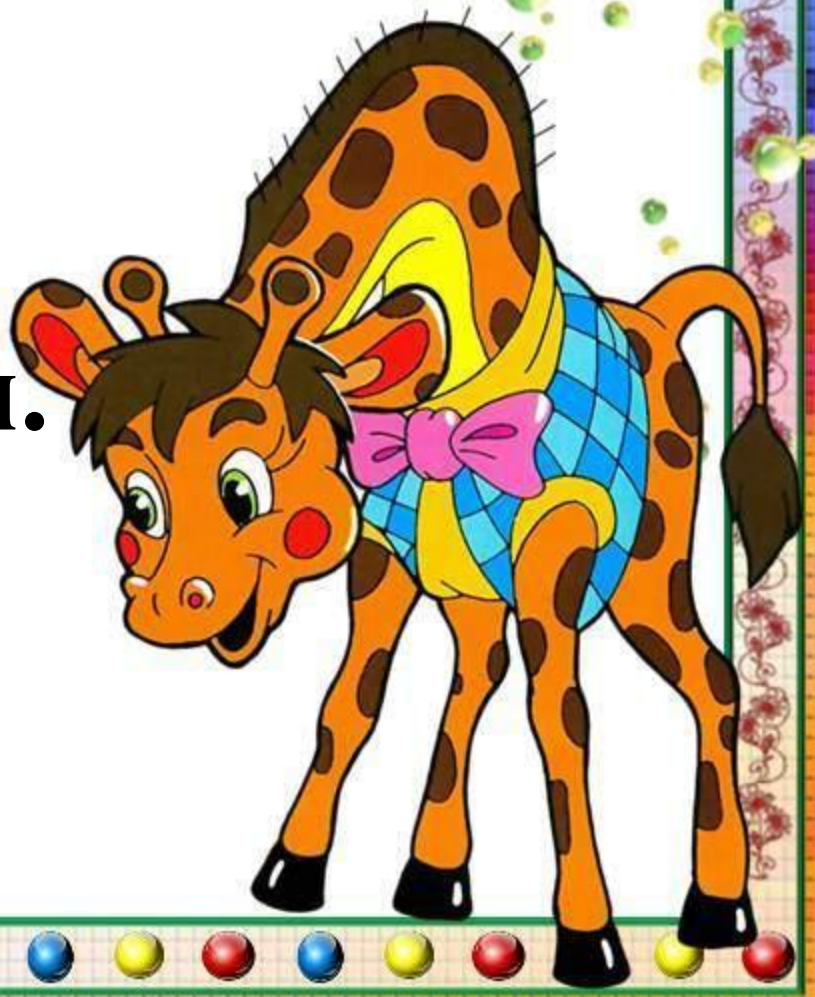

Считаем устно

Увеличить 2 на 1 3

Уменьшить 3 на 1 2

Повторите число 2 два раза 4

Увеличить 4 на 1 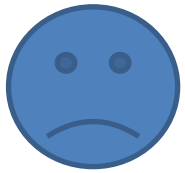 5

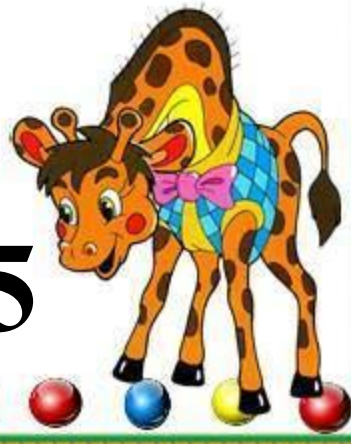

К задуманному числу 2 прибавили 3 и получили 5

Работа по учебнику стр. 42

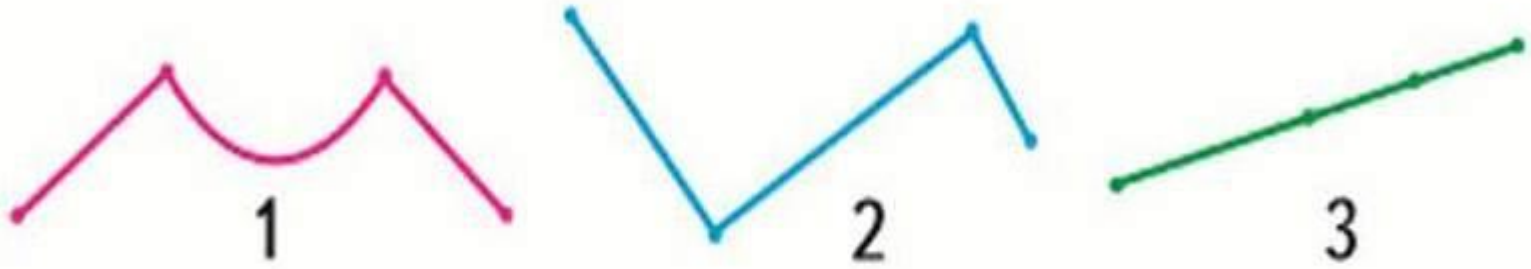

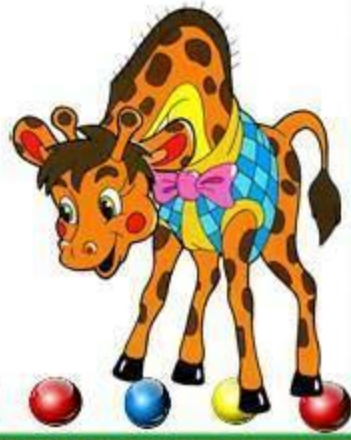

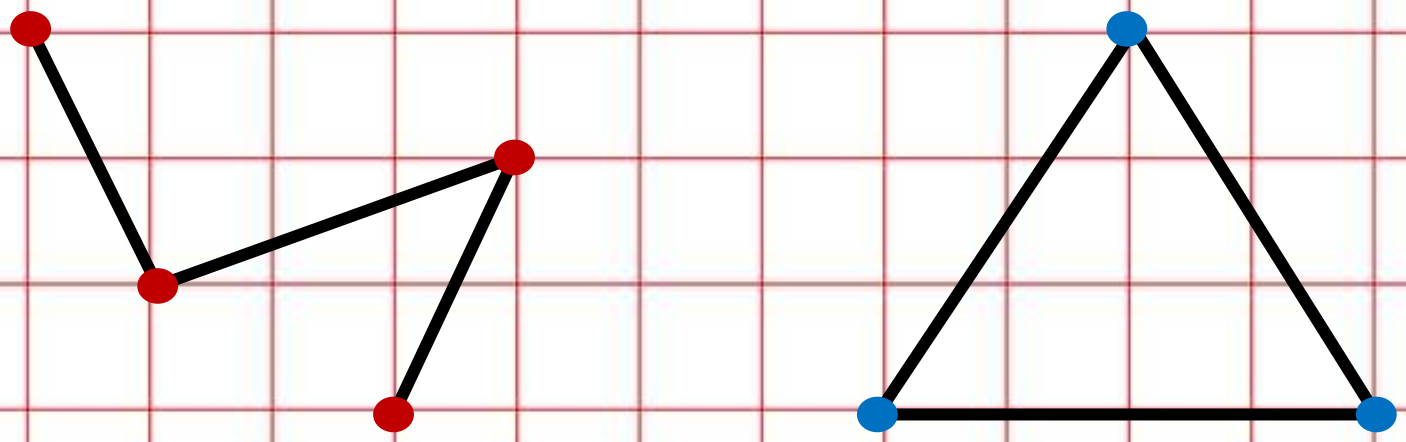

Начерти в тетради ломаную из трёх звеньев. Сколько у неё вершин? Начерти ломаную из трёх звеньев с тремя вершинами. Какая фигура получилась?

© TakinaLidia

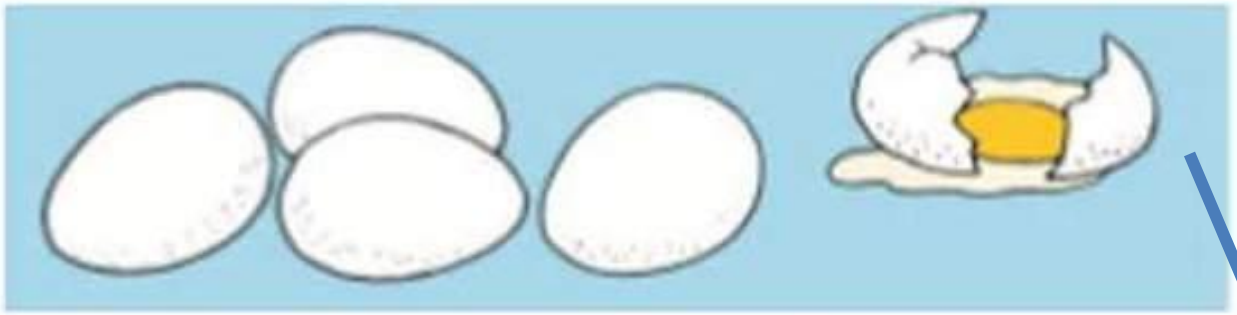

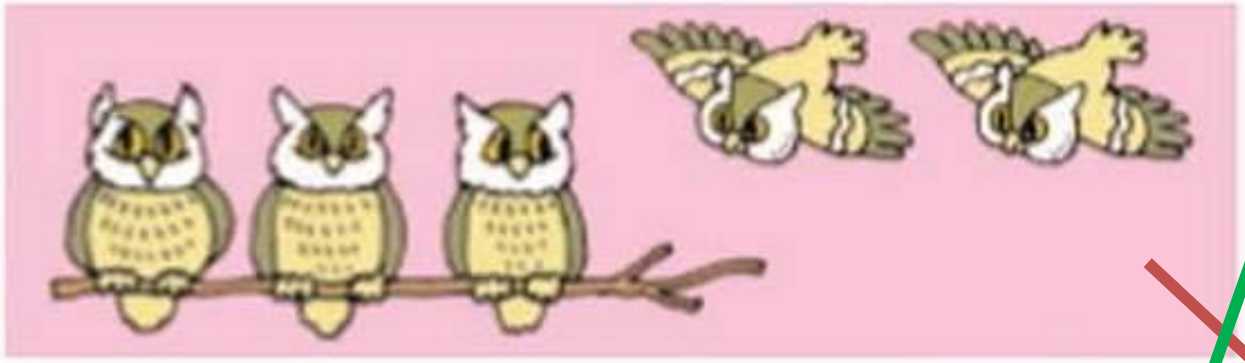

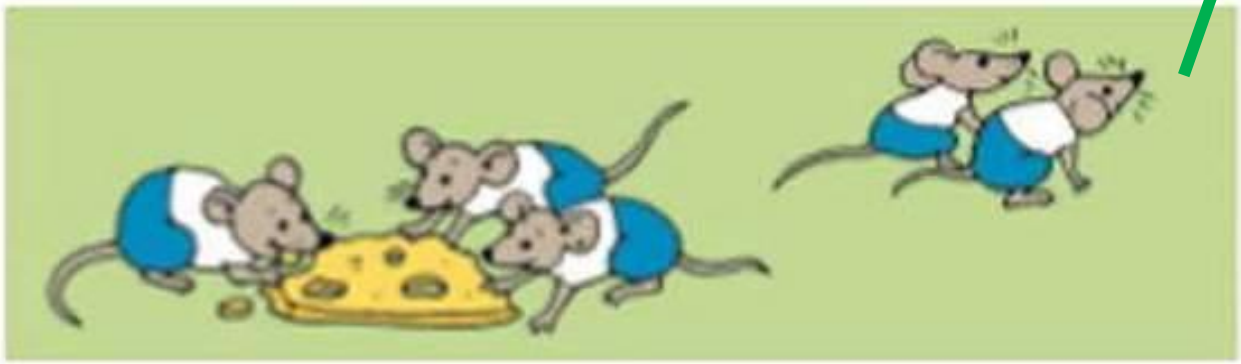

Выбери для каждого рисунка подходящую запись.

$5 - 2 = 3$

$4 + 1 = 5$

$5 - 1 = 4$

$3 + 2 = 5$

© FotoLia

Работа по учебнику стр. 43

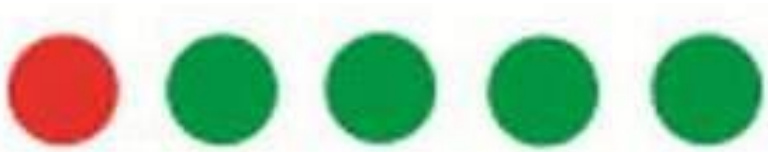

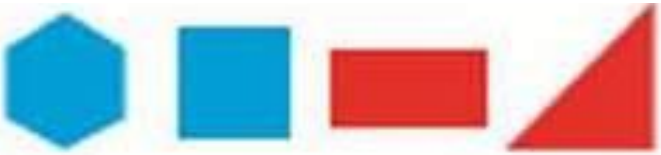

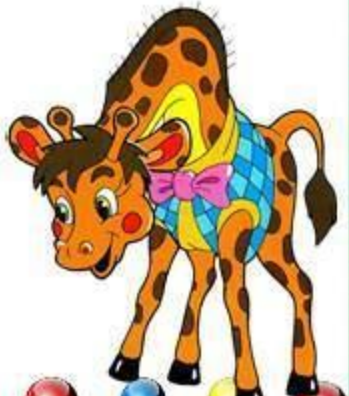

5 − 1 = □

5 − 4 = □

□ + □ = 4

□ − □ = □

Стр. 43

Спиши и вычисли

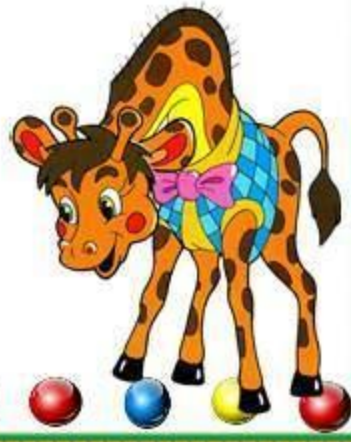

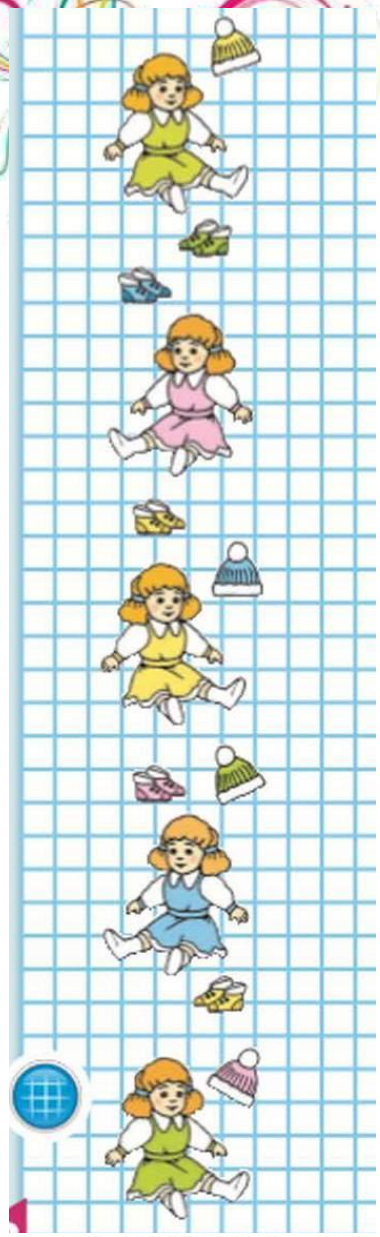

2 + 1 = 3	2 + 2 = 4	4 + 1 = 5
1 + 2 = 3	3 + 1 = 4	3 + 2 = 5

Стр. 43

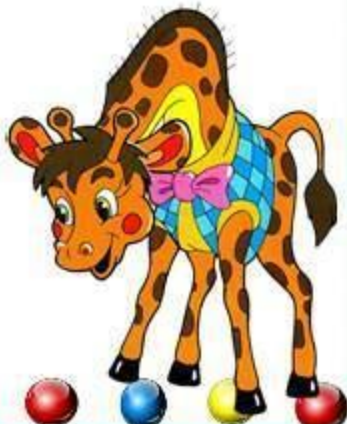

Определи чего больше: кукол или шапочек. Хватит ли всем куклам ботиночек?

Задача

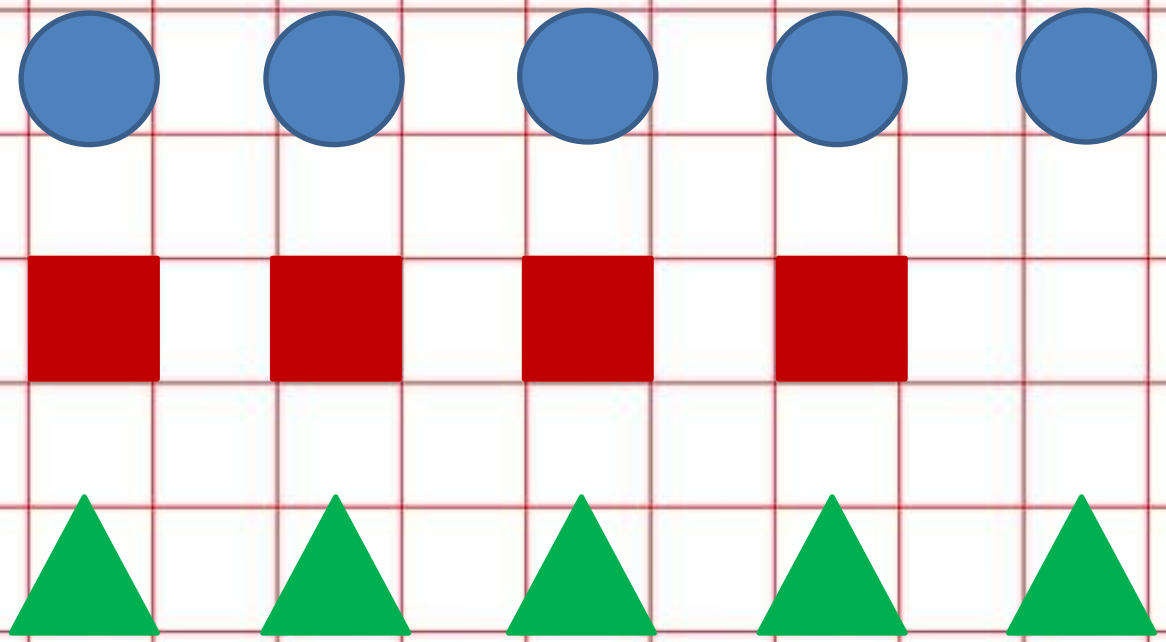

кук.

шап.

бот

.

Стр. 43

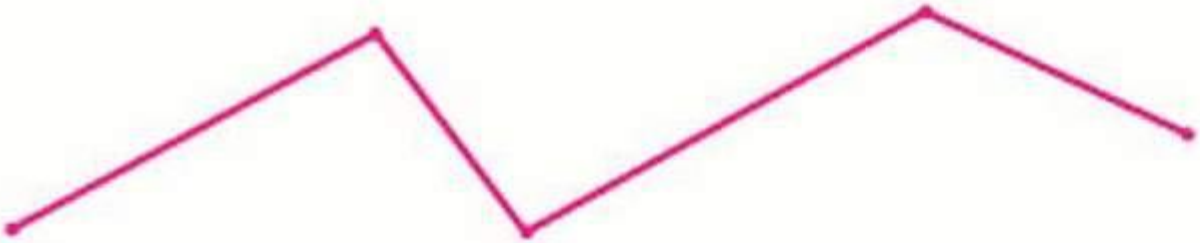

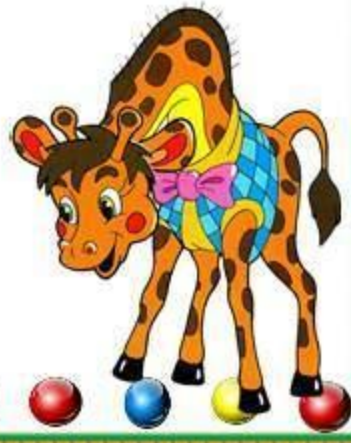

Сколько звеньев у ломаной на чертеже?
Сколько вершин?

Я

- узнал
- запомнил
- научился
- повторил
- затрудняюсь