Проверка домашнего задания

Городские птицы:

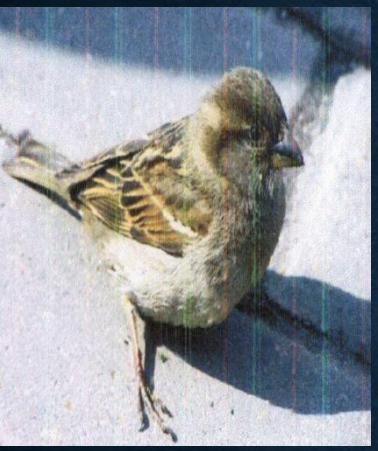

В.....й

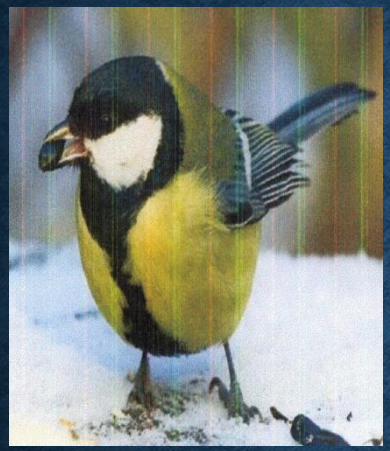

С....а

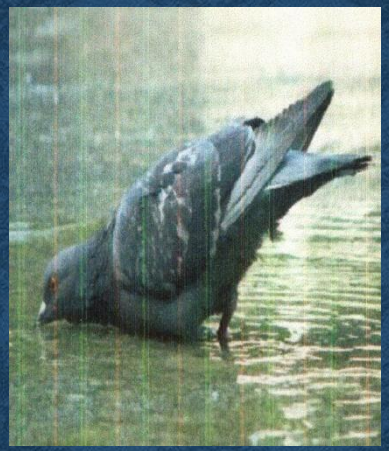

Г....ь

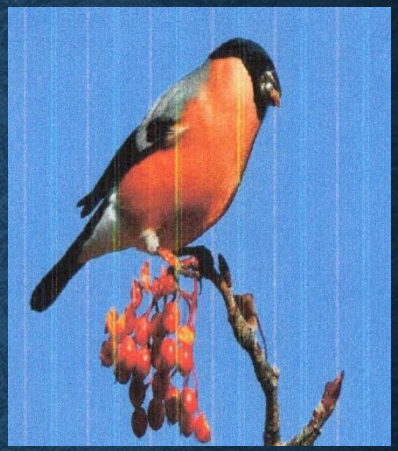

С.....ь

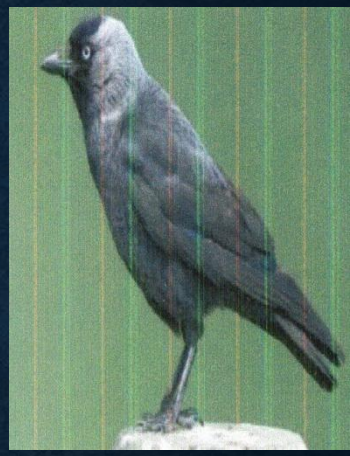

Г...а

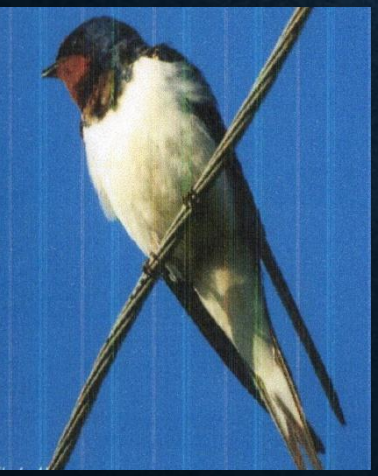

Л.....а

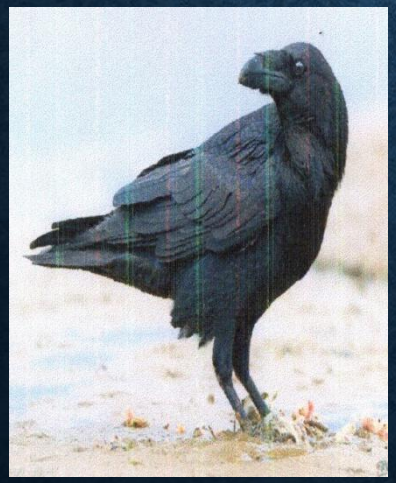

В....а

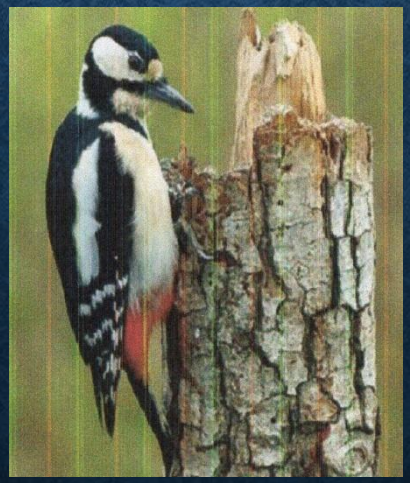

Д...л

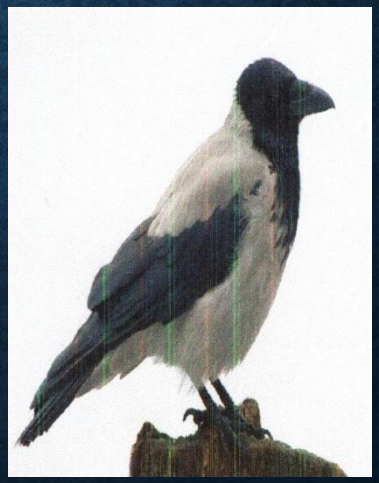

Г..ч

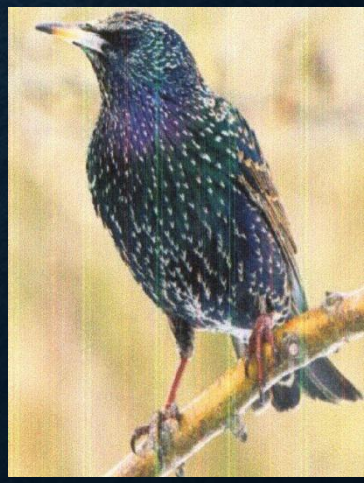

С.....ц

Городские птицы:

1

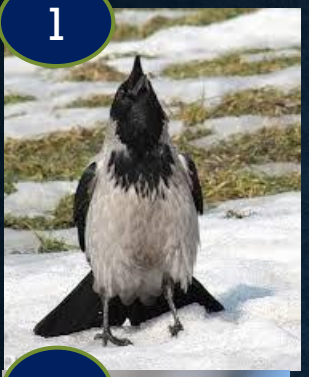

2

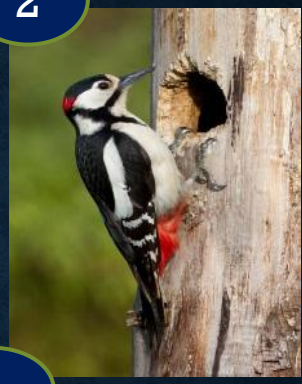

3

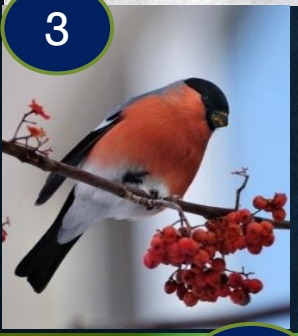

4

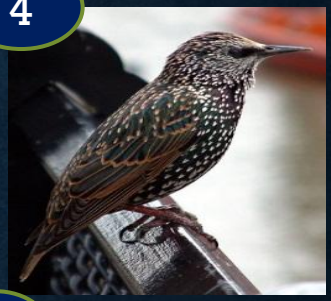

5

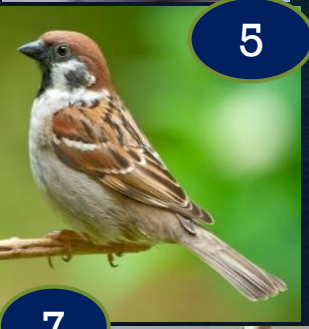

6

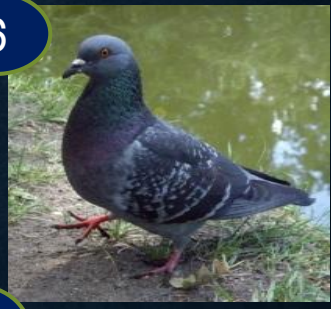

7

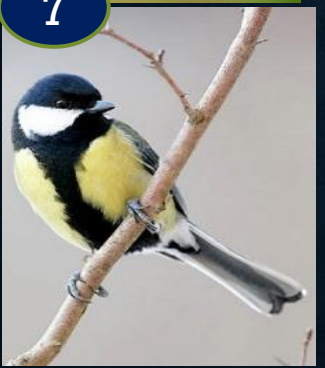

8

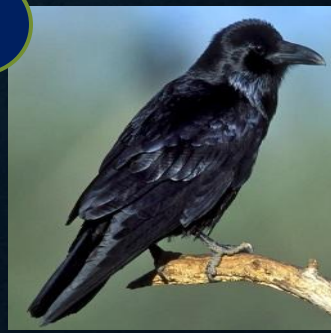

Г Р А Ч

Д Я Т Е Л

С Н Е Г И Р Ь

С К В О Р Е Ц

В О Р О Б Е Й

Г О Л У Б Ь

С И Н И Ц А

В О Р О Н А

Перелётные птицы:

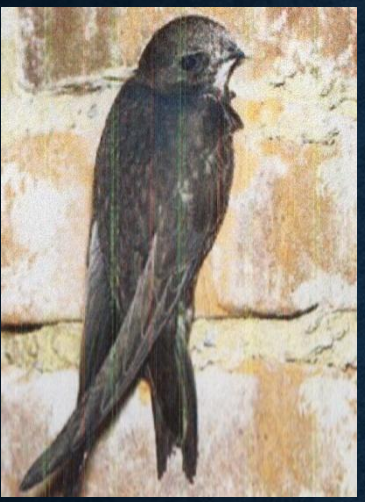

1. С . . . ж

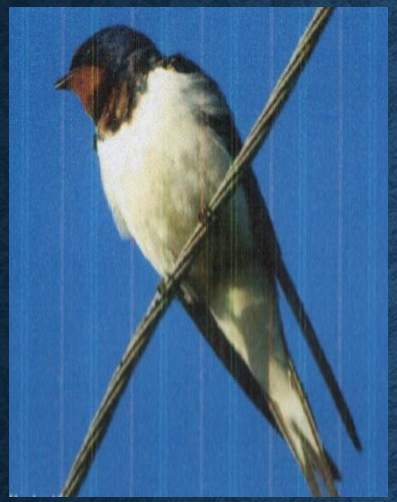

2. Л . . . . . а

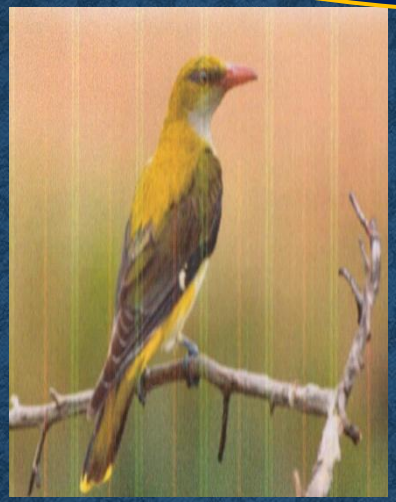

3. И . . . . а

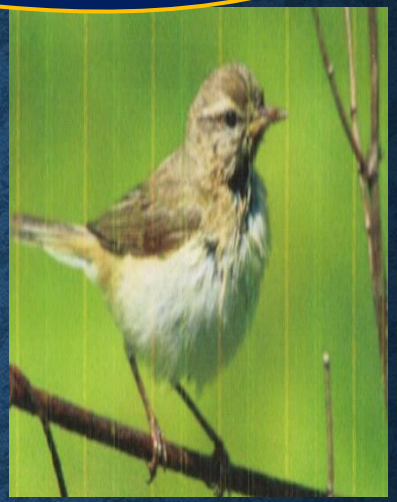

4. П . . . . .а

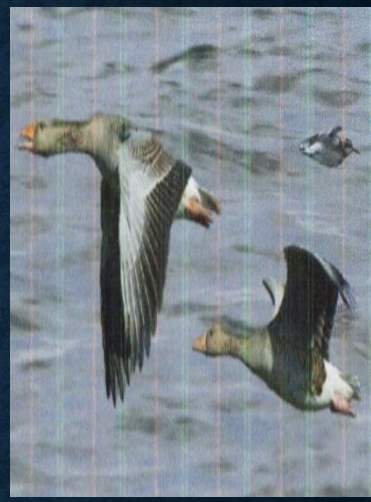

5. Г . . и

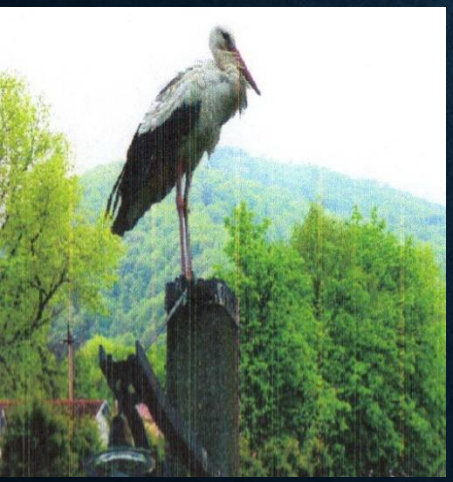

6. А . . т

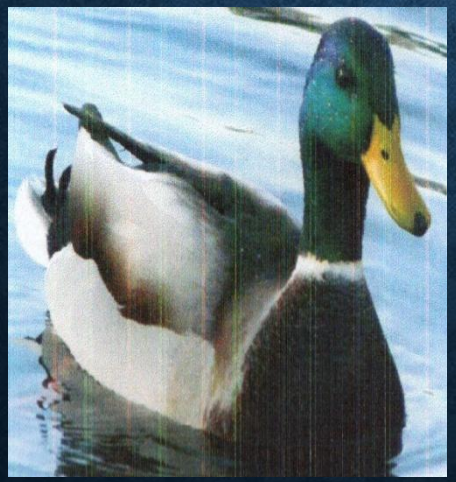

7. К . . . . а

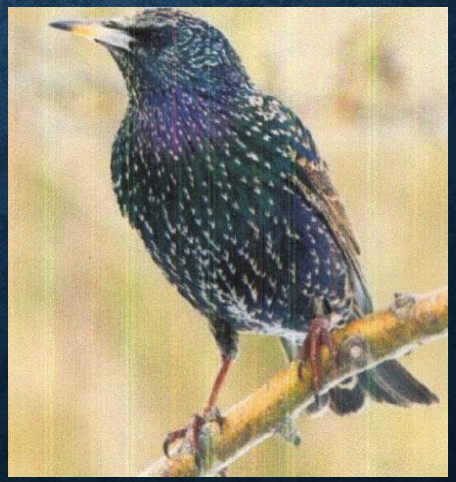

8. С . . . . . ц

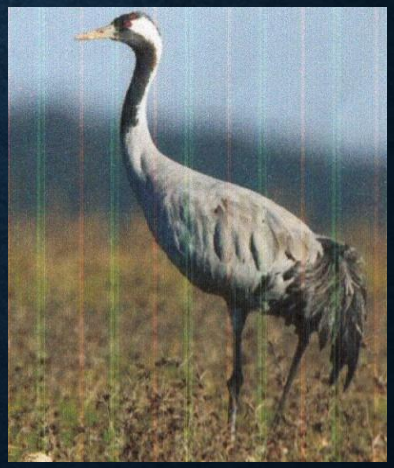

9. Ж . . . . . ь

Перелётные птицы:

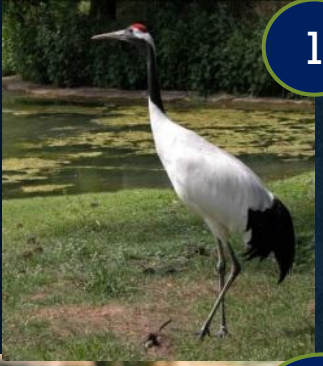

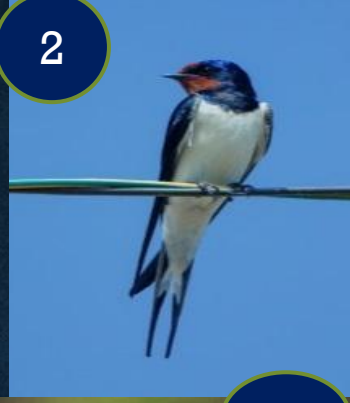

1

ЖУРАВЛЬ

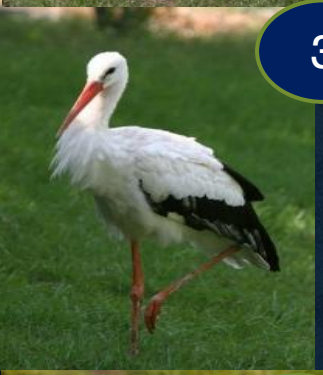

2

ЛАСТОЧКА

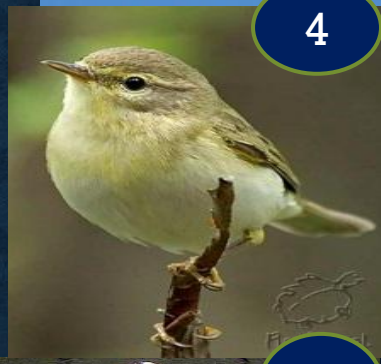

3

АИСТ

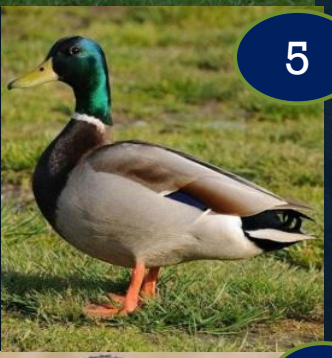

4

СОЛОВЕЙ

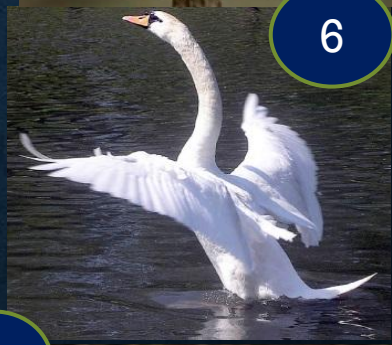

5

КРЯКВА

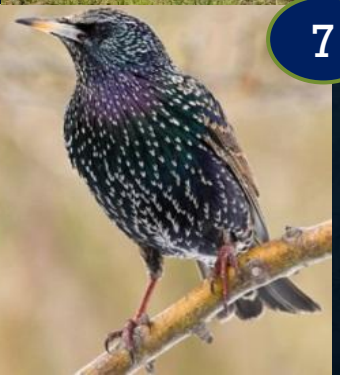

6

ЛЕБЕДЬ

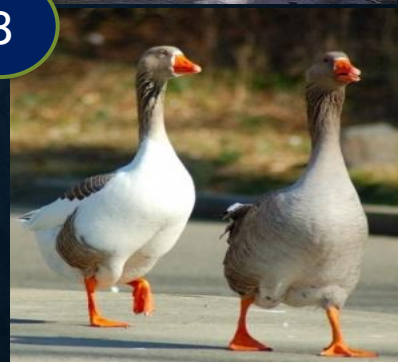

7

СКВОРЕЦ

8

ГУСИ

Городские птицы:

ВЕРНО

НЕ ВЕРНО

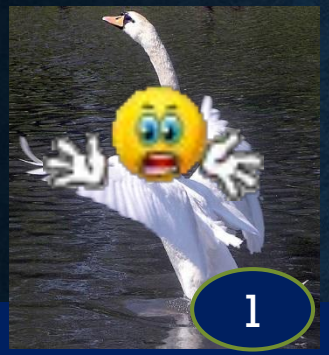
1

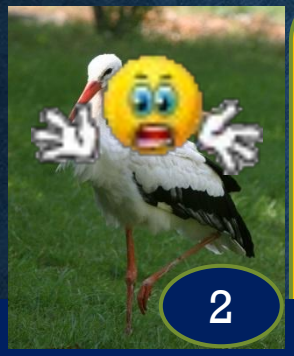
2

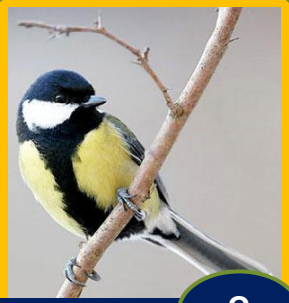
3

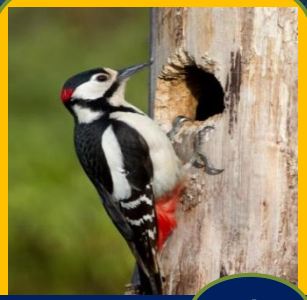
4

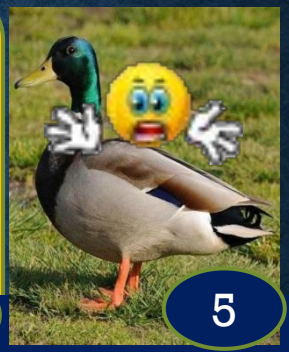
5

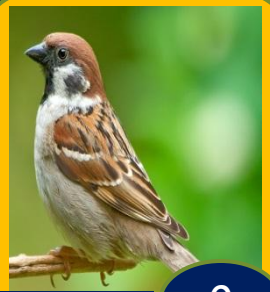
6

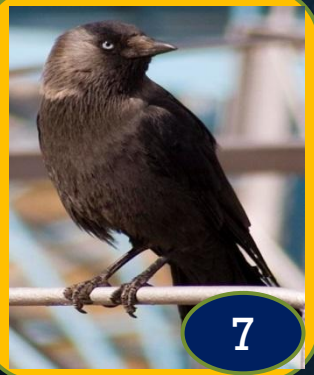
7

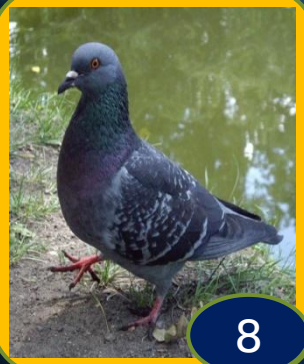
8

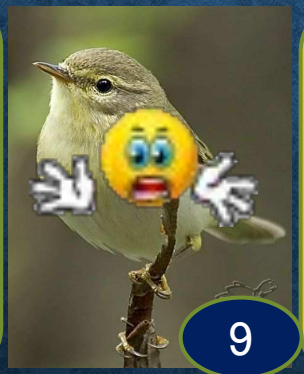
9

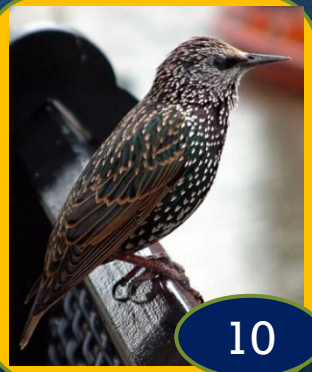
10

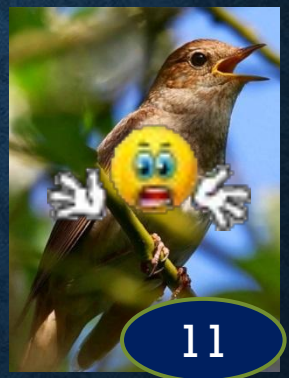
11

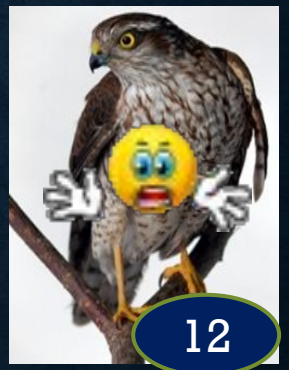
12

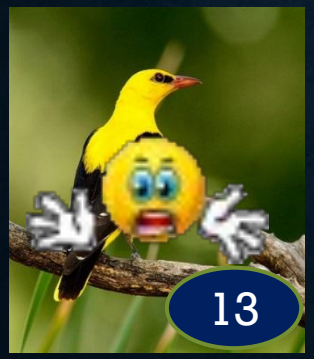
13

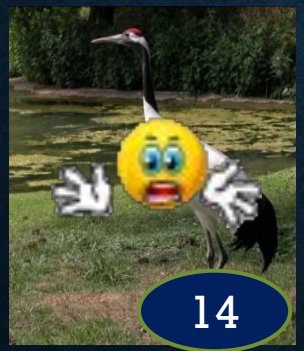
14

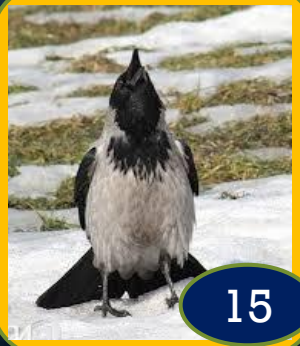
15

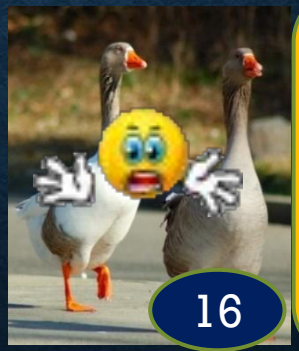
16

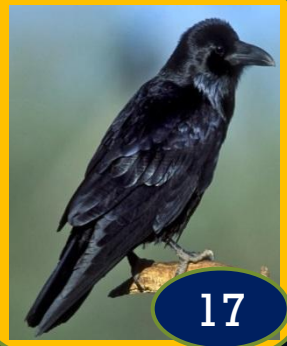
17

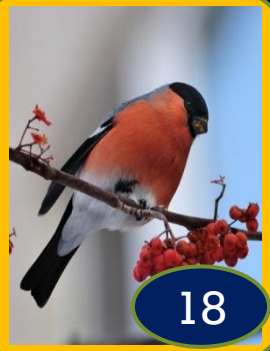
18

Перелётные птицы:

ВЕРНО

НЕ ВЕРНО

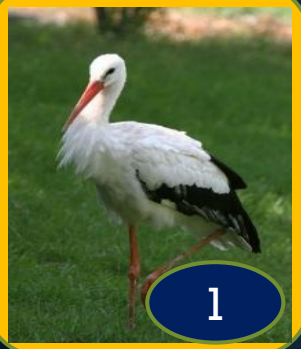
1

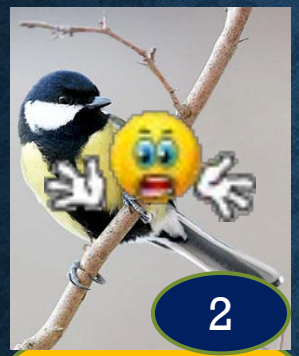
2

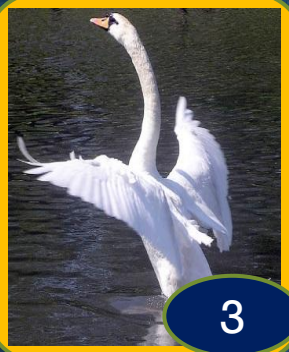
3

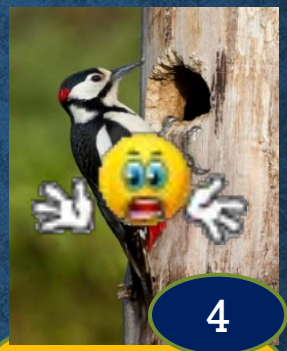
4

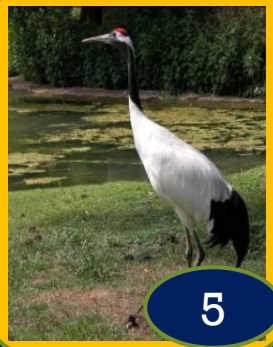
5

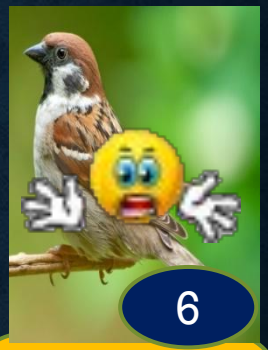
6

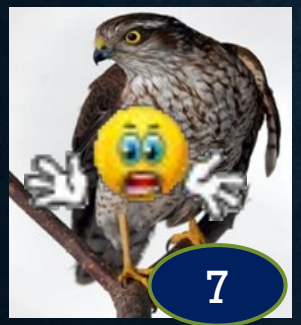
7

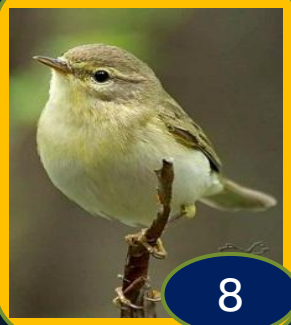
8

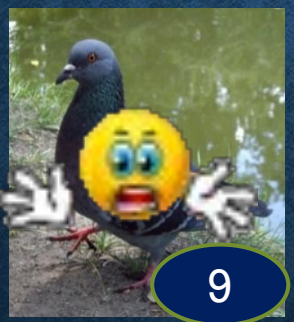
9

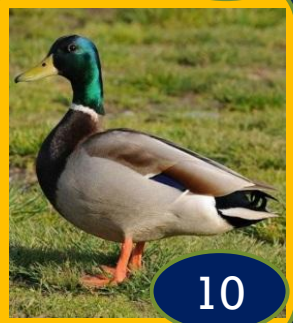
10

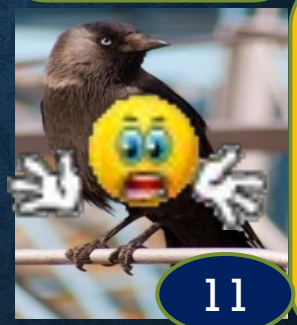
11

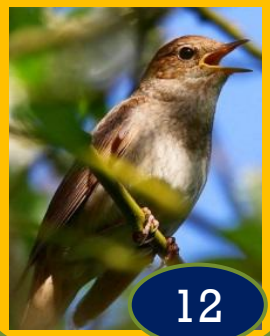
12

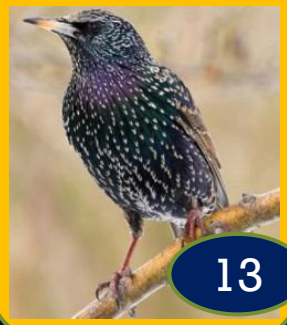
13

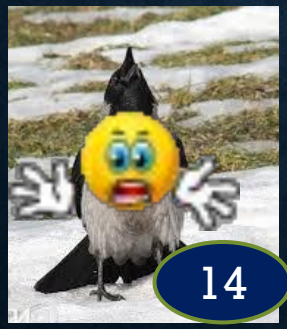
14

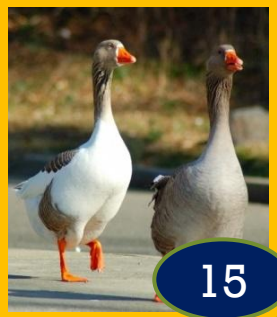
15

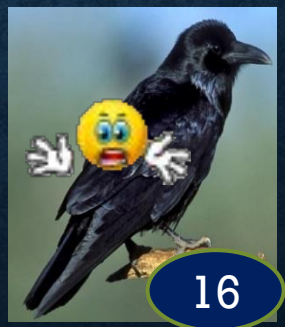
16

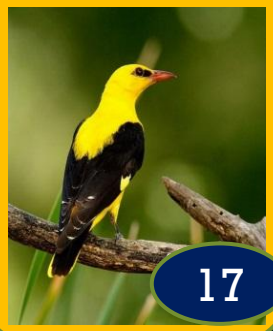
17

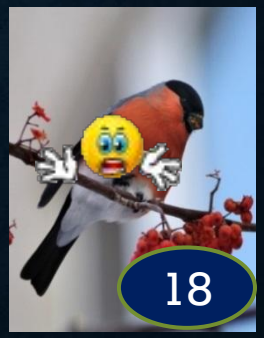

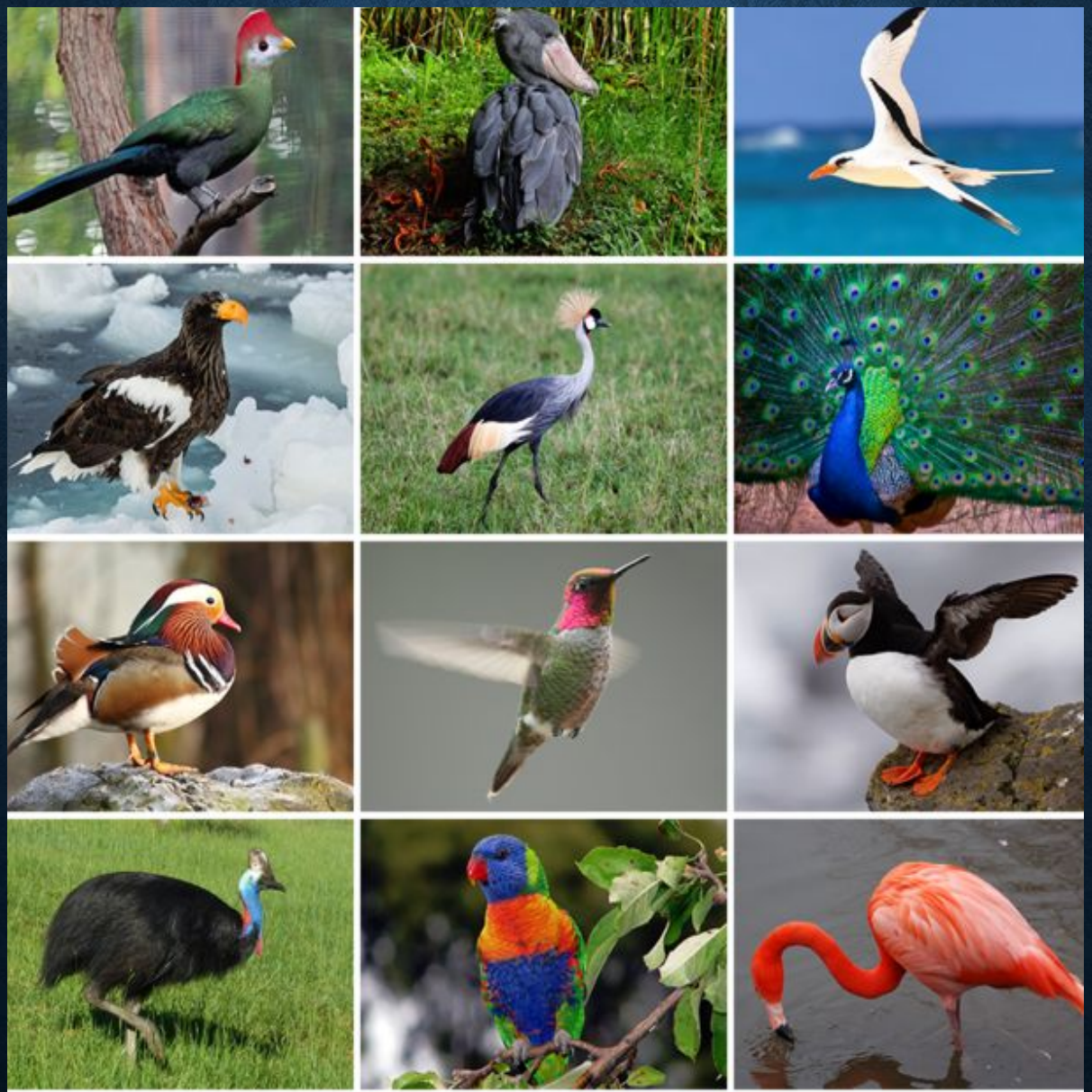

18

О . . . . . я – это н . . . а о **п . . . . х**.

Внешнее строение ***птицы***:

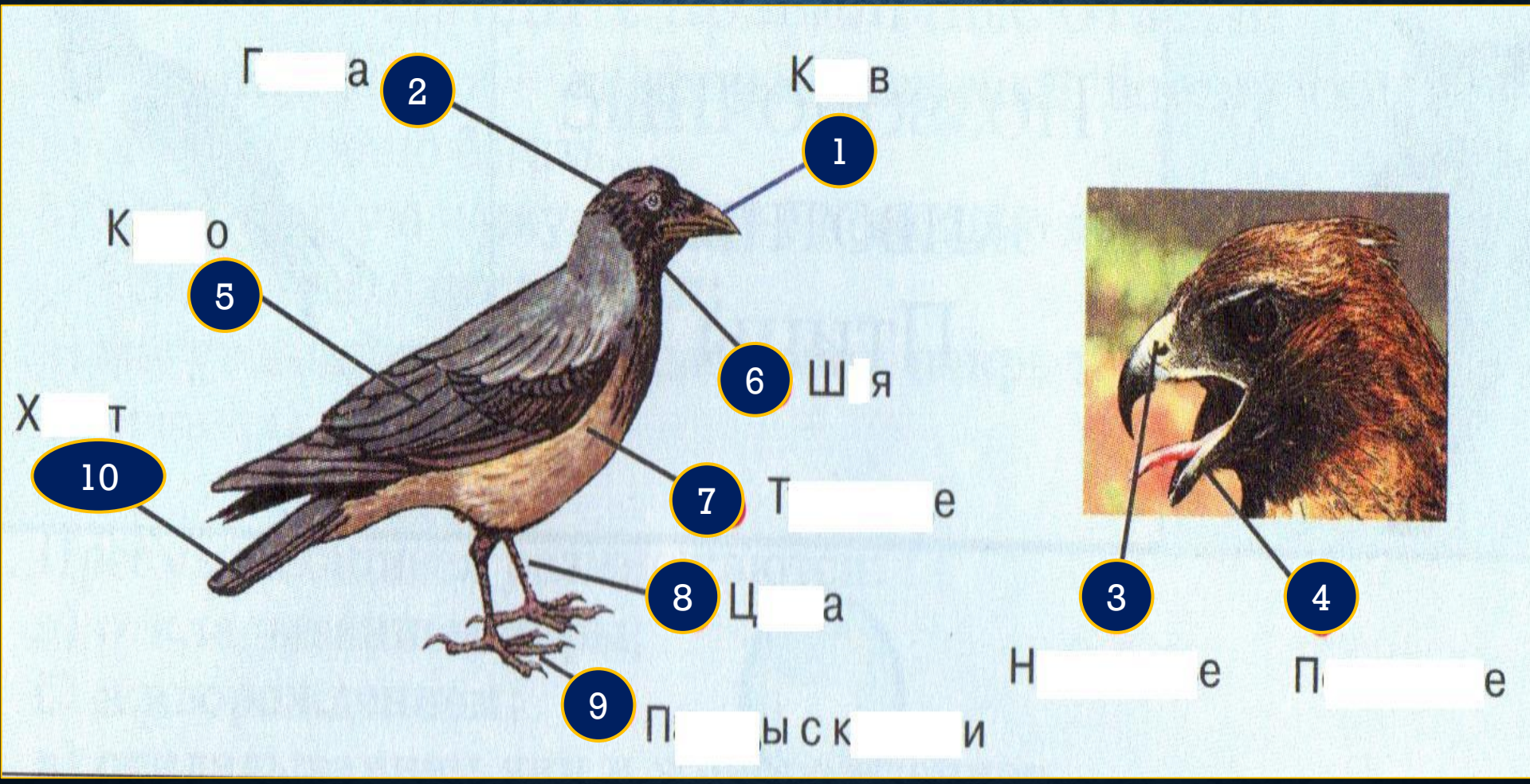

Строение ***перьев***:

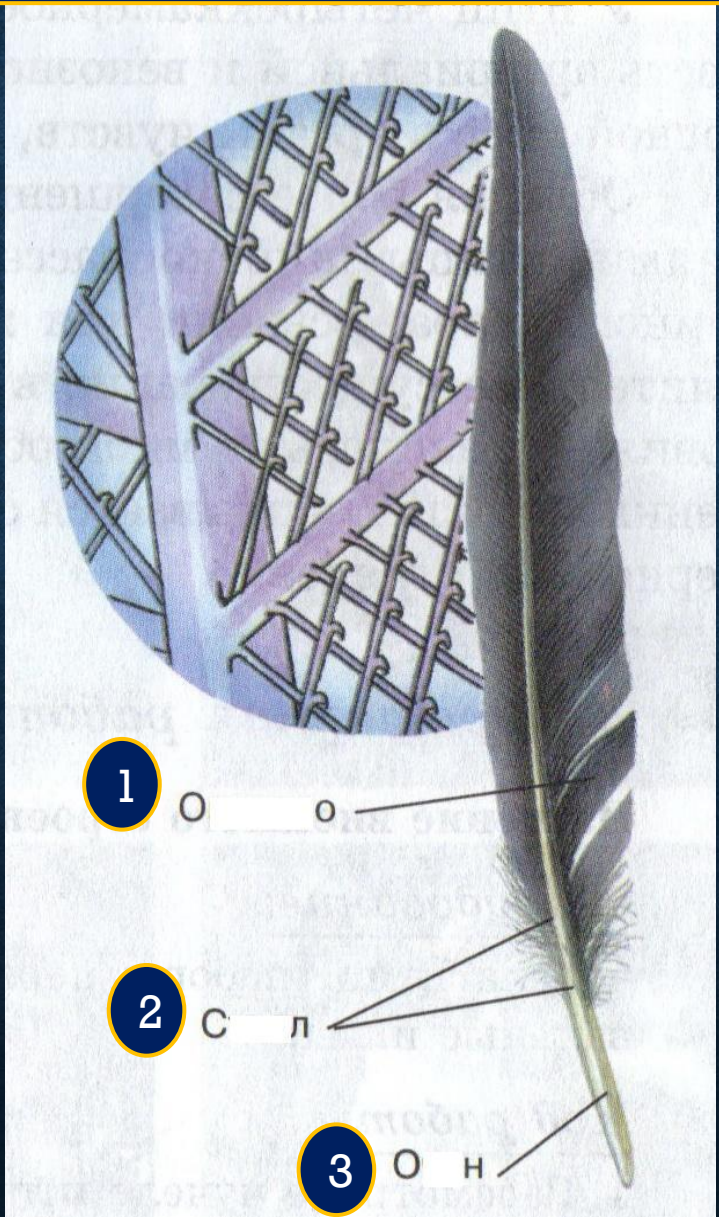

Перья птиц:

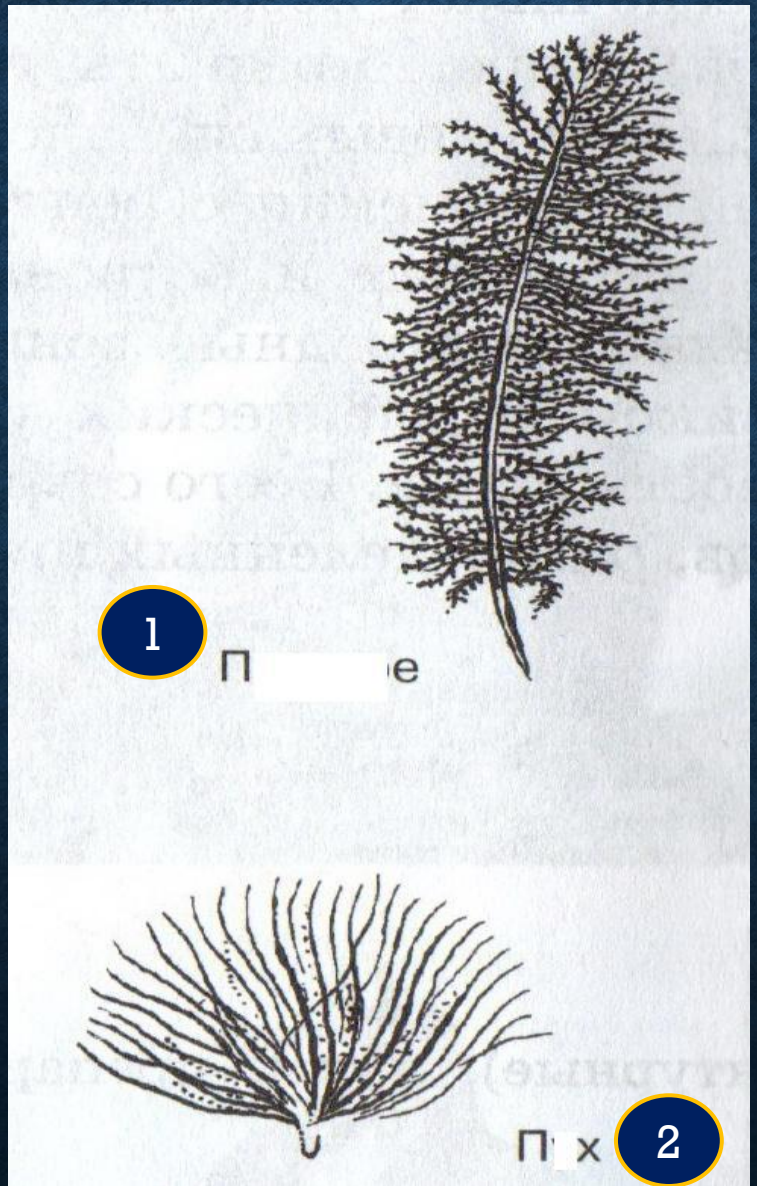

Строение ***крыла птицы***:

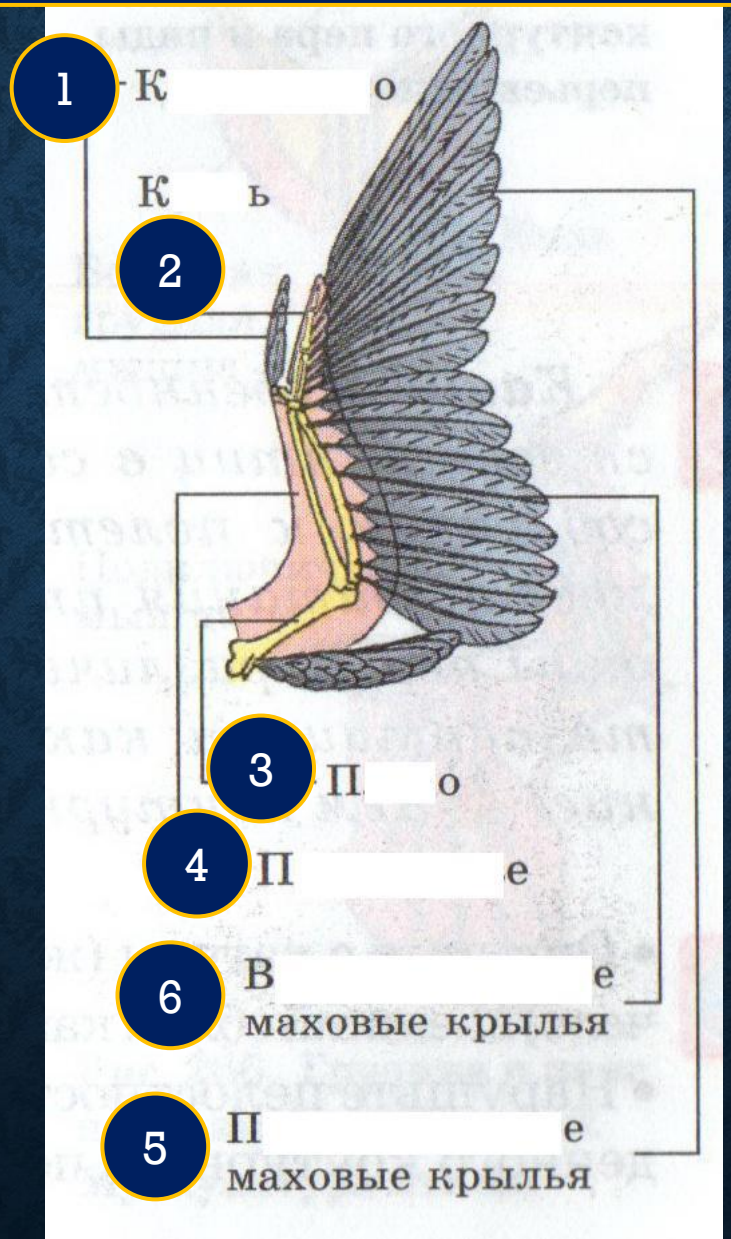

Значение птиц:

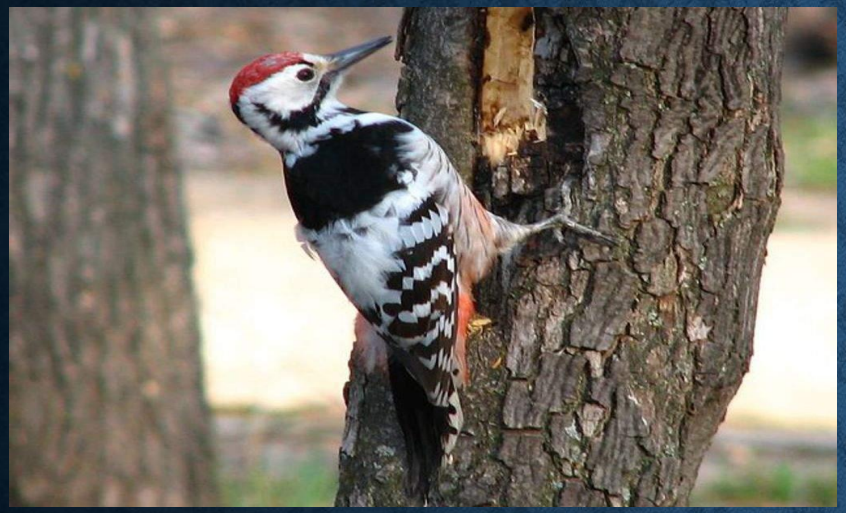

1.

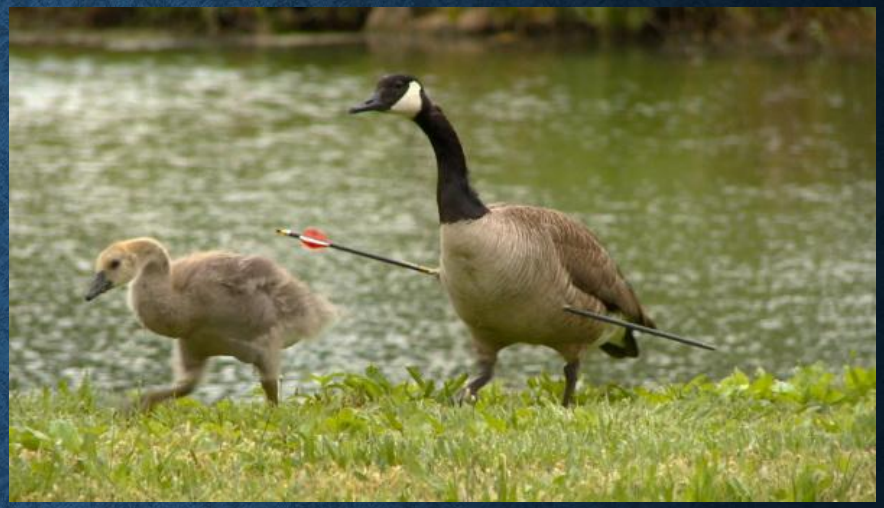

«С . . . . . ы»

2. О . . . . т

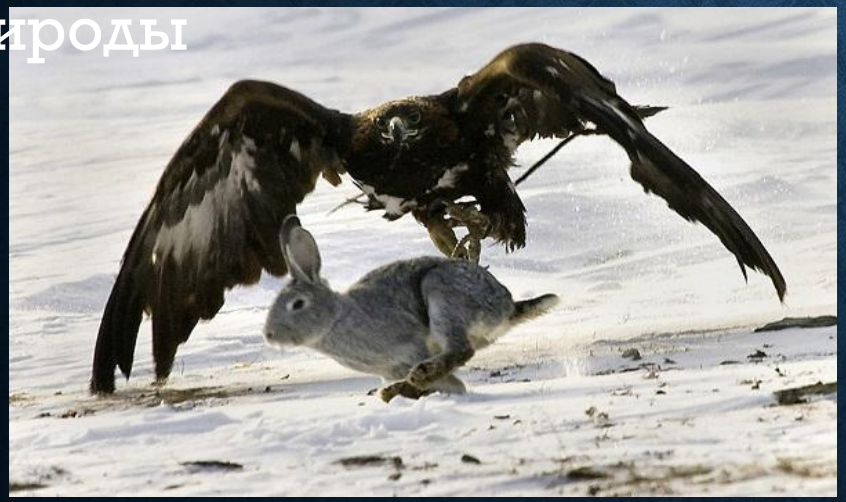

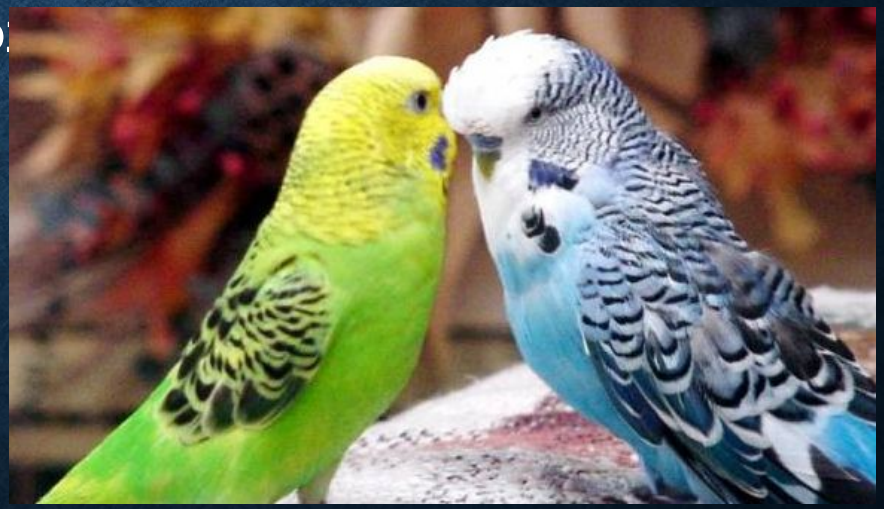

природы

3. К . . . . . ы пищевых цепей

4.

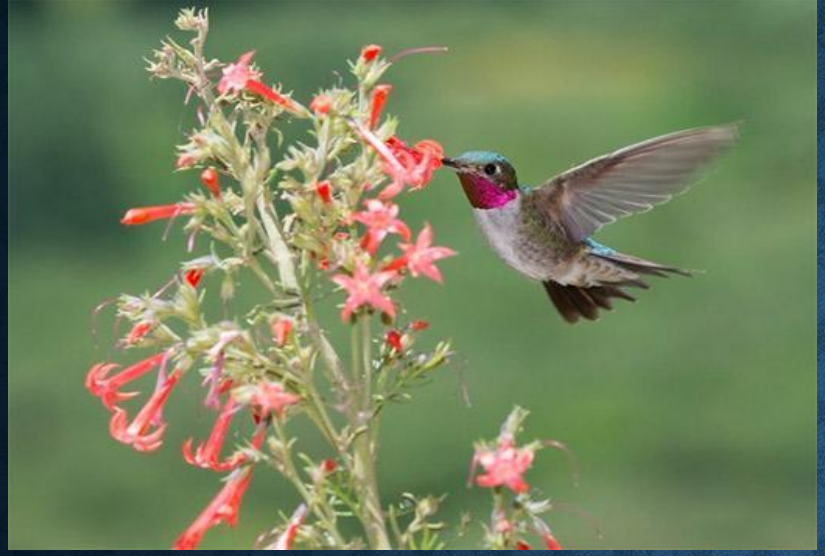

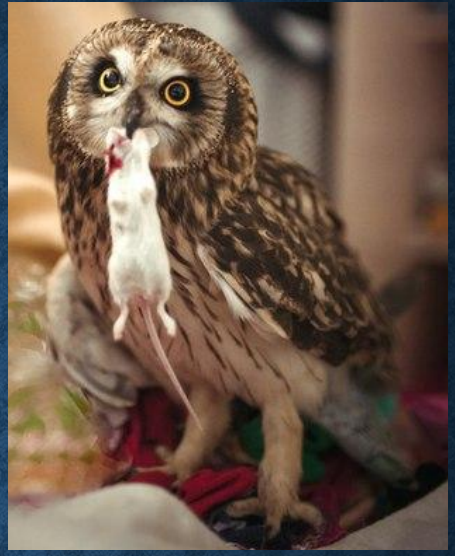

Э . . . . . е значение

5. ***О . . . . . и*** насекомых

6.

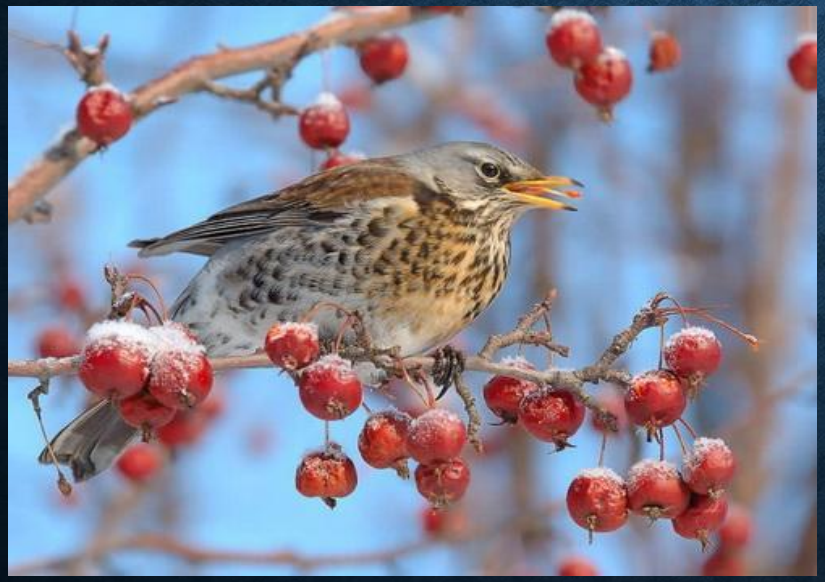

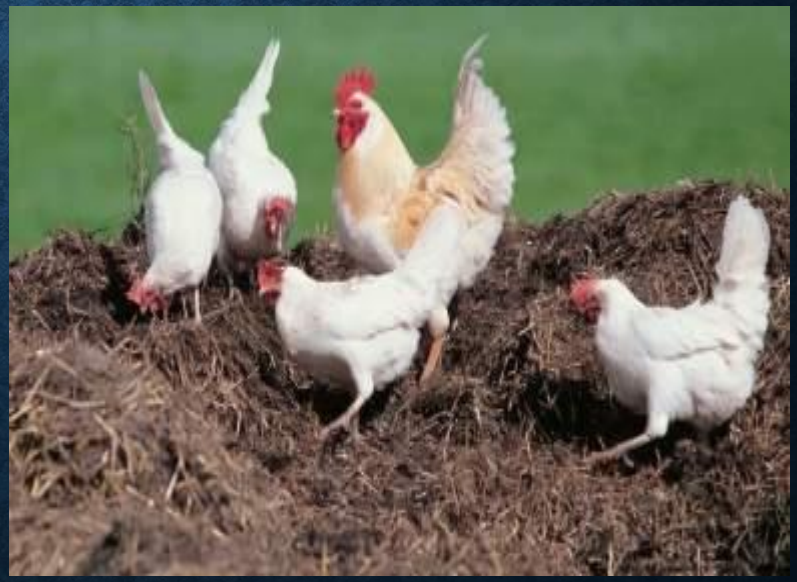

У . . . . . т вредных насекомых и гызунов.

7. ***Р . . . . . и*** семян и плодов

8. Птичий ***п . . . т***

К ***отрядам птиц*** относятся:

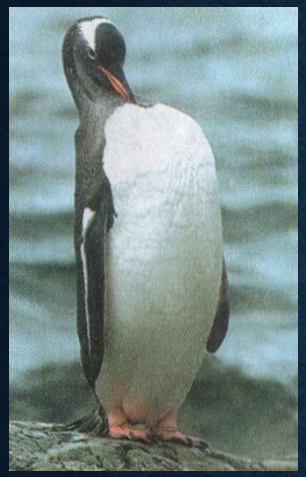

***1.**

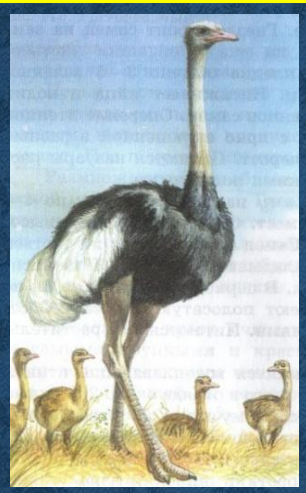

Пингвины*

***2.**

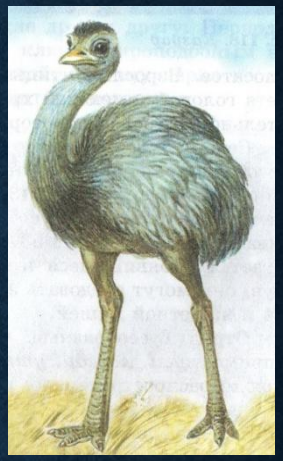

Страусообразные*

***3.**

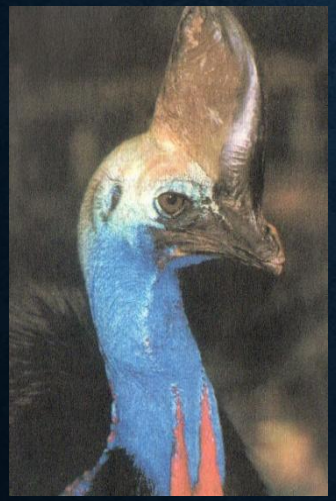

Нандуобразные*

***4.**

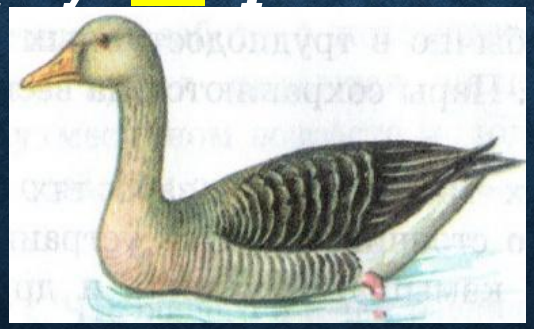

Казуарообразные*

***5.**

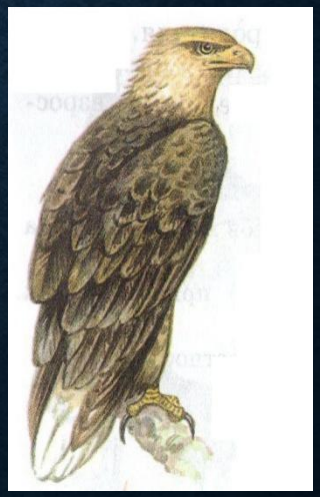

Гусеобразные*

6. ***Дневные*** хищные

К ***отрядам птиц*** относятся:

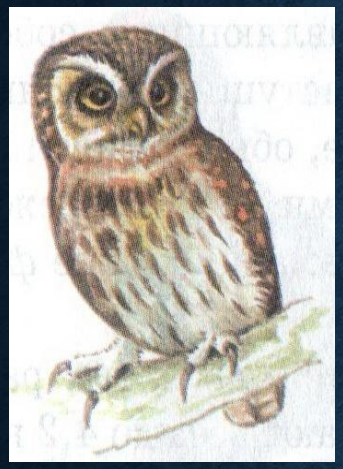

7.

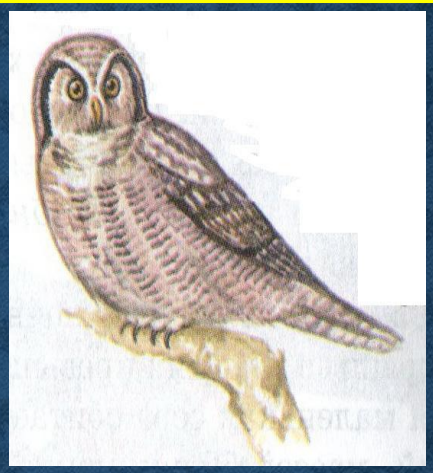

Ночные хищные ***птицы***

***8.**

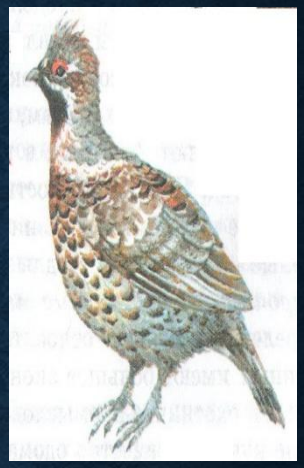

Совы*

***9.**

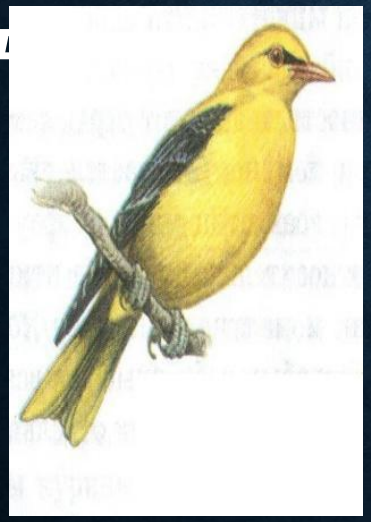

Куриные*

***10.**

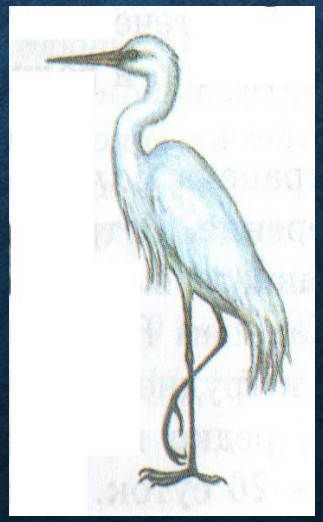

Воробьинообразные*

***11.**

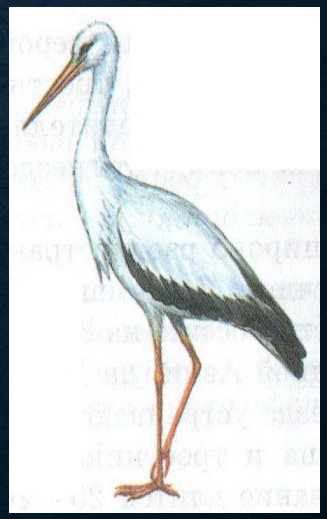

Голенастые*

12. Аистообразные

К *отрядам птиц* относятся:

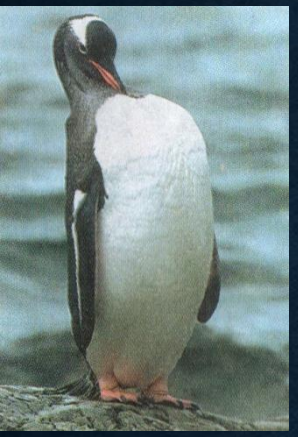

1. П . . . . . ы

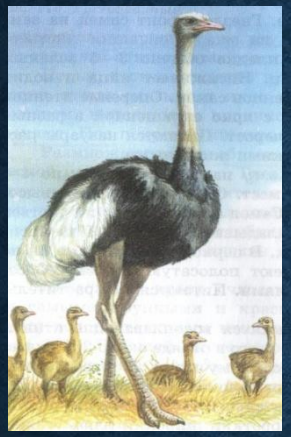

2. С . . . . . е

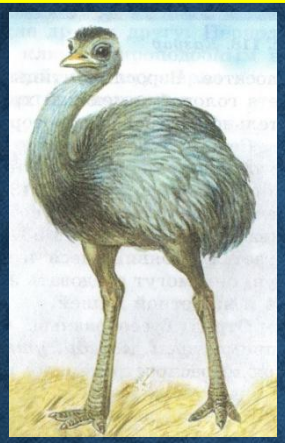

3. Н . . . . . е

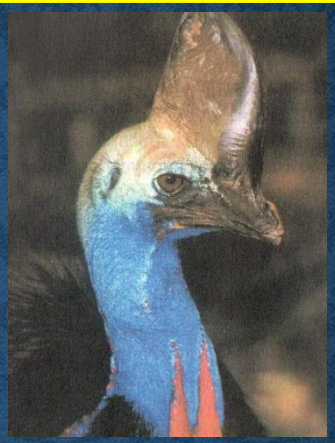

4. К . . . . . е

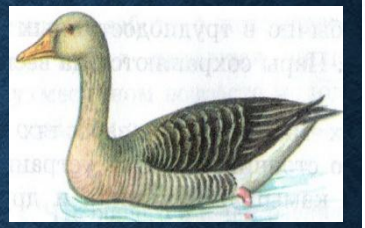

5. Г . . . . . е

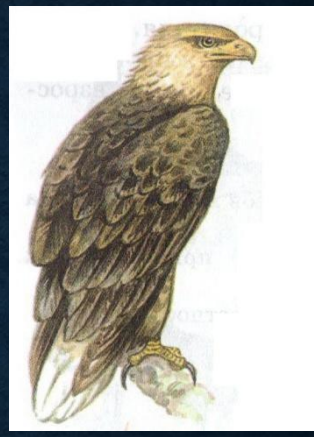

6.

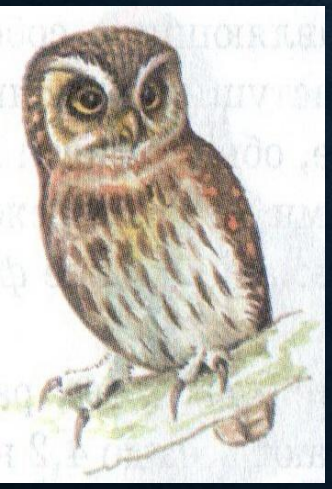

Дневные х . . е птицы

7.

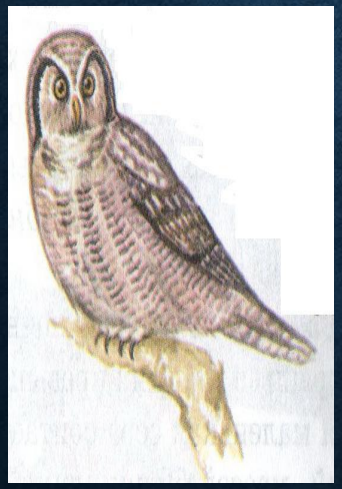

Ночные х . . е птицы

8. С . . ы

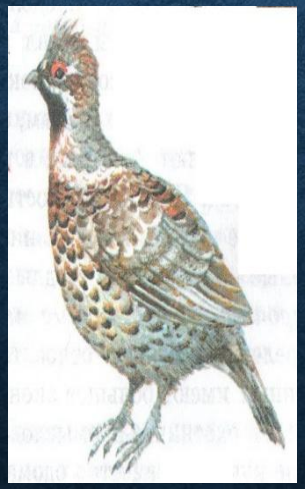

9. К . . . . . е

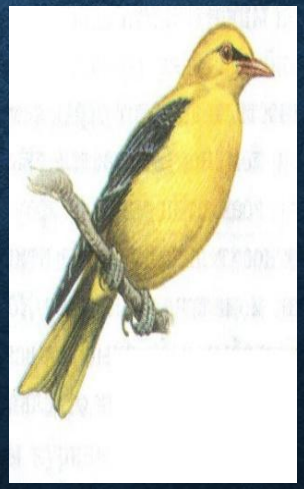

10. В . . . . . е

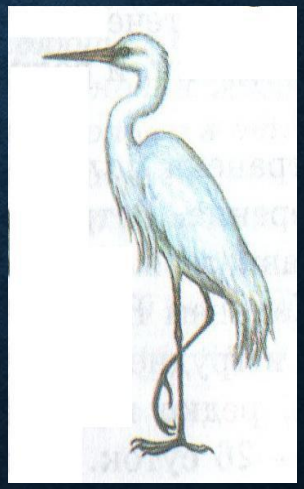

11. Г . . . . . е

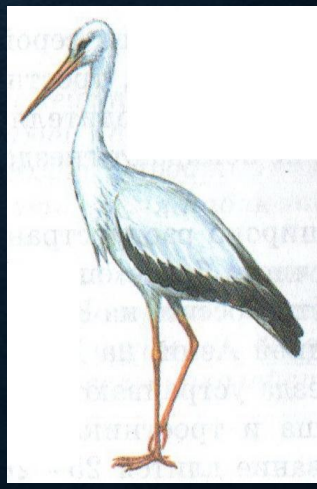

12. А . . . . . е

К отряду ***Пингвинов*** относятся:

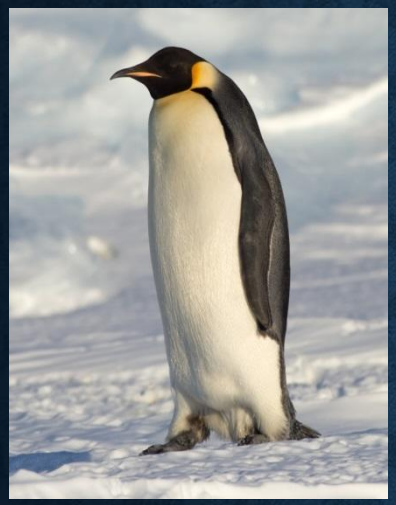

1.

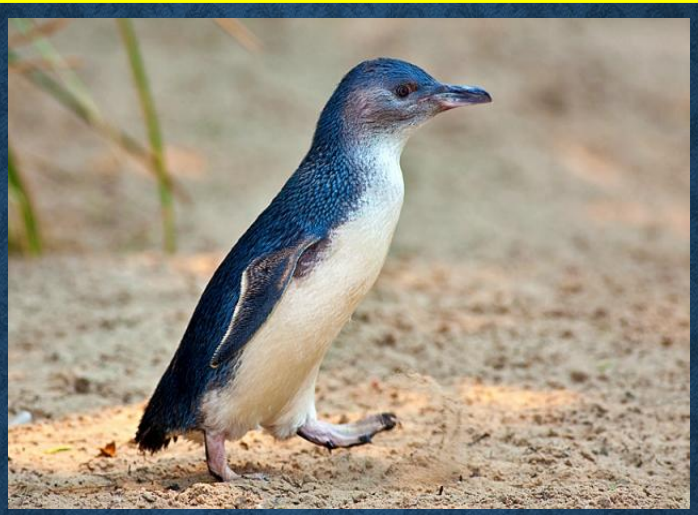

Пингвин и . . . . . й

2.

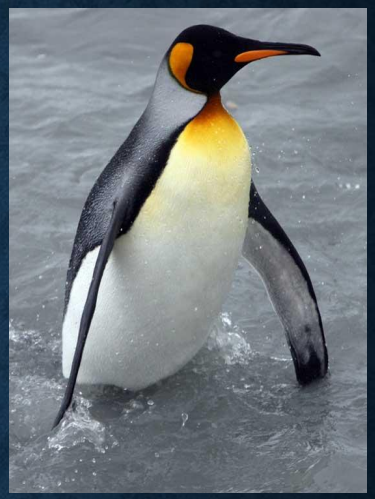

Пингвин м . . . й

3.

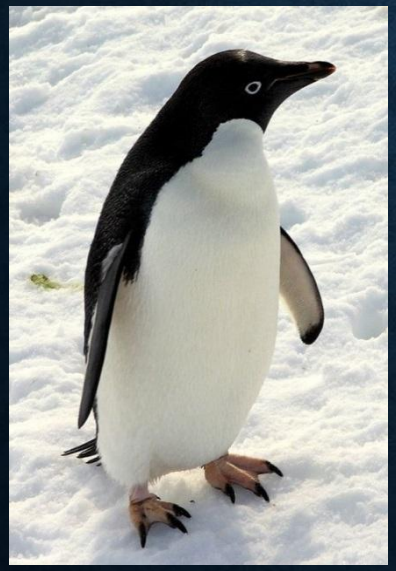

Пингвин к . . . . . й

4. А . . . ь

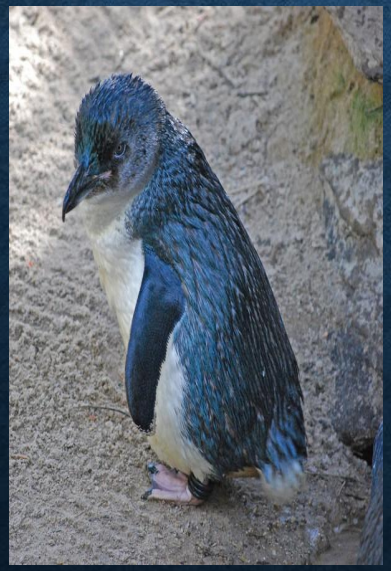

5. Пингвин с . . . й

Органы ***дыхания*** птицы:

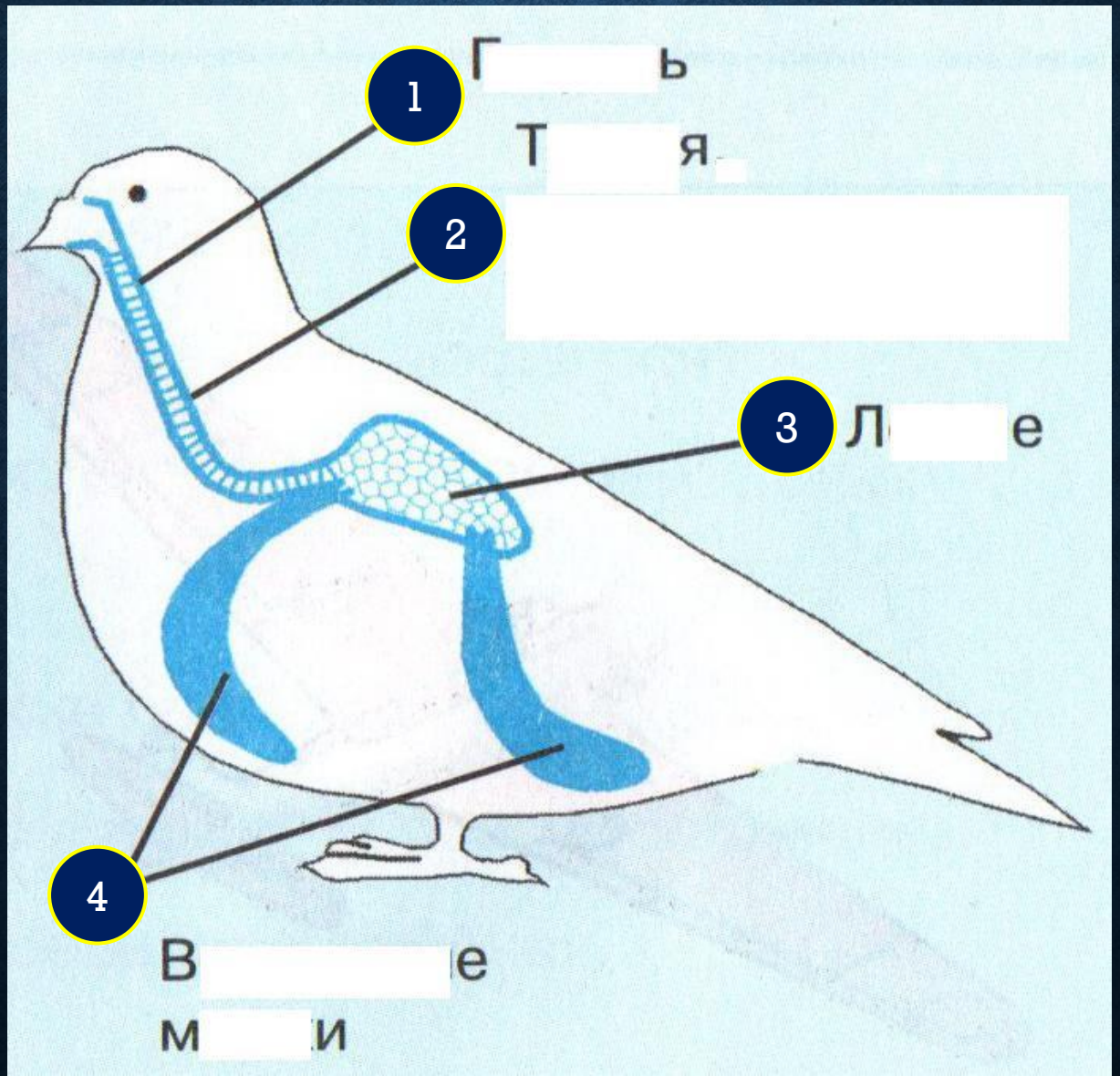

Перелётные птицы:

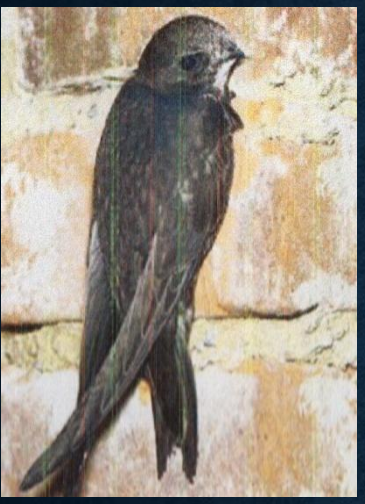

1.

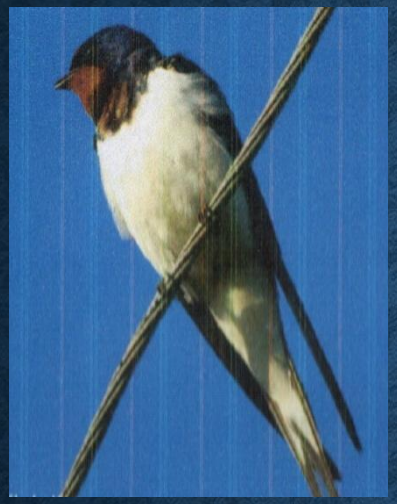

Стриж

2.

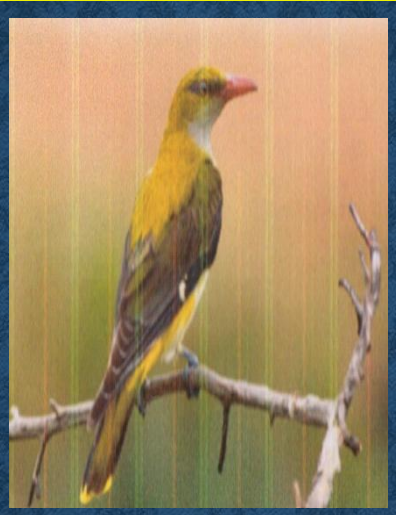

Ласточка

3.

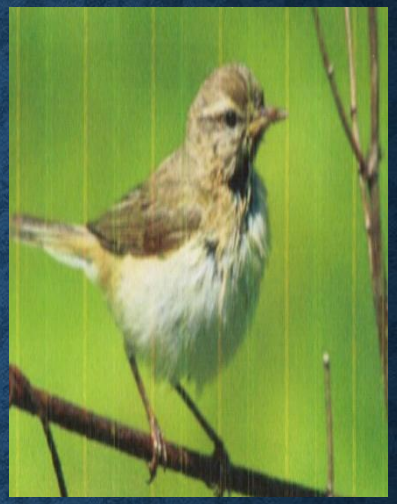

Иволга

4.

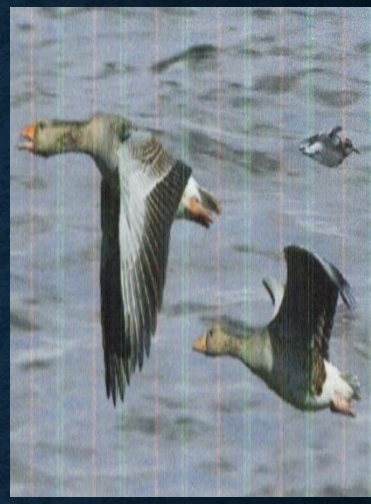

Пеночка

5.

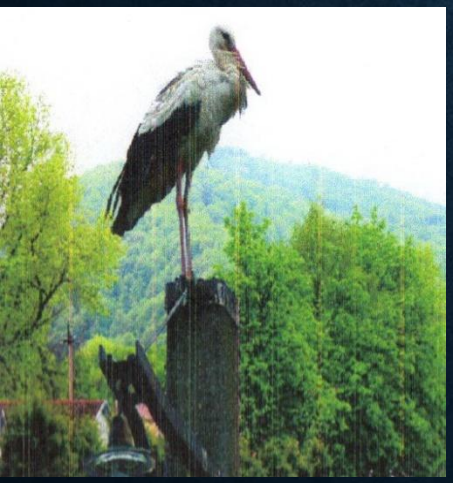

Гуси

6.

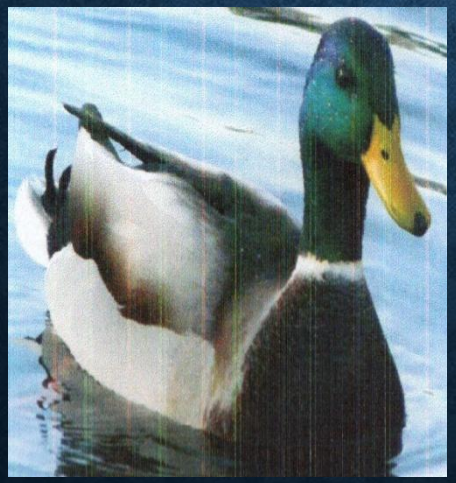

Аист

7.

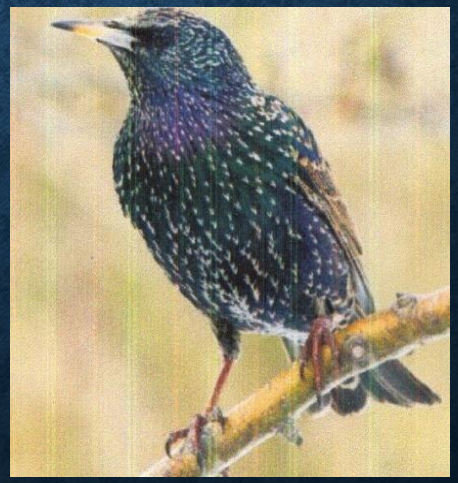

Кряква

8.

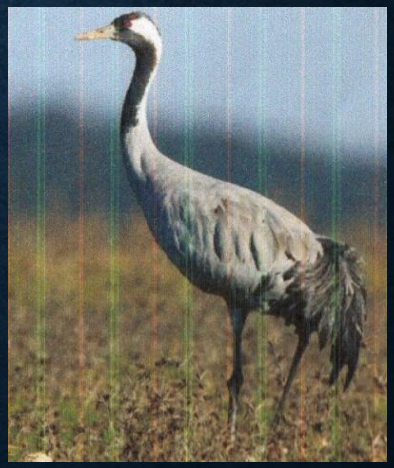

Скворец

9. Журавль

Городские птицы:

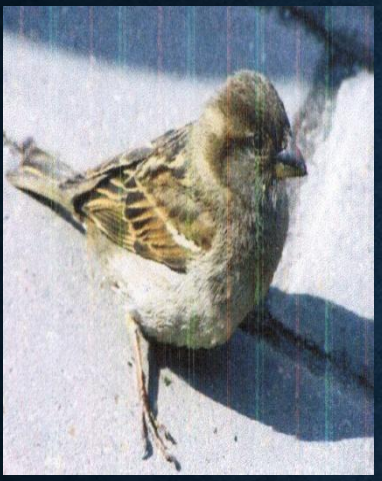

1.

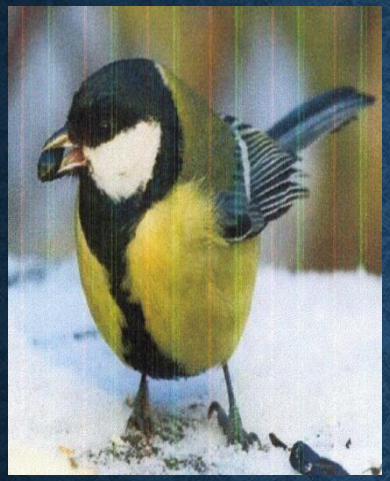

Воробей

2.

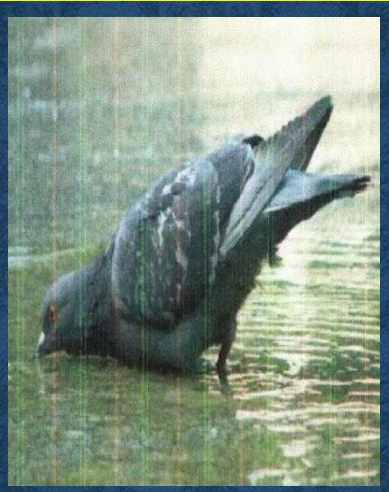

Синица

3.

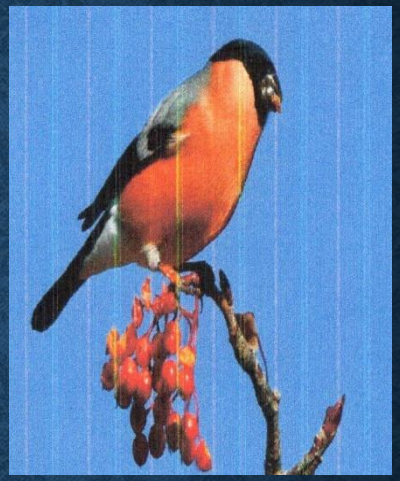

Голубь

4.

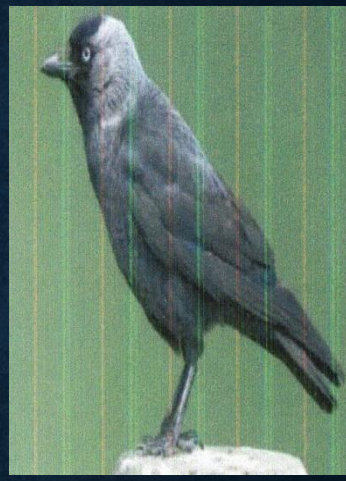

Снегирь

5.

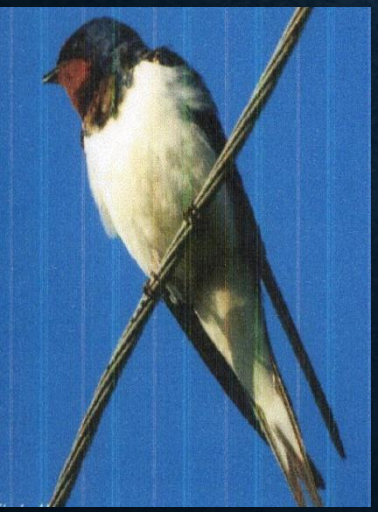

Галка

6.

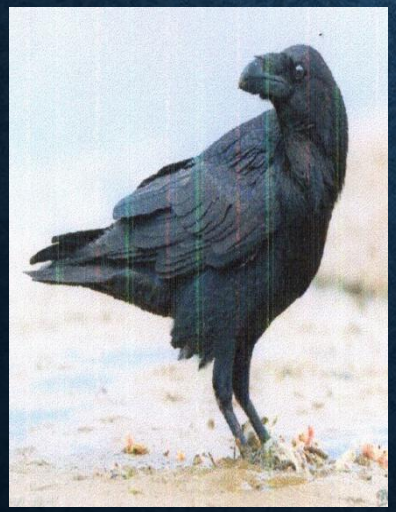

Ласточка

7.

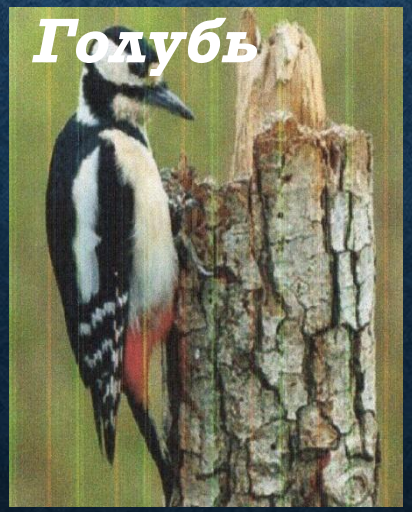

Ворона

8.

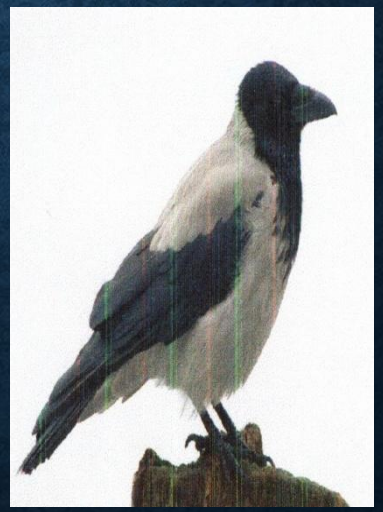

Дятел

9.

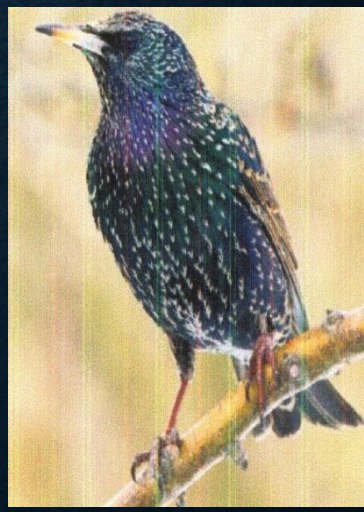

Грач

10. Скворе

Городские птицы:

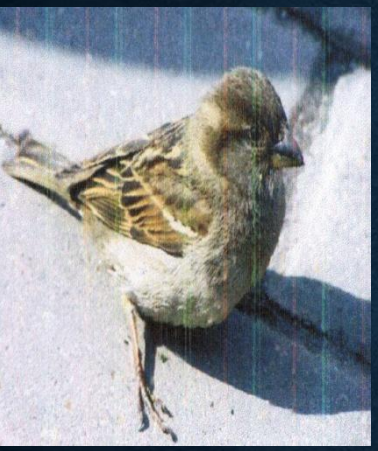

В.....й

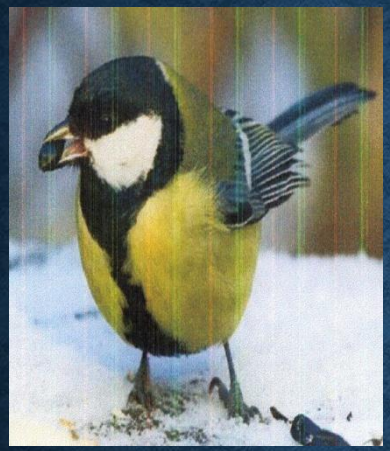

С....а

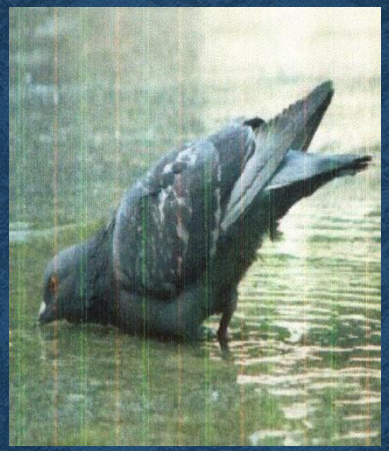

Г....ь

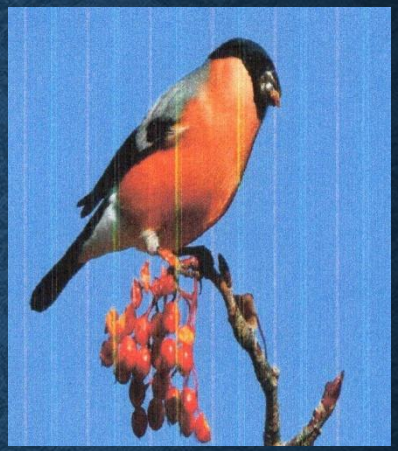

С.....ь

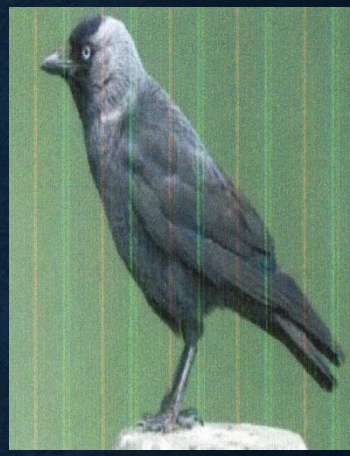

Г...а

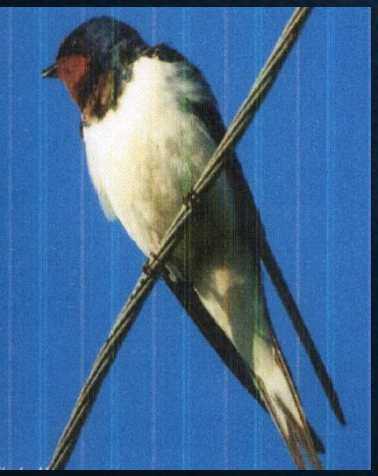

Л.....а

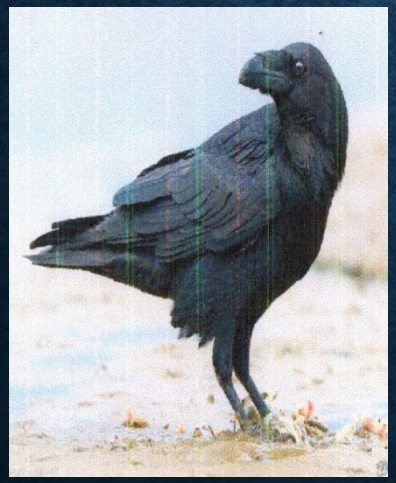

В....а

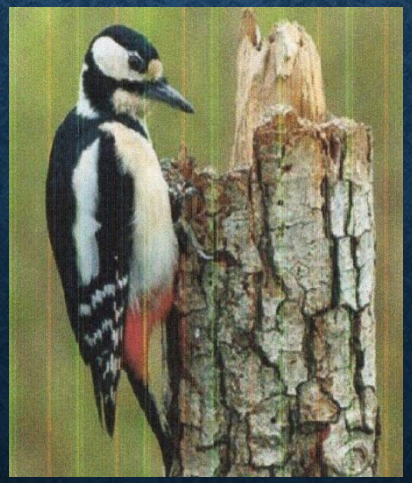

Д...л

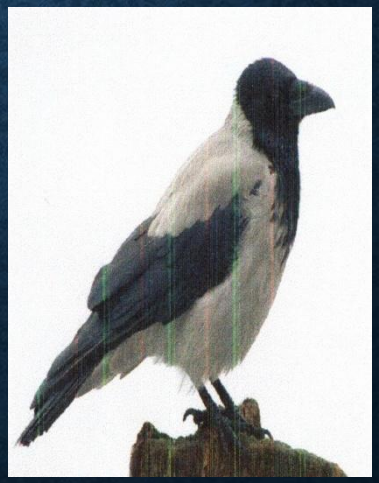

Г..ч

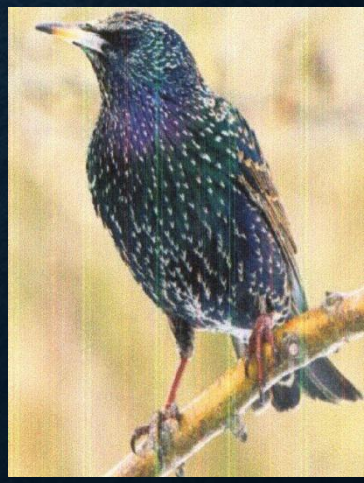

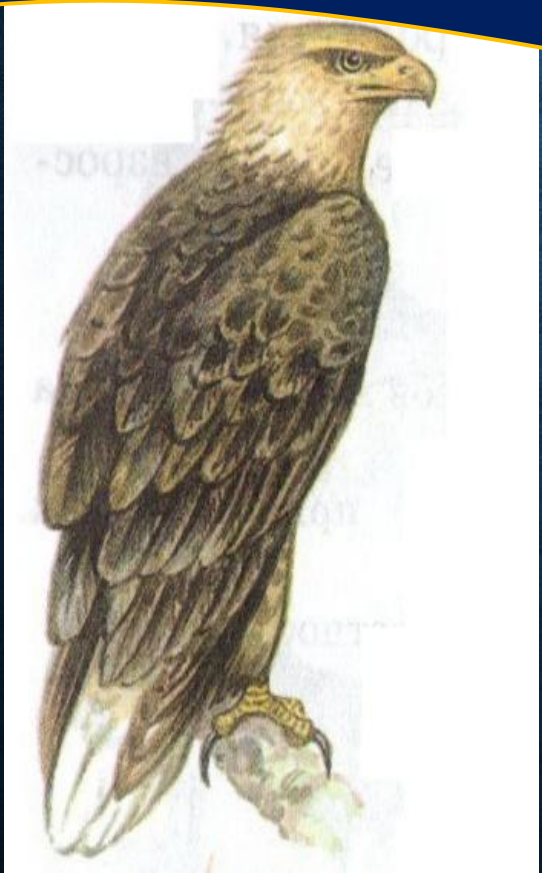

С.....ц

Тема: № 29 «***Отряды*** птиц»

Словарная работа

кла____сс_____

класс_____

пти_____цы_____

дневные

хищные

птицы

Дневные хищные

птицы

В *скелет* птицы входит:

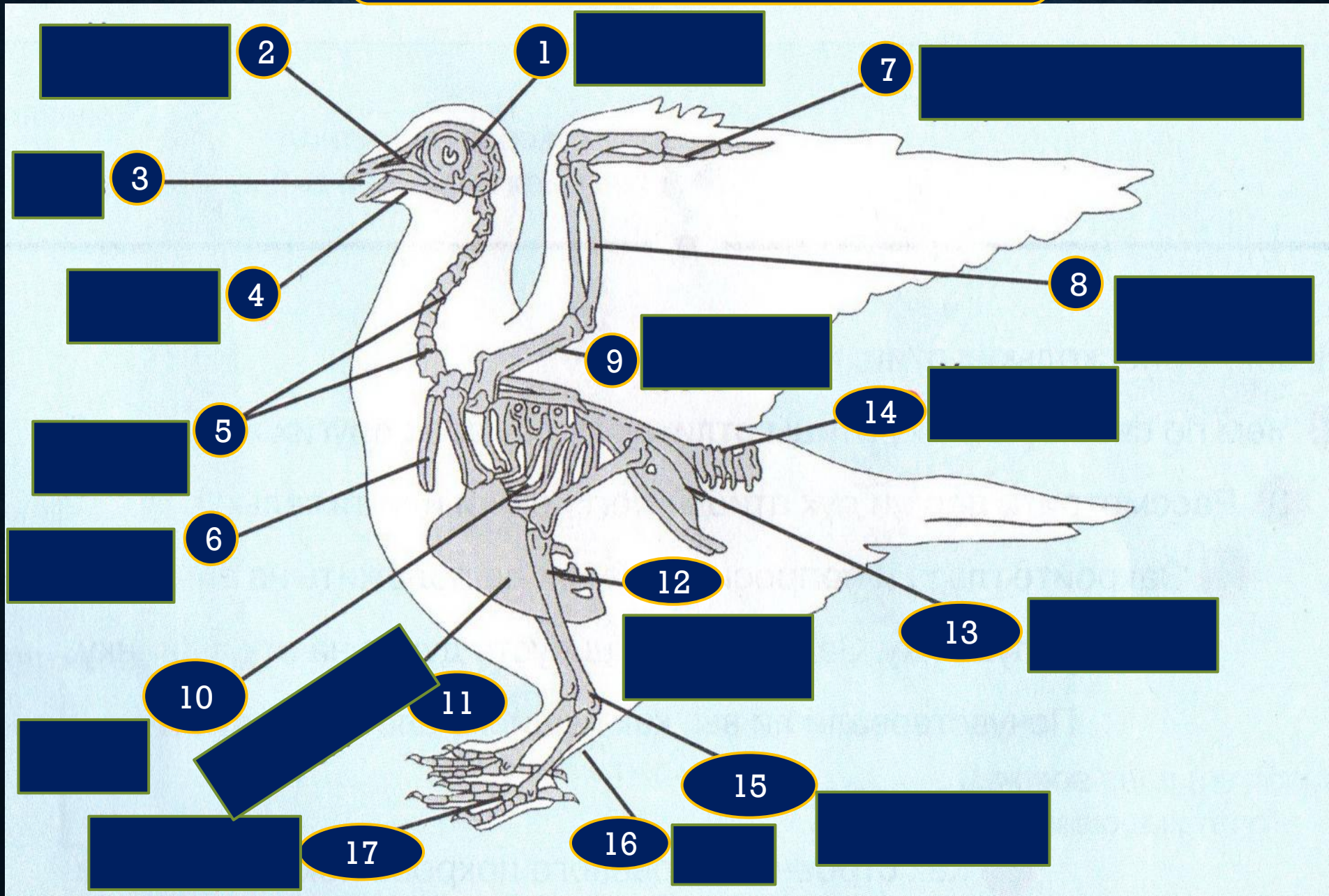

Органы ***пищеварения*** **птицы:**

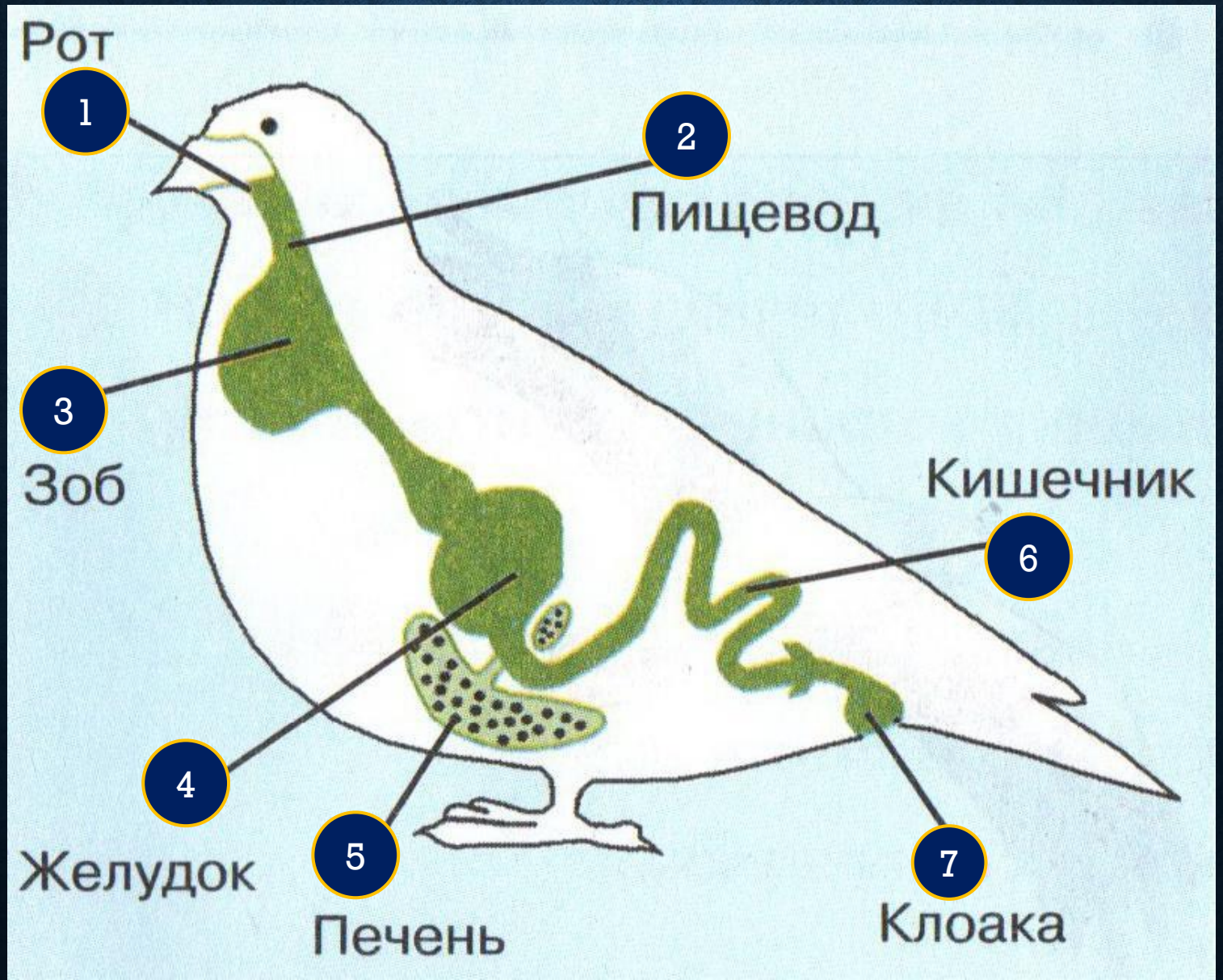

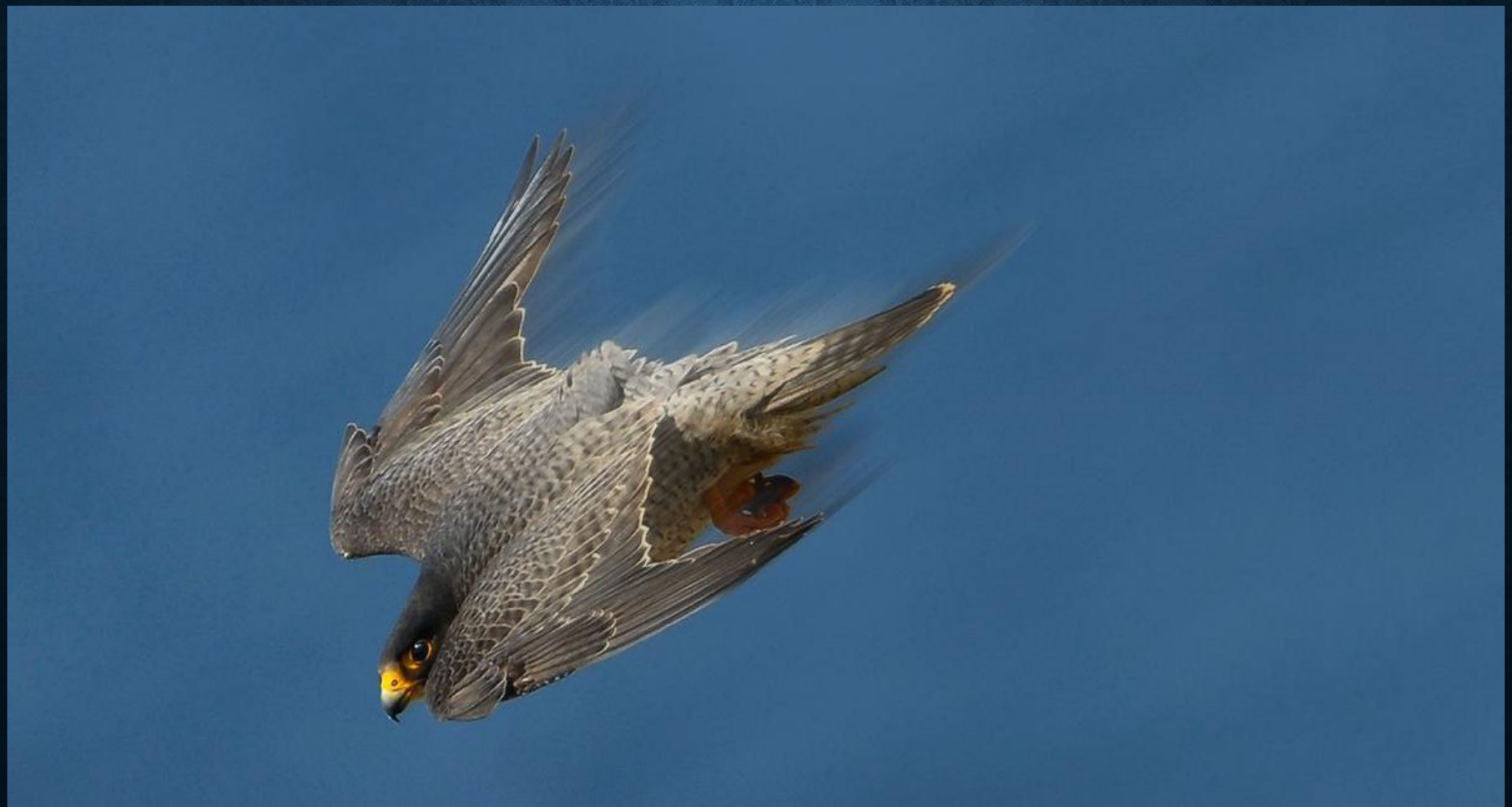

Знаете ли вы , что:

Пикирующий на добычу ***сокол – сапсан*** раз-вивает скорость до ***300 км\ч***, а в горизонталь-ном полёте – до **110 км\ч**.

Характеристика отряда ***дневных хищных*** **птиц**:

1. ***Орлы***, … … … … … … … … … … ***птиц***.
2. Известно … … … .
3. Распространены … … … … … Антарктиды.
4. В основном … … … … … величине.
5. У чёрного ***грифа*** … … … … … … **3м**.
6. Карликовые ***соколы*** … … … … … … **25 см**.
7. Ма**сс**а крупных … … … … … ***грифов***.
8. Оперение … … … … … … … … … … перьев.
9. ***Пуховых*** … … … .
10. ***Голова*** … … … … … … … … у основания.
11. ***Пальцы*** на ногах … … … … … … … … … .

12. ***Дневные хищные*** … … … … … … жизнь.
13. Большинство ***дневных хищных … … … … … … … … .***
14. ***Луни, степные орлы***, … … … … … … земле.
15. Мелкие ***хищники*** … … … … … … … … … .
16. ***Птенцы*** рождаются опуше**нн**ыми, … … … … … … … … … врагов.
17. Питаются ***хищные птицы*** … … .
18. Все ***хищные птицы*** … охране.

Д/з:

1. Учить слова
2. Письме**нн**о ответить на вопросы с. 145 (1,2) где № 29

«Городские птицы»

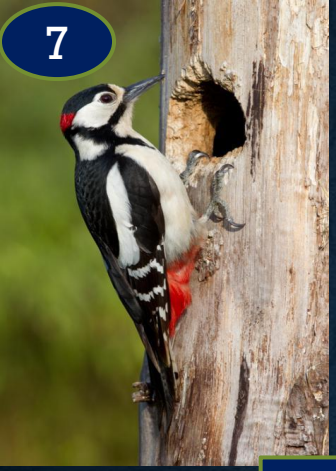

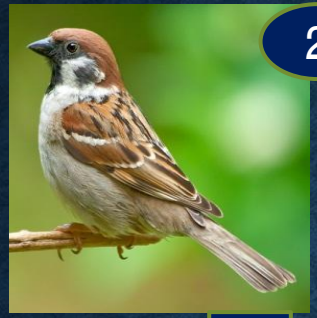

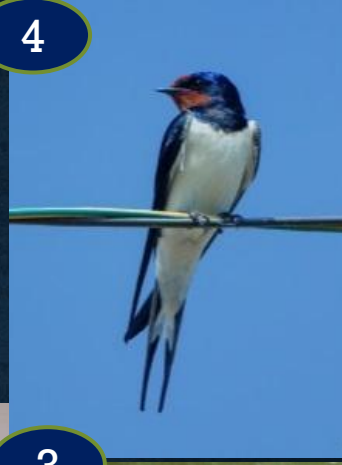

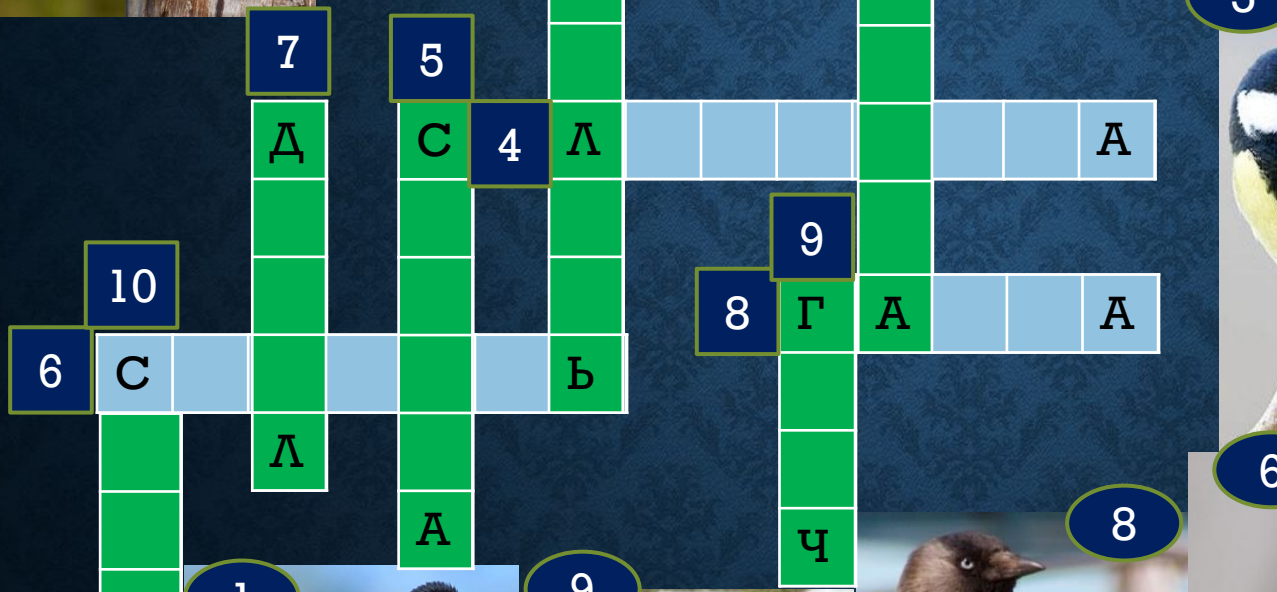

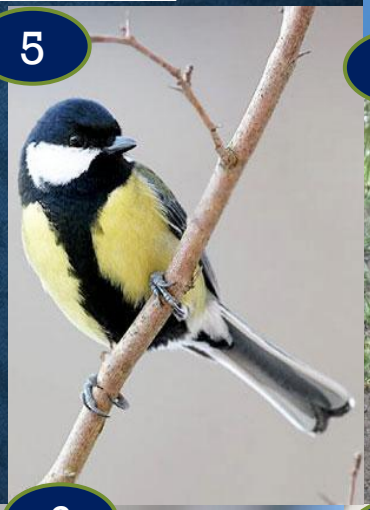

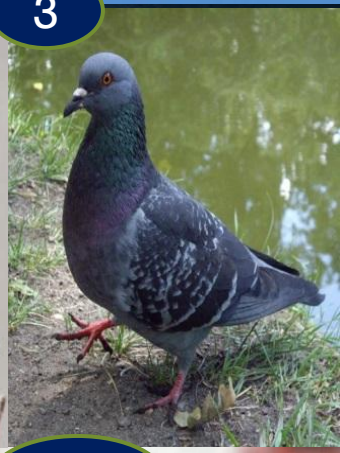

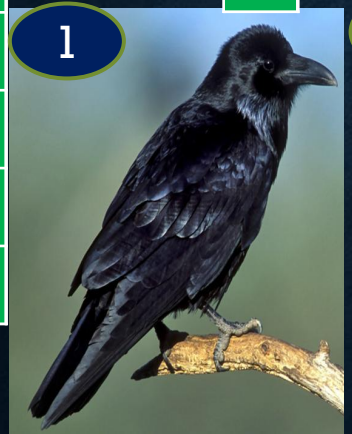

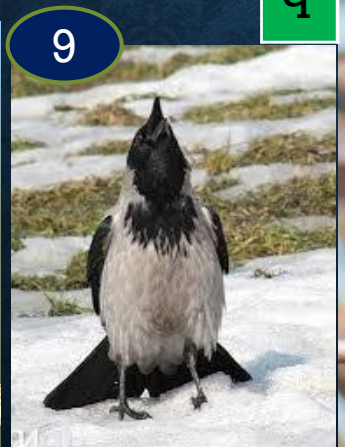

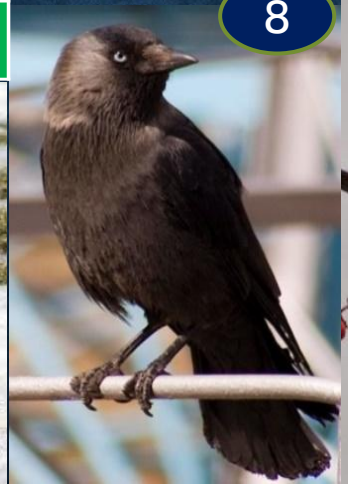

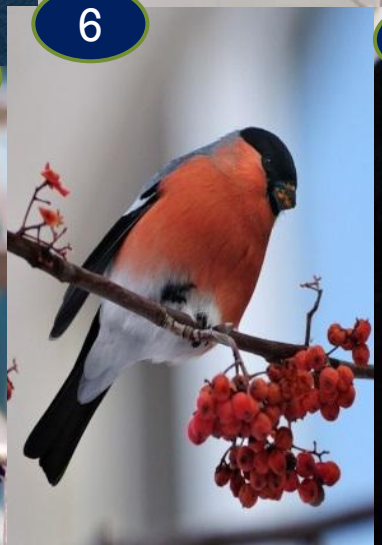

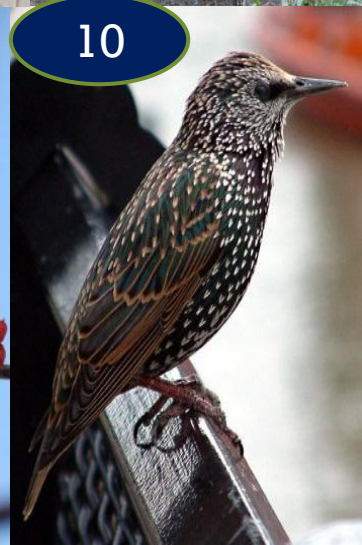

«Перелётные птицы»

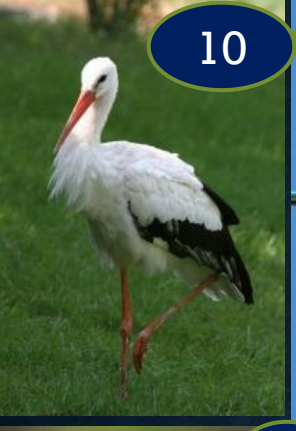

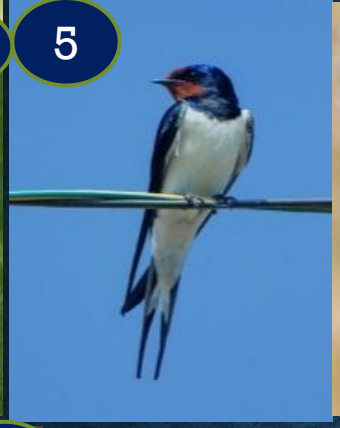

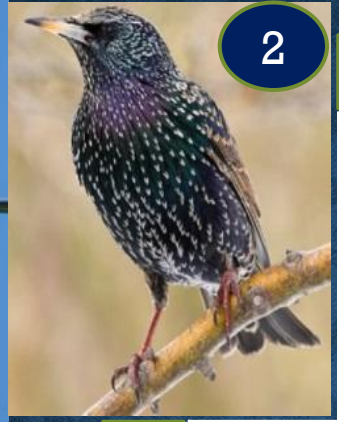

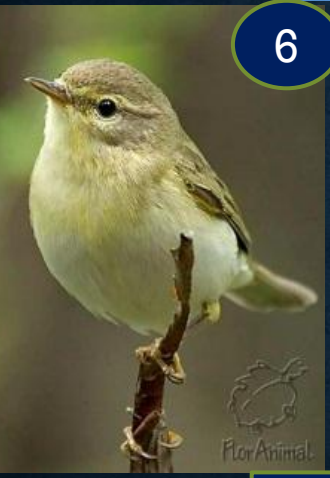

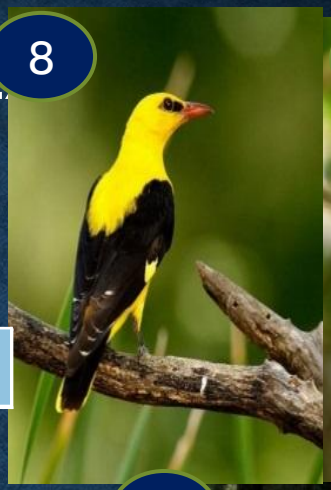

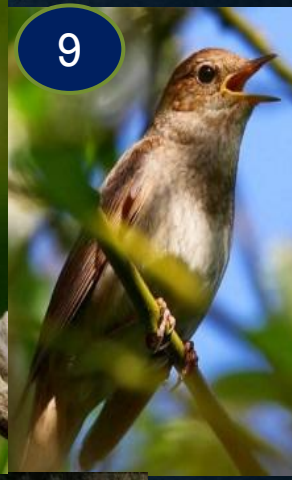

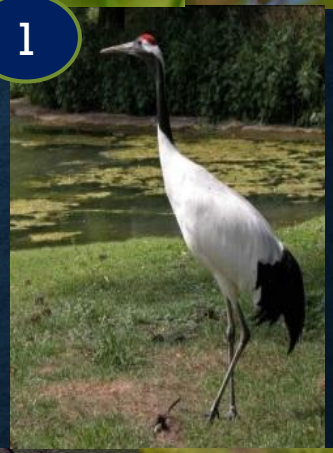

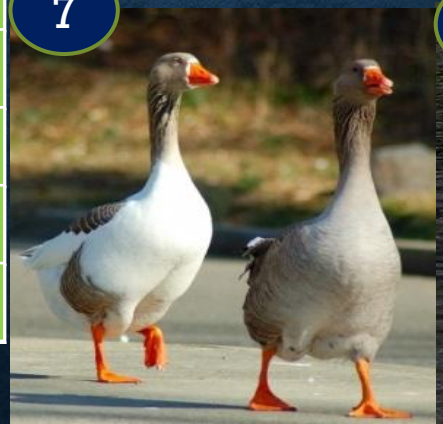

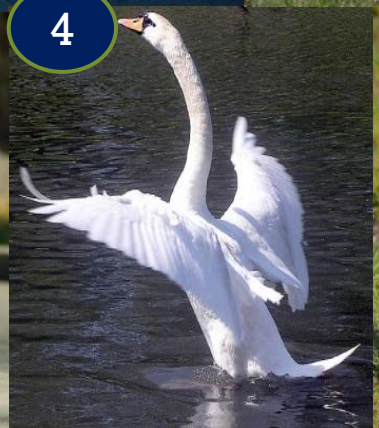

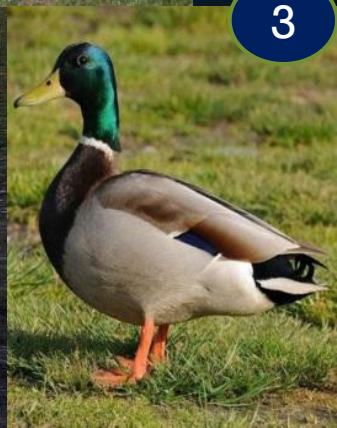

1 Ж

2 С Ц

3 К

4 Л Ь

5

6 С В Й

7 Г И

8 А

9 П А

10 А Т

Перелётные **птицы:** ***Городские*** **птицы:**

Дневные ***хищные*** птицы: *Ночные* ***хищные*** птицы:

В *скелет* птицы входит:

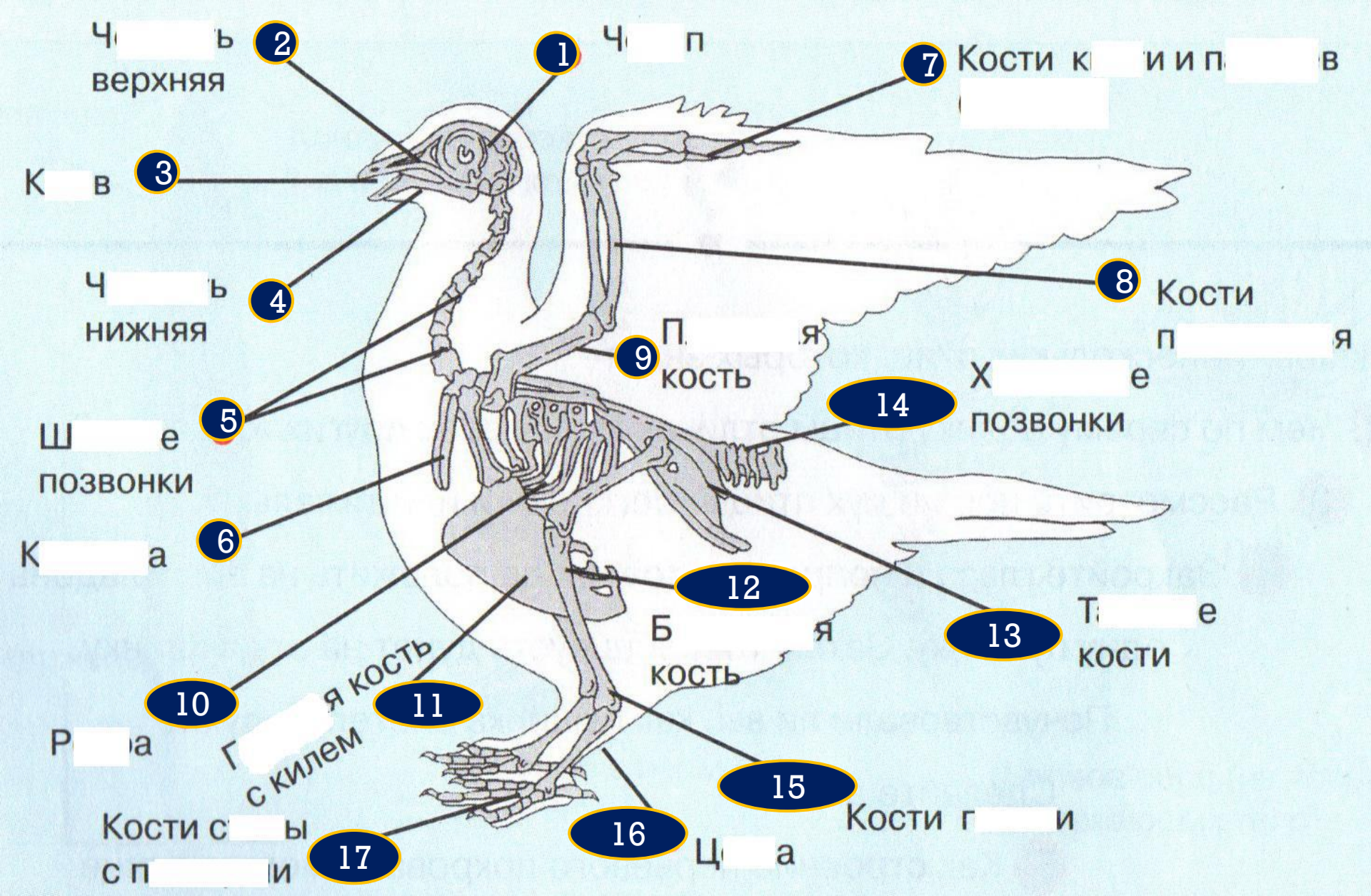

Органы ***пищеварения*** **птицы:**

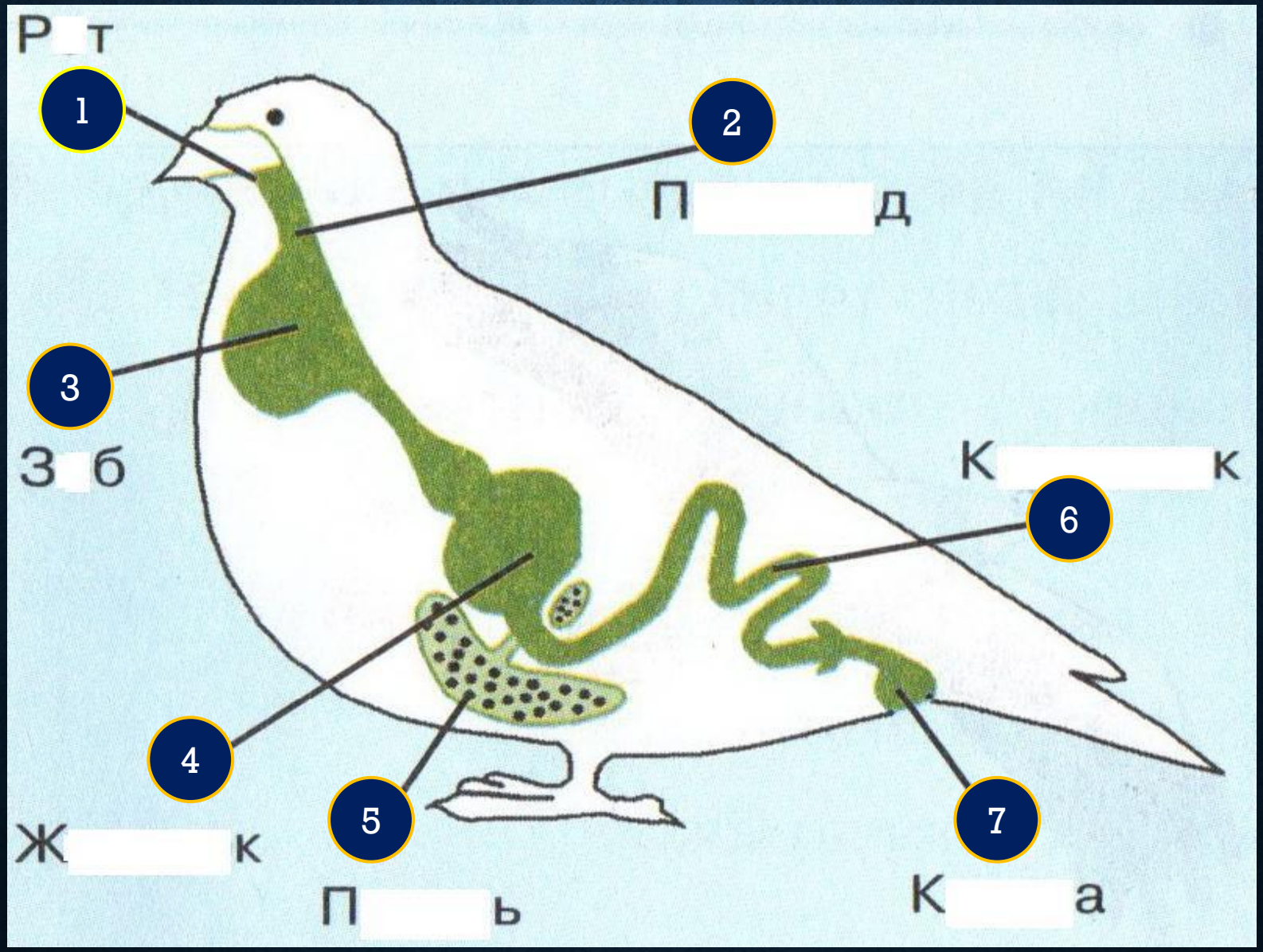

К *отрядам* птиц относятся:

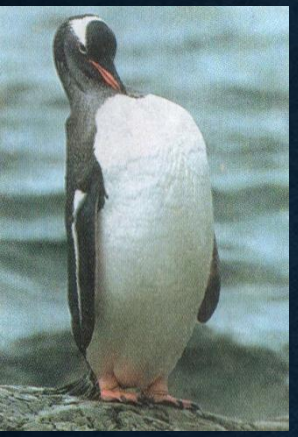

1. П . . . . . ы

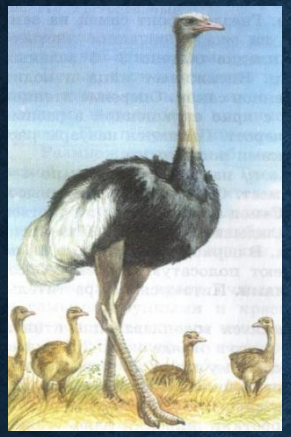

2. С . . . . . е

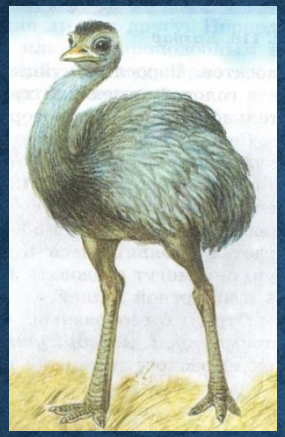

3. Н . . . . . е

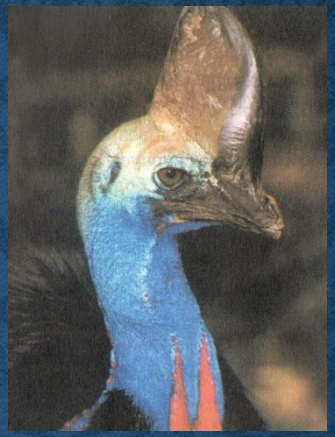

4. К . . . . . е

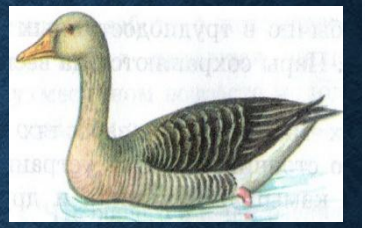

5. Г . . . . . е

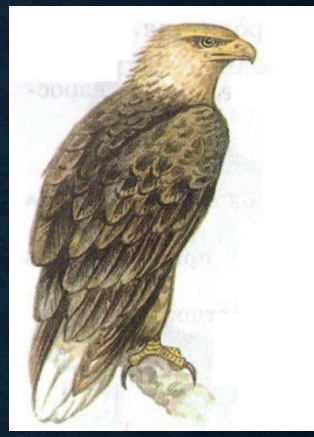

6.

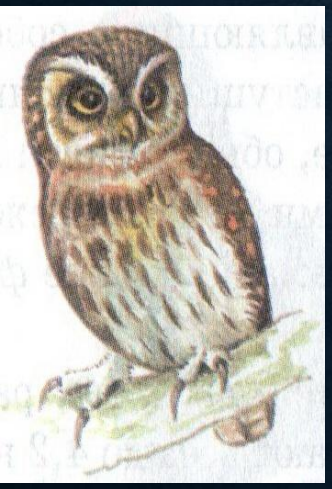

Дневные х . . е птицы

7.

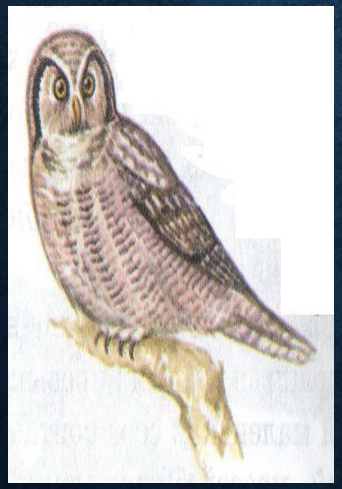

Ночные х . . е птицы

8. С . . ы

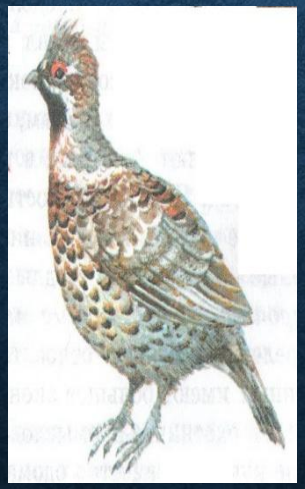

9. К . . . . . е

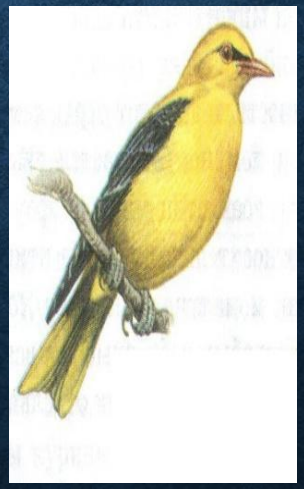

10. В . . . . . е

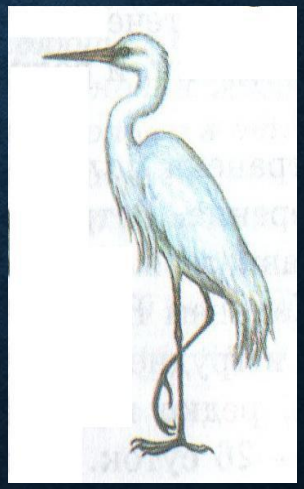

11. Г . . . . . е

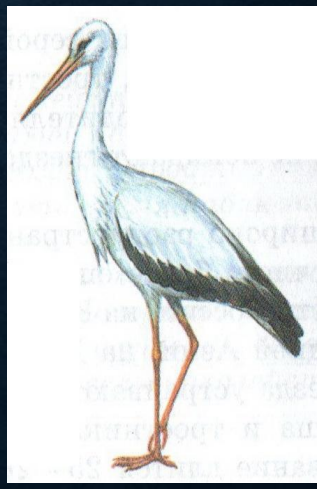

12. А . . . . . е

К отряду ***Пингвинов*** относятся:

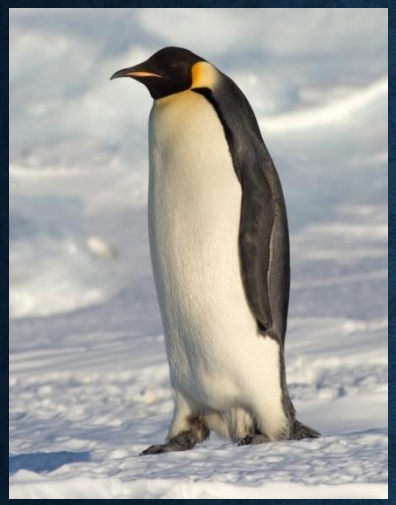

1.

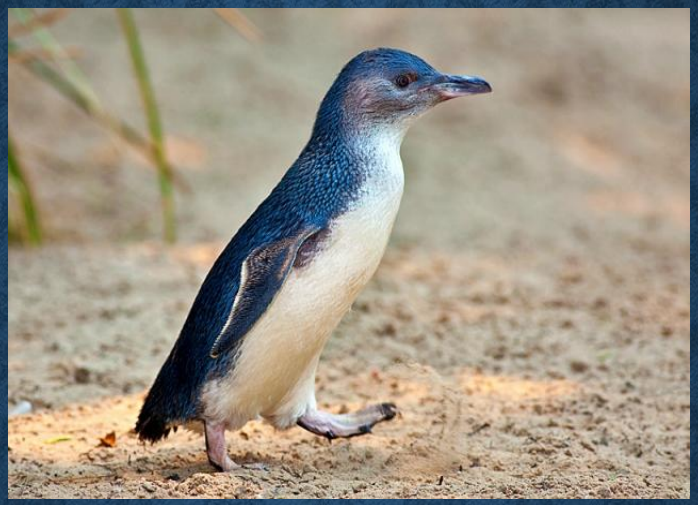

Пингвин и . . . . . й

2.

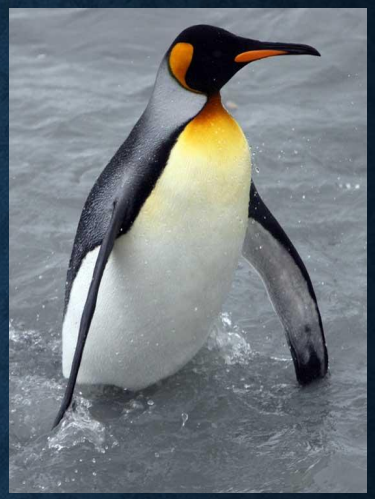

Пингвин м . . . й

3.

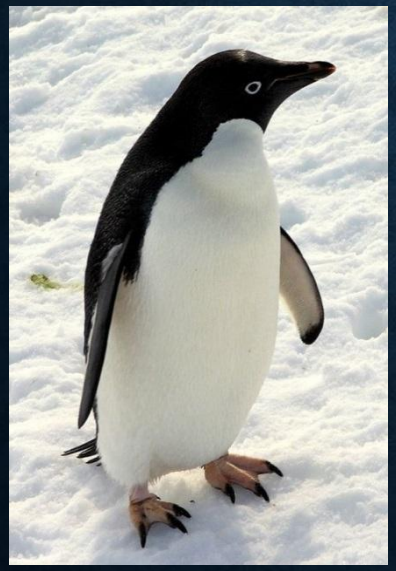

Пингвин к . . . . . й

4. А . . . ь

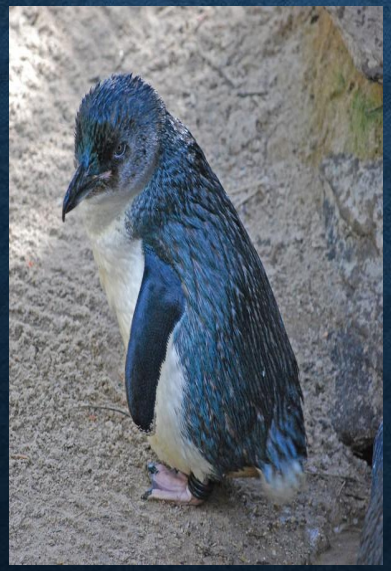

5. Пингвин с . . . й

Органы ***дыхания*** **птицы:**

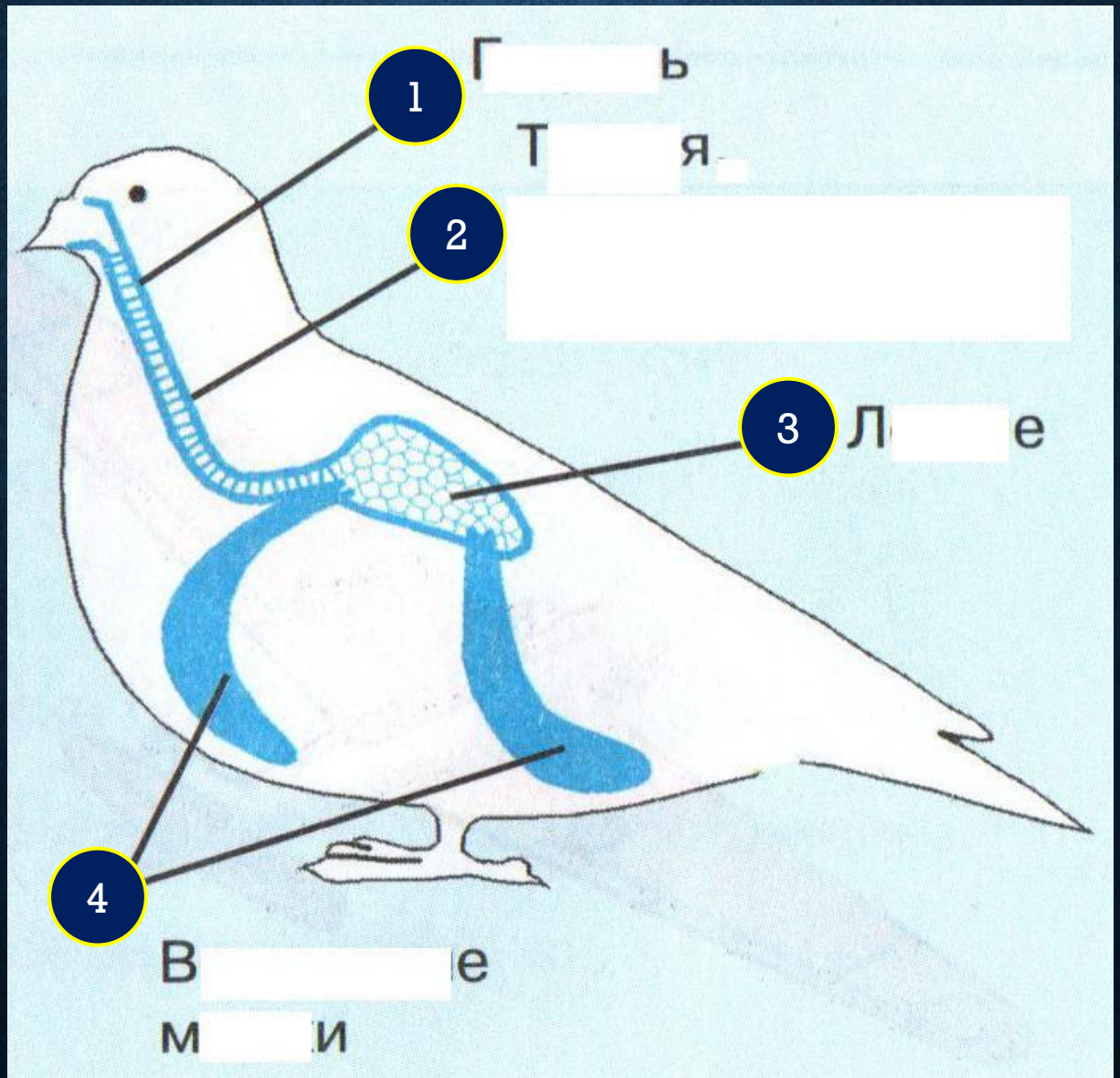

Перелётные птицы:

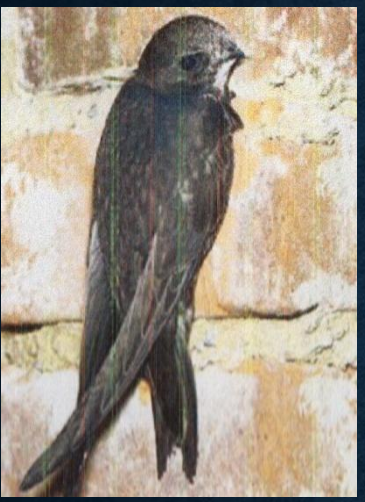

1. С . . . ж

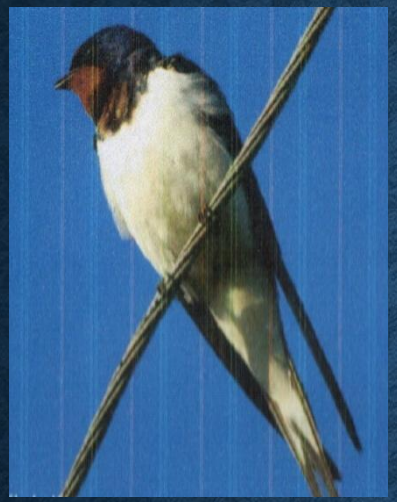

2. Л . . . . . а

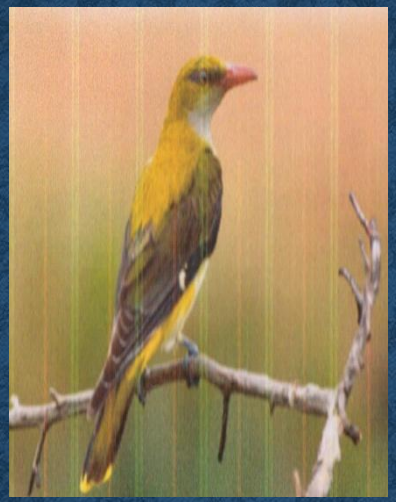

3. И . . . . а

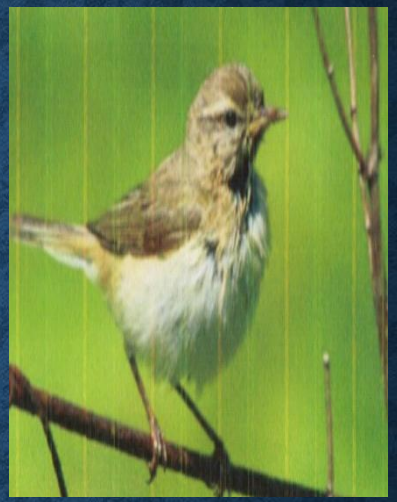

4. П . . . . . а

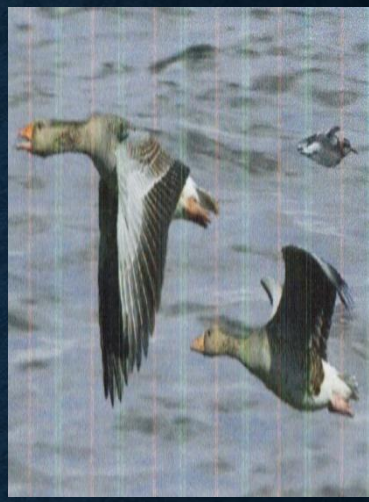

5. Г . . и

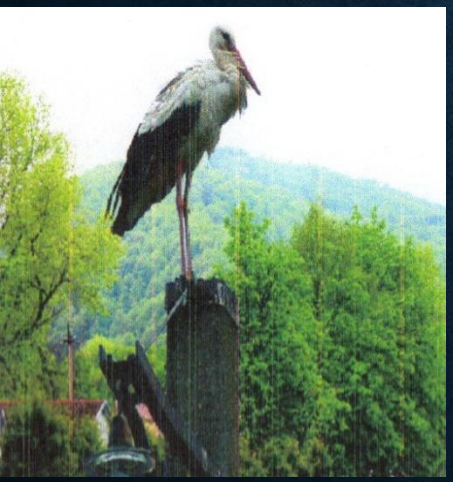

6. А . . т

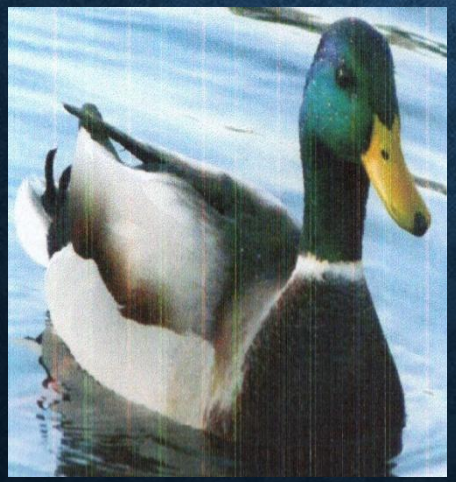

7. К . . . . а

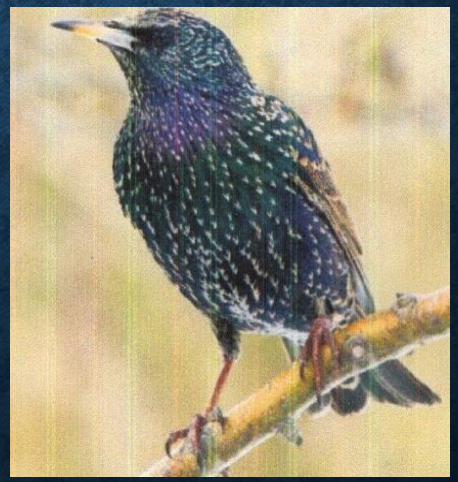

8. С . . . . . ц

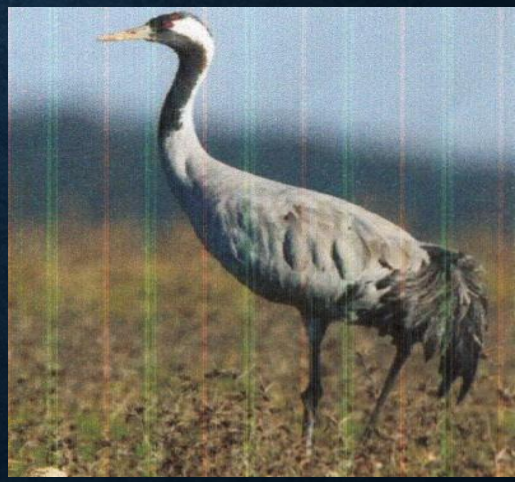

9. Ж . . . . . ь

Городские птицы:

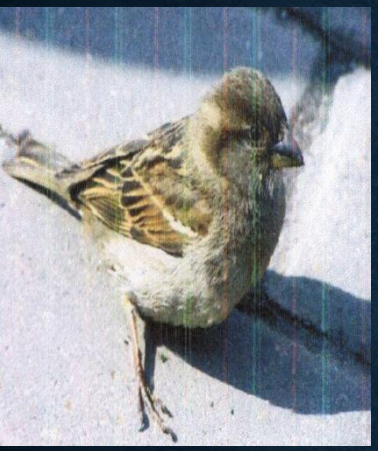

В.....й

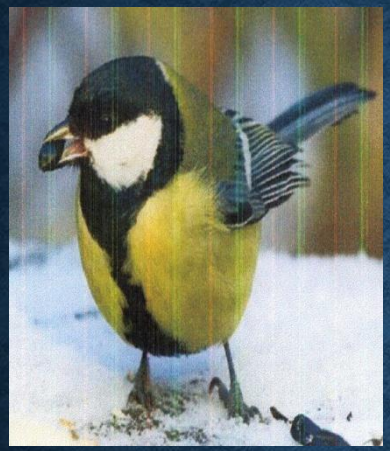

С....а

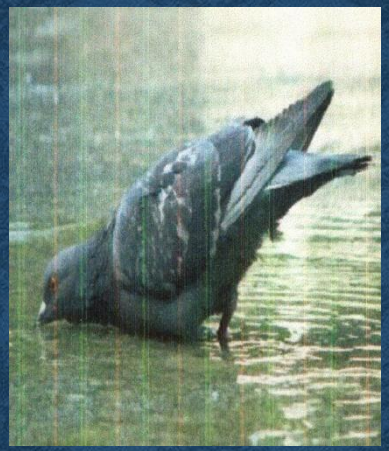

Г....ь

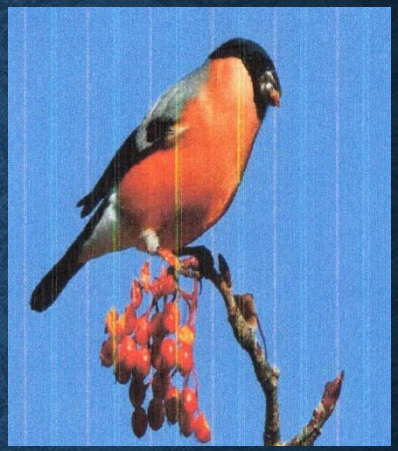

С.....ь

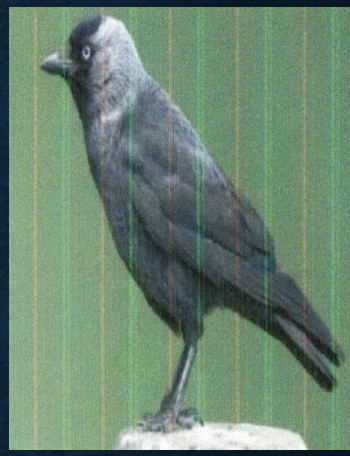

Г...а

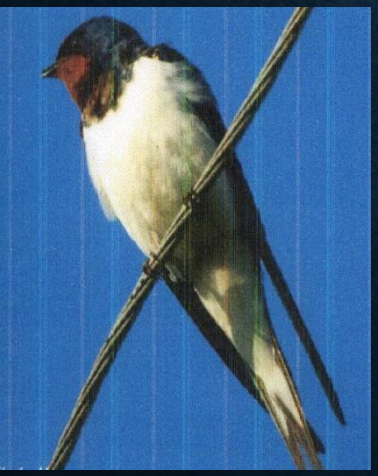

Л.....а

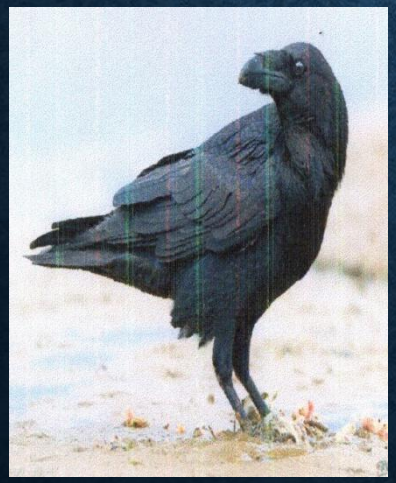

В....а

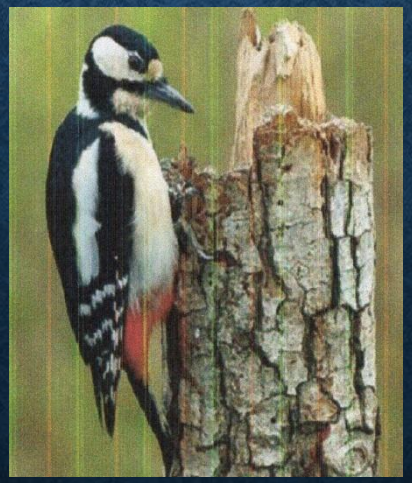

Д...л

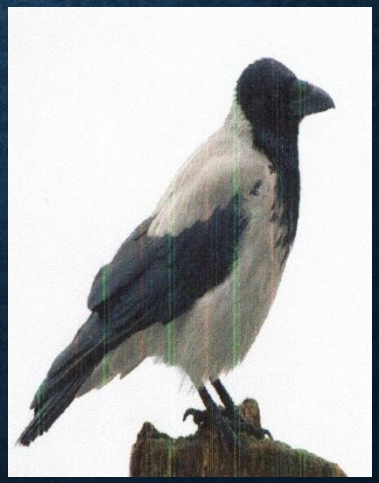

Г..ч

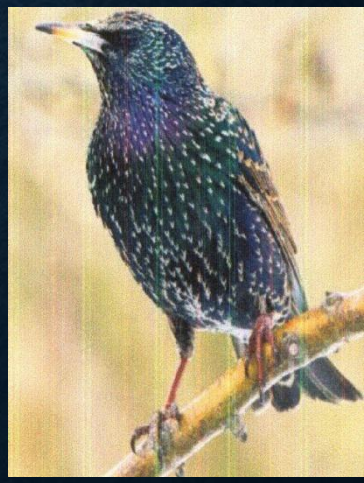

С.....ц

Внешнее строение **птицы:**

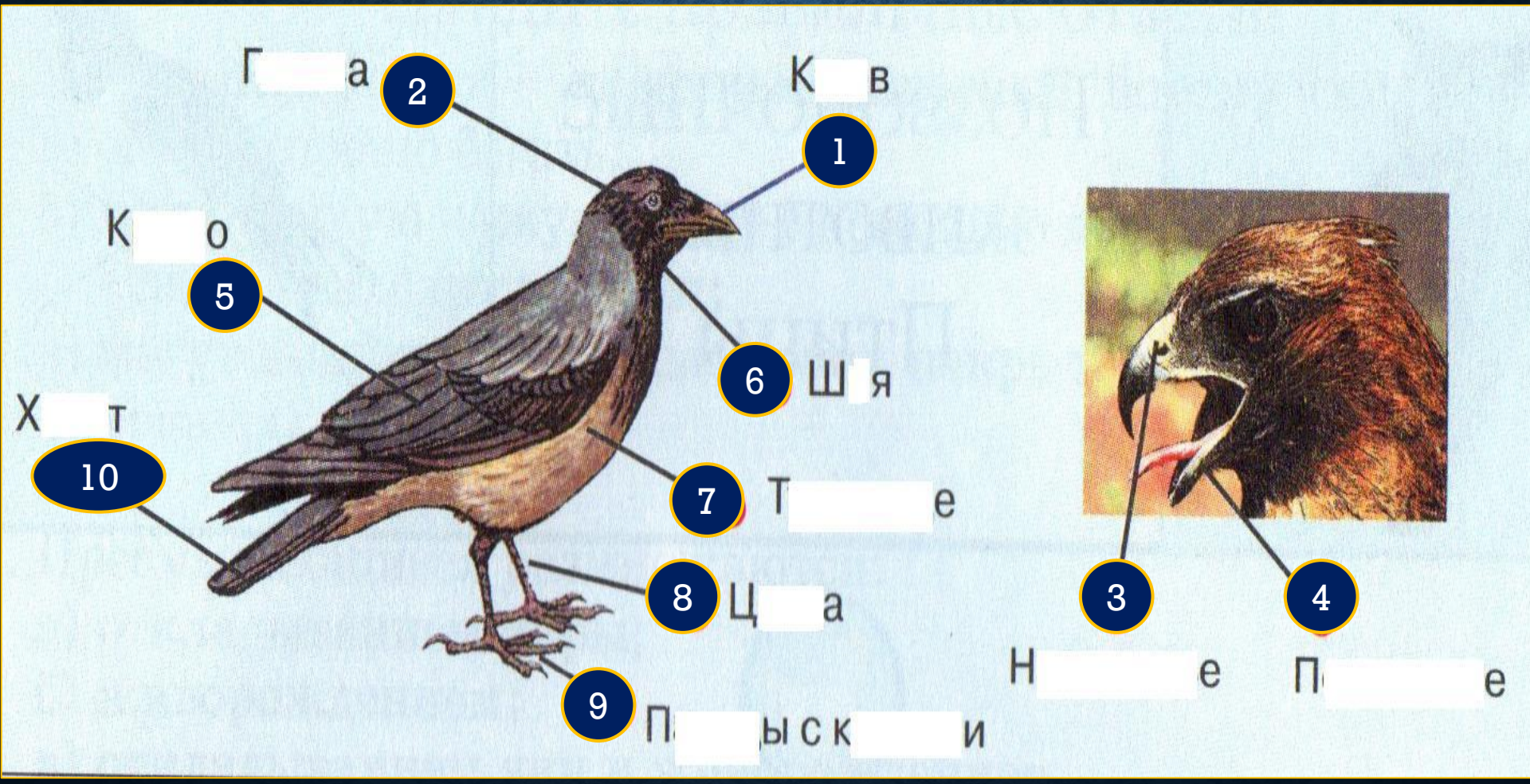

Строение ***перьев***:

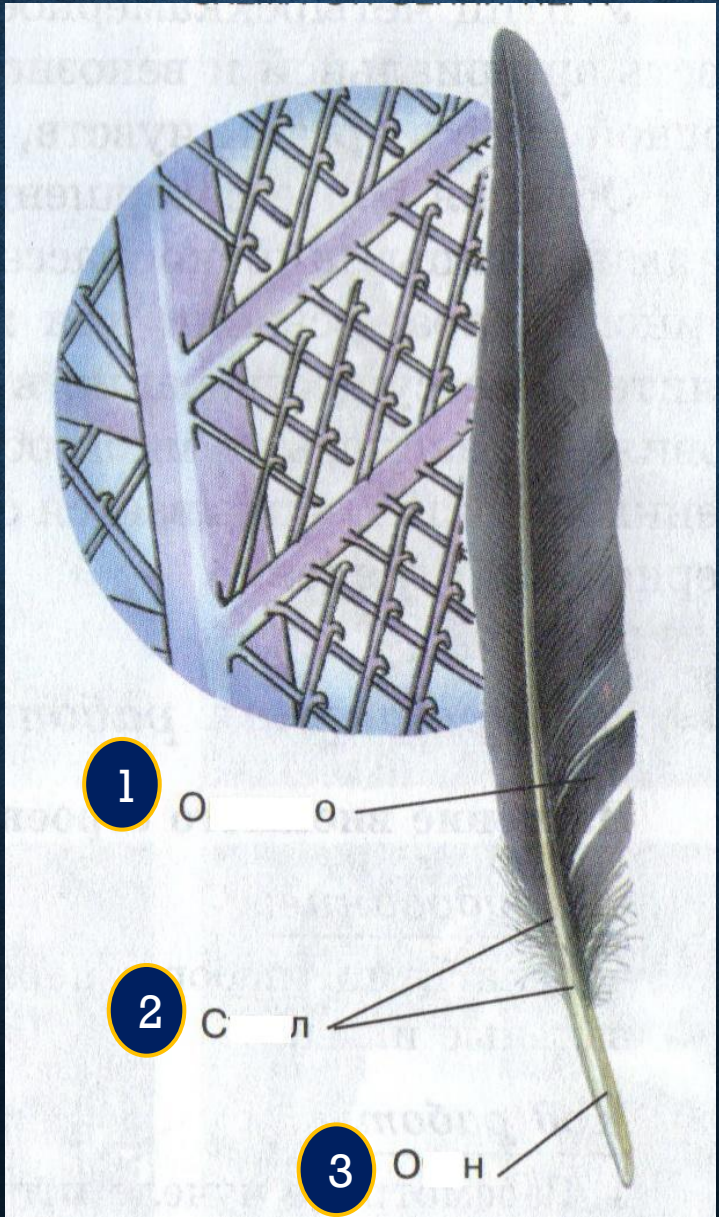

Перья птиц:

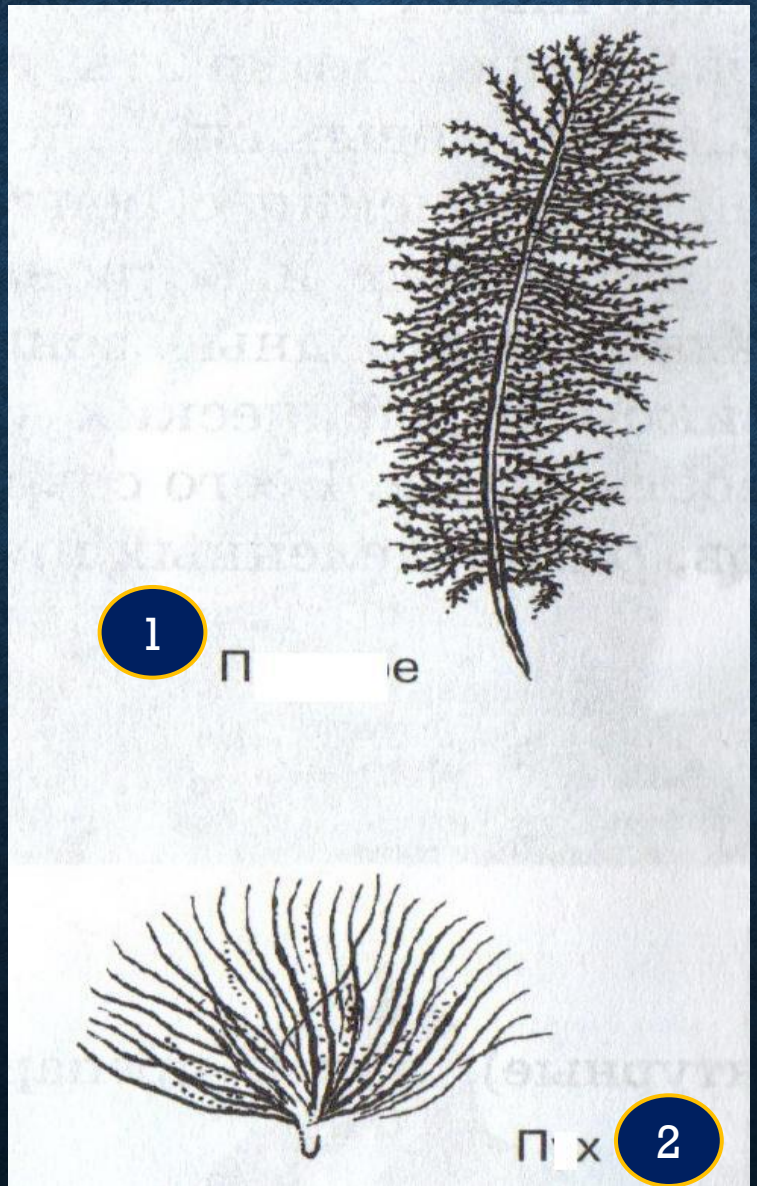

Строение ***крыла*** **птицы:**

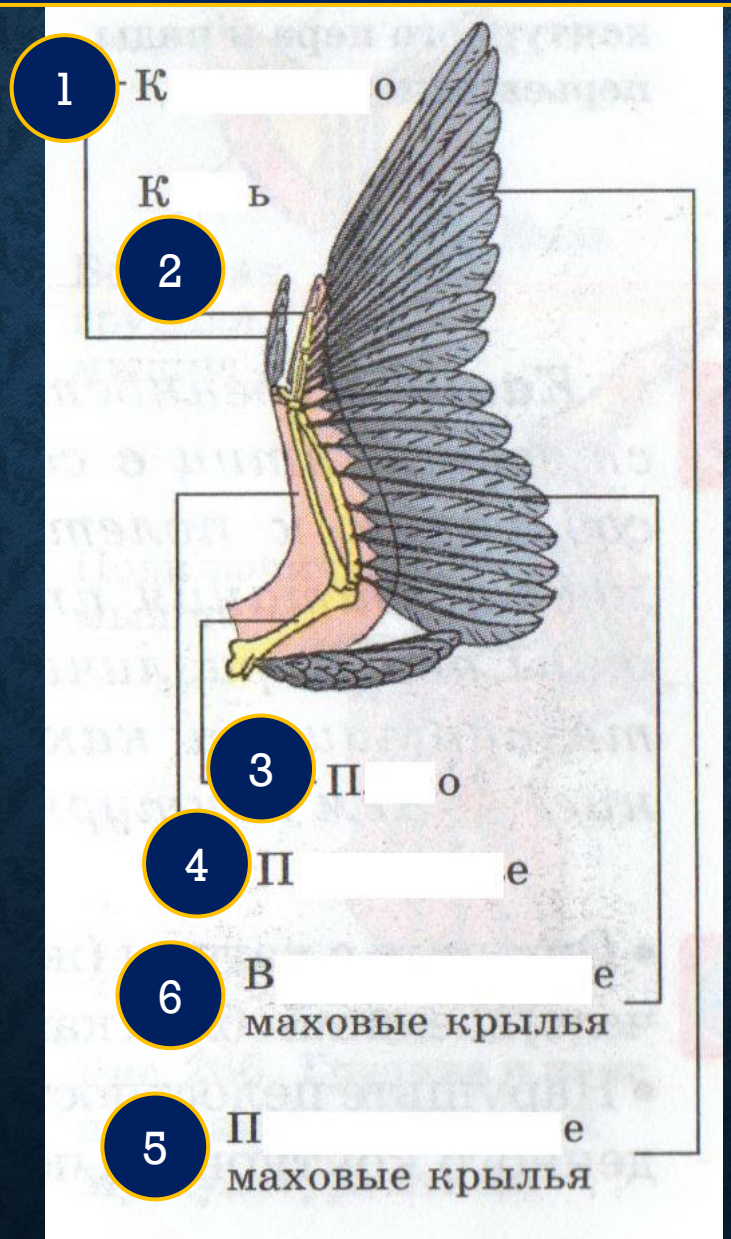

Значение **птиц:**

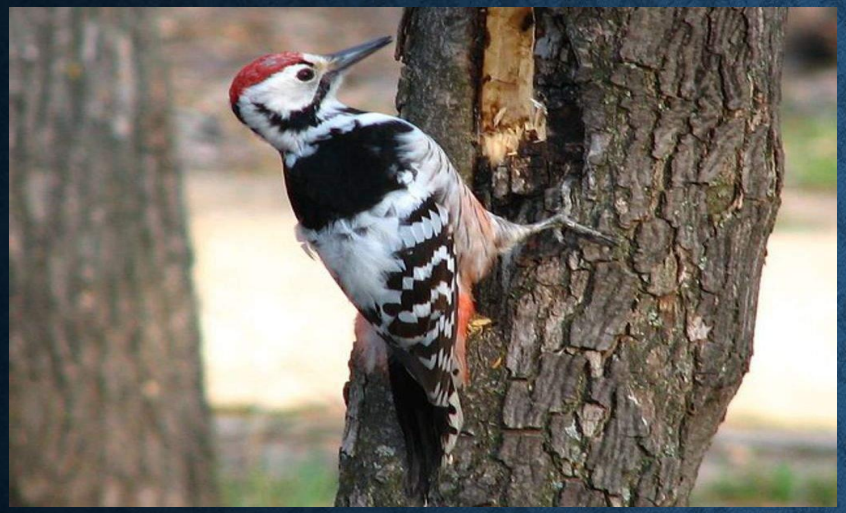

1.

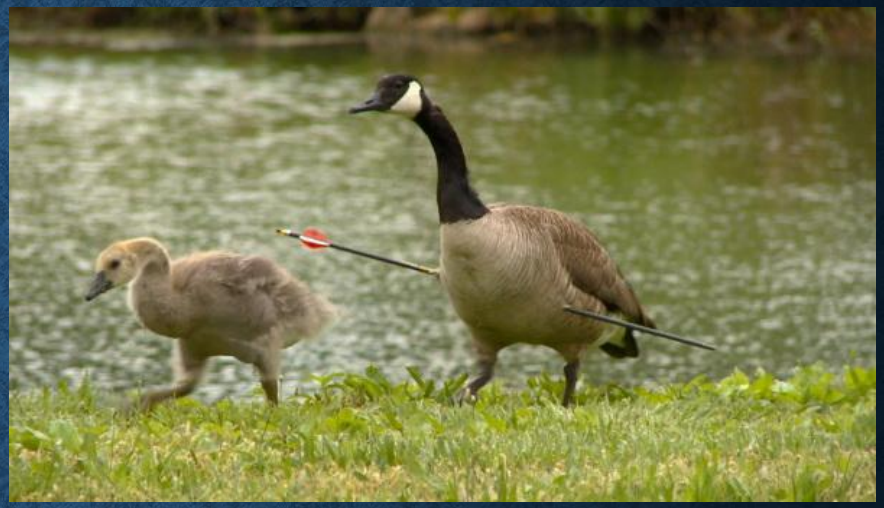

«***С . . . . . ы***»

2.

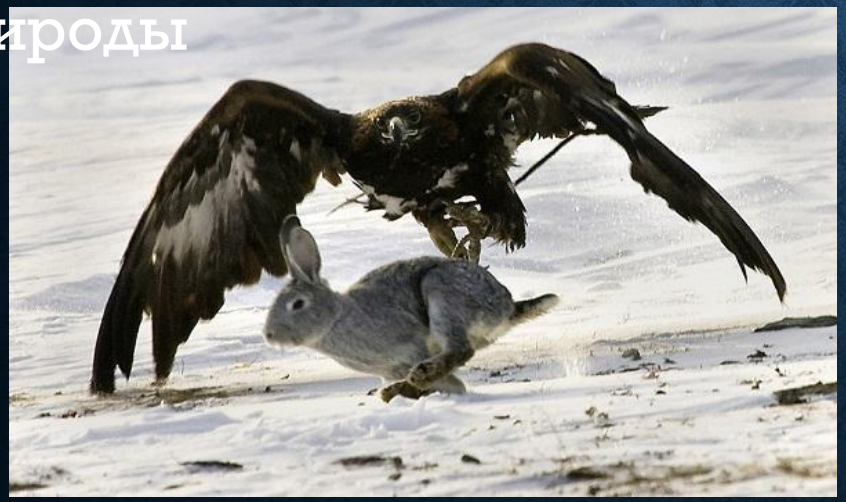

О . . . . т охоты

природы

3.

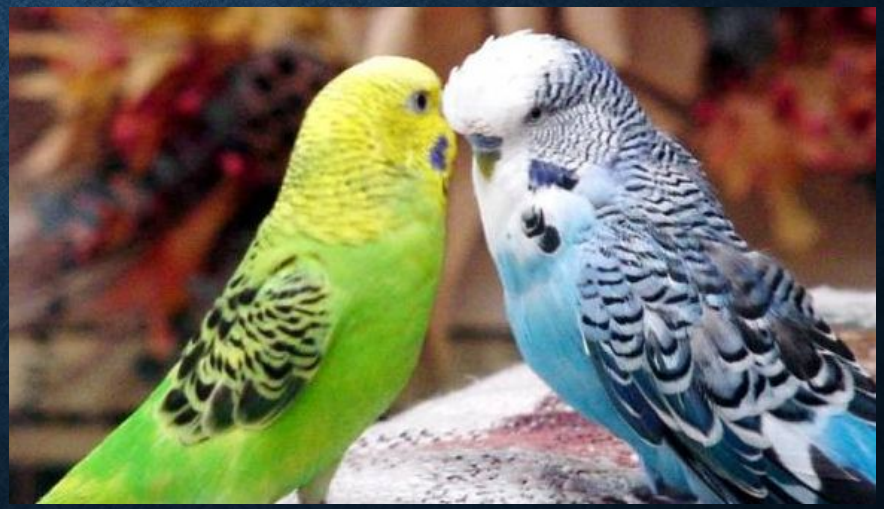

К . . . . . ы пищевых цепей

4.

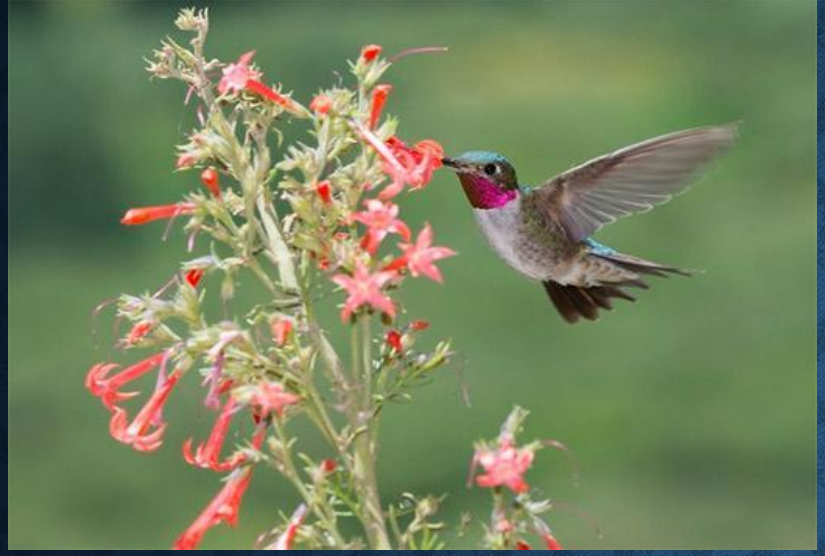

Э . . . . . е значение

5.

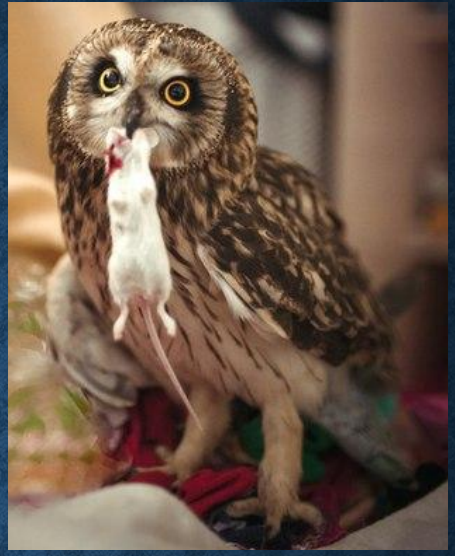

О . . . . . и насекомых

6.

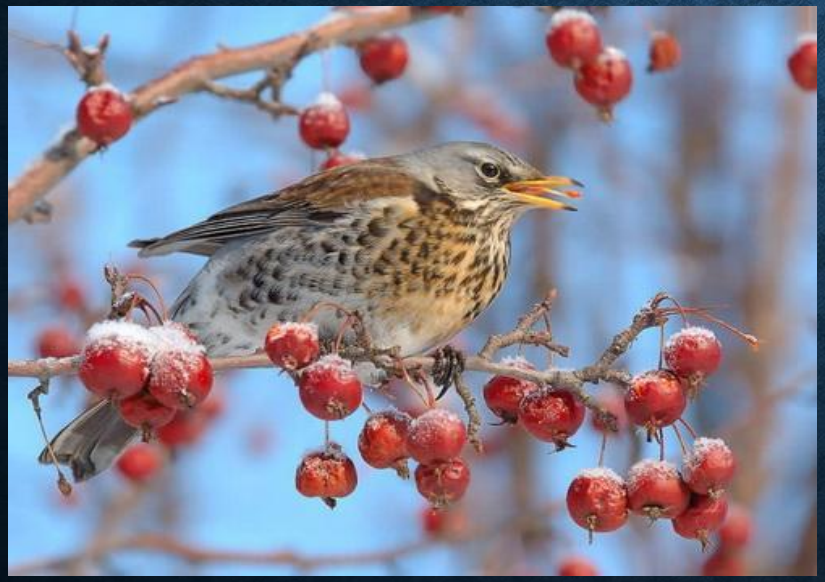

У . . . . . т вредных насекомых и гызунов.

7.

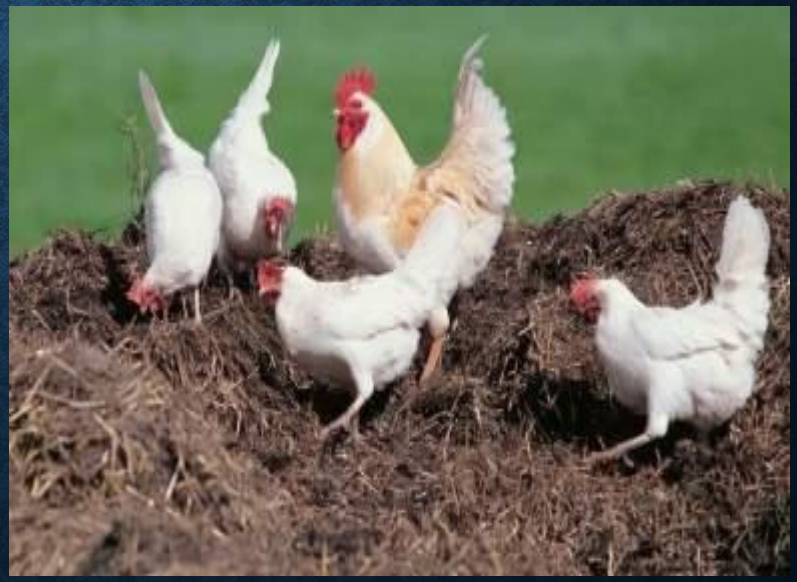

Р . . . . . и семян и плодов

8. Птичий *п . . . т*