Тема урока:
«Движение тела, брошенного вертикально вверх»

Подготовила:
учитель физики
МБОУ СОШ п. Солидарность
Шацких И.Н.

Повторение.

Вариант 1	*Вариант 2*
1. Запишите первый закон Ньютона.	1. Запишите второй закон Ньютона.
2. Запишите третий закон Ньютона.	2.Какое движение называется свободным падением?
3.Почему в реальных условиях падение птичьего пера и падение железного шарика происходят с различным ускорением?	3. Что необходимо предпринять, чтобы падение с некоторой высоты на землю развернутой газеты и камня происходило с одинаковым ускорением?
4.Запишите формулы для нахождения проекций скорости и пути тела, свободно падающего вниз.	4.Запишите формулы для нахождения проекций скорости и пути тела, свободно падающего вниз.

Движение тела, брошенного вертикально вверх

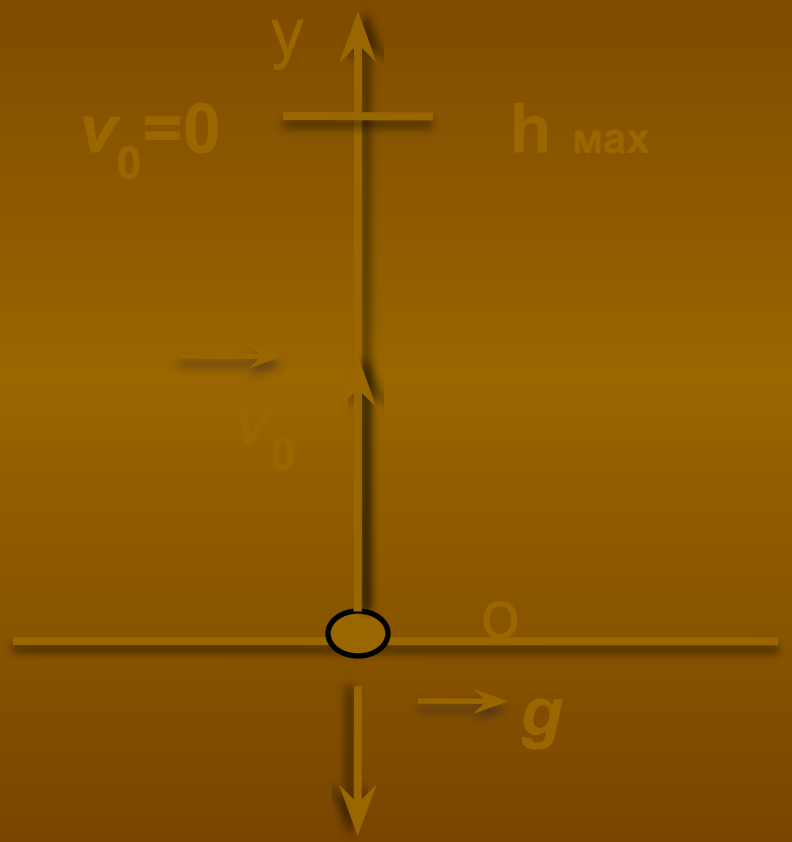

h_{max} – максимальная высота подъема тела

t_1 – время подъема тела

v_0 – начальная скорость тела

v – мгновенная скорость

h – высота в момент времени t

$h_{max} = \frac{v_0^2}{2g}$

$t_1 = \frac{v_0}{g}$

$v = v_0 - gt$, $h = v_0 t - \frac{gt^2}{2}$

Тело брошено вертикально вверх $g_y<0$	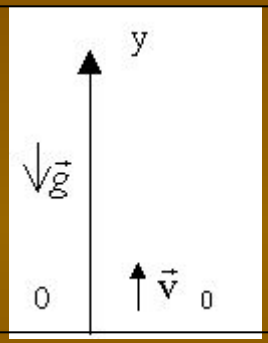	Скорость	$v = v_0 - gt$
		Перемещение	$h = v_0 t - \frac{gt^2}{2}$
		Координата	$y = y_0 + v_0 t - \frac{gt^2}{2}$

Решите задачи:

- 1.С какой скоростью начинает двигаться прыгающий на батуте спортсмен, если за 1,2 секунды подъема его скорость уменьшается до 0? Какова при этом высота прыжка спортсмена? (Сопротивлением воздуха пренебречь)
- 2.На сколько уменьшается скорость сигнальной ракеты, пущенной вертикально вверх, за любую секунду её полета? за 0,5 секунды? (сопртивлением воздуха пренебречь)

Домашнее задание:

- § 14
- Упр. 14
- Лабораторная работа №2 (изучить)