Урок математики

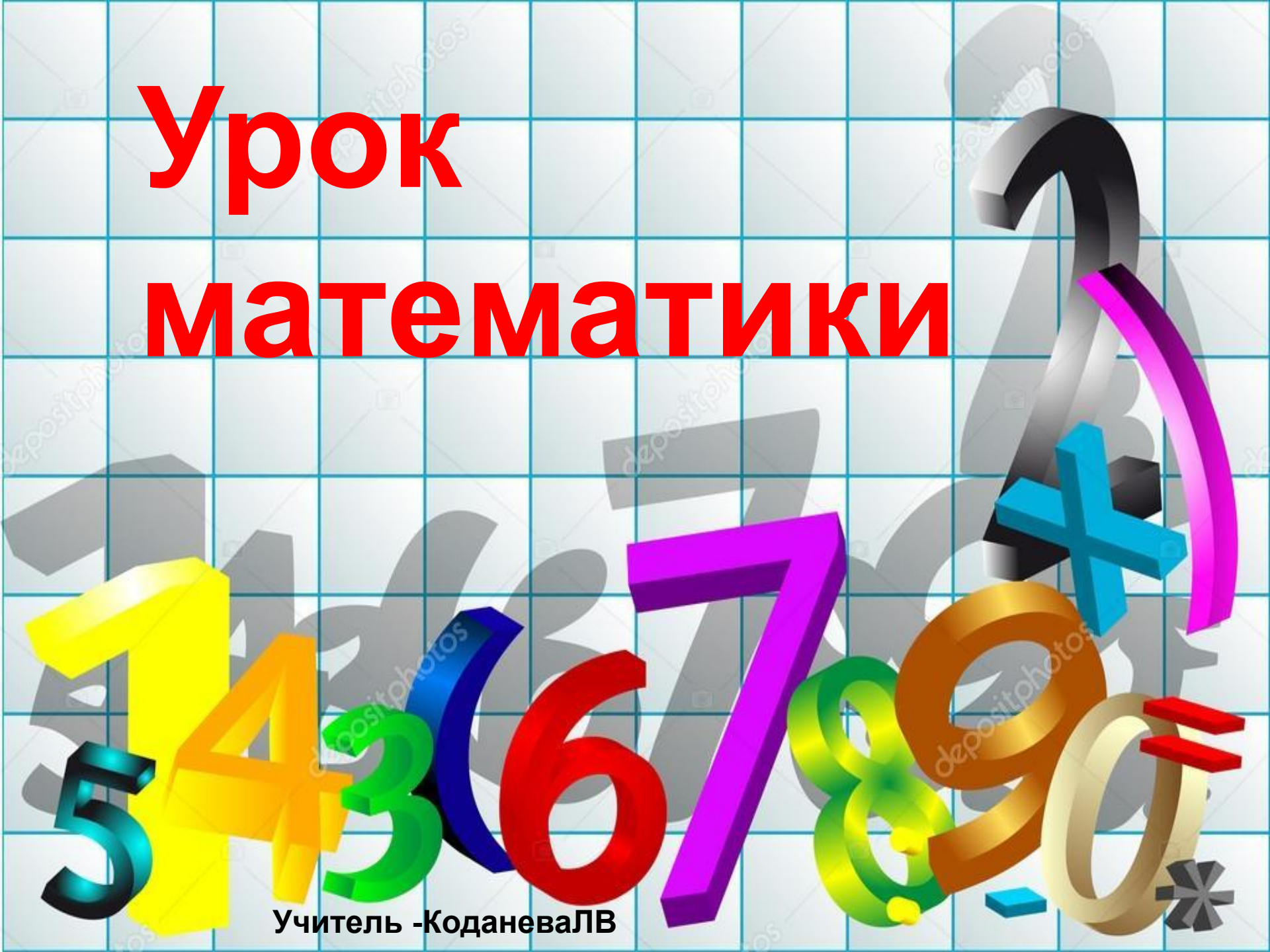

Учитель -КоданеваЛВ

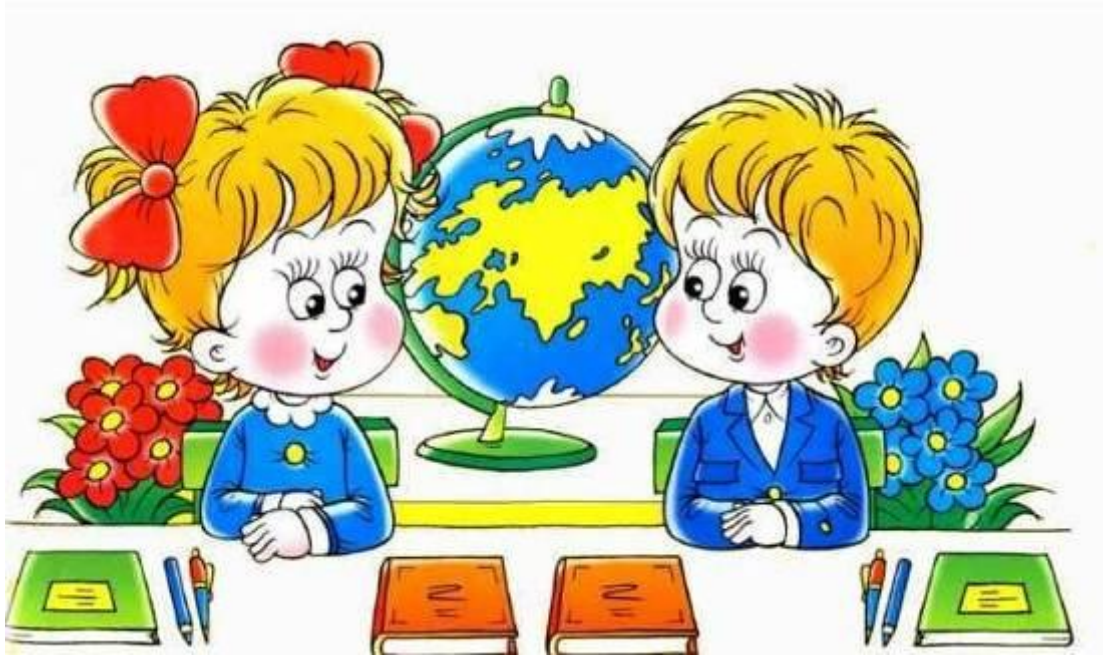

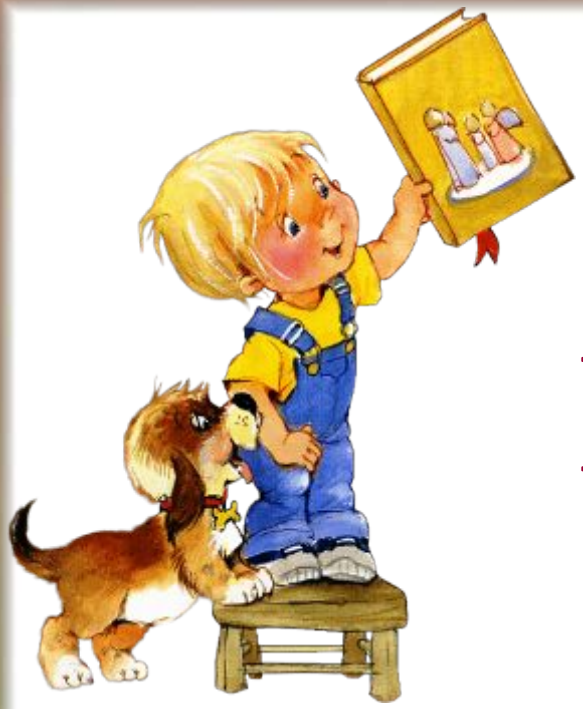

Продолжи ряд!

12	14	16		

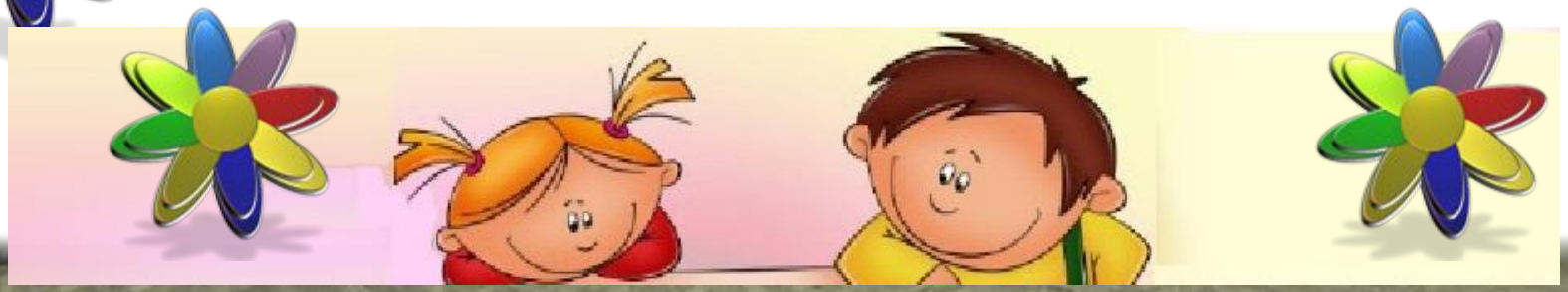

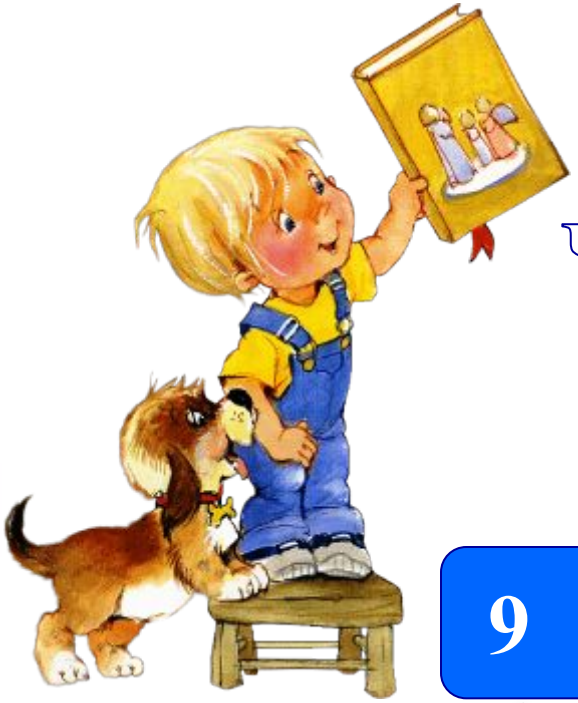

Какие числа спрятали птички?

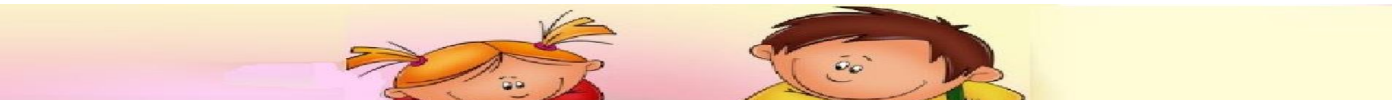

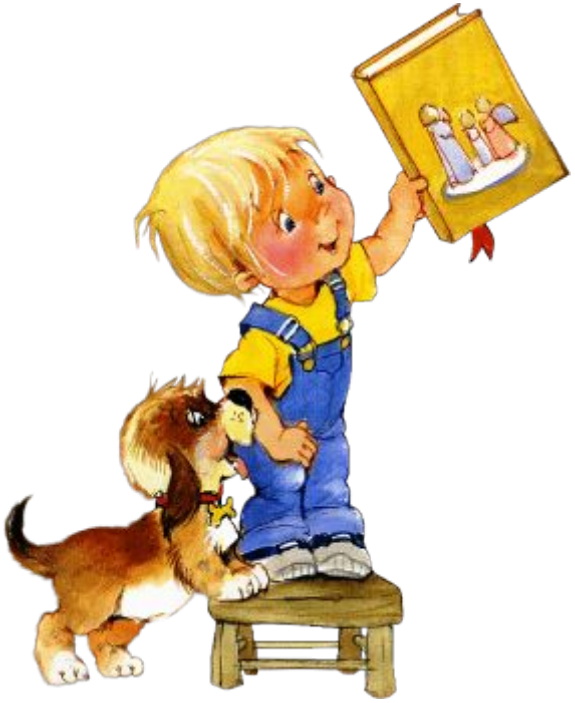

9 – ☐ = 2

13 + ☐ = 14

☐ + 4 = 7

☐ –9 = 5

10 + ☐ = 16

70 + ☐ = 80

☐ – 9 = 9

☐ – 20 = 0

Переведи!

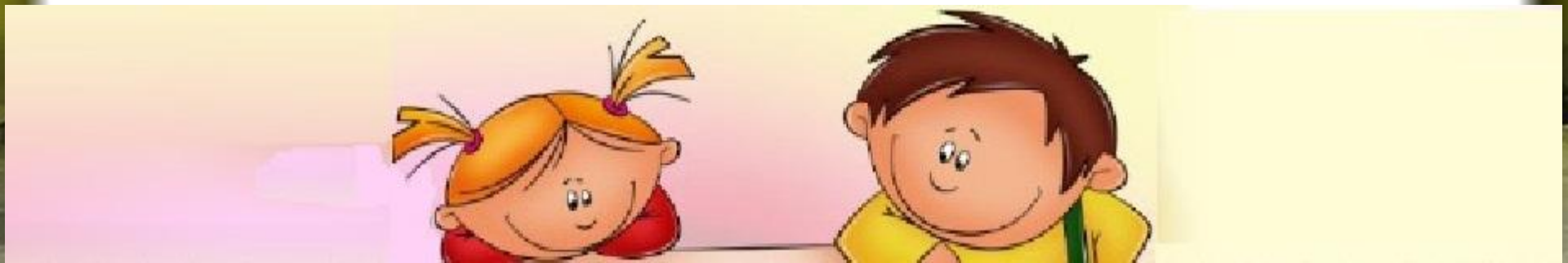

1 дм = ……см

1дм 2 см = …… см

14 см = ….. дм ……см

20 см = ….. дм

ЧТО ЛИШНЕЕ?

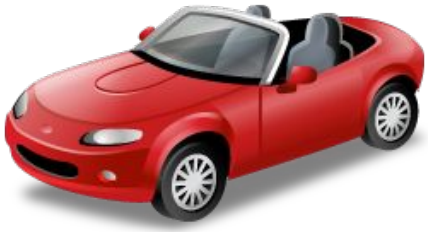
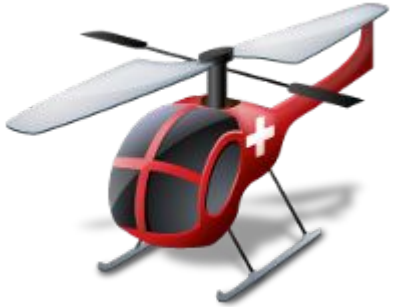
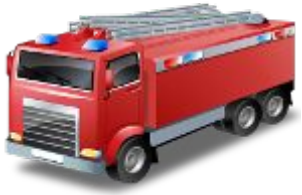
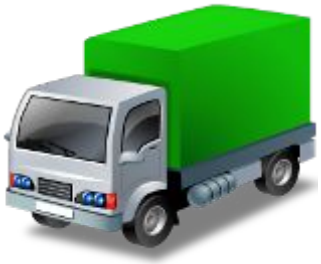

?

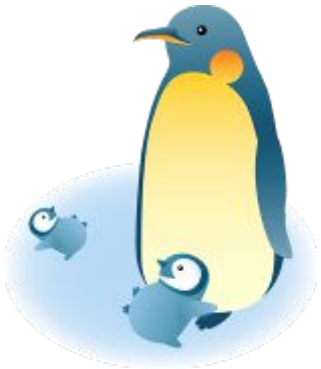
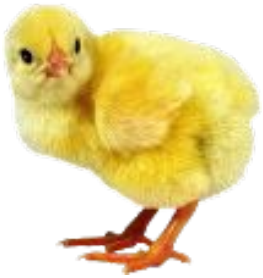
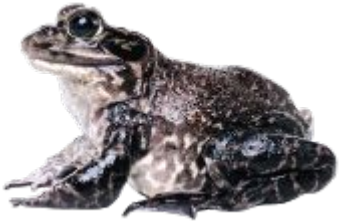
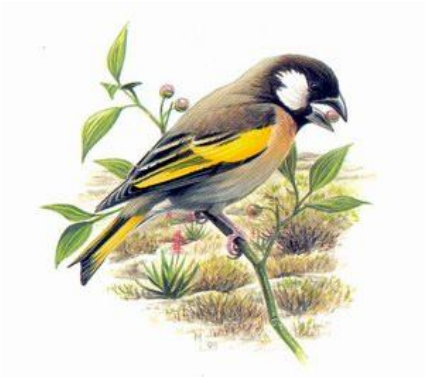

?

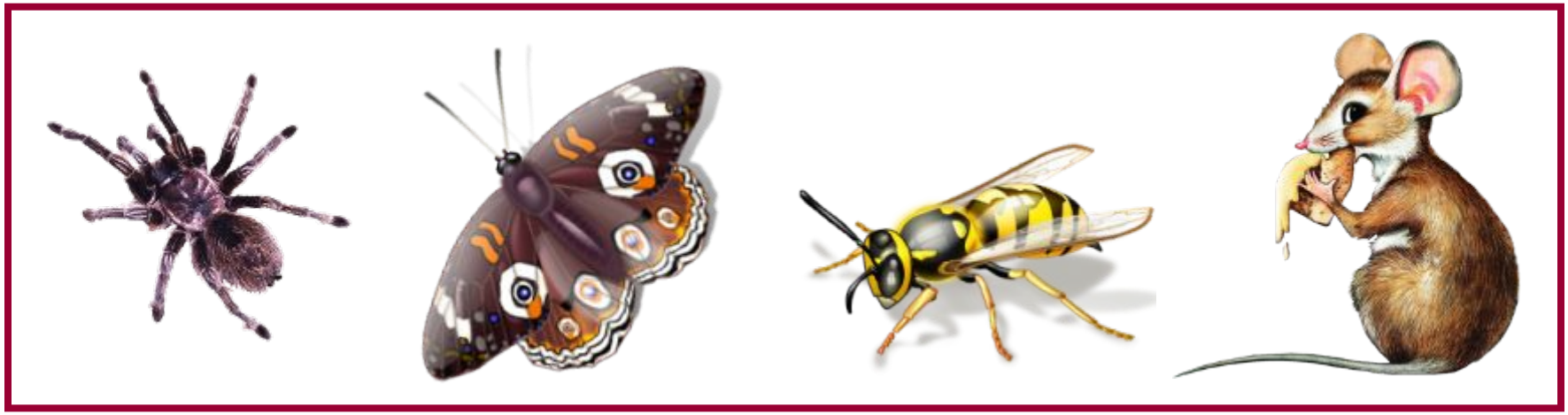

?

Составь и реши задачи!

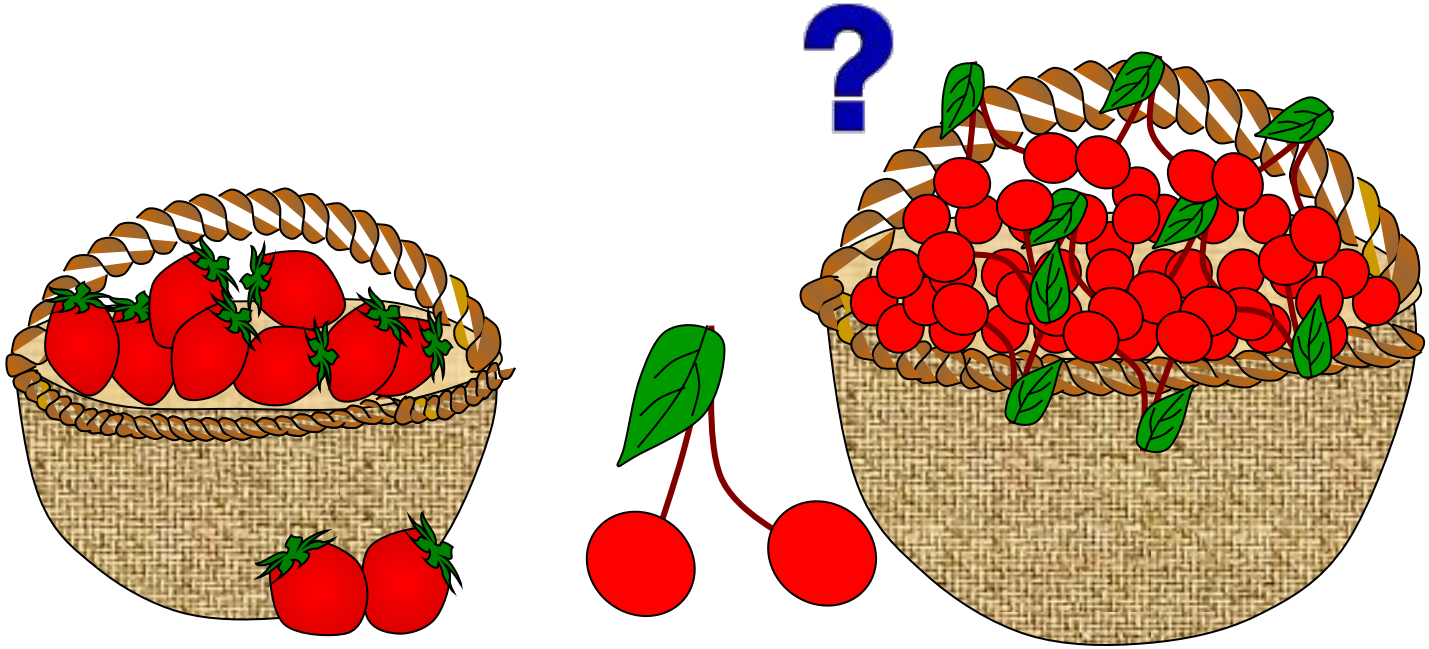

7 кг

на 13 кг больше

?

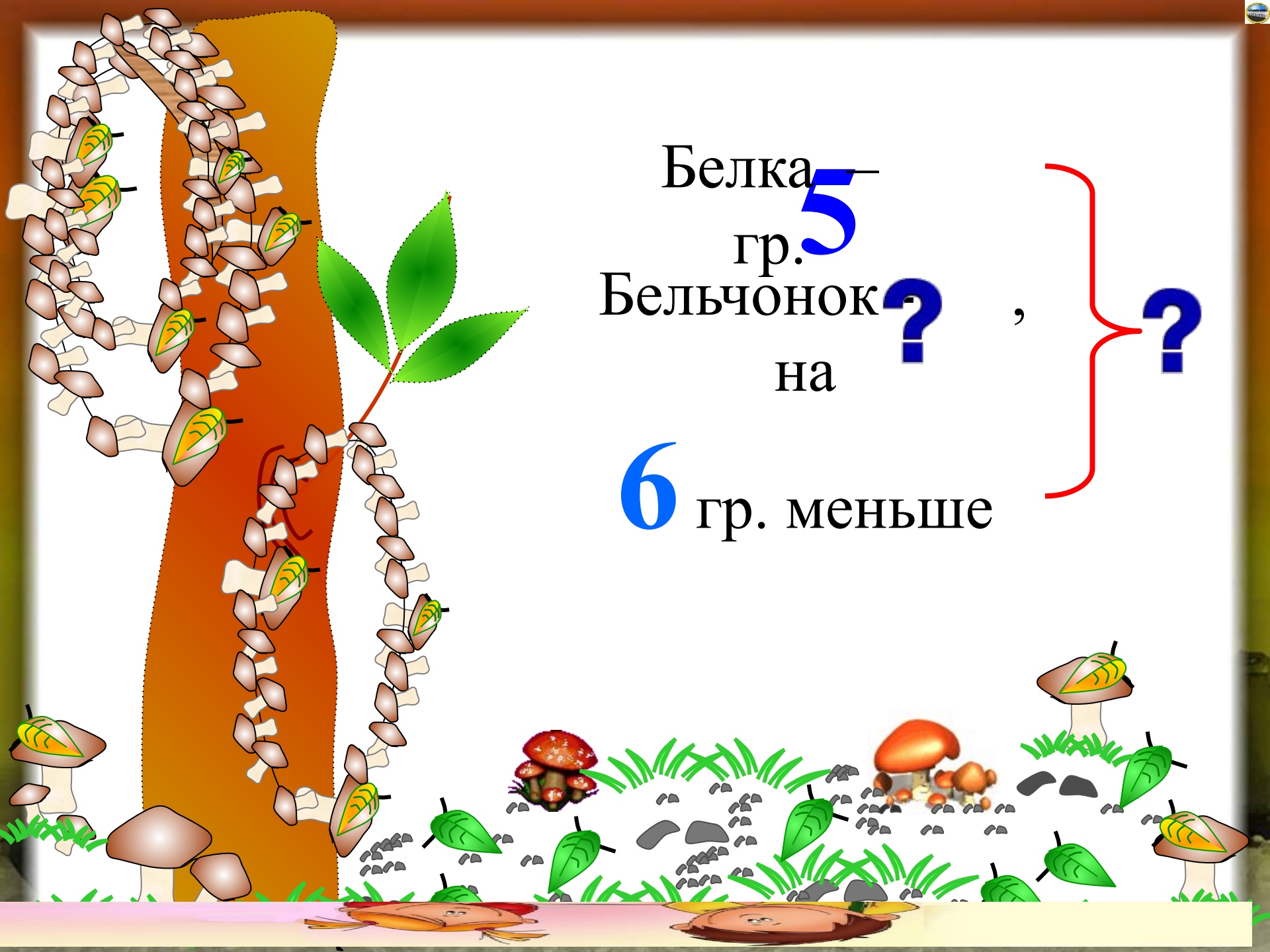
Белка – 5 гр.
Бельчонок ? ,
на
6 гр. меньше
?

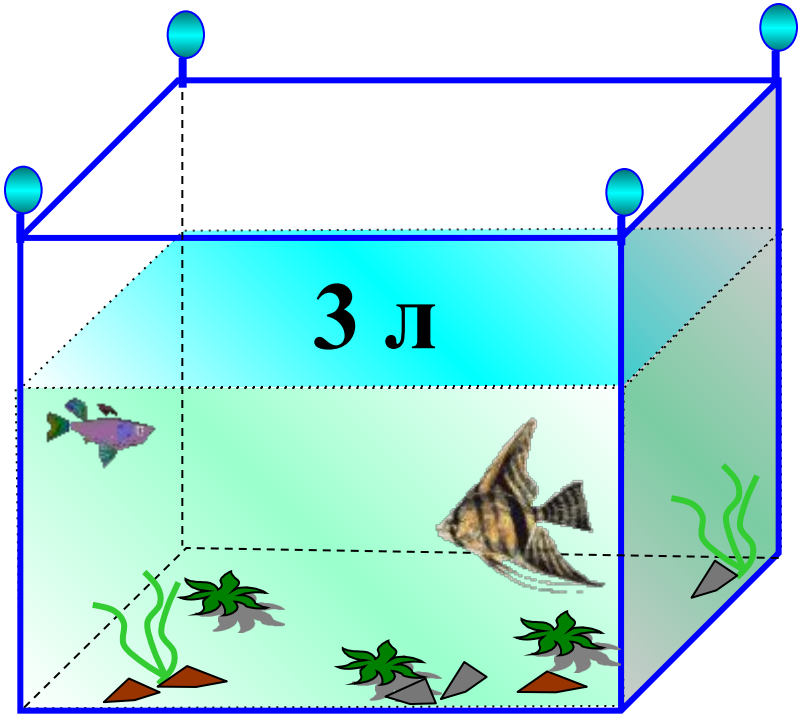
3 л

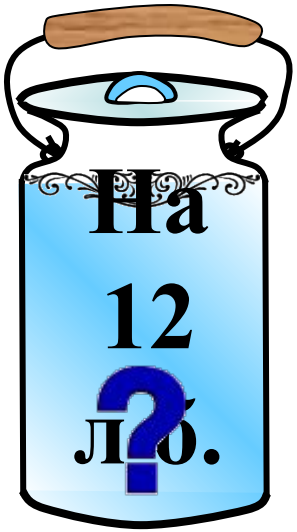
На
12
л б.
?

?

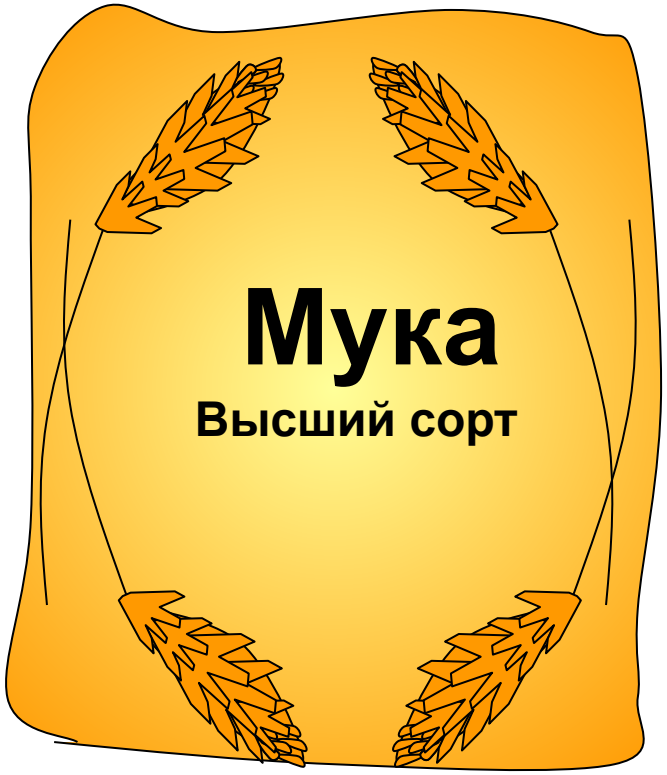

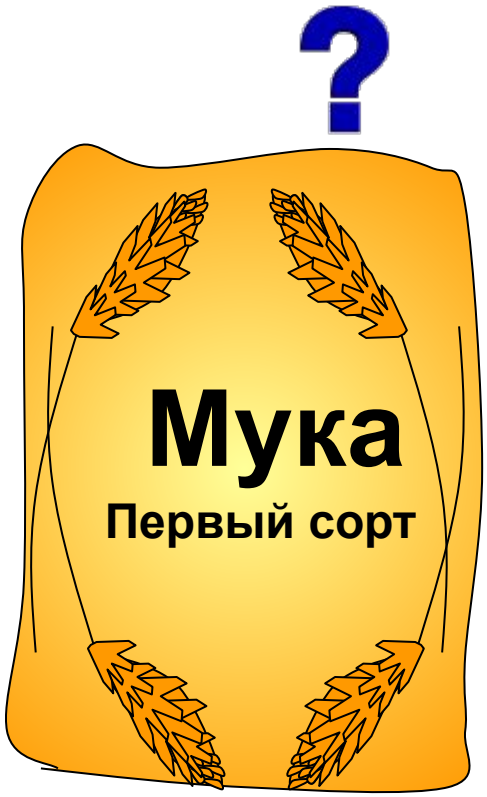

7 кг

на 2 кг меньше

?

СПАСИБО!

ВЫ - УМНИЧКИ!

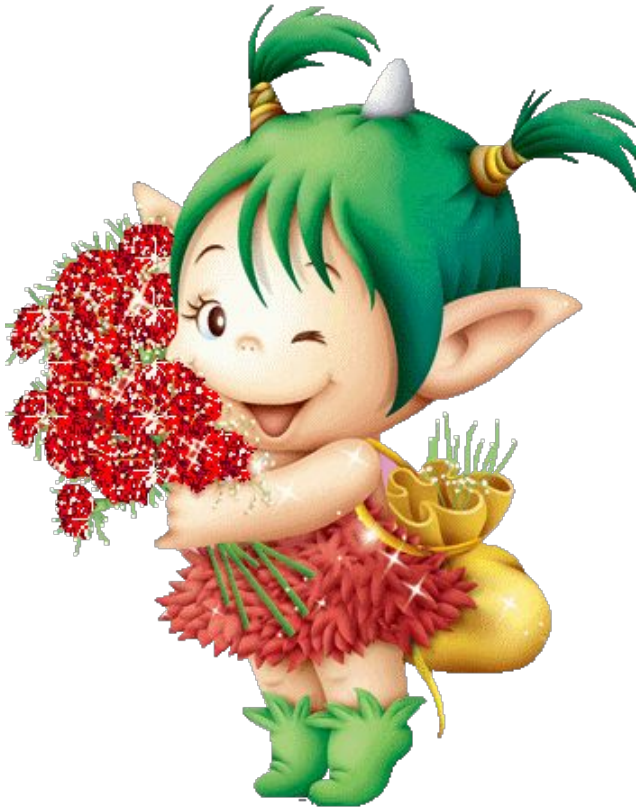