Работа с электрическим конструктором

5 класс

II - часть

Жарчинский Павел Степанович
ГБОУ СОШ № 873 ЮАО г. Москва

Оглавление:

1. Электрическая цепь.

2. Последовательное соединение

3. Параллельное соединение.

4. Смешанное соединение.

5. Литература.

2. Последовательное соединение

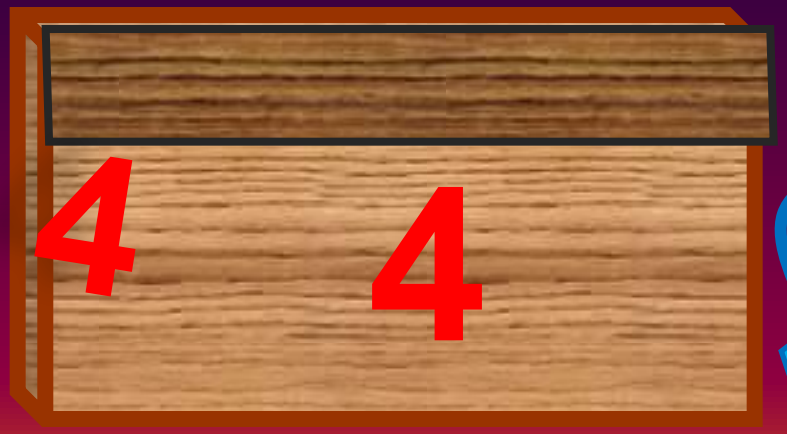

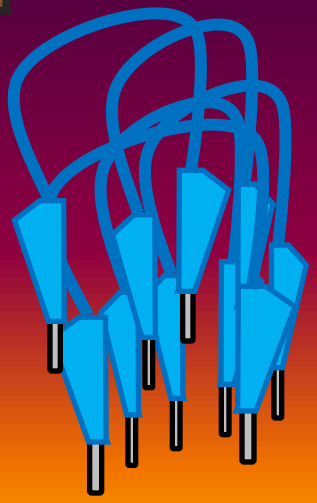

Перед началом работы
проверьте наличие
всех деталей конструктора

8 - проводов

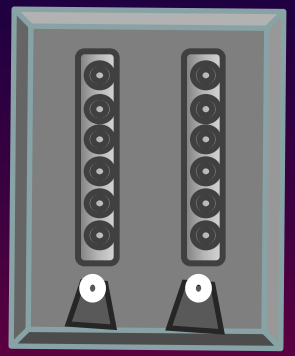

ПРОБНИК

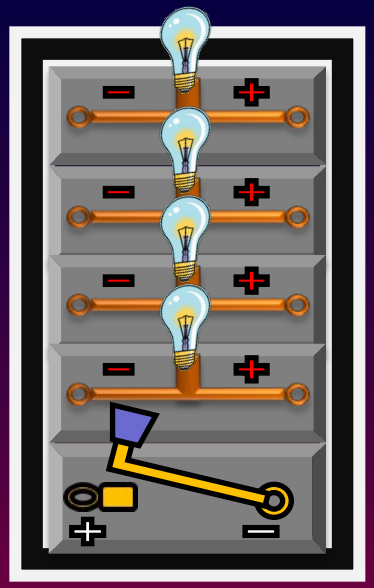

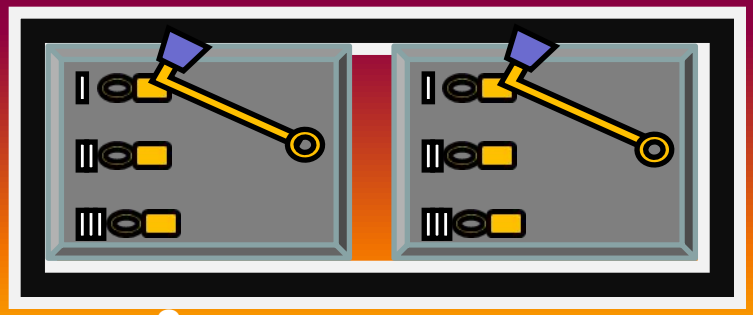

4 лампы,
1 выключатель

2 - переключателя

Достать из ящика

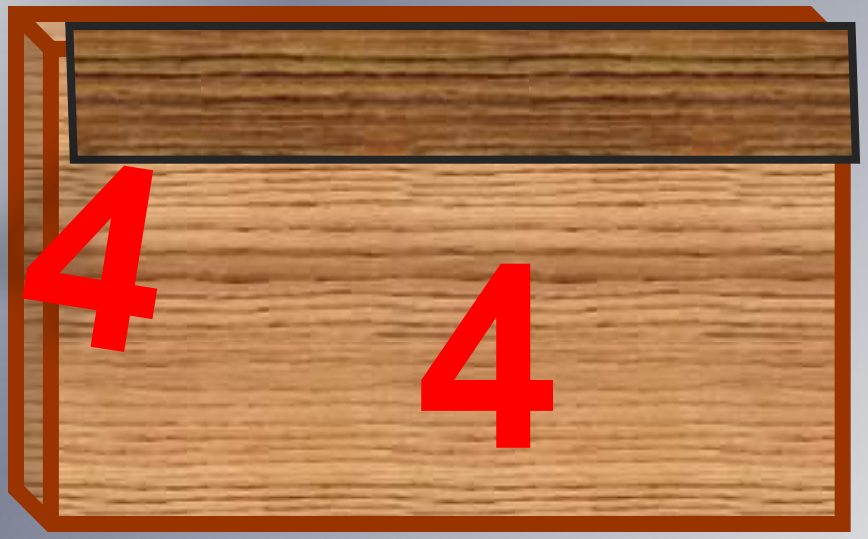

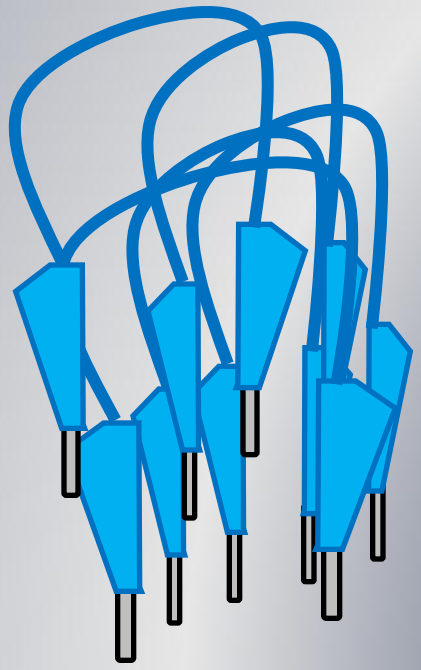

8 -

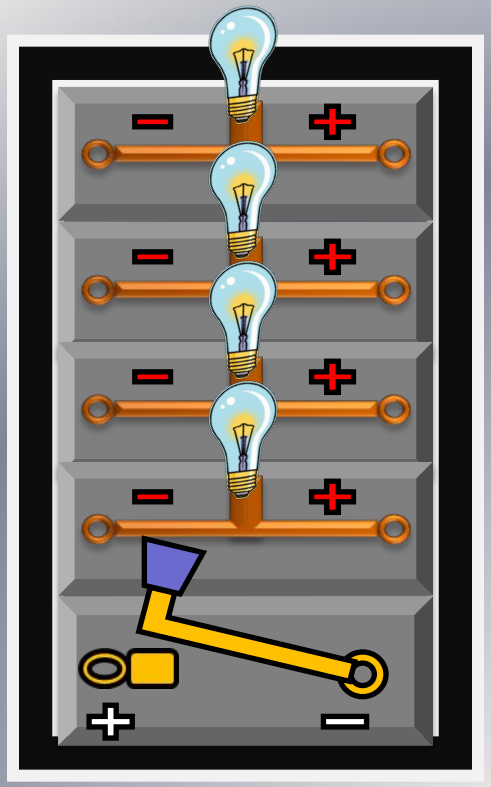

проводов

4 лампы, 1 выключатель

Вспомним правила работы с конструктором

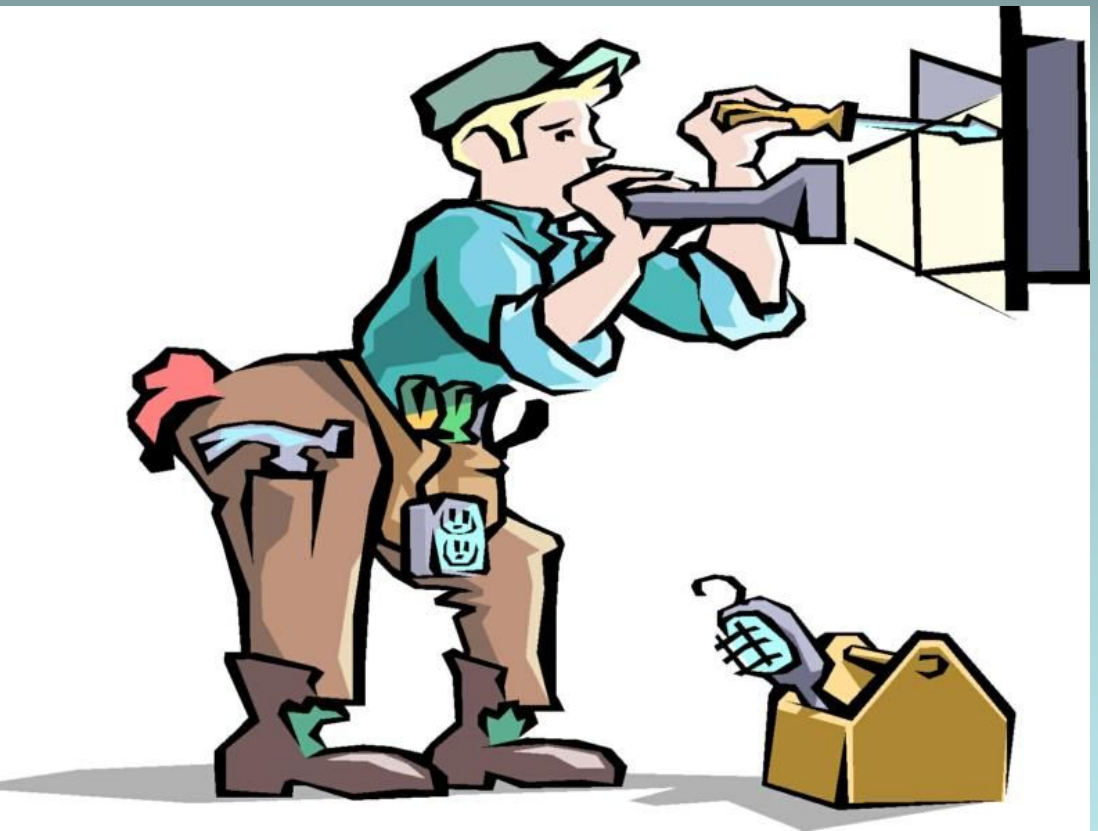

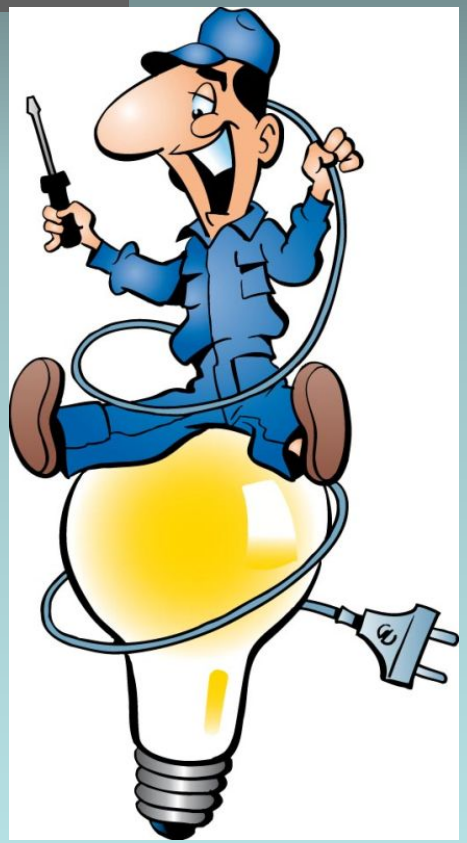

Что такое

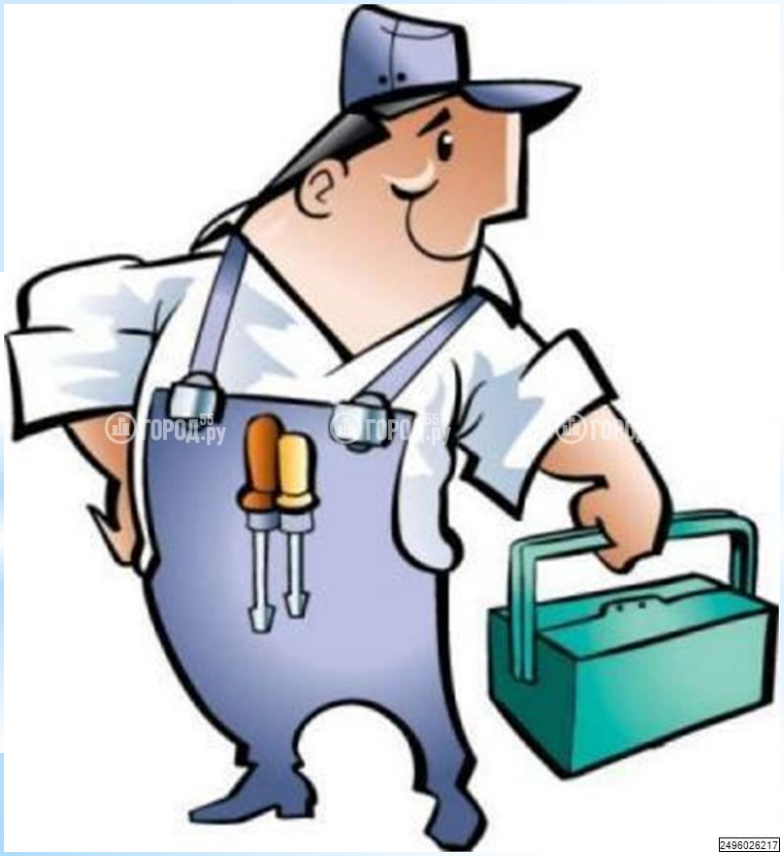

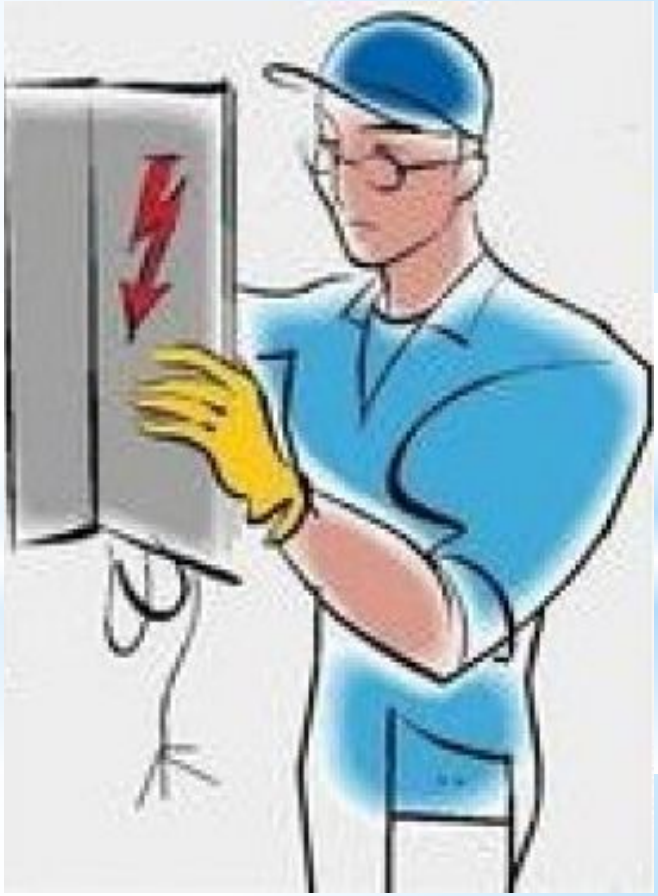

Электрическая цепь ?

Движение тока и движение электрона в цепях постоянного тока

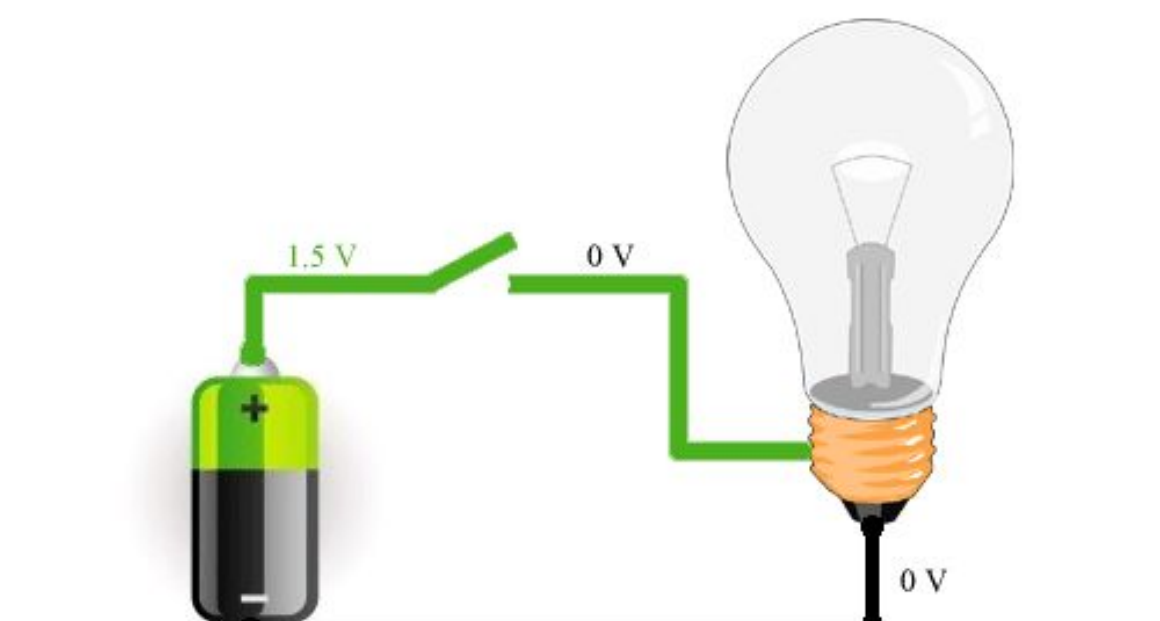

На картинке выше вы можете увидеть как протекает электрический ток и как движутся электроны. Как вы можете заметить электроны движутся от минуса (отрицательного контакта источника питания) к плюсу (положительный контакт). Так в действительности движется электрический ток. Большую часть времени люди считали что носителями заряда были положительно заряженные частицы, а значит они должны были двигаться от положительного к отрицательному контакту. Так обычно представляют себе обычное движение тока. Если вам проще представлять что ток течет от плюса к минусу, то в этом нет ничего страшного, это не меняет сути процесса

http://www.insidecarelectronics.com/upload/file/lamp_animate.gif

Для того, чтобы загорелись сразу три лампочки, их нужно собрать в цепь.

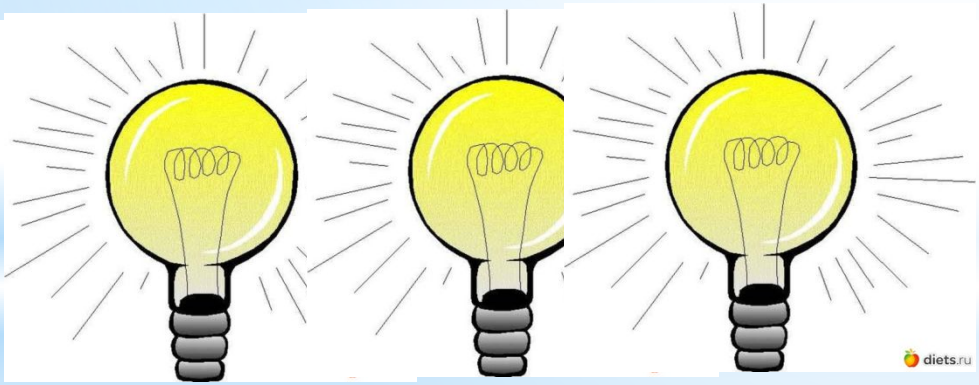

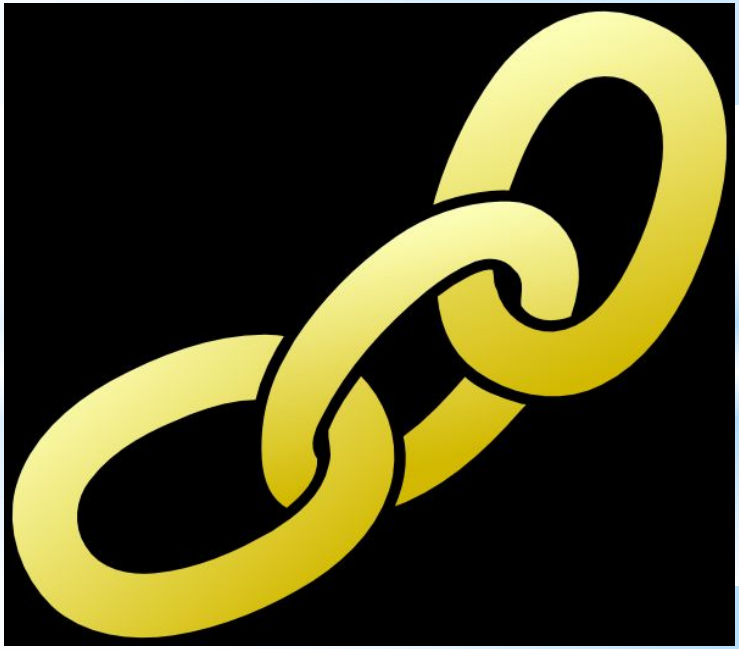

Задание № 1

Начертить и собрать схему с тремя лампочками 1 вариант

Задание выполнить вместе с учителем

Последовательное соединение

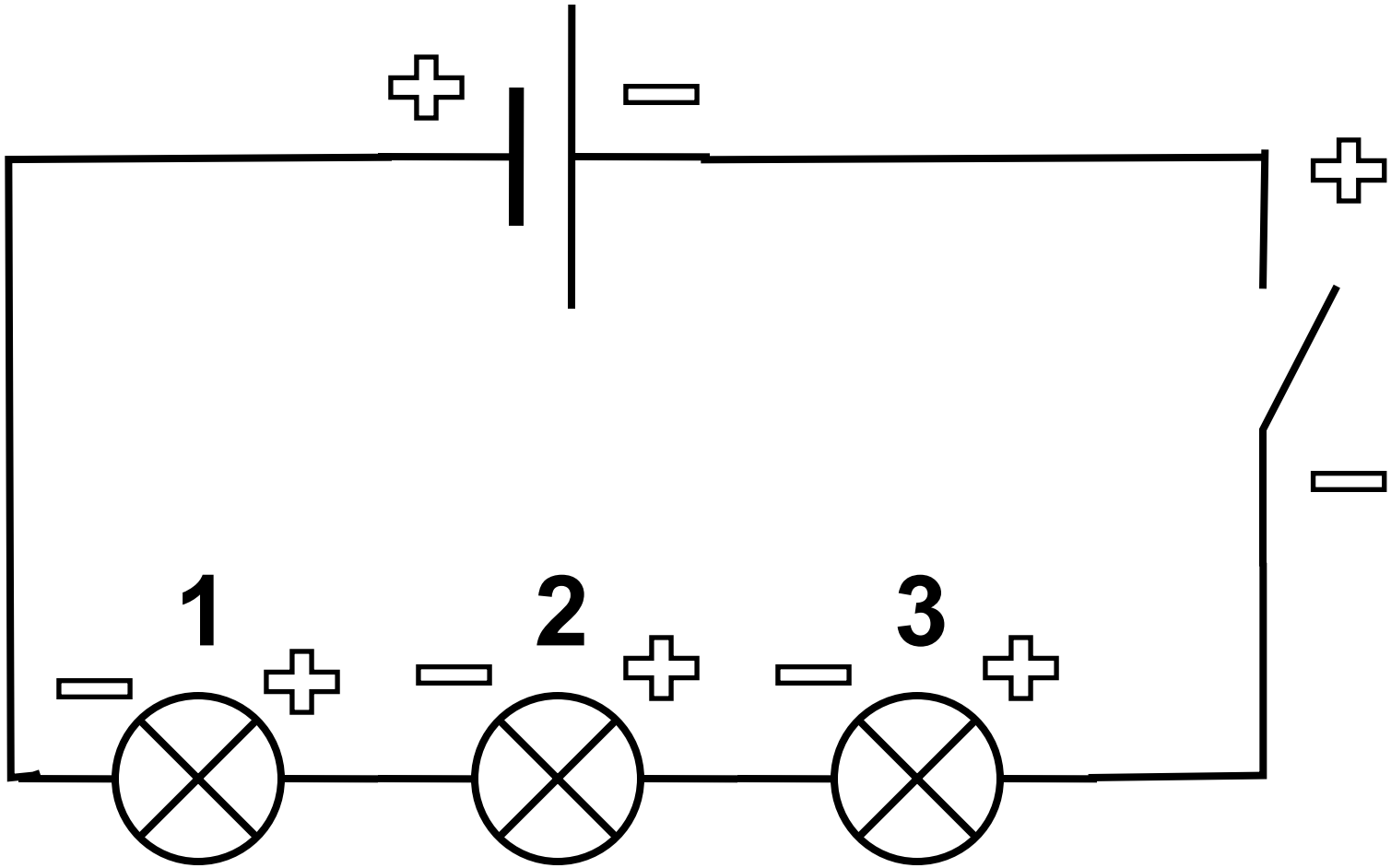

(Записать в тетрадь.)

ЭТО ВАЖНО !

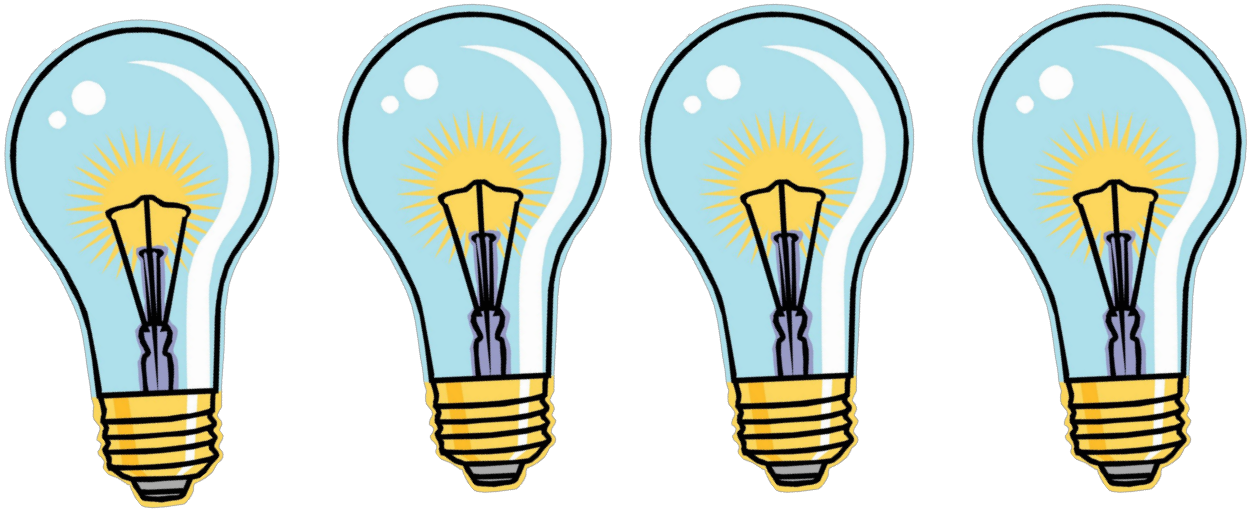

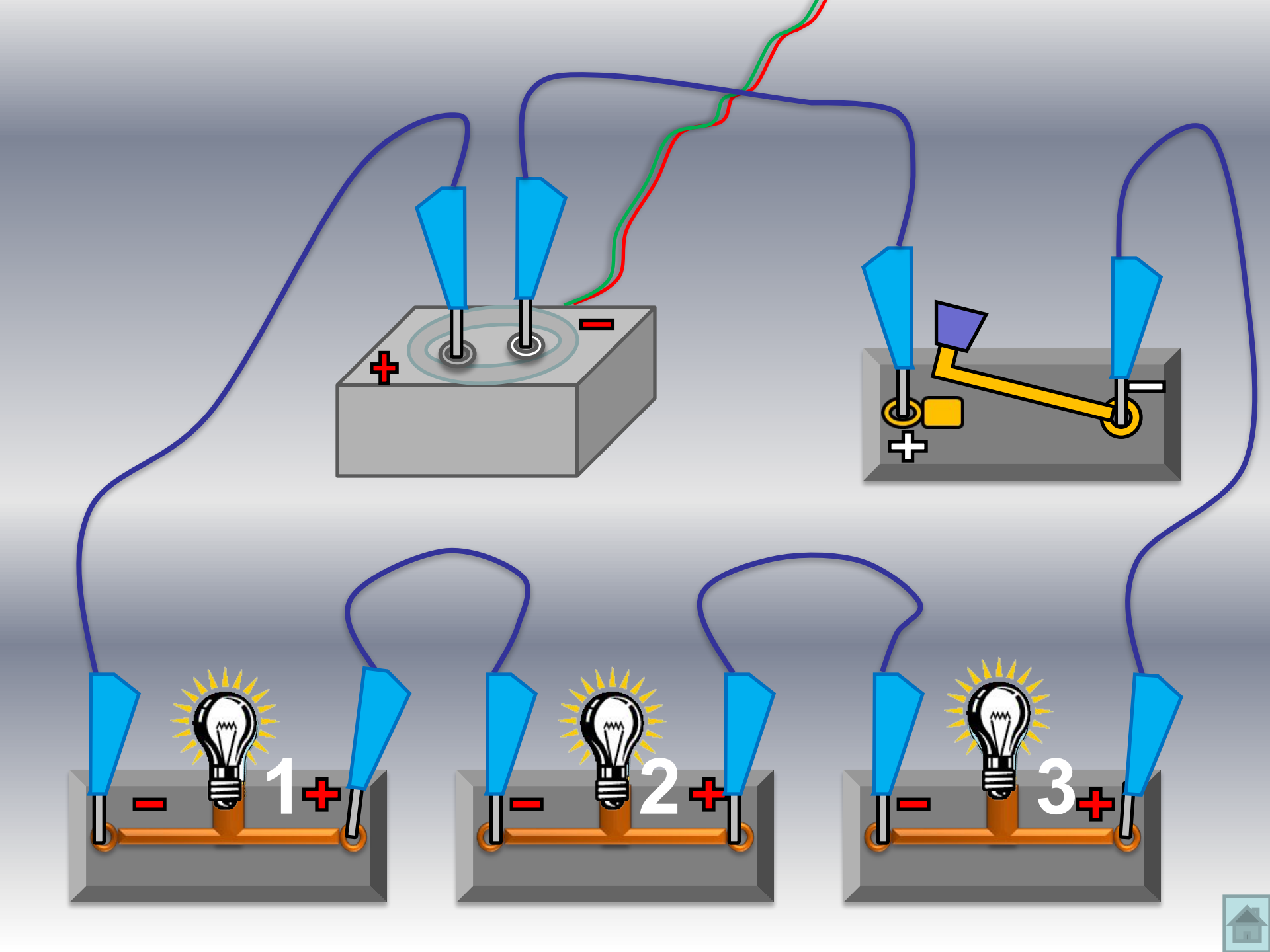

Все лампочки должны быть одинаковой формы, размеров и иметь одинаковые параметры (например: 2,5 В - 0,15 А)

1
2
3

Отключите один провод от любой из трёх лампочек.

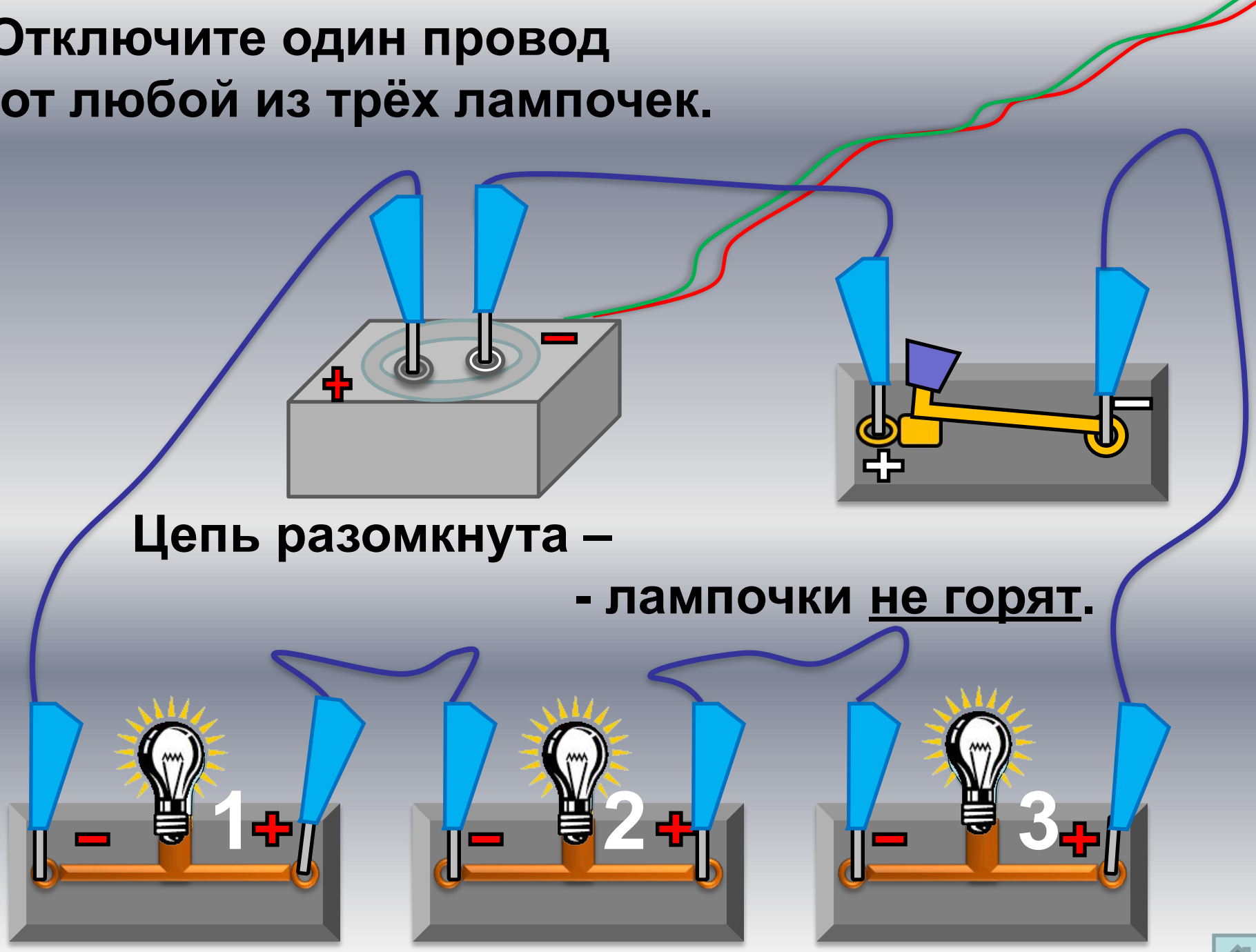

Цепь разомкнута –

- лампочки <u>не горят</u>.

Задание № 2

Начертить и собрать схему с тремя лампочками 2 вариант

Задание выполнить вместе с учителем

Параллельное соединение

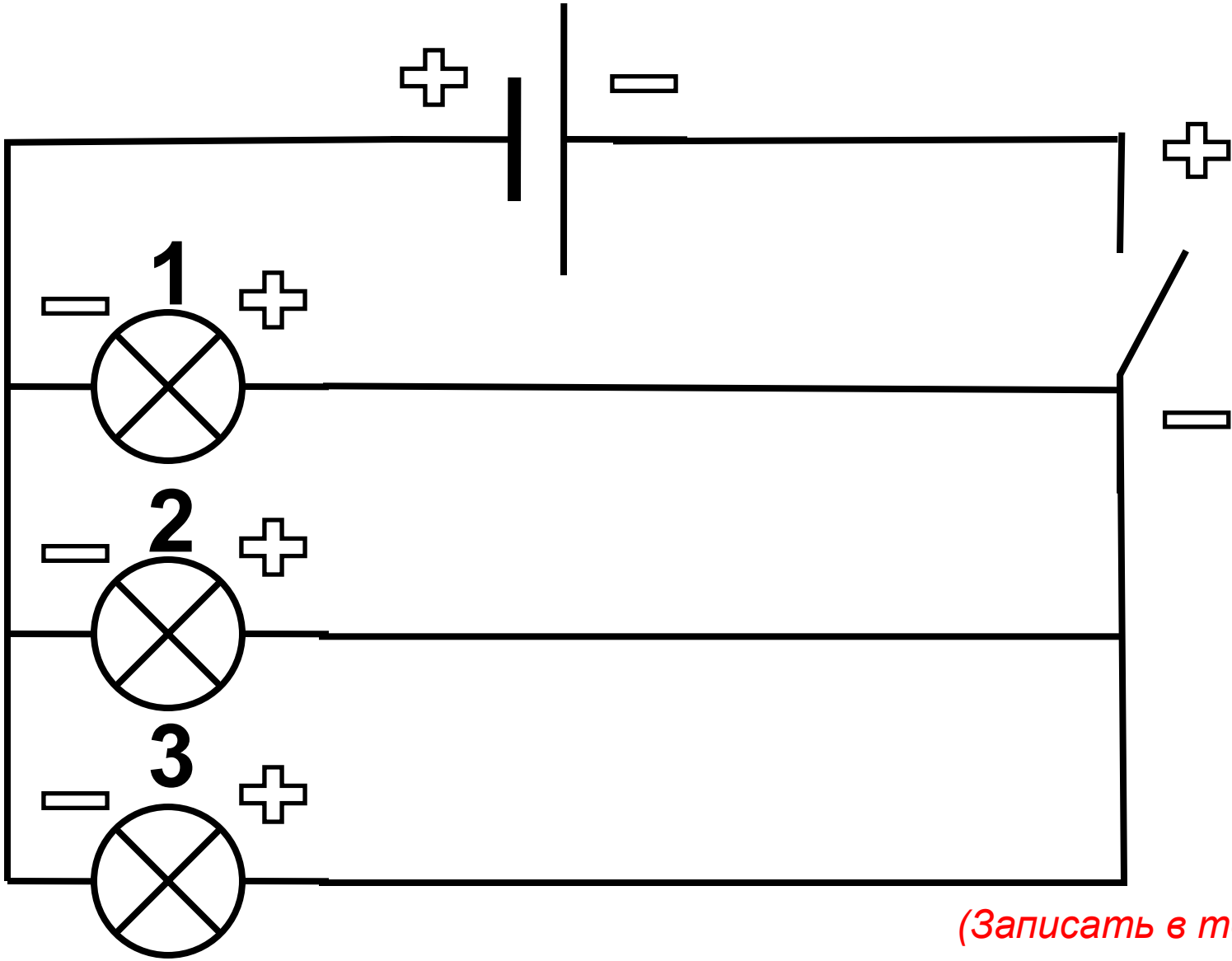

(Записать в тетрадь.)

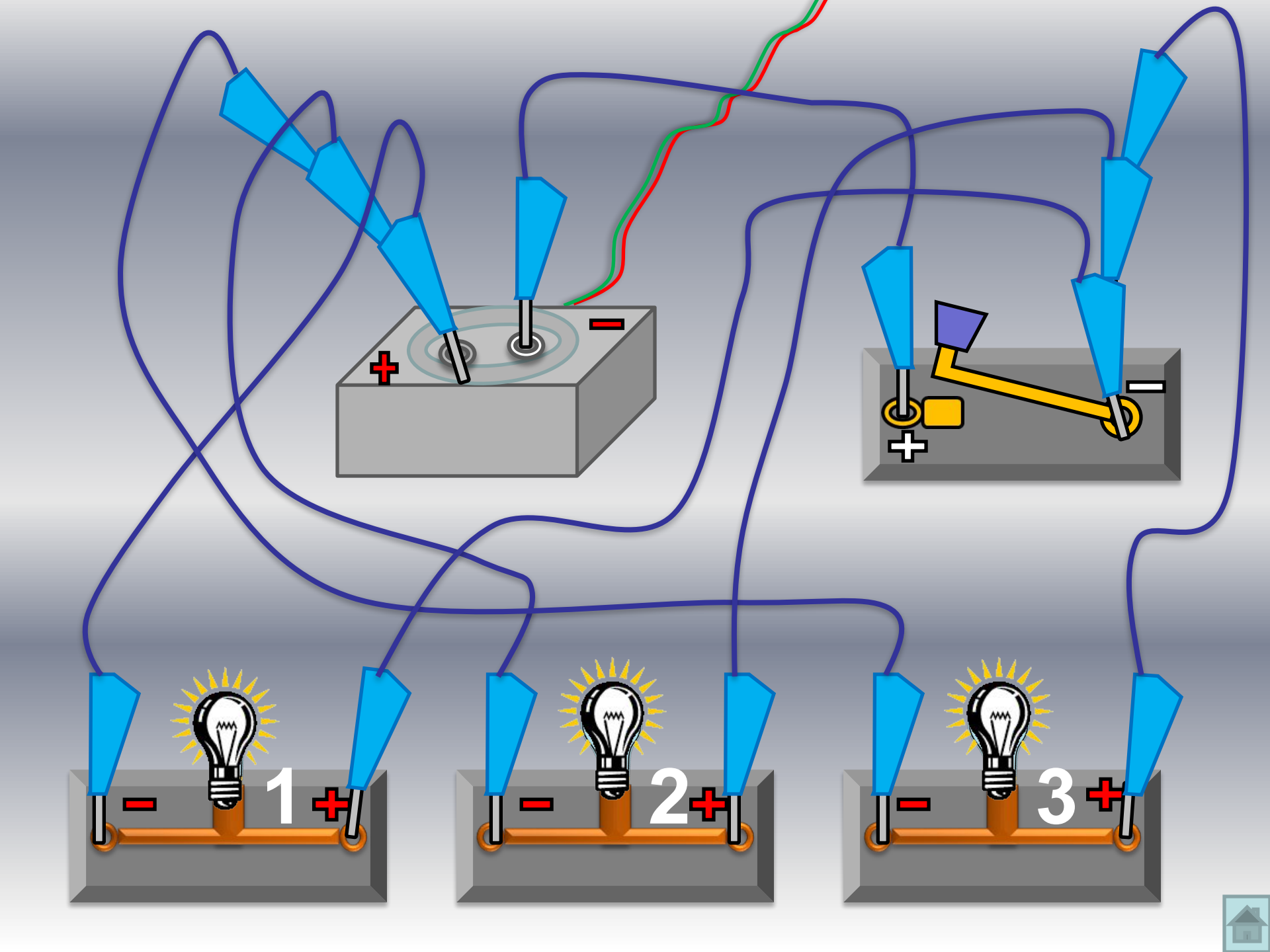
+
−
+
−
−
1
+
−
2
+
−

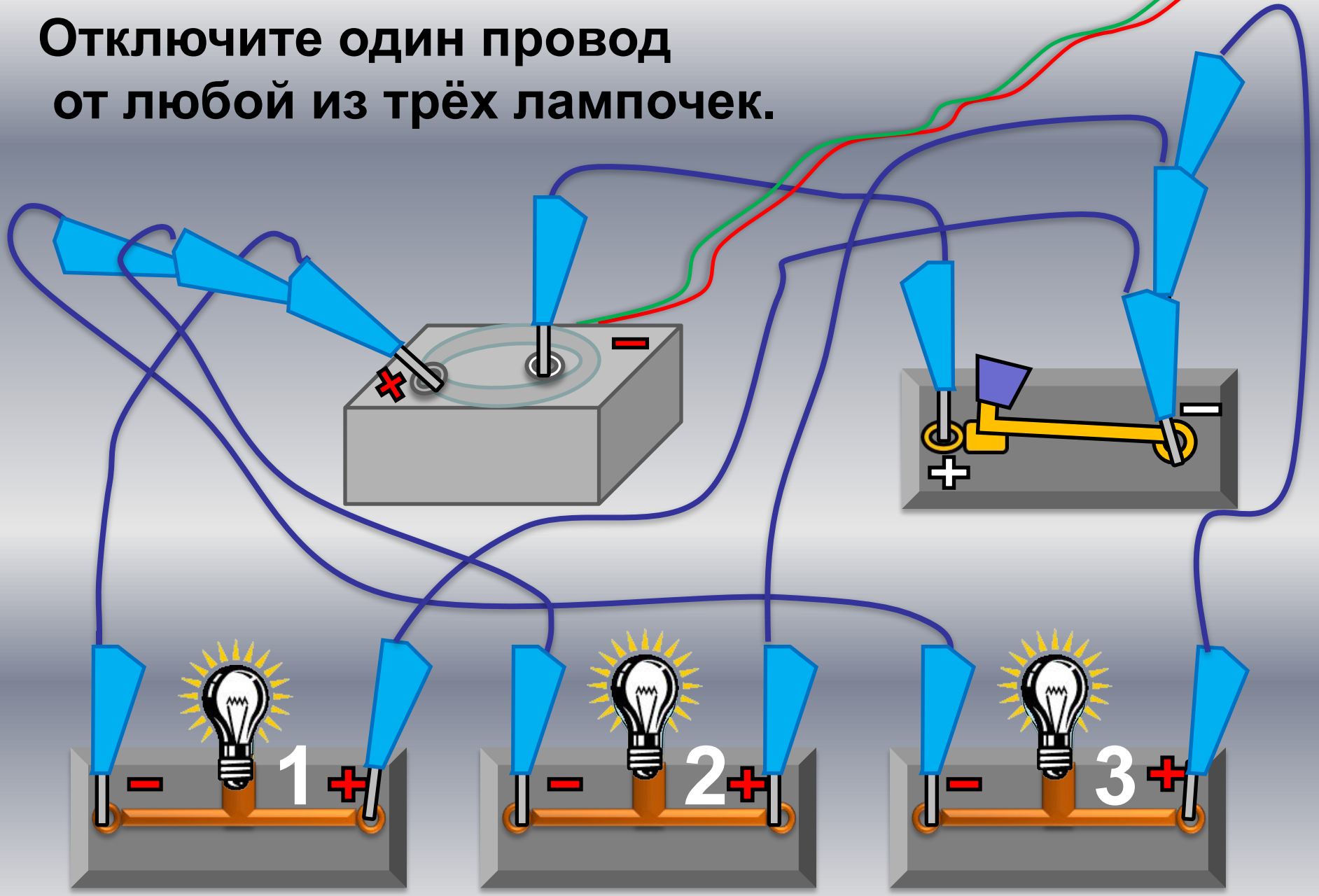

3
+

Отключите один провод от любой из трёх лампочек.

Лампочка № 1 <u>не горит</u>, а № 2 и № 3 <u>горят</u>.

Последовательное соединение

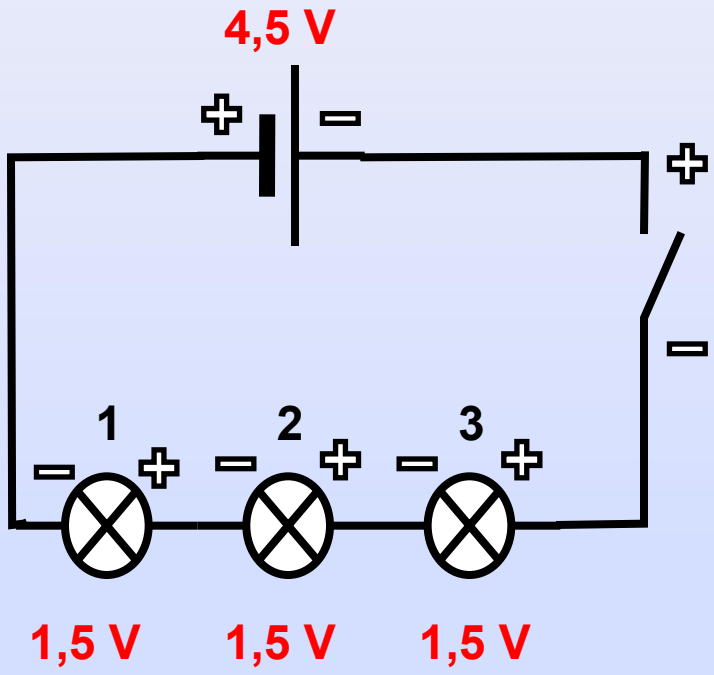

При последовательном соединении лампочки следуют друг за другом, зависят друг от друга и делят напряжение поровну между собой.

Параллельное соединение

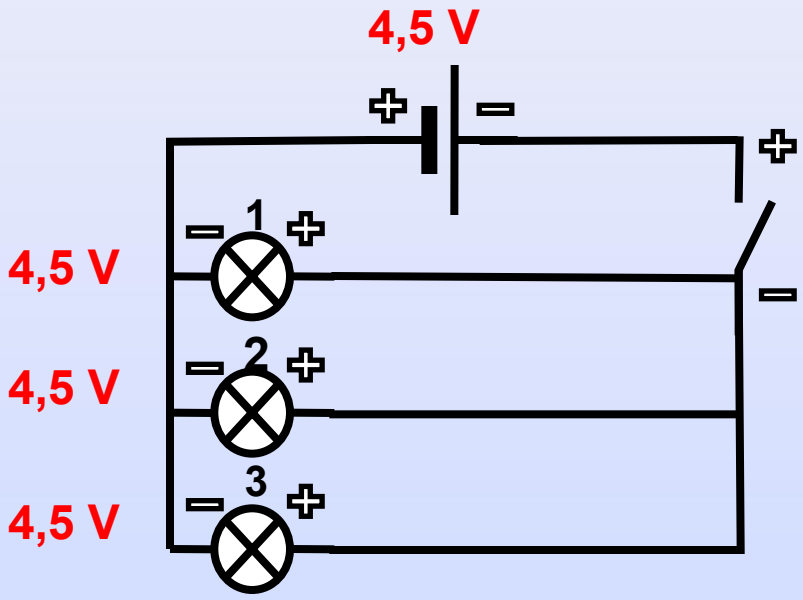

При параллельном соединении лампочки не зависят друг от друга и потребляют всё напряжение, которое подают на них.

(Записать в тетрадь.)

Последовательное соединение

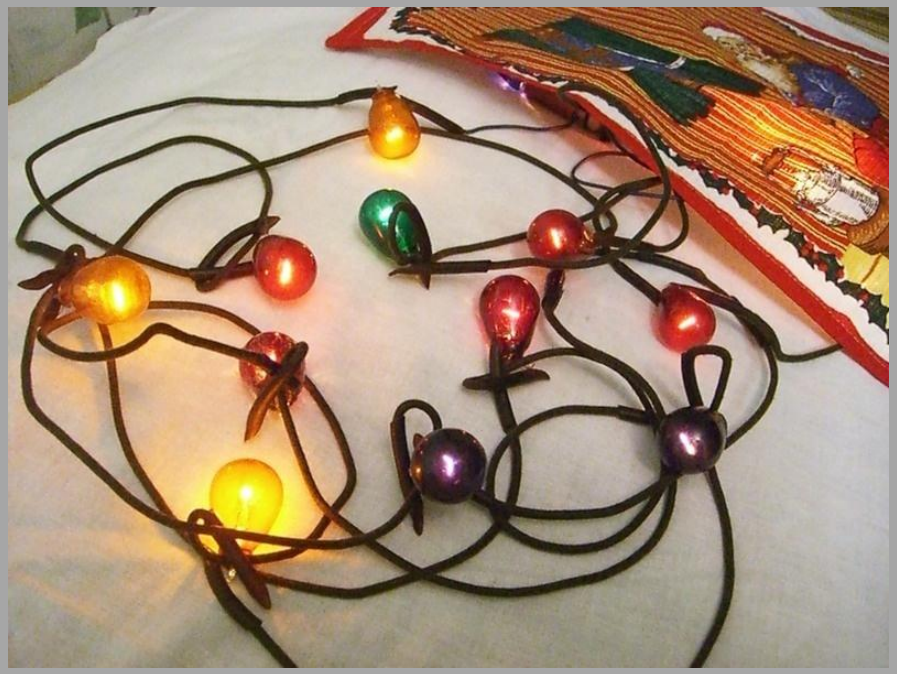

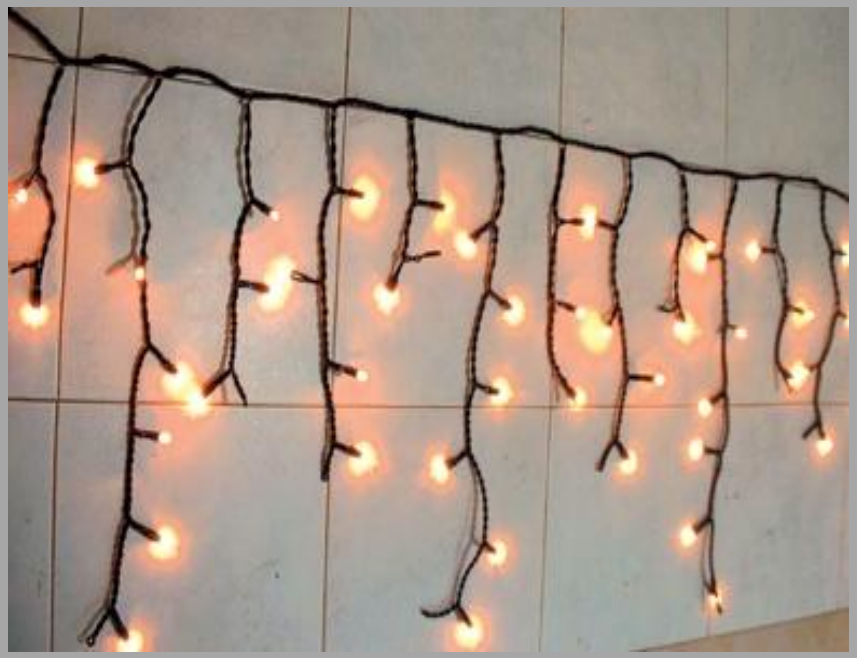

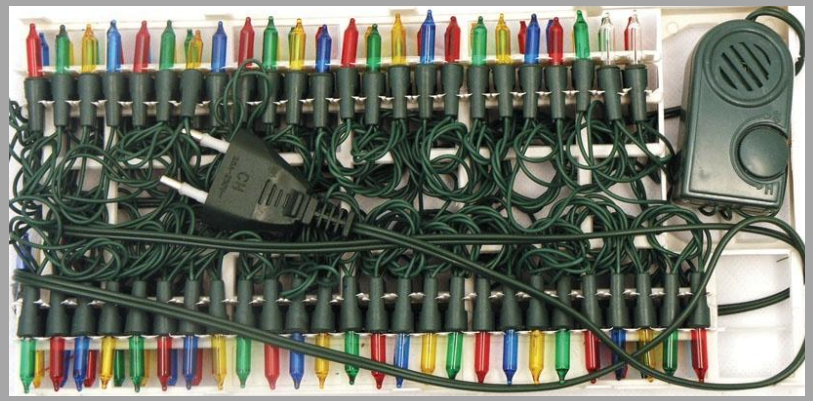

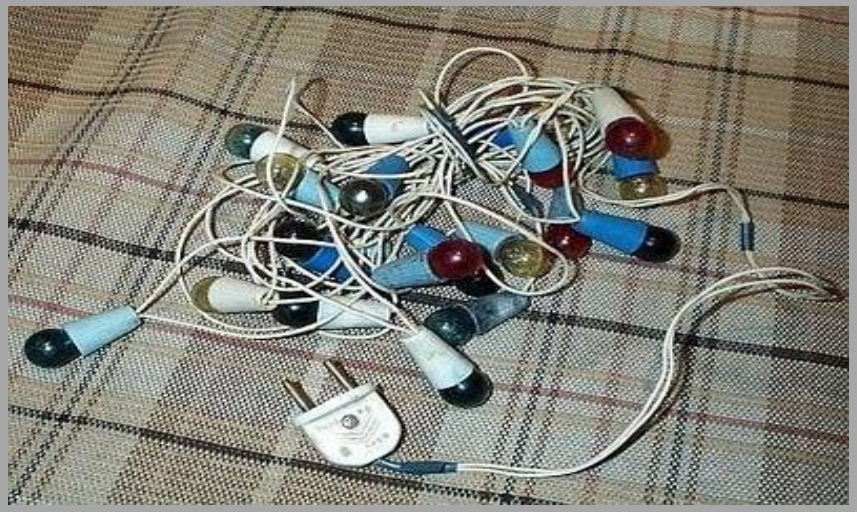

Параллельное соединение

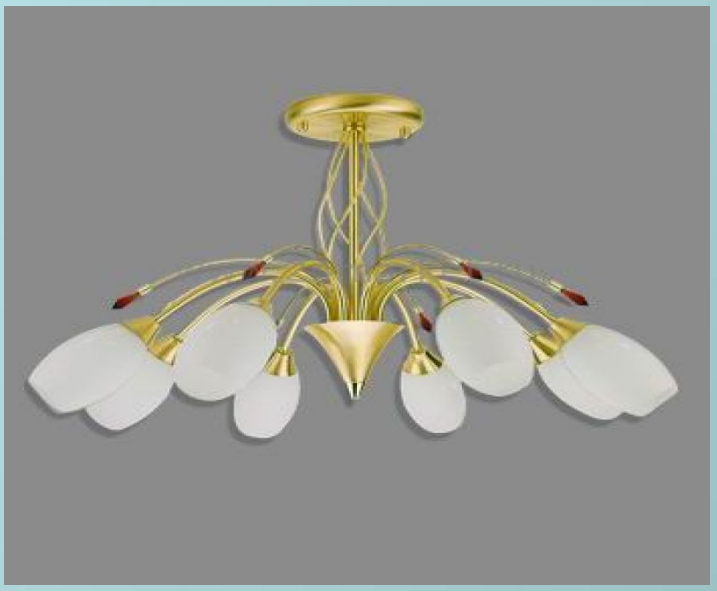

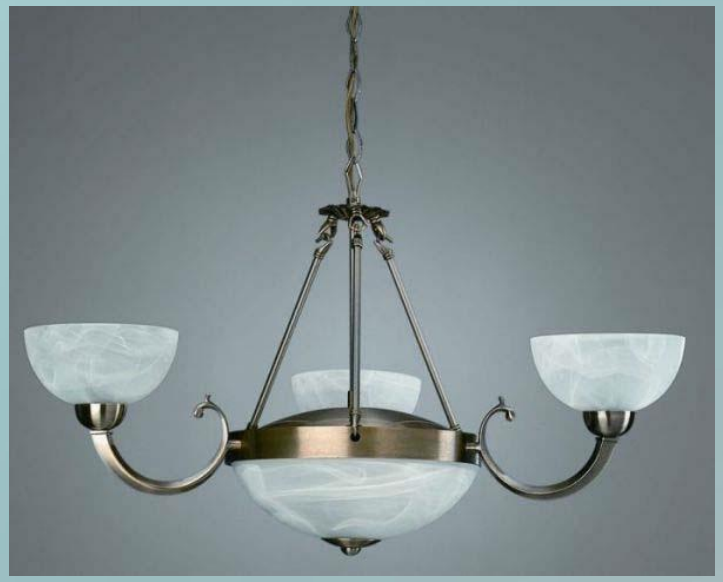

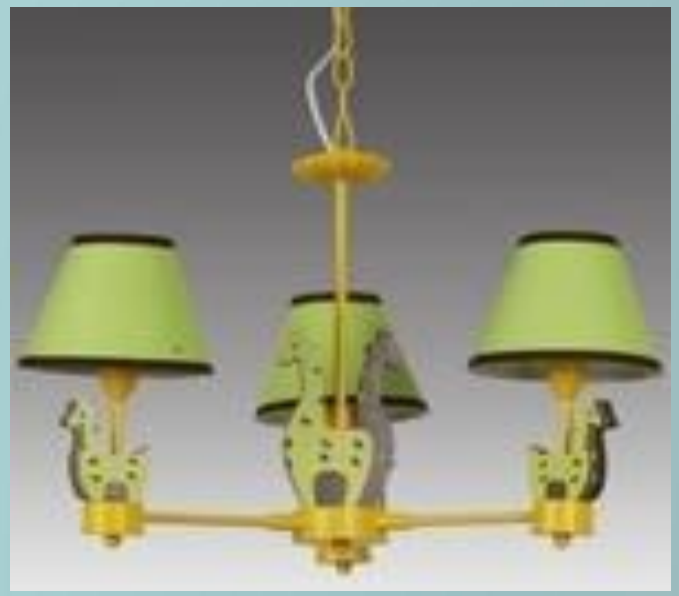

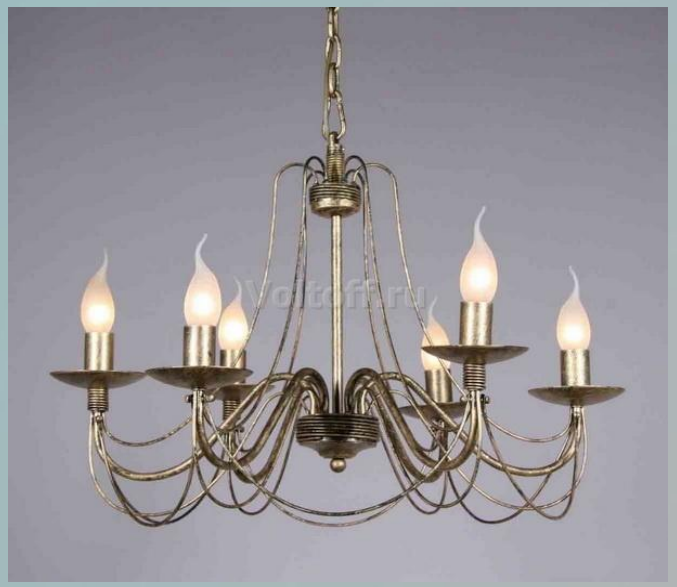

Задание № 3

Начертить и собрать схему с тремя лампочками 3 вариант

Задание выполнить вместе с учителем

Смешанное соединение

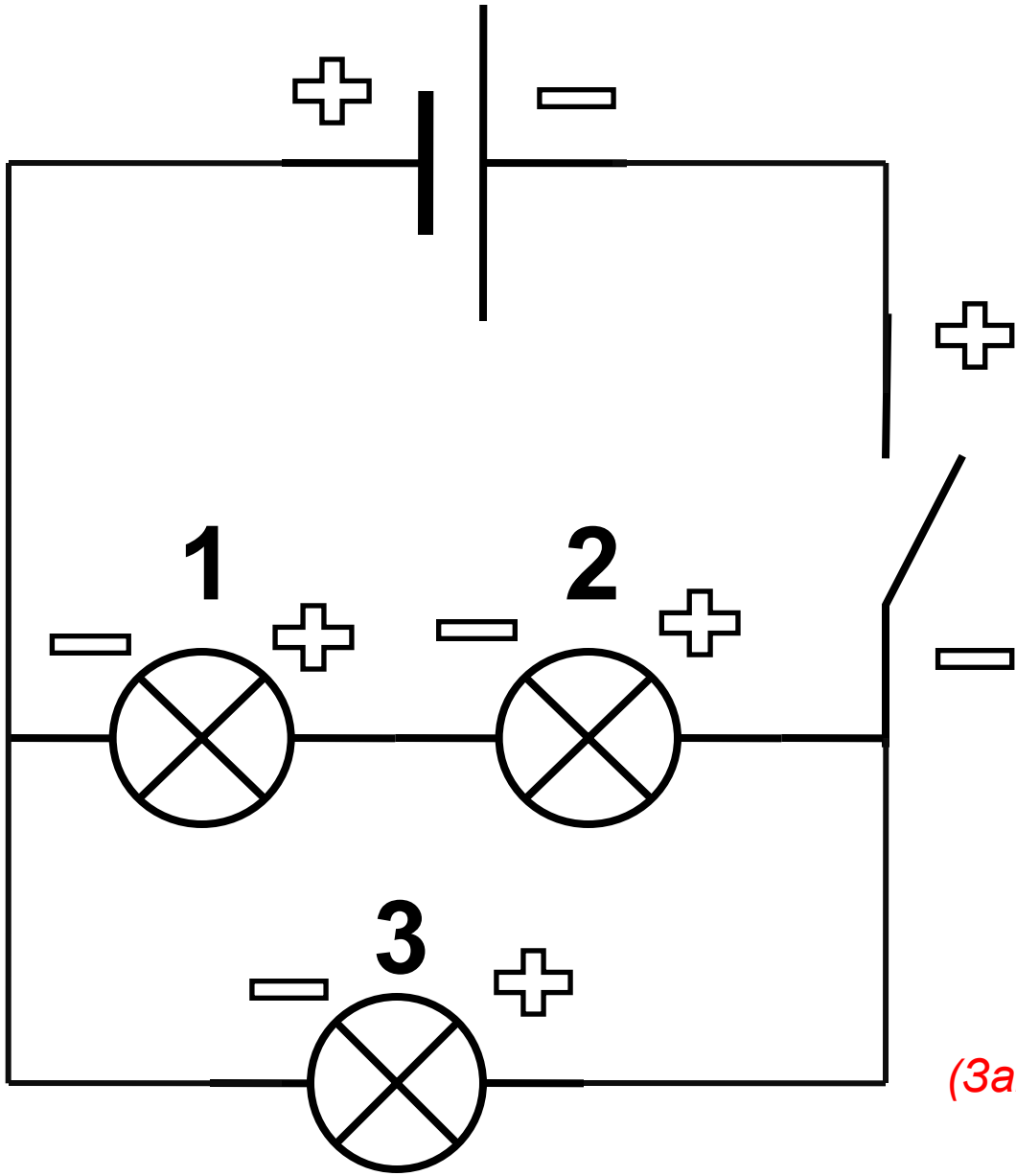

(Записать в тетрадь.)

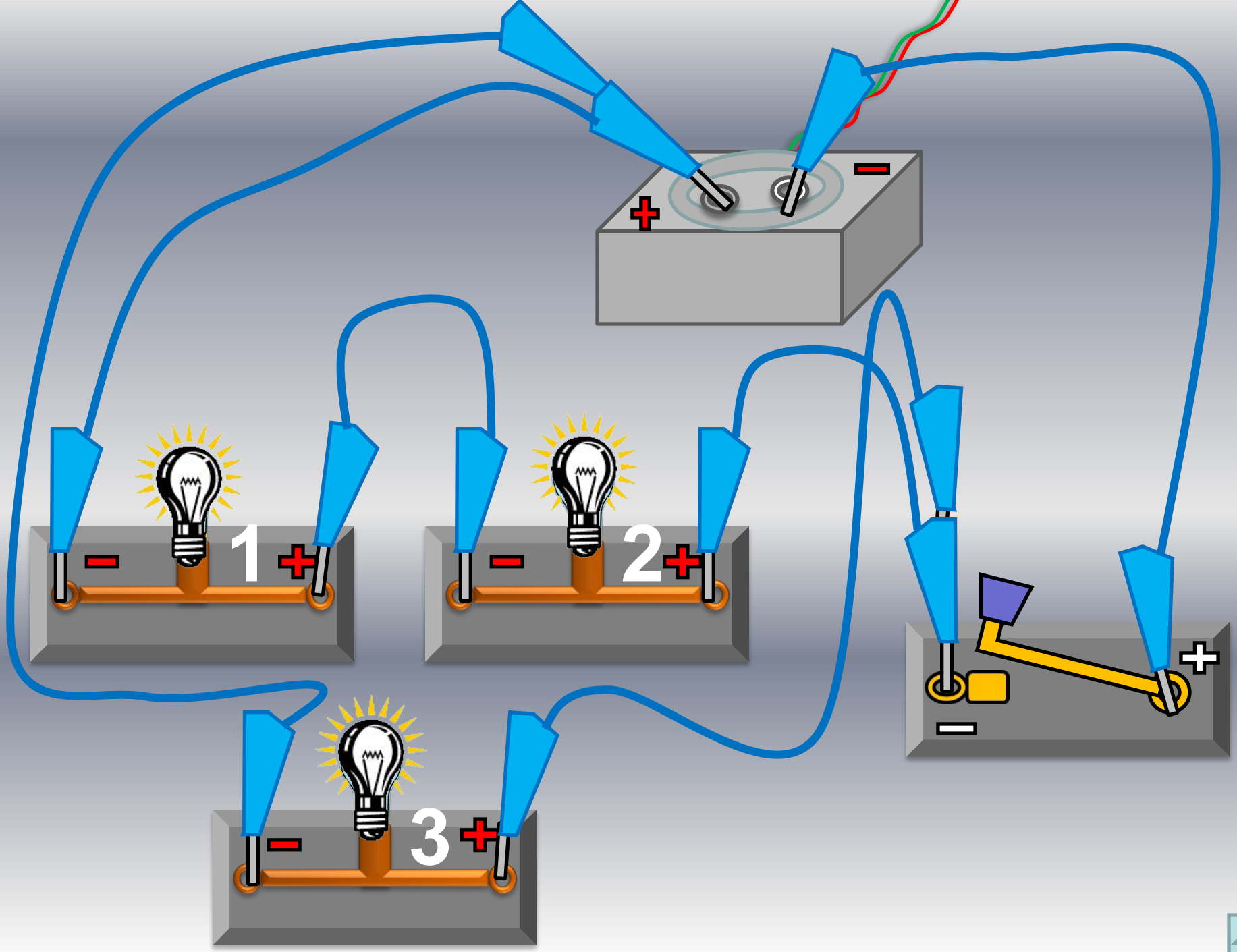
1
2
3

Смешанное соединение

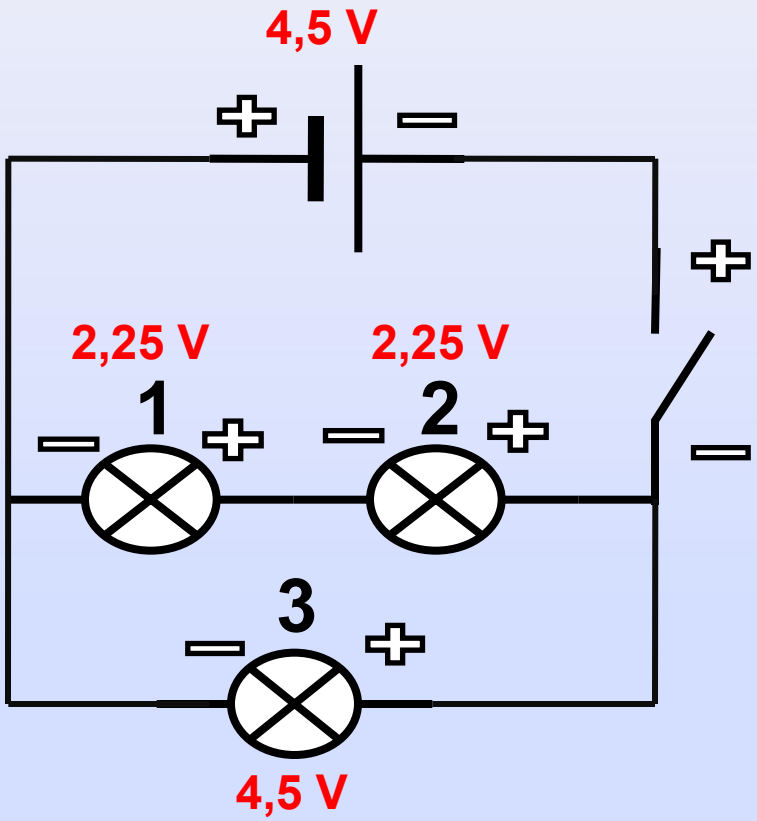

При смешанном соединении 1 и 2 лампочки делят напряжение поровну (по 2,25 V),а 3 лампочка потребляет всё напряжение(4,5 V), которое подаётся на неё.

3 лампочка горит ярко, а 1 и 2 лампочки горят в пол накала.

(Записать в тетрадь.)

В презентации использованы материалы:

1. И. А. Сасова - учебник «Технология» 5 класс «Вентана-Граф» ОАО «Московские учебники» 2008г.

2. Идея, дизайн, комплектование, оформление - авторская работа 2009г.

3. Картинки, фотографии и мультимедиа анимация - fotki.yandex.ru

www.lampa.ru/ru/info/

www.Wikipedia.ru

http:// new-sign.ucoz.ru/photo/ljustry/15-8-0-0-2

http://kazarinova.at.ua/elektrik.jpg

http://images.reklama.com.ua/2011-11-12/1212328/photos0-500x375.jpeg

http://20prospect.files.wordpress.com/2009/12/reddykillowatt.jpg

http://www.aasd.k12.wi.us/fo/Safetytrain/html/img/j0274796.jpg

http://images02.olx.ru/ui/3/03/98/60029598_1.jpg

http://tdbutovo.ru/uploads/posts/2011-03/1299456612_c16-21-kopiya.jpg

http://toritoth.com/image_store/uploads/6/9/6/1/8/ar126623761081696.jpg

http://www.topgrant.ru/product_images/original/3158.jpg

http://www.diets.ru/data/cache/2011feb/18/55/88819_84869-700x500.jpg

http://storage.gorod55.ru/data/8d75/139e/55b3/454f/8399/4c94/f288/1db8/800_0.jpeg